CASA CORPULUI DIDACTIC CONSTANȚA

INSPECTORATUL ȘCOLAR JUDEȚEAN CONSTANȚA

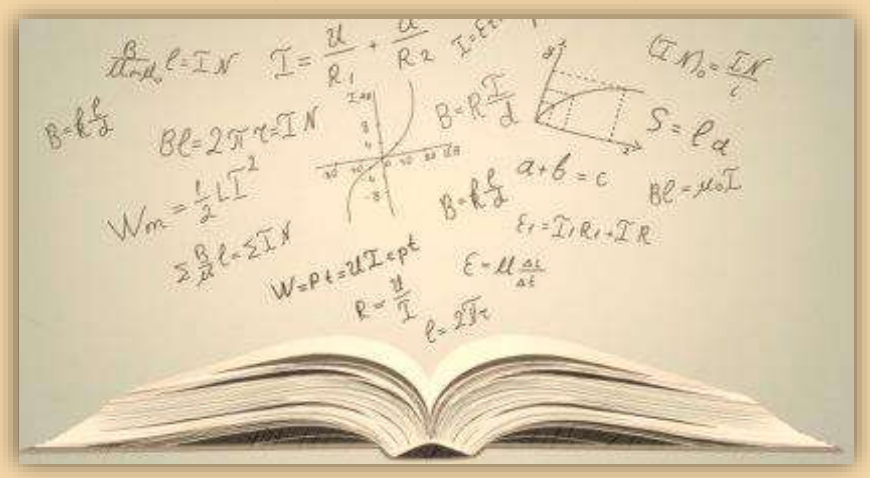

REVISTA DYNAMIS

NR. 15/2023

ISSN 2360-5332/ISSN-L 2360-5332

INSPECTORATUL ȘCOLAR JUDEȚEAN CONSTANȚA

SIMULAREA JUDEȚEANĂ A EXAMENELOR NAȚIONALE
VARIANTE DE SUBIECTE
- FEBRUARIE 2023 -

ORGANIZATORI:

- Prof. Sorin Mihai,
Inspector Școlar General;
- Prof. Loredana Manolache,
Inspector Școlar General Adjunct

COLABORATORI:

- Prof. Cristina Popa,
Inspector școlar pentru limba și literatura română;
- Prof. Crina Martinescu,
Inspector școlar pentru limba și literatura română;
- Prof. Daniela Bălănescu,
Inspector școlar pentru matematică;
- Prof. Magdalena Baciu – Iacob,
Inspector școlar pentru istorie;
- Prof. dr. Narciza-Paraschiva Topor,
Inspector școlar pentru fizică;
- Prof. dr. Laura-Mariana Popa,
Inspector școlar pentru biologie;
- Prof. Gina Marin,
Inspector școlar pentru chimie;
- Prof. dr. Cristina Mihălțeanu,
Inspector școlar pentru geografie;
- Prof. Ana-Maria Turda,
Inspector școlar pentru informatică;
- Prof. Mihai Stere,
Inspector școlar pentru discipline socio-umane

COORDONATOR REVISTĂ:

- Prof. dr. Andreea-Mihaela Artagea,
Director C.C.D. Constanța

TEHNOREDACTARE REVISTĂ:

- Prof. Claudia Călin,
Informatician C.C.D. Constanța;
- Flavia-Alexandra Petrov,
Documentarist C.C.D. Constanța

*** ECHIPA DE TEHNOREDACTARE NU ÎȘI ASUMĂ RĂSPUNDEREA PRIVIND TEXTELE PUBLICATE ÎN REVISTĂ, OBLIGAȚIA CORECTITUDINII REVENINDU-LE AUTORILOR MATERIALELOR TRIMISE!**

ARGUMENT

Dragi elevi,

Sunteți în plin

ARGUMENT

Avem convingerea că acest proiect educațional, oferit cu titlu gratuit și sprijinit de colectivul revistei *Dynamis a* Casei Corpului Didactic Constanța, va reprezenta pentru voi un instrument util în pregătirea examenelor naționale care vă așteaptă!

Mult succes!

Inspector Școlar General,
Prof. Sorin MIHAI

Inspector Școlar General Adjunct,
Prof. Loredana MANOLACHE

Cuprins

Evaluare națională

1. Limba și literatura română 6
2. Matematică 47

Bacalaureat

1. Limba și literatura română *Filiera teoretică – Profilul real; Filiera tehnologică; Filiera vocațională – Toate profilurile (cu excepția profilului pedagogic)* 73
2. Limba și literatura română *Filiera teoretică – Profilul umanist; Filiera vocațională – Profilul pedagogic* 88
3. Matematică *M_mate-info* 103
4. Matematic *M_pedagogic* 118
5. Matematică *M_șt-nat* 129
6. Matematică *M_tehnologic* 141
7. Istorie 153
8. Fizică 171
9. Biologie vegetală și animală 217
10. Anatomie și fiziologie umană, genetică și ecologie umană 229
11. Chimie anorganică 242
12. Chimie organică 257
13. Geografie 273
14. Informatică *Filieră teoretică, profil real, specializare matematică-informatică / matematică-informatică intensiv informatică*
    Filieră vocațională, profil militar, specializare matematică-informatică 298
15. Informatică *Filieră teoretică, profil real, specializare științe ale naturii* 311
16. Economie 323
17. Filosofie 334
18. Logică, argumentare și comunicare 339
19. Psihologie 354
20. Sociologie 365

Prezenta lucrare conține _____ pagini

Numele:.....
.....
Inițiala prenumelui tatălui .....
Prenumele:.....
.....
Școala de proveniență:.....
.....
Centrul de examen:.....
Localitatea: .....
Județul: .....

Nume și prenume asistent	Semnătura

SIMULARE JUDEȚEANĂ

EVALUAREA NAȚIONALĂ PENTRU ABSOLVENȚII CLASEI a VIII-a

IANUARIE 2023

Limba și literatura română

A	COMISIA DE EVALUARE	NOTA (CIFRE ȘI LITERE)	NUMELE ȘI PRENUMELE PROFESORULUI	SEMNĂTURA
	EVALUATOR I			
	EVALUATOR II			
	EVALUATOR III			
	EVALUATOR IV			
	NOTA FINALĂ			

B	COMISIA DE EVALUARE	NOTA (CIFRE ȘI LITERE)	NUMELE ȘI PRENUMELE PROFESORULUI	SEMNĂTURA
	EVALUATOR I			
	EVALUATOR II			
	EVALUATOR III			
	EVALUATOR IV			
	NOTA FINALĂ			

C	COMISIA DE EVALUARE	NOTA (CIFRE ȘI LITERE)	NUMELE ȘI PRENUMELE PROFESORULUI	SEMNĂTURA
	EVALUATOR I			
	EVALUATOR II			
	EVALUATOR III			
	EVALUATOR IV			
	NOTA FINALĂ			

[redacted]

Toate subiectele sunt obligatorii.

Se acordă 10 puncte din oficiu.

Timpul de lucru efectiv este de două ore.

SUBIECTUL I **70 de puncte**

Citește cu atenție fiecare dintre textele de mai jos pentru a putea răspunde la cerințele formulate:

Textul 1

SCENA IV

ACEIAȘI, CORINA

Corina a apărut pe scară. Foarte tânără, mai tânără chiar decât cei douăzeci și cinci de ani pe care îi are. E într-o pijama de casă, pe care și-o încheie, în timp ce coboară scara. A prins ultima replică a lui Madam Vintilă și îi răspunde.

CORINA: Aici! Trei sute patruzeci și doi de kilometri de la București, treizeci și șase de kilometri de la Gheorghieni. Altitudine: una mie două sute optzeci și cinci metri deasupra mării (*Între timp a ajuns jos, în hol*.) Bună dimineața! Dar ce-i asta? Nu răspunde nimeni? Am spus bună dimineața. [...]

CORINA (*tace o secundă, lăsându-i cu răsuflarea suspendată*): Bună dimineața!

MAIORUL, MADAM VINTILĂ, BOGOIU (*răspund toți trei, de data asta mai deschis, mai vioi, cu răbdare*): Bună dimineața!

CORINA: Așa da. Merge. Ei bine, aflați că în curând, peste o oră – azi-dimineață în orice caz – telefonul nostru va funcționa. [...]

BOGOIU: Serios?

CORINA: Se poate, e adevărat și e serios. Aștept un mecanic de la Gheoghieni. Un om de la telefoane. Trebuie să vie cu autobuzul de nouă.

MADAM VINTILĂ: De unde știi?

CORINA: Pentru că l-am chemat eu. Ieri, după prânz, în timp ce dumneavoastră v-ați dus cu maiorul la pescuit... Ai prins ceva, domnule maior?

MAIORUL (*cap dezolat, mâinile deschise, cu un gest de fatalitate*).

BOGOIU (*cu o perfidie bonomă*): Îl insulți.

MAIORUL (*către Bogoiu*): Dumneata să taci!

CORINA (*către Maior*): Iartă-mă, n-am vrut să te supăr. Prin urmare, în timp ce dumneavoastră erați la

pescuit... [...]

MAIORUL (*către Corina*): Duduie, spune-i să tacă. Spune-i să tacă, fiindcă altfel nu știu ce se întâmplă. Eu când mă înfurii...

CORINA (*îl ia de braț pe Maior și continuă să povestească, îmbunându-l*): Prin urmare, în timp ce dumneavoastră erați... la lac, eu l-am luat pe Jeff – dar unde-i Jeff? Nu l-ați văzut pe Jeff? Jeeff! Să știți că doarme. La ora asta. Nu-i e rușine... Mare leneș băiatul ăsta! Nu-i de mirare că a rămas corigent. Jeff!

MADAM VINTILĂ (*iritată*): Da´ mai lasă-l odată pe Jeff ăsta. Vine el, n-ai grijă. E umbra dumitale.

CORINA: De ce ești rea? E prietenul meu, e pajul meu.

MADAM VINTILĂ: Fie și paj – dacă vrei – dar spune odată ce e cu telefonul.

CORINA: Ieri după masă, m-am dus cu Jeff pe șosea și am oprit o mașină.

BOGOIU, MAIORUL (*deodată*): O mașină?

CORINA: Da. Închipuiți-vă, o mașină! Mă mir și eu ce căuta pe aici. Rătăcise drumul poate. Mergea spre Gheorghieni. Am oprit-o și am vorbit cu un domn de la volan.

(Mihail Sebastian, *Jocul de-a vacanța*)

*bonom (aici) adj. Blând, blajin

Textul 2

O invenţie şi doi inventatori

Pe certificatul de naştere al telefonului stă scrisă ziua de 14 februarie 1876. Acesta a fost momentul când ideea unui dispozitiv capabil să transmită sunetul prin intermediul electricităţii a fost înscrisă la Oficiul american pentru brevete. Însă lucrurile nu au mers tocmai lin. Întâmplarea a făcut ca invenţia să fie înregistrată de două ori, în aceeaşi zi, la distanţă de patru ore, pe numele a două persoane: Alexander Graham Bell şi Elisha Gray. [...]

Ascensiunea

În 1876, telegraful era la apogeu, iar compania Western Union deţinea monopolul serviciilor de telegrafie din America. Iniţial, Bell a încercat să vândă brevetul pentru telefon către Western Union, pentru 100.000 de dolari. Oferta a fost refuzată categoric: „ce ar putea face compania asta cu o jucărie electrică?”, a replicat zeflemitor preşedintele companiei.

S-au căutat, aşadar, noi forme de a promova invenţia. Pasul hotărâtor a fost făcut pe 9 iulie 1877, când Hubbard (socrul lui Bell), Sanders şi Bell au pus bazele Companiei de Telefonie Bell. Cu Hubbard administrator, un om de afaceri ambiţios, compania a început imediat să vândă autorizaţiile pentru stabilirea de linii de telefonie între firme, persoane fizice şi birouri. Promovarea telefonului a fost inspirată şi a câştigat din ce în ce mai mult teren. Până la expirarea brevetului, în 1894, Compania Bell a deţinut monopolul în domeniu. La mijlocul anului 1878, deja avea 10.000 de utilizatori, iar la începutul lui 1881, controla deja 132.692 de telefoane.

Tot în 1878, pe 28 februarie, a fost lansată prima carte de telefon, de către Compania de Telefonie New Haven District, şi a fost instalat primul telefon la Casa Albă, pentru preşedintele Rutherford B. Hayes. De asemenea, acum au început să apară şi noi modele de telefoane – dintre care cel mai cunoscut e telefonul „Butterstamp”, primul aparat care combina transmiţătorul cu receptorul într-o singură unitate care putea fi ţinută în mână.

www.historia.ro – *Scurtă istorie a telefnului: invenția care a învins distanța*

A.

1. Transcrie, din textul 2, doi termeni din câmpul lexical *al comunicațiilor*. **2 puncte**

_____

_____

2. Scrie în casetă litera corespunzătoare răspunsului corect, valorificând informațiile din textul 1. **2 puncte**

Maiorul și Madam Vintilă s-au dus la pescuit:

a) pe malul mării.
b) pe râu.
c) pe lac.
d) pe iaz.

Răspunsul corect: ☐

3. Scrie în casetă litera corespunzătoare răspunsului corect, valorificând informațiile din textul 1. **2 puncte**

La ora 9, trebuie să sosească:

a) un mecanic.
b) un șofer.
c) un maior.
d) Bogoiu.

Răspunsul corect: ☐

4 Scrie într-un enunț răspunsul corect, valorificând informațiile din textul 2. **2 puncte**

Primul telefon a fost instalat la Casa Albă:

a) în anul 1881.
b) în anul 1876.
c) în anul 1878.
d) în anul 1877.

Răspunsul corect: ☐

5.. Notează „X” în dreptul fiecărui enunț pentru a stabili corectitudinea sau incorectitudinea acestuia, bazându-te pe informațiile din cele două texte. **6 puncte**

Textul 1

Enunțul	Adevărat	Fals
1. Jeff nu a rămas corigent.		
2. Maiorul a fost însoțit la pescuit de Madam Vintilă.		
3. Corina a chemat un șofer de la Gheorghieni.		

Textul 2

Enunțul	Adevărat	Fals
1. Elisha Gray a înființat prima companie telefonică.		
2. În anul 1881, Compania Bell controla deja 132.692 de telefoane.		
3. Prima carte de telefon a fost lansată pe 14 februarie 1878.		

6. Precizează, în două – trei enunțuri, tiparul textual identificat în secvența de mai jos și justifică-ți opțiunea:

BOGOIU: Serios?
CORINA: Se poate, e adevărat și e serios. Aștept un mecanic de la Gheoghieni. Un om de la telefoane. Trebuie să vie cu autobuzul de nouă.

6 puncte

7. Prezintă, în 30 – 70 de cuvinte, o temă comună celor două texte date, valorificând câte un element de conținut. **6 puncte**

8. Crezi că mijloacele de comunicare la distanță sunt importante? Motivează-ți răspunsul, în 50 – 100 de cuvinte, valorificând textul 2. **6 puncte**

9. Asociază fragmentul din *Jocul de-a vacanța* de Mihail Sebastian cu un alt text literar studiat la clasă sau citit ca lectură suplimentară, prezentând, în 50 – 100 de cuvinte, o valoare morală/ culturală comună, prin referire la câte o secvență relevantă din fiecare text. **6 puncte**

B.

1. Scrie în casetă litera corespunzătoare răspunsului corect. **2 puncte**

În enunțul „ ... *în timp ce dumneavoastră erați la pescuit*”, există:

a) un diftong și un hiat.
b) doi diftongi și un hiat.
c) doi diftongi și două hiaturi.
d) trei diftongi și un hiat.

Răspunsul corect: ☐

2. Scrie în casetă litera corespunzătoare răspunsului corect. **2 puncte**

Seria care conține doar cuvinte derivate este:

a) ,,utilizatori ”, „Casa Albă”.
b) ,,patruzeci”, ,, hotărâtor”.
c) „ambițios”, ,,transmițători”.
d) ,,dumneavoastră”, „domnule”.

Răspunsul corect: ☐

3. Scrie în casetă litera corespunzătoare răspunsului corect. **2 puncte**

Sinonimele cuvintelor subliniate în enunțul: „Oferta a fost <u>refuzată</u> <u>categoric</u>” sunt, în ordine:

a) negată, ireal.
b) respinsă, ferm.
c) acceptată, ferm.
d) abandonată, ireal.

Răspunsul corect: ☐

4. Scrie în casetă litera corespunzătoare răspunsului corect. **2 puncte**

Se stabilește o relație de omonimie între cuvintele subliniate în secvențele din seria:

a) o <u>nouă</u> companie de telefonie, <u>vechea</u> linie telefonică.
b) o <u>nouă</u> companie de telefonie, <u>prima</u> companie de telefonie.
c) <u>Nouă</u> nu ne place vechiul telefon. <u>Noi</u> am folosit telefonul cel vechi.
d) „Trebuie să vie cu autobuzul de <u>nouă</u>”, o <u>nouă</u> companie de telefonie.

Răspunsul corect: ☐

5. Selectează, din frgmentul următor, trei verbe aflate la moduri diferite, pe care le vei preciza: ,, Duduie, spune-i să tacă. Spune-i să tacă, fiindcă altfel nu știu ce se întâmplă. Eu când mă înfurii...”

6 puncte

Verbul selectat	Modul verbului selectat

6. Alcătuiește un enunț asertiv, în care substantivul comun ,,telefon” să fie în cazul genitiv (1) și un enunț imperativ, în care pronumele demonstrativ ,,acesta” să fie atribut (2). **6 puncte**

1._____

_____

_____

2._____

_____

_____

7. Transformă construcția pasivă din enunțul ,,Tot în 1878, pe 28 februarie, a fost lansată prima carte de telefon de către Compania de Telefonie New Haven District” într-o construcție activă.

6 puncte

_____

_____

_____

_____

_____

_____

_____

8. Enunțul următor reprezintă o postare de pe historia.ro – *Scurtă istorie a telefnului: invenția care a învins distanța*. Rescrie-l, corectând greșelile de orice natură!

Funcţionari oficiului, nu au văzut nici un conflict între cele două cereri; procesul în instanţă ia fost favorabil lui Bel, cel care avea deja un dispozitiv gata să fie testat şi dovezi că lucra la această invenţie de m-ai bine de doi ani. **6 puncte**

_____

_____

_____

_____

_____

_____

_____

SUBIECTUL AL II-LEA **20 de puncte**

Scrie o compunere, de minimum 150 de cuvinte, în care să caracterizezi unul dintre personajele din **textul 1**.

În redactarea compunerii:

− vei menționa două trăsături ale personajului; 4 puncte

− vei ilustra două modalități de caracterizare diferite, prin câte o secvență comentată; 6 puncte

− vei corela o valoare transmisă prin acest personaj cu una importantă pentru tine, justificându-ți răspunsul. 2 puncte

Punctajul pentru compunere se acordă astfel:

• conținutul compunerii – 12 puncte

• redactarea compunerii – 8 puncte (marcarea corectă a paragrafelor – 1 punct; coerența textului – 1 punct; proprietatea termenilor folosiți – 1 punct; corectitudine gramaticală – 1 punct; claritatea exprimării ideilor – 1 punct; respectarea normelor de ortografie – 1 punct; respectarea normelor de punctuație – 1 punct; lizibilitate – 1 punct).

Notă! Punctajul pentru redactare se acordă doar în cazul în care compunerea are minimum 150 de cuvinte și dezvoltă subiectul propus.

_____

_____

_____

_____

_____

_____

_____

_____

EVALUAREA NAȚIONALĂ PENTRU ABSOLVENȚII CLASEI a VIII-a
SIMULARE JUDEȚEANĂ Ianuarie 2023
Limba și literatura română
BAREM DE EVALUARE ȘI DE NOTARE

Varianta 1

Se punctează orice modalitate de rezolvare corectă a cerințelor.
Nu se acordă punctaje intermediare, altele decât cele precizate explicit în barem.
Se acordă zece puncte din oficiu. Punctajul total este de 100 de puncte. Nota finală se calculează prin împărțirea la zece a punctajului total acordat pentru lucrare.

SUBIECTUL I **(70 de puncte)**

A.

1. câte un punct pentru notarea cuvintelor: *„telefon”, „transmițător”, „receptor”* etc. **2 x 1 p = 2 puncte**
2. scrierea literei corespunzătoare răspunsului corect: c **2 puncte**
3. scrierea literei corespunzătoare răspunsului corect: a **2 puncte**
4. scrierea literei corespunzătoare răspunsului corect: c **2 puncte**
5. câte 1 punct pentru stabilirea corectitudinii/ incorectitudinii fiecăruia dintre enunțuri; notarea a două variante de răspuns pentru un enunț - 0 puncte **6 x 1 punct = 6 puncte**

Textul 1

Enunțul	Adevărat	Fals
1. Jeff nu a rămas corigent.		X
2. Maiorul a fost însoțit la pescuit de Madam Vintilă.	X	
3. Corina a chemat un șofer de la Gheorghieni.		X

Textul 2

Enunțul	Adevărat	Fals
1. Elisha Gray a înființat prima companie telefonică.		X
2. În anul 1881, Compania Bell controla deja 132.692 de telefoane.	X	
3. Prima carte de telefon a fost lansată pe 14 februarie 1878.		X

6. Precizarea tiparului textual al secvenței, cu justificarea opțiunii (*Un tipar textual, identificat în fragmentul dat, este cel dialogat. Acesta se poate caracteriza prin: minim două replici succesive/ prezența interlocutorilor/ persoanjelor/ interpretorilor: „cine vobește?”, „cu cine vorbește?”, „despre ce vorbește?”/ mărci specifice secvențelor dialogate: verbe, pronume la persoana I etc/ punctuație specifică: semnul întrebării*) etc. **6 puncte**

– precizarea tiparului **– 2 puncte**
– justificarea opțiunii: nuanțată **– 2 puncte**; încercare de justificare **– 1 punct**
– respectarea normelor de ortografie și de punctuație (0 – 1 greșeli – 1 punct; 2 sau mai multe greșeli – 0 puncte) – **1 punct**
– încadrarea în numărul de enunțuri indicat – **1 punct**

7. Prezentarea unei teme comune celor două texte (de exemplu – *comunicarea*) **6 puncte**

- precizarea temei – **2 puncte**
- câte 1 punct pentru prezentarea elementului de conținut comun din fiecare text (prezentare adecvată, prin valorificarea unei secvențe relevante din fiecare text – 1 punct; încercare de prezentare – 0 puncte) **2 x 1 punct = 2 puncte**
- respectarea normelor de exprimare, de ortografie și de punctuație (0 - 1 greșeli - 1 punct; 2 sau mai multe greșeli - 0 puncte) – **1 punct**
- respectarea numărului minim de cuvinte – **1 punct**

Notă! Nu este obligatorie citarea în valorificarea secvențelor.

8. Motivarea răspunsului la întrebarea dată: **6 puncte**

- menționarea răspunsului la întrebarea dată – **1 punct**
- motivarea răspunsului menționat, valorificând textul dat: nuanțat și adecvat, cu valorificarea textului dat - 3 puncte; schematic, cu valorificarea textului dat - 2 puncte; tendință de generalizare, încercare de motivare, lipsă valorificării textului - 1 punct; lipsa motivării - 0 puncte – **3 puncte**
- respectarea normelor de ortografie și de punctuație (0 - 1 greșeli - 1 punct; 2 sau mai multe greșeli - 0 puncte) – **1 punct**
- încadrarea în limita de cuvinte indicată – **1 punct**

Notă! Nu este obligatorie citarea în valorificarea secvențelor. Nu este necesară formularea unei concluzii sau utilizarea conectorilor de tipul „în primul rând", „în al doilea rând" etc.

9. Asocierea fragmentului din *Jocul de-a vacanța* de Mihail Sebastian cu un alt text studiat la clasă sau citit ca lectură suplimentară, prin prezentarea unei valori culturale/ morale comune (de exemplu: *respect, prietenie, cooperare, generozitate* etc.) **6 puncte**

- identificarea valorii morale/ culturale în textul dat – **1 punct**
- precizarea unui alt text literar asociat fragmentului din *Jocul de-a vacanța* de Mihail Sebastian, menționând titlul și autorul – **1 punct**
- câte 1 punct pentru prezentarea valorii identificate prin referire la câte o secvență relevantă din fiecare text (adecvat - 1 punct; încercare de prezentare - 0 puncte) – 2 x 1 punct = **2 puncte**
- respectarea normelor de ortografie și de punctuație (0 - 1 greșeli - 1 punct; 2 sau mai multe greșeli - 0 puncte) – **1 punct**
- încadrarea în numărul de cuvinte indicat – **1 punct**

Notă! Nu este obligatorie citarea în valorificarea secvențelor.

B.

1. Scrierea literei corespunzătoare răspunsului corect: d **2 puncte**
2. Scrierea literei corespunzătoare răspunsului corect: c **2 puncte**
3. Scrierea literei corespunzătoare răspunsului corect: b **2 puncte**
4. Scrierea literei corespunzătoare răspunsului corect: d **2 puncte**

5. Selectarea și precizarea modurilor verbelor alese **6 puncte**

Verbul selectat	Modul verbului selectat
spune	imperativ
să tacă	conjunctiv
nu știu/se întâmplă/mă înfurii	indicativ

- câte 1 punct pentru selectarea fiecărui verb – **3 x1 punct = 3 puncte**
- precizarea modului fiecărui verb selectat – **3 x1 punct = 3 puncte**

6. Alcătuirea unui enunț asertiv, în care substantivul comun ,,telefon" este în cazul genitiv (de exemplu: *Cablul telefonului este vechi*./ *Dedesubtul telefonului se află cartea cu numere*.) și a unui enunț imperativ, în care pronumele demonstrativ ,,acesta" este atribut (de exemplu: *Reține numărul de la acesta/acestuia!* etc.) **6 puncte**

- câte un punct pentru respectarea tipului de enunț cerut: enunț asertiv, respectiv, imperativ 2 x 1 punct = 2 puncte
- câte un punct pentru utilizarea substantivul comun ,,telefon" în cazul genitiv și respectarea funcției sintactice indicate 2 x 1 punct = 2 puncte
- câte un punct pentru corectitudinea logică și gramaticală a enunțului 2 x 1 punct = 2 puncte

7. Transformarea corectă a construcției pasive în construcție activă (exemplu: *Tot în 1878, pe 28 februarie, Compania de Telefonie New Haven District a lansat prima carte de telefon*). **6 puncte**

- transformarea construcției pasive în construcție activă - 2 puncte
- respectarea timpului perfect compus – 1 punct
- transformarea complementului de agent în subiect - 1 punct

- transformarea subiectului în complement direct - 1 punct
- respectarea normelor de exprimare, de punctuație și a ortografiei (0 greșeli – 1 punct; 1 sau mai multe greșeli – 0 puncte) – 1 punct

8. Rescrierea enunțului dat, corectând greșelile de orice natură (*Funcţionari oficiului, nu au văzut nici un conflict între cele două cereri; procesul în instanţă ia fost favorabil lui Bel, cel care avea deja un dispozitiv gata să fie testat şi dovezi că lucra la această invenţie de m-ai bine de doi ani*).

Funcţionarii oficiului nu au văzut niciun conflict între cele două cereri; procesul în instanţă i-a fost favorabil lui Bell, cel care avea deja un dispozitiv gata să fie testat şi dovezi că lucra la această invenţie de mai bine de doi ani.
- 0 greșeli – 6 puncte; 1 greșeală – 5 puncte; 2 greșeli – 4 puncte; 3 greșeli – 3 puncte; 4 greșeli – 2 puncte; 5 greșeli- 1 punct; 6 sau mai multe greșeli – 0 puncte

6 puncte

Notă! În evaluarea răspunsului se va ține cont de scrierea corectă a enunțului dat, întrucât în rescrierea acestuia elevul poate face și alte greșeli.

SUBIECTUL AL II-LEA (20 de puncte)

Scrierea unei compuneri, de minimum 150 de cuvinte, în care să caracterizeze unul dintre personajele din **textul 1**.

Conținutul compunerii – 12 puncte
− câte 2 puncte pentru menționarea oricăror două trăsături ale personajului 2 x 2 puncte = 4 puncte
− câte 3 puncte pentru ilustrarea a două modalități de caracterizare a personajului, prin câte o secvență comentată 2 x 3 puncte = 6 puncte
- câte 1 punct pentru numirea oricăror două modalități de caracterizare a personajului, identificate în text 2 x 1 punct = 2 puncte
- câte 1 punct pentru ilustrarea fiecărei modalități de caracterizare menționate, prin câte un exemplu/ o secvență 2 x 1 punct = 2 puncte
- câte 1 punct pentru comentarea fiecărei secvențe alese: comentare adecvată – 1 puncte; încercarea de comentare, lipsa comentării secvenței – 0 puncte 2 x 1 punct = 2 puncte

− corelarea unei valori transmise prin personaj cu o valoare importantă pentru elev – 2 puncte
- precizarea unei valori comune – 1 punct, lipsa menționării unei valori – 0 puncte
- justificarea răspunsului – 1 punct, lipsa justificării – 0 puncte

Redactarea compunerii – 8 puncte
– marcarea corectă a paragrafelor 1 punct
– coerența textului: în totalitate – 1 punct; parțial – 0 puncte 1 punct
– proprietatea termenilor folosiți: în totalitate – 1 punct; parțial – 0 puncte 1 punct
– corectitudinea gramaticală: în totalitate – 1 punct; parțial – 0 puncte 1 punct
– claritatea exprimării ideilor: în totalitate – 1 punct; parțial – 0 puncte 1 punct
– respectarea normelor de ortografie: 0 – 1 greșeli – 1 punct; 2 sau mai multe greșeli – 0 puncte 1 punct
– respectarea normelor de punctuație: 0 – 1 greșeli – 1 punct; 2 sau mai multe greșeli – 0 puncte 1 punct
– lizibilitate 1 punct

Notă! Compunerea nu va fi precedată de titlu sau de motto. Punctajul pentru redactare se acordă doar în cazul în care textul are minimum 150 de cuvinte și dezvoltă subiectul propus.

Propunător:
Prof. Cristina-Liliana Angheluță
Liceul Teoretic „Callatis”, Mangalia

Prezenta lucrare conține_____pagini

Numele:……..
……
Inițiala prenumelui tatălui: …….....
Prenumele:…….....
……
Școala de proveniență: …….....
……
Centrul de examen: .....
Localitatea: …….....
Județul: …….....

Nume şi prenume asistent	Semnătura

EVALUAREA NAȚIONALĂ PENTRU ABSOLVENȚII CLASEI a VIII-a

Anul școlar 2022 – 2023

Limba și literatura română

Simulare județeană, 19 ianuarie 2023

A	COMISIA DE EVALUARE	NOTA (CIFRE ŞI LITERE)	NUMELE ŞI PRENUMELE PROFESORULUI	SEMNĂTURA
	EVALUATOR I			
	EVALUATOR II			
	EVALUATOR III			
	EVALUATOR IV			
	NOTA FINALĂ			

B	COMISIA DE EVALUARE	NOTA (CIFRE ŞI LITERE)	NUMELE ŞI PRENUMELE PROFESORULUI	SEMNĂTURA
	EVALUATOR I			
	EVALUATOR II			
	EVALUATOR III			
	EVALUATOR IV			
	NOTA FINALĂ			

C	COMISIA DE EVALUARE	NOTA (CIFRE ŞI LITERE)	NUMELE ŞI PRENUMELE PROFESORULUI	SEMNĂTURA
	EVALUATOR I			
	EVALUATOR II			
	EVALUATOR III			
	EVALUATOR IV			
	NOTA FINALĂ			

[redacted]

- **Toate subiectele sunt obligatorii.**
- **Se acordă zece puncte din oficiu.**
- **Timpul de lucru efectiv este de două ore.**

SUBIECTUL I **(70 de puncte)**

Citește fiecare dintre textele de mai jos pentru a putea răspunde la cerințele formulate.

Textul 1

ACTUL I

Pensiune în munți. Casă izolată în pădure. Scena reprezintă pe planul doi un hol-sufragerie, care se continuă pe planul prim cu o terasă. [...] Pe terasă, două șezlonguri deschise, care au fost uitate peste noapte afară. În stânga terasei, bătută în peretele casei (eventual casa poate să fie făcută din bârne, cum se fac vilele la munte), o tablă neagră, tablă de școală, cu burete și cretă. Lângă tablă sunt fixate în perete un barometru și un termometru. Pe tablă se mai poate citi scris cu creta, scris încă de aseară probabil, dar șters în parte în timpul nopții, din cauza umezelii, următoarele:

„Miercuri 4 august. Presiunea atmosferică: 762 mm. Temperatura: 18 grade. Vânt de la miazănoapte. Nori răzleți dinspre Hașmașul Mare.” [...]

SCENA VI

CORINA, BOGOIU

[…] BOGOIU (*încurcat*): Ei… e o plăcere a mea. Strică? Un obicei vechi. Uite, la minister, la București, când viu dimineața, primul lucru pe care-l fac e să scriu pe o tablă ca asta: 20 octombrie, sau 5 decembrie, sau 7 martie. Ninge sau plouă sau e soare, după cum se-ntâmplă.

CORINA: Curioasă manie.

BOGOIU: Curioasă, duduie − dar blândă. Cinci oameni suntem în birou — și nu se supără niciunul. Mă lasă. El de ce nu mă lasă? (*După o secundă de tăcere, tainic:*) Și să știi că nici nu e o manie. E o pasiune, domnișoară! (*Îi vorbește cu solemnitate.*) Dumneata știi unde sunt eu acum?

CORINA (*neînțelegând ce vrea să spună*): Cred că la pensiunea Weber.

BOGOIU (*face semn din cap că nu, apoi se apropie de ea, privește de jur împrejur, ca să se asigure că nu ascultă nimeni și-i spune foarte confidențial, ca și cum i-ar destăinui un mare secret*): Sunt în Oceanul Pacific.

CORINA (*nu înțelege nimic. Nu știe ce atitudine să ia. E puțin îngrijorată, dar nu vrea să pară prea mult. Surâde cu jumătate surâs, ca de o glumă.*)

BOGOIU (*continuă cu foarte multă convingere*): În Pacific. La Singapor, 126 grade longitudine, 0,10 grade latitudine nordică. Am ancorat de cinci zile și aștept. Nu știu când o să ridic ancora. Miroase a ciclon… (*Se uită la cer, adulmecă aerul*). Acuma, în august e foarte primejdios…

CORINA (*cu stupoare*): Domnule Bogoiu, dumneata glumești?…

BOGOIU: Deloc. Navighez. Da, da, navighez. Vezi tabla asta? E jurnalul meu de bord. În fiecare zi, în fiecare dimineață, notez temperatura, vânturile, presiunea atmosferică… Umblu cu busola în buzunar și, oriunde aș fi, eu caut nordul. Aicea știi unde e? Uite-l colo! (*Arată cu degetul în zare, dincolo de rampă.*) Îl vezi?

CORINA (*îl privește lung, fără să-și fi revenit complet*): Ciudat om ești dumneata, domnule Bogoiu. Nu mi-aș fi închipuit.

BOGOIU: Nimeni nu-și închipuie, domnișoară, din fericire. Altfel n-ar mai fi chip de trăit. Bunăoară la minister… Știi dumneata câți țipă la mine? Bogoiu, unde-i dosaru’ cutare? Bogoiu în sus, Bogoiu în jos. Ei țipă și eu tac. De unde să știe ei că, în timp ce caută dosarul care s-a pierdut, eu sunt în insulele Azore?

CORINA: Călătorești mult...

BOGOIU: Tot timpul. O iau prin Mediterana, dau în Atlantic, trec în Pacific. Numa-n Oceanul Înghețat de Nord n-am fost încă.
CORINA: De ce?
BOGOIU: Ei, e greu. Frig, furtuni… Și nici n-am echipaj ca lumea. Dar odată și odată o să mă duc și pe acolo. Aștept condiții atmosferice. […] Dar ce-i cu dumneatale, ai rămas pe gânduri?
CORINA: Nuuu… Te ascultam. (*Tace o secundă și apoi brusc.*) Cunoști bine Mediterana?
BOGOIU: Auzi colo, dacă o cunosc?! Ca pe buzunarul meu.
CORINA: Știi unde vine Civita Vecchia*?
BOGOIU: Ei bravo, mi-ai plăcut. Cum să nu știu? (*Îi arată cu mâna pe o hartă imaginară*.) Păi, uite, aicea e Genova, aicea Neapole, și între ele două, la cotitură, e Civita Vecchia.
CORINA (*a urmărit degetul lui și acum a rămas gânditoare, privind mereu spre punctul unde „este" Civita Vecchia*). […]

Mihail Sebastian, *Jocul de-a vacanța* (fragmente)

*scrierea folosită de Mihail Sebastian pentru orașul Civitavecchia

Textul 2

Orașul portuar italian, cu denumirea melodioasă de Civitavecchia, prin istoricul formării sale, apare în cea mai profundă antichitate, pe timpul etruscilor.* Trăsăturile tipice ale orașelor Imperiului Roman, localitatea a început să le dobândească în sec. II î.e.n.*, când împăratul Traian a ordonat amenajarea unui port maritim convenabil. De atunci, orașul s-a aflat sub dominația romană, bizantină, pentru a deveni un port independent în 1696 și a nimeri din nou sub dominare, dar de această dată franceză, în 1849, să sufere rău de la bombardamentele celui de-al Doilea Război Mondial, apoi să-și revină din toate șocurile și să devină din nou portul principal al Romei și al întregii Italii.

Primul și, probabil, principalul lucru care atrage hoardele de turiști în Civatavecchia este statutul portuar special al orașului. Într-adevăr, o mare parte din oaspeți sunt pasageri de croazieră. Portul Civitavecchia este un terminal de transport cu adevărat uriaș, care leagă Roma și toată Italia pe mare cu multe orașe din Europa și Africa.

Oportunitățile de transport ale acestui oraș-port sunt utilizate în mod activ de către turiști „pe ambele părți". Așa, pentru a merge în vacanță în Malta, Sicilia sau Sardinia, este foarte comod să zburați la Aeroportul Roma Fiumicino și de acolo să parcurgeți alți 80 km în port. Pe de altă parte, turiștii care călătoresc în Franța, Spania sau Tunisia au ocazia de a face o excursie pe mare cu o posibilitate foarte comodă de a vedea Roma când se opresc în portul Civitavecchia. Dar nu trebuie să uităm că acest oraș în sine merită o vizită care are ca scop o vacanță la mare. Aici sunt obiective istorice interesante, plaje excelente și o mulțime de posibilități de distracții variate.

Cel mai „evident" mod de a ajunge la portul Civitavecchia este cel maritim. Cele mai intens circulate rute de feriboturi maritime sunt din Porto-Vecchio, Toulon, Palermo, precum și din Barcelona și Tunisia. […] O altă atracție principală a orașului Civitavecchia este cetatea lui Michelangelo, construită în secolul al XVI-lea. A fost construită pe timpul conducerii lui Papa Iulius al II-lea, pentru a proteja portul principal al Romei. Majoritatea fortificațiilor au fost proiectate de Donato Bramante, dar partea superioară a turnului Maskio a fost proiectată de Michelangelo Buonarroti. Nu este surprinzător faptul că numele faimosului arhitect a umbrit constructorul principal, iar atracția principală a Civitavecchia este denumită Cetatea lui Michelangelo. De asemenea, merită să vizitați Catedrala Sf. Francisc de Assisi, care este situată între strada Garibaldi și centrul istoric al orașului. Catedrala a fost construită în secolul al XVIII-lea de către călugării franciscani, pe locul unei biserici mici, construite în 1610. Clădirea este făcută într-un amestec interesant de stiluri baroc și neoclasic.

Muzeul Național de Arheologie din Civitavecchia merită, de asemenea, atenție. Aici sunt colectate artefacte* de neprețuit din antichitate, de pe teritoriile vechiului port roman, din termele Taurine și din alte locuri semnificative din apropiere. Unul dintre cele mai interesante exponate ale muzeului este o inscripție memorială, păstrată încă din anul 845, dedicată restaurării orașului după raidurile devastatoare ale sarazinilor*.

Port de croazieră – Civitavecchia, Lazzio, **https://calatorindependent.com**

**etrusci* = un popor care a locuit în regiunea din Italia, numită Etruria, începând cu 1000–900 î.Hr. până în sec. I d.Hr.
**î.e.n.* = înaintea erei noastre (denumire pentru epoca de dinainte de Hristos impusă de regimul comunist în perioada 1945-1989)
**artefacte* = obiecte produse de oameni
**sarazini* = musulmani arabi

1. Notează, din textul 1, două obiecte care se află pe terasa pensiunii. **2 puncte**

_____

_____

2. Scrie în casetă litera corespunzătoare răspunsului corect, valorificând informațiile din textul 1. **2 puncte**
Domnul Bogoiu își imaginează că a navigat pe:
a) Oceanul Atlantic și Oceanul Înghețat de Nord.
b) Oceanul Înghețat de Nord și Oceanul Pacific.
c) Marea Mediterană și Oceanul Înghețat de Nord.
d) Oceanul Atlantic și Oceanul Pacific.

Răspunsul corect: ☐ .

3. Scrie în casetă litera corespunzătoare răspunsului corect, valorificând informațiile din textul 2. **2 puncte**
Catedrala Sf. Francisc de Assisi a fost construită de:
a) etrusci.
b) Michelangelo Buonarroti.
c) călugării franciscani.
d) Garibaldi.

Răspunsul corect: ☐ .

4. Scrie în casetă litera corespunzătoare răspunsului corect, valorificând informațiile din textul 1. **2 puncte**
În fragmentul selectat din „Jocul de-a vacanța” de Mihail Sebastian, se evidențiază:
a) atitudinea prietenoasă a colegilor.
b) pasiunea pentru călătorii.
c) frumusețea apelor și a oceanelor.
d) frumusețea munților.

Răspunsul corect: ☐ .

5. Notează „X” în dreptul fiecărui enunț pentru a stabili dacă este adevărat sau fals, bazându-te pe informațiile din cele două texte. **6 puncte**

Textul 1

Enunțul	Adevărat	Fals
Acțiunea se petrece pe o navă de croazieră.		
Bogoiu nu cunoaște prea bine Marea Mediterană.		
Bogoiu îi arată Corinei, pe o hartă imaginară, unde se află Genova și Neapole.		

Textul 2

Enunțul	Adevărat	Fals
Civitavecchia a devenit port independent în sec. II î. e. n.		
Partea superioară a turnului Maskio a fost proiectată de Donato Bramante.		
Muzeul Național de Arheologie din Civitavecchia conține artefacte din antichitate și o inscripție dedicată restaurării orașului.		

6. Precizează, în două-trei enunțuri, un rol al didascaliilor din textul dramatic, ilustrându-l cu o secvență. **6 puncte**

_____

_____

_____

_____

_____

_____

7. Prezintă, în minimum 30 de cuvinte, un element de conținut comun celor două texte date, valorificând câte o secvență relevantă din fiecare text. **6 puncte**

8. Crezi că un oraș maritim devine un punct turistic mai atractiv dacă are și obiective istorice de vizitat? Motivează-ți răspunsul, în 50 – 100 de cuvinte, valorificând textul 2. **6 puncte**

9. Asociază textul din *Jocul de-a vacanța* de Mihail Sebastian cu un text literar studiat la clasă sau citit ca lectură suplimentară, prezentând, în 50 – 100 de cuvinte, o valoare morală/culturală comună, prin referire la câte o secvență relevantă din fiecare text. **6 puncte**

B.

1. Scrie în casetă litera corespunzătoare răspunsului corect. **2 puncte**
Apare vocala „i” în ambele cuvinte din seria:
a) „munți”, „izolată”.
b) „fiecare”, „duduie”.
c) „navighez”, „ciudat”.
d) „privește”, „închipuit”.

Răspunsul corect: ☐ .

2. Scrie în casetă litera corespunzătoare răspunsului corect. **2 puncte**
Seria care cuprinde doar cuvinte derivate este:
a) „gânditoare”, „cotitură”.
b) „orașului”, „primejdios”.
c) „bănuitor”, „câteva”.
d) „șocurile”, „călătoresc”.

Răspunsul corect: ☐ .

3. Scrie în casetă litera corespunzătoare răspunsului corect. **2 puncte**

Sinonimele cuvintelor subliniate din secvența: „În stânga terasei, bătută în peretele casei (eventual casa poate să fie făcută din bârne, cum se fac vilele la munte), o tablă neagră” sunt:

a) lovită, alcătuită.
b) bătătorită, clădită.
c) fixată, construită.
d) învinsă, realizată.

Răspunsul corect: ☐ .

4. Scrie în casetă litera corespunzătoare răspunsului corect. **2 puncte**

Structura subliniată din secvența: „CORINA (îl privește lung, fără să-și fi revenit complet)” se referă la faptul că:

a) nu se simte prea bine.
b) încă este surprinsă de pasiunea lui Bogoiu.
c) nu s-a întremat, după o boală.
d) nu s-a întors din drum.

Răspunsul corect: ☐ .

5. Rescrie secvența „numele faimosului arhitect a umbrit constructorul principal”, transformând construcția activă în construcție pasivă. **6 puncte**

6. Alcătuiește o propoziție asertivă, în care pronumele demonstrativ „acesta” să fie complement prepozițional (1) și o propoziție interogativă, în care numeralul ordinal „primul” să fie nume predicativ (2). **6 puncte**

(1)

(2)

7. Scrie un îndemn despre pasiune, sub forma unei fraze alcătuite din două propoziții aflate în raport de coordonare prin conjuncție adversativă. **6 puncte**

8. Completează enunțul următor, reprezentând cerința unui profesor către un elev, cu formele corecte ale cuvintelor indicate între paranteze. **6 puncte**

Te rog să _____ (pronume personal, formă clitică, caz dativ, persoana I, numărul plural) împărtășești câteva gânduri despre pasiunea ta! _____ (*a fi*, modul imperativ) atent la corectitudinea și la coerența _____ (*exprimare*, cazul genitiv)! _____ („a uita”, modul imperativ, formă negativă) să precizezi _____ (*care*, dativ) persoane îi datorezi această pasiune, în cazul în care te-a inspirat cineva. Dacă faci parte dintr-o comunitate care împărtășește aceeași pasiune, spune și câți _____ (*membru)* are.

SUBIECTUL AL II-LEA **(20 de puncte)**

Imaginează-ți că te afli într-o călătorie pe mare.

Scrie o pagină de jurnal, de cel puțin 150 de cuvinte, în care să prezinți o întâmplare care te-a emoționat, incluzând o secvență explicativă și una descriptivă, fiecare de minimum 30 de cuvinte. Data redactării jurnalului este 20 iulie 2023.

Punctajul pentru compunere se acordă astfel:

- conținutul compunerii – 12 puncte;
- redactarea compunerii – 8 puncte (marcarea corectă a paragrafelor – 1 punct; coerența textului – 1 punct; proprietatea termenilor folosiți – 1 punct; corectitudinea gramaticală – 1 punct; claritatea exprimării ideilor – 1 punct; ortografia – 1 punct; respectarea normelor de punctuație – 1 punct; lizibilitatea – 1 punct).

Notă! Compunerea nu va fi precedată de titlu sau de motto. Punctajul pentru redactare se acordă doar în cazul în care compunerea are minimum 150 de cuvinte și dezvoltă subiectul propus.

EVALUAREA NAŢIONALĂ PENTRU ABSOLVENŢII CLASEI A VIII-A
Simulare județeană, 19 ianuarie 2023
Limba şi literatura română
BAREM DE EVALUARE ȘI DE NOTARE

Varianta 2

- **Se punctează orice modalitate de rezolvare corectă a cerințelor.**
- **Nu se acordă punctaje intermediare, altele decât cele precizate explicit în barem.**

- **Se acordă zece puncte din oficiu. Punctajul total este de 100 de puncte. Nota finală se calculează prin împărțirea la zece a punctajului total acordat pentru lucrare.**

SUBIECTUL I **(70 de puncte)**

A.

1. Câte 1 punct pentru notarea denumirii oricăror două obiecte (de exemplu: *șezlonguri, tablă, barometru*)
2 x 1 punct = 2 puncte

Notă! Nu este necesară formularea răspunsului în enunț.

2. Scrierea literei corespunzătoare răspunsului corect: **d** **2 puncte**

3. Scrierea literei corespunzătoare răspunsului corect: **c** **2 puncte**

4. Scrierea literei corespunzătoare răspunsului corect: **b** **2 puncte**

5. Câte 1 punct pentru fiecare răspuns corect; notarea a două variante de răspuns pentru un enunț - 0 puncte
6 x 1 punct = **6 puncte**

Textul 1

Enunțul	Adevărat	Fals
Acțiunea se petrece pe o navă de croazieră.		x
Bogoiu nu cunoaște prea bine Marea Mediterană.		x
Bogoiu îi arată Corinei, pe o hartă imaginară, unde se află Genova și Neapole.	x	

Textul 2

Enunțul	Adevărat	Fals
Civitavecchia a devenit port independent în sec. II î. e. n.		x
Partea superioară a turnului Maskio a fost proiectată de Donato Bramante.		x
Muzeul Național de Arheologie din Civitavecchia conține artefacte din antichitate și o inscripție dedicată restaurării orașului.	x	

6. Precizarea unui rol al didascaliilor și ilustrarea cu o secvență. **6 puncte**
– precizarea unui rol al didascaliilor – 2 puncte
– ilustrarea rolului cu o secvență adecvată – 2 puncte
– respectarea normelor de exprimare, de punctuație și a ortografiei (0 greșeli – 1 punct; 1 sau mai multe greșeli – 0 puncte) – 1 punct
– formularea răspunsului în două-trei enunțuri – 1 punct

7. Prezentarea unui element de conținut comun celor două texte (de exemplu: *Civitavecchia, călătoria pe mare*) **6 puncte**
– precizarea unui element de conținut comun – 2 puncte
– câte 1 punct pentru prezentarea elementului de conținut comun din fiecare text (prezentare adecvată, prin valorificarea unei secvențe relevante din fiecare text – 1 punct; încercare de prezentare – 0 puncte) – 2 x 1 punct = 2 puncte
– respectarea normelor de exprimare, de punctuație și a ortografiei (0 – 1 greșeli – 1 punct; 2 sau mai multe greșeli – 0 puncte) – 1 punct
– respectarea numărului minim de cuvinte indicat – 1 punct

Notă! Nu este obligatorie citarea în valorificarea secvențelor.

8. Motivarea răspunsului la întrebarea dată **6 puncte**
– menționarea răspunsului la întrebarea dată – 1 punct
– motivarea răspunsului menționat (motivare adecvată – 1 punct; încercare de motivare – 0 puncte) – 1 punct
– valorificarea textului indicat (valorificare adecvată – 2 puncte; încercare de valorificare – 1 punct; lipsa valorificării – 0 puncte) – 2 puncte
– respectarea normelor de exprimare, de punctuație și a ortografiei (0 – 1 greșeli – 1 punct; 2 sau mai multe greșeli – 0 puncte) – 1 punct
– încadrarea în numărul de cuvinte indicat – 1 punct
Notă! Nu este obligatorie citarea în valorificarea secvențelor. Nu este necesară formularea unei concluzii sau utilizarea conectorilor de tipul „în primul rând", „în al doilea rând" etc.

9. Asocierea textului din *Jocul de-a vacanța* de Mihail Sebastian cu un text literar studiat la clasă sau citit ca lectură suplimentară, prin prezentarea unei valori morale/culturale comune (de exemplu: *perseverența, pasiunea pentru călătorii etc.*) **6 puncte**
– precizarea unei valori identificate în textul dat (cu sau fără indicarea felului acesteia) – 1 punct
– precizarea unui text literar asociat textului dat, menționând titlul și autorul – 1 punct
– câte 1 punct pentru prezentarea valorii identificate, prin referire la câte o secvență relevantă din fiecare text (prezentare adecvată – 1 punct; încercare de prezentare – 0 puncte) – 2 x 1 punct = 2 puncte
– respectarea normelor de exprimare, de punctuație și a ortografiei (0 – 1 greșeli – 1 punct; 2 sau mai multe greșeli – 0 puncte) – 1 punct
– încadrarea în numărul de cuvinte indicat – 1 punct
Notă! Nu este obligatorie citarea în valorificarea secvențelor.

B.
1. Scrierea literei corespunzătoare răspunsului corect: **d** **2 puncte**
2. Scrierea literei corespunzătoare răspunsului corect: **a** **2 puncte**
3. Scrierea literei corespunzătoare răspunsului corect: **c** **2 puncte**
4. Scrierea literei corespunzătoare răspunsului corect: **b** **2 puncte**
5. Rescrierea secvenței date, cu transformarea construcției active în construcție pasivă (*constructorul principal a fost umbrit de numele faimosului arhitect*) **6 puncte**
– transformarea verbului în construcție compusă din auxiliarul „a fi" și participiul acordat - 2 puncte
– respectarea timpului perfect compus – 1 punct
– transformarea complementului direct în subiect - 1 punct
– transformarea subiectului în complement de agent - 1 punct
– respectarea normelor de exprimare, de punctuație și a ortografiei (0 greșeli – 1 punct; 1 sau mai multe greșeli – 0 puncte) – 1 punct

6. Alcătuirea unei propoziții asertive, în care pronumele demonstrativ „acesta" este complement prepozițional (de exemplu: *Se plimbă cu acesta./ Discutăm despre acesta.*) și a unei propoziții interogative, în care numeralul „primul" să fie nume predicativ (de exemplu: *Este primul la învățătură?*) **6 puncte**
– câte 1 punct pentru alcătuirea fiecărui tip de propoziție cerut – 2 x 1 punct = 2 puncte
– respectarea funcției sintactice indicate – 2x1 punct = 2 puncte
– câte 1 punct pentru respectarea normelor de exprimare, de punctuație și a ortografiei în fiecare propoziție (0 greșeli – 1 punct; 1 sau mai multe greșeli – 0 puncte) – 2 x 1 punct = 2 puncte

7. Scrierea unui îndemn despre pasiune sub forma unei fraze alcătuite din două propoziții aflate în raport de coordonare adversativă (de exemplu: *Urmează-ți pasiunea, dar nu uita de îndatoriri!*) **6 puncte**
– scrierea unei fraze alcătuite din două propoziții – 2 puncte
– utilizarea unei conjuncții adversative - 1 punct
– formularea unui îndemn despre pasiune - 1 punct
– câte 1 punct pentru respectarea normelor de exprimare, de punctuație și a ortografiei în fiecare propoziție (0 greșeli – 1 punct; 1 sau mai multe greșeli – 0 puncte) – 2 x 1 punct = 2 puncte

8. Câte 1 punct pentru completarea enunțului cu fiecare formă corectă a cuvintelor scrise între paranteze (*ne, Fii, exprimării, Nu uita, cărei, membri)* **6 x 1 punct = 6 puncte**

SUBIECTUL AL II-LEA **(20 de puncte)**

Conținutul compunerii – 12 puncte

− prezentarea unei întâmplări emoționante dintr-o călătorie pe mare: nuanțată – 3 puncte; schematică – 2 puncte; încercare de prezentare – 1 punct
− adecvarea conținutului la cerință: în totalitate – 3 puncte; parțial, cu divagații – 1 punct
− respectarea convențiilor specifice unui jurnal (notarea datei, relatarea la persoana I): în totalitate – 2 puncte, parțial – 1 punct
− includerea în jurnal a fiecărei secvențe indicate (explicativă, descriptivă) 2 x 1 punct = 2 puncte
− respectarea numărului de cuvinte pentru fiecare secvență indicată (minimum 30 de cuvinte) 2 x 1 punct = 2 puncte

Notă! În redactarea jurnalului nu este necesară formula de introducere (de exemplu: „Dragă jurnalule”).

Redactarea compunerii – 8 puncte

– marcarea corectă a paragrafelor: în totalitate – 1 punct; parțial – 0 puncte	**1 punct**
– coerența textului: în totalitate – 1 punct; parțial – 0 puncte	**1 punct**
– proprietatea termenilor folosiți: în totalitate – 1 punct; parțial – 0 puncte	**1 punct**
– corectitudinea gramaticală: în totalitate – 1 punct; parțial – 0 puncte	**1 punct**
– claritatea exprimării ideilor: în totalitate – 1 punct; parțial – 0 puncte	**1 punct**
– ortografia: 0 – 1 greșeli – 1 punct; 2 sau mai multe greșeli – 0 puncte	**1 punct**
– respectarea normelor de punctuație: 0 – 2 greșeli – 1 punct; 3 sau mai multe greșeli – 0 puncte	**1 punct**
– lizibilitatea	**1 punct**

Notă! Compunerea nu va fi precedată de titlu sau de motto. Punctajul pentru redactare se acordă doar în cazul în care compunerea are minimum 150 de cuvinte și dezvoltă subiectul propus.

Propunători:
Prof. Ana-Maria Panțu
Școala Gimnazială Nr. 16 ,,Marin Ionescu Dobrogianu”, Constanța
Prof. Corina Cușa
Școala Gimnazială Nr. 7 „Remus Opreanu”, Constanța

Prezenta lucrare conține _____ pagini

SIMULARE JUDEȚEANĂ

EVALUAREA NAȚIONALĂ PENTRU ABSOLVENȚII CLASEI a VIII-a

19 IANUARIE 2023

Limba și literatura română

Numele:.....
.....
Inițiala prenumelui tatălui:.....
Prenumele:.....
.....
Școala de proveniență:.....
.....
Centrul de examen:.....
Localitatea: .....
Județul: .....

Nume și prenume asistent	Semnătura

A	COMISIA DE EVALUARE	NOTA (CIFRE ȘI LITERE)	NUMELE ȘI PRENUMELE PROFESORULUI	SEMNĂTURA
	EVALUATOR I			
	EVALUATOR II			
	EVALUATOR III			
	EVALUATOR IV			
	NOTA FINALĂ			

B	COMISIA DE EVALUARE	NOTA (CIFRE ȘI LITERE)	NUMELE ȘI PRENUMELE PROFESORULUI	SEMNĂTURA
	EVALUATOR I			
	EVALUATOR II			
	EVALUATOR III			
	EVALUATOR IV			
	NOTA FINALĂ			

C	COMISIA DE EVALUARE	NOTA (CIFRE ȘI LITERE)	NUMELE ȘI PRENUMELE PROFESORULUI	SEMNĂTURA
	EVALUATOR I			
	EVALUATOR II			
	EVALUATOR III			
	EVALUATOR IV			
	NOTA FINALĂ			

[redacted]

Toate subiectele sunt obligatorii.

Se acordă 10 puncte din oficiu.

Timpul de lucru efectiv este de două ore.

SUBIECTUL I **70 de puncte**

Citește cu atenție fiecare dintre textele de mai jos pentru a putea răspunde la cerințele formulate:

Textul 1

ACTUL I, scena 3
EXPRESUL DE HOGWARTS

ALBUS și ROSE merg printr-un vagon al trenului. Unul îngrozit, cealaltă încântată.

Din direcția opusă, VRĂJITOAREA CU CĂRUCIORUL se apropie de ei, împingându-și căruciorul.

VRĂJITOAREA CU CĂRUCIORUL: Doriți ceva de pe cărucior, drăguților? Delicatese cu dovleac? Broscuțe de ciocolată? Colțunași de cazan?

ROSE (*băgând de seamă că ALBUS privește cu jind la broscuțele de ciocolată):* Al! Trebuie să ne concentrăm.

ALBUS: La ce să ne concentrăm?

ROSE: La cei pe care ni-i alegem ca prieteni. Știi, mama și tata l-au întâlnit pe tatăl tău în prima zi în Expresul de Hogwarts.

ALBUS: Adică cum trebuie să alegem cine vor fi prietenii noștri pentru tot restul vieții? Pe mine chestia asta mă cam sperie.

ROSE: Dimpotrivă, este foarte palpitant. Eu fac parte din familia Granger-Weasley, tu ești un Potter. Toată lumea va vrea să se împrietenească cu noi. Trebuie doar să-i alegem pe cei pe care îi vrem.

ALBUS: Și cum să hotărâm...în ce compartiment să intrăm?

ROSE: Le vom da tuturor note, după care vom decide.

ALBUS deschide o ușă și se uită la un puști blond (SCORPIUS), care stă singur într-un compartiment. SCORPIUS îi zâmbește și el.

ALBUS: Salut! Compartimentul ăsta este...

SCORPIUS: Este liber. Sunt singur aici.

ALBUS: Albus. Sau Al. Eu sunt...Pe mine mă cheamă Albus...

SCORPIUS: Salut! Scorpius. Vreau să zic, eu sunt Scorpius. Tu ești Albus. Eu sunt Scorpius. Iar tu trebuie să fii....

Chipul lui ROSE devine tot mai glacial cu fiecare secundă.

ROSE: Rose.

SCORPIUS: Salut, Rose! Vrei niște levindropsuri?

ROSE: Mersi, dar tocmai am luat micul dejun.

SCORPIUS: Mai am și niște „Cioc-o-șoc”, niște mentofumuri și niște jelimacși. Asta este ideea mamei [...]. Dar probabil că este o idee proastă.

ALBUS: Iau eu câteva... Mama nu-mi dă voie să mănânc dulciuri. Tu cu care ai începe?

Când SCORPIUS nu se uită, ROSE îi dă un ghiont lui ALBUS.

SCORPIUS: Simplu! Dintotdeauna am zis că mentofumurile sunt reginele pungii de dulciuri. Sunt niște bomboane cu mentă care fac să-ți iasă fum pe urechi.

ALBUS: Excelent, atunci din asta am să... (*ROSE îl înghiontește din nou)* Rose, te rog să nu-mi mai dai ghionturi.

ROSE: Nu-ți dau niciun ghiont. [...]

SCORPIUS: Uite, eu știu cine sunteți voi și bănuiesc că și voi știți cine sunt eu.

ALBUS: Cum adică știi cine sunt eu?

SCORPIUS: Tu ești Albus Potter. Ea este Rose Granger-Weasley. Iar eu sunt Scorpius Malfoy. Părinții mei sunt Astoria și Draco Malfoy. Părinții noștri...nu s-au înțeles prea bine.

ROSE: Asta ca să ne exprimăm frumos. Tatăl tău și mama ta sunt Mortivori!

SCORPIUS (*jignit):* Tatăl meu a fost, într-adevăr, dar mama nu.

ROSE privește într-o parte, iar SCORPIUS înțelege de ce.

SCORPIUS: Știu ce se spune despre mine, dar este minciună.

ALBUS se uită de la ROSE, care pare cam stânjenită, la SCORPIUS, care arată disperat.

ALBUS: Ce... se spune?

SCORPIUS: Se spune că părinții mei n-au putut avea copii și că tata și bunicul își doreau cu atâta ardoare un moștenitor puternic, pentru ca numele Malfoy să nu dispară, încât au... au folosit un girotimp pentru a o trimite pe mama mea înapoi...

ALBUS: Unde s-o trimită?

ROSE: Albus, se spune că el este fiul lui Voldemort!

Adaptare după Jack Thorne, *Harry Potter și copilul blestemat*, scenariul piesei în două părți după o poveste de J. K. Rowling, John Tiffany & Jack Throne, traducere din limba engleză de Tatiana Dragomir

TEXTUL 2

ORIENT EXPRESS ȘI ARTA CĂLĂTORIEI

Orient Express a fost visul ambițios al unui belgian pe nume Georges Nagelmackers. Acesta și-a imaginat un tren care să circule de la un capăt la altul al continentului european. Fascinat de inovațiile feroviare pe care le văzuse cu ochii săi în Statele Unite ale Americii, unde în 1869 fusese inaugurată prima cale ferată transcontinentală, Nagelmackers a dorit să facă același lucru și în Lumea Veche. Drumul neîntrerupt de peste 4000 de kilometri nu era însă de ajuns: o asemenea călătorie trebuia făcută cu stil, în lux. Aceasta a fost viziunea lui Nagelmachers [...].

Un continent unit de la vest la est

A reușit să o aducă la viață în 1883, după ani de negocieri dificile cu mai multe companii feroviare europene. În cele din urmă, a fost stabilită ruta Paris-Constantinopol. Numele de Orient Express s-a născut în presa vremii, deoarece capitala Imperiului Otoman era, pentru europeni, simbolul Orientului.

Trenul, construit special pentru acest proiect, era complet diferit de ceea ce se obișnuia în Europa: spații mai mari și mai comode, cușete de lux și vagoane-restaurant. Era, pe scurt, un hotel de lux pe roți, care trebuia să-și poarte pasagerii într-un mod cât mai confortabil posibil într-o călătorie ce dura mai multe zile.

Călătoria inaugurală a început în ziua de 4 octombrie 1883, din Paris, Gare de l`Est. A durat puțin peste 80 de ore și a mers pe ruta Paris, Strasbourg, München, Viena, Budapesta, București, Giurgiu, Ruse, Varna, Constantinopol.

Publicitatea extraordinară de care a beneficiat prima călătorie a trenului a făcut ca Orient Express-ul să devină senzația întregii Europe. Toți își doreau să circule cu el, puțini își permiteau [...]..

Andreea Lupșor, *Orient Express și arta călătoriei*, pe www.historia.ro.

A.

1. Notează numele a două personaje din textul dramatic prezentat. **2 puncte**

_____

_____

_____

2. Scrie în casetă litera corespunzătoare răspunsului corect, valorificând informațiile din textul 1.

2 puncte

Rose îi sugerează lui Albus să se concentreze la:

a) mama și tatăl ei
b) cei care le vor fi prieteni în viitor
c) compartimentul în care vor sta
d) notele pe care le vor da potențialilor prieteni

Răspunsul corect: ☐

3. Scrie în casetă litera corespunzătoare răspunsului corect, valorificând informațiile din textul 1.

2 puncte

Scorpius, când Rose și Albus intră în compartiment, dă dovadă de:

a) ironie
b) respect
c) gentilețe
d) indiferență

Răspunsul corect: ☐

4. Scrie în casetă litera corespunzătoare răspunsului corect, valorificând informațiile din textul 2.

2 puncte

Trenul Orient Express a fost inventat de către un:

a) român
b) moldovean
c) german
d) belgian

Răspunsul corect: ☐

5. Notează „X” în dreptul fiecărui enunț pentru a stabili corectitudinea sau incorectitudinea acestuia, bazându-te pe informațiile din cele două texte. **6 puncte**

Textul 1

Enunțul	CORECT	INCORECT
1. Rose face parte din familia Malfoy.		
2. Albus o înghiontește pe Rose.		
3. Tatăl și mama lui Scorpius sunt Mortivori.		

Textul 2

Enunțul	CORECT	INCORECT
1. Orient Express este un tren care unește Europa de la vest la est.		
2. Trenul circulă pe un drum de cel mult 4000 de kilometri.		
3. Trenul circulă pe ruta Paris, Strasbourg, Berlin, Viena, Budapesta, București, Giurgiu, Ruse, Varna, Constantinopol.		

6. Precizează, în două-trei enunțuri, tiparul textual identificat în secvența de mai jos și justifică-ți opțiunea:

ALBUS: Excelent, atunci din asta am să... (*ROSE îl înghiontește din nou)* Rose, te rog să nu-mi mai dai ghionturi.
ROSE: Nu-ți dau niciun ghiont. [...]
SCORPIUS: Uite, eu știu cine sunteți voi și bănuiesc că și voi știți cine sunt eu.
ALBUS: Cum adică știi cine sunt eu?

6 puncte

7. Prezintă, în 30 – 70 de cuvinte, o temă comună celor două texte date, valorificând câte o secvență relevantă din fiecare text.

6 puncte

8. Crezi că poți trage învățăminte din vizionarea unei piese de teatru? Motivează-ți răspunsul, în 50 – 100 de cuvinte, valorificând textul 1. **6 puncte**

9. Asociază fragmentul din *Harry Potter și copilul blestemat* de Jack Thorne cu un alt text literar studiat la clasă sau citit ca lectură suplimentară, prezentând, în 50 – 100 de cuvinte, o valoare morală/ culturală comună, prin referire la câte o secvență relevantă din fiecare text. **6 puncte**

B.

1.Transcrie cuvintele din enunțul de mai jos, al căror număr de litere este diferit de numărul de sunete.

„Albus deschide o ușă [...].” **2 puncte**

_____

_____

_____

_____

2. Scrie în casetă litera corespunzătoare răspunsului corect. **2 puncte**

În enunțul „Toată lumea va vrea să se împrietenească cu noi”, există:

a) trei diftongi ascendenți, un hiat și un diftong descendent.
b) patru diftongi ascendenți, un hiat și un diftong descendent.
c) patru diftongi descendenți, un hiat și un diftong ascendent.
d) trei diftongi descendenți, un hiat și un diftong ascendent.

Răspunsul corect: ☐

3. Scrie în casetă litera corespunzătoare răspunsului corect. **2 puncte**

Cuvântul „ ardoare” este corect utilizat în enunțul:

a) Ardoarea din sobă ne-a adus pe toți mai aproape.
b) Cu ardoare în suflet, mi-a povestit ce i s-a întâmplat.
c) A scris despre ardoarea ce s-a petrecut în vacanță.
d) Ardoarea bunicii m-a făcut să o iubesc atât de mult.

Răspunsul corect: ☐

4. Scrie în casetă litera corespunzătoare răspunsului corect. **2 puncte**

Sensul structurii subliniate în enunțul ,,*băgând de seamă că ALBUS privește* <u>*cu jind*</u> *la broscuțele de ciocolată*” este:

a) cu dorință.
b) cu foame.
c) cu recunoștință.
d) cu teamă.

Răspunsul corect: ☐

5. Alcătuiește un enunț imperativ în care să existe un atribut adverbial exprimat prin adverbul „atunci” (1) și un enunț asertiv în care subiectul să fie exprimat prin forma verbală nepersonală de infinitiv „a reuși”.

6 puncte

(1)_____

_____

_____

(2)_____

_____

_____

_____

6. Precizează felul fiecărei construcții sintactice din enunțurile de mai jos.

6 puncte

a. „În cele din urmă, a fost stabilită ruta Paris-Constantinopol.”

_____

_____

b. „Călătoria inaugurală a început în ziua de 4 octombrie 1883, din Paris, Gare de l`Est.”

_____

_____

c. „Toți își doreau să circule cu el, puțini își permiteau.”

_____

_____

7. Scrie opinia ta despre importanța prieteniei sub forma unei fraze alcătuite din două propoziții aflate în raport de coordonare copulativă.

6 puncte

_____

_____

_____

_____

_____

_____

_____

_____

_____

_____

8. Rescrie textul următor, corectând greșelile de orice natură.

„Purta la el planșe cu desene de fluturi în care ascundea defapt reprezentări codificate ale instalațiilor militare din balcani, folosite cu suces de armata britanică și de cea italiană în primul Război Mondial. Trenul a ajuns apoi și în poveștile cu spioni ai lui Ian Fleming, care și a plimbat faimosul personaj, pe James Bond, cu Orient Experss-ul în *From Russia, with love*."

6 puncte

SUBIECTUL AL II-LEA **20 de puncte**

Redactează o pagină de jurnal, de cel puțin 150 de cuvinte, în care să relatezi o întâmplare petrecută în timpul unei călătorii. Vei integra o secvență descriptivă (de minimum 30 de cuvinte) și o secvență explicativă (de minimum 30 de cuvinte).

Punctajul pentru compunere se acordă astfel:
- **conținutul compunerii** – 12 puncte
- **redactarea compunerii** – 8 puncte (marcarea corectă a paragrafelor – 1 punct; coerența textului – 1 punct; proprietatea termenilor folosiți – 1 punct; corectitudine gramaticală – 1 punct; claritatea exprimării ideilor – 1 punct; respectarea normelor de ortografie – 1 punct; respectarea normelor de punctuație – 1 punct; lizibilitate – 1 punct).

Notă! Punctajul pentru redactare se acordă doar în cazul în care compunerea are minimum 150 de cuvinte și dezvoltă subiectul propus.

EVALUAREA NAȚIONALĂ PENTRU ABSOLVENȚII CLASEI a VIII-a
SIMULARE JUDEȚEANĂ 19 ianuarie 2023
Limba și literatura română
BAREM DE EVALUARE ȘI DE NOTARE

Varianta 3

- **Se punctează orice modalitate de rezolvare corectă a cerințelor.**
- **Nu se acordă punctaje intermediare, altele decât cele precizate explicit în barem.**
- **Se acordă zece puncte din oficiu. Punctajul total este de 100 de puncte. Nota finală se calculează prin împărțirea la zece a punctajului total acordat pentru lucrare.**

SUBIECTUL I **(70 de puncte)**

A.

1. câte un punct pentru notarea numelor a oricăror două personaje ale textului 1: „Rose”, „Scorpius” etc. **2 x 1 punct = 2 puncte**

2. scrierea literei corespunzătoare răspunsului corect: **b** **2 puncte**

3. scrierea literei corespunzătoare răspunsului corect: **c** **2 puncte**

4. scrierea literei corespunzătoare răspunsului corect: **d** **2 puncte**

5. câte 1 punct pentru stabilirea corectitudinii/ incorectitudinii fiecăruia dintre enunțuri; notarea a două variante de răspuns pentru un enunț - 0 puncte **6 x 1 punct = 6 puncte**

Textul 1

Enunțul	Adevărat	Fals
1. Rose face parte din familia Malfoy.		X
2. Albus o înghiontește pe Rose.		X
3. Tatăl și mama lui Scorpius sunt Mortivori.		X

Textul 2

Enunțul	Adevărat	Fals
1. Orient Express este un tren care unește Europa de la vest la est.	X	
2. Trenul circulă pe un drum de cel mult 4000 de kilometri.		X
3. Trenul circulă pe ruta Paris, Strasbourg, Berlin, Viena, Budapesta, București, Giurgiu, Ruse, Varna, Constantinopol.		X

6. Precizarea tiparului textual identificat în secvența dată (dialogat), în două-trei enunțuri, justificând opinia avută (ex.: *prezența dialogului, prezența mărcilor specifice adresării directe* etc.)

6 puncte

– precizarea tiparului textual identificat – **2 puncte**

– justificarea alegerii făcute (justificare adecvată, prin valorificarea secvenței date - 2 puncte; schematic, fără valorificarea secvenței date - 1 punct; lipsa justificării - 0 puncte)

2 x 1 punct = 2 puncte

– respectarea normelor de ortografie și de punctuație (0 – 1 greșeli – 1 punct; 2 sau mai multe greșeli – 0 puncte) – **1 punct**

– încadrarea în numărul de enunțuri indicat – **1 punct**

7. Prezentarea unei teme comune celor două texte (de exemplu - *călătoria.*) **6 puncte**
- precizarea temei **2 puncte**
- câte 1 punct pentru prezentarea elementului de conținut comun din fiecare text (prezentare adecvată, prin valorificarea unei secvențe relevante din fiecare text – 1 punct; încercare de prezentare – 0 puncte) **2 x 1 punct = 2 puncte**
- respectarea normelor de exprimare, de ortografie și de punctuație (0 - 1 greșeli - 1 punct; 2 sau mai multe greșeli - 0 puncte) **1 punct**
- respectarea numărului minim de cuvinte **1 punct**

Notă! Nu este obligatorie citarea în valorificarea secvențelor.

8. Motivarea răspunsului la întrebarea dată: **6 puncte**
- menționarea răspunsului la întrebarea dată **1 punct**
- motivarea răspunsului menționat, valorificând textul dat: nuanțat și adecvat, cu valorificarea textului dat - 3 puncte; schematic, cu valorificarea textului dat - 2 puncte; tendință de generalizare, încercare de motivare, lipsă de valorificare a textului - 1 punct; lipsa motivării - 0 puncte **3 puncte**
- respectarea normelor de ortografie și de punctuație (0 - 1 greșeli - 1 punct; 2 sau mai multe greșeli - 0 puncte) **1 punct**
- încadrarea în limita de cuvinte indicată **1 punct**

Notă! Nu este obligatorie citarea în valorificarea secvențelor. Nu este necesară formularea unei concluzii sau utilizarea conectorilor de tipul „în primul rând”, „în al doilea rând” etc.

9. Asocierea fragmentului din *Harry Potter și copilul blestemat* după Jack Throne, cu un alt text studiat la clasă sau citit ca lectură suplimentară, prin prezentarea unei valori culturale/ morale comune (de exemplu: *prietenie* etc.) **6 puncte**
- identificarea valorii morale/ culturale în textul dat **1 punct**
- precizarea unui alt text literar asociat fragmentului din *Harry Potter și copilul blestemat* după Jack Throne, menționând titlul și autorul **1 punct**
- câte 1 punct pentru prezentarea valorii identificate prin referire la câte o secvență relevantă din fiecare text (adecvat - 1 punct; încercare de prezentare - 0 puncte) **2 x 1 punct = 2 puncte**
- respectarea normelor de ortografie și de punctuație (0 - 1 greșeli - 1 punct; 2 sau mai multe greșeli - 0 puncte) **1 punct**
- încadrarea în numărul de cuvinte indicat **1 punct**

Notă! Nu este obligatorie citarea în valorificarea secvențelor.

B.

1. Transcrierea cuvântului al cărui număr de litere este diferit de cel al sunetelor: *deschide* **2 puncte**

2. Scrierea literei corespunzătoare răspunsului corect: **b** **2 puncte**

3. Scrierea literei corespunzătoare răspunsului corect: **b** **2 puncte**

4. Scrierea literei corespunzătoare răspunsului corect: **a** **2 puncte**

5. Alcătuirea unui enunț imperativ în care să existe un atribut adverbial exprimat prin adverbul *atunci* (de exemplu: *Schimbă ora de atunci!*), respectiv a unui enunț asertiv în care subiectul să fie exprimat prin forma verbală nepersonală de infinitiv „a reuși” (de exemplu: *A reuși înseamnă a persevera.)* **6 puncte**
- câte un punct pentru respectarea tipului de enunț cerut: enunț imperativ, respectiv, enunț asertiv **2 x 1 punct = 2 puncte**
- câte un punct pentru utilizarea adverbului *atunci* în postura de atribut adverbial, respectiv pentru utilizarea infinitivului *a reuși* cu funcția sintactică de subiect **2 x 1 punct = 2 puncte**
- câte 1 punct pentru corectitudinea logică și gramaticală a enunțului **2 x 1 punct = 2 puncte**

6. Câte două puncte pentru precizarea corectă a tipului de construcție dată: **6 puncte**

a. pasivă **2 puncte**

b. activă **2 puncte**

c. reflexivă **2 puncte**

7. Scrierea frazei alcătuite din două propoziții principale, aflate în raport de coordonare copulativă, în care se menționează opinia despre importanța prieteniei. **6 puncte**

– scrierea unei opinii despre importanța prieteniei **1 punct**
– alcătuirea unei fraze din două propoziții **1 punct**
– alcătuirea unei fraze din două propoziții principale **2 puncte**
– utilizarea unei conjuncții coordonatoare copulative **1 punct**
– corectitudine logică și gramaticală a frazei **1 punct**

8. Rescrierea enunțului dat, corectând greșelile de orice natură (Purta la el planșe cu desene de fluturi în care ascundea de fapt reprezentări codificate ale instalațiilor militare din Balcani, folosite cu succes de armata britanică și de cea italiană în Primul Război Mondial. Trenul a ajuns apoi și în poveștile cu spioni ale lui Ian Fleming, care și-a plimbat faimosul personaj, pe James Bond, cu Orient Express-ul în *From Russia, with love.)*

6 puncte

- 0 greșeli – 6 puncte; 1 greșeală – 5 puncte; 2 greșeli – 4 puncte; 3 greșeli – 3 puncte; 4 greșeli – 2 puncte; 5 greșeli- 1 punct; 6 sau mai multe greșeli – 0 puncte

Notă! În evaluarea răspunsului se va ține cont de scrierea corectă a enunțului dat, întrucât în rescrierea acestuia elevul poate face și alte greșeli.

SUBIECTUL AL II-LEA (20 de puncte)

Scrierea unei note de jurnal, de cel puțin 150 de cuvinte, în care să fie prezentată o întâmplare reală sau imaginară petrecută în timpul unei călătorii, incluzând o secvență descriptivă, de minimum 30 de cuvinte, și una explicativă, de minimum 30 de cuvinte.

Conținutul compunerii – 12 puncte

− adecvarea conținutului la cerință (scrierea unei note de jurnal în care se prezintă o întâmplare petrecută în timpul unei călătorii): în totalitate – 4 puncte; parțial, cu divagații – 2 puncte; **4 puncte**

− respectarea trăsăturilor notei de jurnal (de exemplu: verbe și pronume la persoana I, însemnări despre viața personală, ordonate cronologic, data redactării textului, exprimarea sentimentelor cu privire la evenimentul relatat): în totalitate – 4 puncte; parțial, cu divagații – 2 puncte; lipsa trăsăturilor jurnalului – 0 puncte **4 puncte**

− includerea în compunere a secvenței descriptive: cu respectarea regulilor de alcătuire a descrierii și a limitei indicate (minimum 30 de cuvinte) – 2 puncte; cu respectarea regulilor de alcătuire a descrierii, dar fără respectarea limitei inferioare – 1 punct; fără respectarea regulilor de alcătuire a descrierii – 0 puncte **2 puncte**

– includerea în compunere a secvenței explicative: cu respectarea regulilor de alcătuire a explicației) – 2 puncte; cu respectarea regulilor de alcătuire a secvenței explicative, dar fără respectarea limitei inferioare – 1 punct; fără respectarea regulilor de alcătuire a secvenței explicative – 0 puncte

2 puncte

Redactarea compunerii – 8 puncte

– marcarea corectă a paragrafelor **1 punct**
– coerența textului: în totalitate – 1 punct; parțial – 0 puncte **1 punct**
– proprietatea termenilor folosiți: în totalitate – 1 punct; parțial – 0 puncte **1 punct**
– corectitudinea gramaticală: în totalitate – 1 punct; parțial – 0 puncte **1 punct**

– claritatea exprimării ideilor: în totalitate – 1 punct; parțial – 0 puncte **1 punct**
– respectarea normelor de ortografie: 0 – 1 greșeli – 1 punct; 2 sau mai multe greșeli – 0 puncte **1 punct**
– respectarea normelor de punctuație: 0 – 1 greșeli – 1 punct; 2 sau mai multe greșeli – 0 puncte **1 punct**
– lizibilitate **1 punct**

Notă! Punctajul pentru redactare se acordă doar în cazul în care textul are minimum 150 de cuvinte și dezvoltă subiectul propus.

Propunător:
Prof. Silvia Nicola
Școala Gimnazială Nr. 1 Siliștea

SIMULARE JUDEȚEANĂ
EVALUAREA NAȚIONALĂ PENTRU ABSOLVENȚII CLASEI a VIII-a
Ianuarie 2023
Matematică

SUBIECTUL I
Încercuiește litera corespunzătoare răspunsului corect. **(30 puncte)**

5p **1.** Rezultatul calculului $1 + 2^3 : 4$ este egal cu:

a) 3
b) 2,25
c) 2,5
d) 6,75

5p **2.** Raportul laturilor a două pătrate este $\frac{3}{5}$. Raportul ariilor celor două pătrate este egal cu:

a) $\frac{3}{5}$
b) $\frac{9}{5}$
c) $\frac{3}{25}$
d) $\frac{9}{25}$

5p **3.** Inversul numărului $\frac{\sqrt{5}}{5}$ este egal cu:

a) $-\frac{\sqrt{5}}{5}$
b) 5
c) $\sqrt{5}$
d) $5\sqrt{5}$

5p **4.** Mulțimea soluțiilor inecuației $19 - 20x \leq 1 - 23x, x \in \mathbb{R}$, este intervalul:

a) $(6; +\infty)$
b) $(-\infty; -6]$
c) $(-\infty; -6)$
d) $[-6; 6]$

5p **5.** Patru elevi, Irina, Marin, Monica și Sebi, au calculat media geometrică a numerelor $a = |\sqrt{11} + \sqrt{2}|$ și $b = |\sqrt{2} - \sqrt{11}|$, iar rezultatele obținute sunt prezentate în tabelul de mai jos:

Irina	Marin	Monica	Sebi
$\sqrt{11}$	9	$\sqrt{2}$	3

Conform informațiilor din tabel, rezultatul corect a fost obținut de:
a) Irina
b) Marin
c) Monica
d) Sebi

5p	**6.** Afirmația: „$4x^2 - 36 = 4(x+3)(x-3)$ este : **a)** adevărată **b)** falsă

SUBIECTUL al II-lea

Încercuiește litera corespunzătoare răspunsului correct. **(30 puncte)**

5p	**1.** În figura alăturată, punctele A_1, A_2, A_3, A_4, A_5 sunt coliniare, în această ordine, astfel încât $A_1A_2 =$ 1 cm, $A_2A_3 = 2$ cm, $A_3A_4 = 3$ cm, $A_4A_5 = 4$ cm, M_1 este mijlocul segmentului A_1A_2 și M_4 este mijlocul segmentului A_4A_5. Lungimea segmentului M_1M_4 este egală cu: 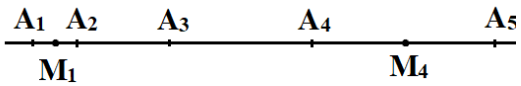 **a)** 10 cm **b)** 5 cm **c)** 7,5 cm **d)** 7 cm
5p	**2.** În figura alăturată, sunt reprezentate unghiurile adiacente AOB și BOC, iar semidreapta OD este perpendiculară pe OA. Dacă măsura unghiului AOB este 55° și măsura unghiului BOC este 77°, atunci măsura unghiului COD este egală cu: 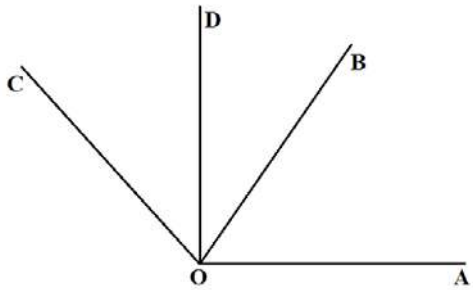 **a)** 42° **b)** 22° **c)** 35° **d)** 18°
5p	**3.** În paralelogramul $ABCD$ din figura alăturată BE și CE sunt bisectoarele unghiurilor ABC și BCD, respectiv. Dacă $BE = 3$ cm și $EC = 4$ cm, lungimea laturii BC este: 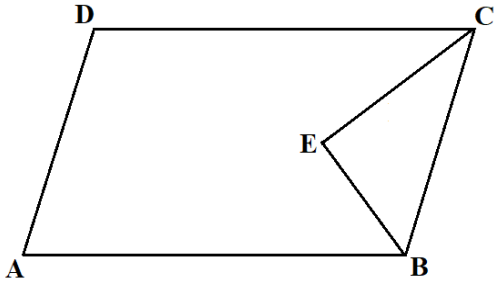 **a)** $3\sqrt{2}$ cm **b)** 5 cm **c)** $4\sqrt{2}$ cm **d)** 7 cm

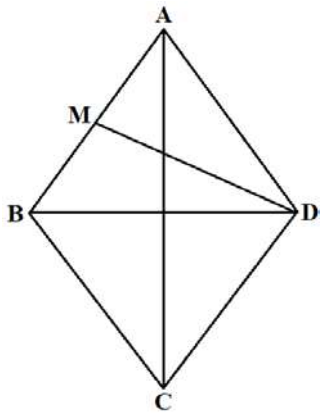

5p **4.** În figura alăturată, este reprezentat un romb $ABCD$ cu diagonalele $AC = 8$ cm și $BD = 6$ cm. Dacă punctul M este mijlocul laturii AB, atunci aria trapezului $BCDM$ este egală cu:

a) 24 cm^2

b) $12\sqrt{3}$ cm^2

c) 20 cm^2

d) 18 cm^2

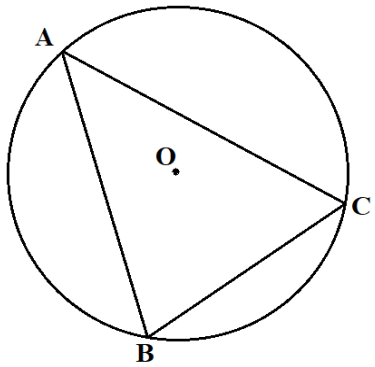

5p **5.** În figura alăturată punctele A, B, C sunt situate pe cercul de centru O și raza $R = 7$ cm. Dacă măsura unghiului BAC este egală cu 45°, atunci lungimea coardei BC este egală cu:

a) 7 cm

b) 14 cm

c) $7\sqrt{2}$ cm

d) $7\sqrt{3}$ cm

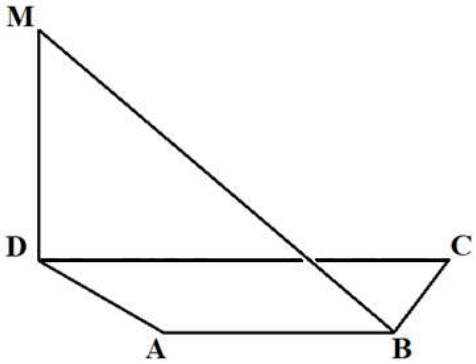

5p **6.** În figura alăturată, $ABCD$ este un trapez, $AB \parallel CD$, $AD = AB = BC = 6$ cm, $CD = 2AB$. Se ridică perpendiculara MD pe planul trapezului, $MD = 6$ cm. Lungimea segmentului MB este egală cu:

a) $6\sqrt{3}$ cm

b) 12 cm

c) $6\sqrt{5}$ cm

d) 18 cm

SUBIECTUL al III-lea

Scrieți rezolvările complete. **(30 puncte)**

5p **1.** Numărul natural $\overline{ab}$ împărțit la suma cifrelor sale dă câtul 4 și restul 9.

(2p) a) Este posibil ca numărul să fie 58? Justifică răspunsul dat.

(3p) b) Determină numerele $\overline{ab}$ care verifică cerințele din enunț.

5p **2.** Se consideră numerele reale $a = \sqrt{2-\sqrt{3}}$ și $b = \sqrt{2+\sqrt{3}}$.

(2p) a) Arată că $a \cdot b = 1$.

(3p) b) Demonstrează că $\frac{a-b}{\sqrt{2}}$ este număr întreg negativ.

5p **3.** Se consideră expresia $E(x) = x^3 + (2x+1)^2 - 4(x+1)(x-1) - 5(x+1)$, unde x este număr real.

(2p) a) Arată că $E(x) = x^3 - x$, pentru orice număr real x.

(3p) b) Arată că $E(n)$ este multiplu de 6, pentru orice număr natural n.

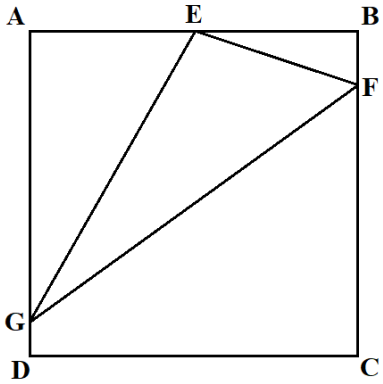

5p **4.** Pătratul ABCD din figura alăturată reprezintă un parc cu aria de 400 dam^2, E este mijlocul laturii AB, F∈BC, $FC = 17$ dam, G∈AD, $AG = 9GD$ și FG este o alee în parc.

(2p) a) Arată că aria trapezului $DCFG$ este 1,9 ha.

(3p) b) Calculează lungimea, în metri, a celui mai scurt drum de la punctul E la aleea FG.

Evaluarea națională pentru absolvenții clasei a VIII-a
Ianuarie 2023
Matematică
Barem de evaluare și de notare

Simulare județeană

SUBIECTUL I **(30 puncte)**

1.	**a)**	**5p**
2.	**d)**	**5p**
3.	**c)**	**5p**
4.	**b)**	**5p**
5.	**d)**	**5p**
6.	**a)**	**5p**

SUBIECTUL al II-lea **(30 puncte)**

1.	**c)**	**5p**
2.	**a)**	**5p**
3.	**b)**	**5p**
4.	**d)**	**5p**
5.	**c)**	**5p**
6.	**b)**	**5p**

SUBIECTUL al III-lea **(30 puncte)**

1.	**a)** 58 : 13 = 4 rest 6	**1 p**
	$6 \neq 9 \Rightarrow$ Numărul nu poate fi 58	**1 p**
	b) $\overline{ab} = 4(a+b)+9, a+b>9$	**1 p**
	$10a+b = 4a+4b+9 \Leftrightarrow 2a = b+3$	**1 p**
	$\overline{ab} \in \{57; 69\}$	**1 p**
2.	**a)** $a \cdot b = \sqrt{2^2 - \left(\sqrt{3}\right)^2}$	**1 p**
	Finalizare, $a \cdot b = 1$	**1 p**
	b) $(a-b)^2 = a^2 - 2ab + b^2 = 2 - \sqrt{3} - 2 \cdot 1 + 2 + \sqrt{3} = 2$	**1 p**
	$a < b \Rightarrow a - b = -\sqrt{2}$	**1 p**
	$\frac{a-b}{\sqrt{2}} = \frac{-\sqrt{2}}{\sqrt{2}} = -1 \in \mathbb{Z}_-$	**1 p**

3.	**a)** $(2x+1)^2 = 4x^2+4x+1$ $E(x) = x^3+4x^2+4x+1-4x^2+4-5x-5 = x^3-x$	**1 p** **1 p**
	b) $E(n) = n^3-n = n(n^2-1) = n(n-1)(n+1)$ $n(n-1) \vdots 2$ (produs de două numere naturale consecutive), $n(n-1)(n+1) \vdots 3$ $E(n) \vdots 2, E(n) \vdots 3$ *și* $(2,3) = 1 \Rightarrow E(n) \vdots 6$	**1 p** **1 p** **1 p**
4.	**a)** $AB^2 = 400$ dam^2 $\Rightarrow AB = 20$ dam, $GD = 2$ dam $DCFG$ trapez dreptunghic $\Rightarrow A_{DCFG} = \frac{(17+2)\cdot 20}{2}$ = 190 dam^2 = 1,9 ha	**1 p** **1 p**
	b) $A_{EGF} = A_{ABCD} - (A_{DCFG} + A_{EAG} + A_{EBF}) = 105$ dam^2 Drumul minim de la E la GF este EH, $EH \perp GF \Rightarrow \frac{GF\cdot EH}{2} = 105$ dam^2 FG = 25 dam, $EH = 8{,}4$ dam = 84 m	**1 p** **1 p** **1 p**
5.	**a)** $\sphericalangle ABM \equiv \sphericalangle MBN, BM \equiv BM, \sphericalangle A = \sphericalangle N = 90^o \Rightarrow \Delta ABM \equiv \Delta NBM \Rightarrow AB \equiv BN$ BM bisectoare în ΔABN isoscel de bază AN $\Rightarrow$ BM mediatoare segment AN $\Rightarrow$ BM $\perp$ AN	**1 p** **1 p**
	b) PN și AC înălțimi în ΔPBC și $AC \cap PN = \{M\} \Rightarrow$ M ortocentrul ΔPBC Fie $BM \cap PC = \{R\}$ și M ortocentrul $\Delta PBC \Rightarrow$ BR înălțime PC $\perp$ BM și AN $\perp$ BM $\Rightarrow$ AN // PC	**1 p** **1 p** **1 p**
6.	**a)** $AO = h_{tetr.reg.} = \frac{l\sqrt{6}}{3}$ sau $AO^2 = AM^2 - OM^2$ Finalizare, $AO = 12\sqrt{2}$ cm	**1 p** **1 p**
	b) d(P, MB)=d(P, MA)$\Leftrightarrow$PO=PQ=x, unde PQ$\perp$AM, Q $\in$ AM $\Delta AQP \sim \Delta AOM$ $\frac{x}{OM} = \frac{AO-x}{AM} \Rightarrow$ x = $3\sqrt{2}$ cm	**1 p** **1 p** **1 p**

Coordonator grup de lucru - Evaluare Națională:
- Bălănescu Daniela, inspector școlar pentru matematică

Grup de lucru - Evaluare Națională:
- Andrei Gabriela, Școala Gimnazială nr. 40 *Aurel Vlaicu* Constanța
- Balcan Raluca-Isabella, Școala Gimnazială nr. 24 *Ion Jalea* Constanța
- Botan Ecaterina, Școala Gimnazială nr. 39 *Nicolae Tonitza* Constanța
- Burlăciuc Maria, Școala Gimnazială *Tudor Arghezi* Năvodari
- Gheorghe Mariean, Școala Gimnazială nr. 10 *Mihail Koiciu* Constanța
- Ghiță Daniela, Școala Gimnazială *Wilhelm Moldovan* Constanța
- Gogoașă Ion, Școala Gimnazială *Gala Galaction* Mangalia
- Oșca Adelina, Școala Gimnazială nr. 12 *B. P. Hașdeu* Constanța
- Sîrbu Diana Luminița, Școala Gimnazială nr. 30 *Gheorghe Țițeica* Constanța
- Stanca Doina, Școala Gimnazială nr. 38 *Dimitrie Cantemir* Constanța

Bibliografie:
1. Anton Negrilă, Maria Negrilă, 2022, Teste de MATEMATICĂ pentru Simularea Evaluării Naționale, Editura PARALELA 45, Pitești
2. Gabriel Popa, Adrian Zanoschi, Gheorghe Iurea, Dorel Luchian, 2022, EVALUAREA NAȚIONALĂ matematică 2022, Editura PARALELA 45, Pitești
3. Marius Perianu, Cătălin Stănică, Ioan Balica, Cătălin Mîinescu, Cristian Lazăr, 2021, Matematică pentru Evaluarea națională 2023, Teme, probleme și teste de verificare, Editura Art Klett, București,
4. www.manuale.edu.ro
5. www.subiecte.edu.ro

SIMULARE JUDEȚEANĂ
EVALUAREA NAȚIONALĂ PENTRU ABSOLVENȚII CLASEI a VIII-a
Ianuarie 2023
Matematică

SUBIECTUL I

Încercuiește litera corespunzătoare răspunsului corect **(30 puncte)**

5p **1.** Rezultatul calculului $7+7:7-7^0$ este egal cu :

a) 1

b) 13

c) 7

d) 0

5p **2.** Cel mai mic număr natural de forma $\overline{2x3}$, divizibil cu 3, este :

a) 213

b) 203

c) 223

d) 293

5p **3.** Produsul numerelor întregi pozitive din intervalul I=[-1;2] este :

a) 1
b) 0
c) 2
d) -2

5p **4.** Valoarea numărului *x* din proporția $\frac{6}{14}=\frac{x}{7}$ este egală cu:

a) 6

b) 3

c) 7

d) 4

5p **5.** Patru elevi calculează media geometrică a numerelor $2\frac{2}{3}$ și $0,(6)$, iar rezultatele sunt prezentate în tabelul de mai jos :

Eva	Emil	Elena	Edi
$\frac{5}{3}$	$\frac{16}{9}$	$8\sqrt{3}$	$\frac{4}{3}$

Conform informațiilor din tabel, rezultatul corect a fost obținut de:

a) Edi

b) Eva

c) Emil

d) Elena

5p	**6.** Mihai pleacă de acasă la ora 11:25, ajunge la Vlad în 15 minute și, după 5 minute, cei doi copii pleacă la școală. Drumul până la școala durează 10 minute. Afirmația că băieții au ajuns la școală la ora 11:50 este: a) Adevărată b) Falsă

SUBIECTUL al II-lea

Încercuiește litera corespunzătoare răspunsului corect **(30 puncte)**

5p	**1.** În figura alăturată sunt reprezentate punctele coliniare *A, B, C* și *D*. Lungimea segmentului *AB* este egală cu 2 *cm*, lungimea segmentului *BC* este jumătate din lungimea segmentului *AB* și punctul *C* este mijlocul segmentului *AD*. Lungimea segmentului *BD* este egală cu : a) 6 *cm* b) 3 *cm* c) 4 *cm* d) 5 *cm* 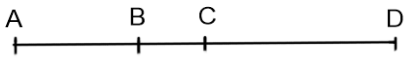
5p	**2.** Dreptele paralele *a* si *b* sunt intersectate de secanta *c*. Măsura unghiului *x* este egală cu : a) 36° b) 30° c) 18° d) 75° 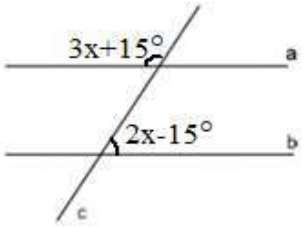
5p	**3.** Triunghiul dreptunghic *ABC* are cateta $AB=2\sqrt{3}$ *cm* si înălțimea corespunzătoare ipotenuzei, *AD*=3 *cm*. Unghiul *DAC* are măsura egală cu: a) 45° b) 30° c) 15° d) 60° 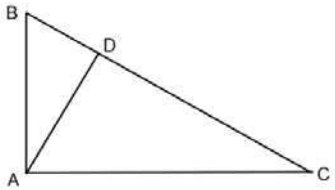
5p	**4.** În figura alăturată este reprezentat un paralelogram *ABCD*. Dacă punctul *E* este situat pe dreapta *BC,* astfel încât lungimea segmentului *CE* este jumătate din lungimea segmentului *BC*, atunci raportul dintre aria triunghiului *DCE* si aria patrulaterului *ABED* este : a) 5 b) $\frac{1}{5}$ c) $\frac{1}{4}$ d) 4 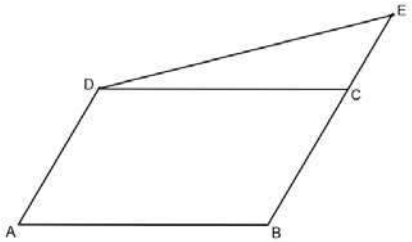

5p **5.** Punctele *A, B* si *C* aparțin cercului de centru *O* și raza egală cu 4 *cm*, astfel încât măsura unghiului *ACB* este egală cu 45°. Lungimea segmentului *AB* este egală cu:

a) 4

b) 8

c) $4\sqrt{2}$

d) $4\sqrt{3}$

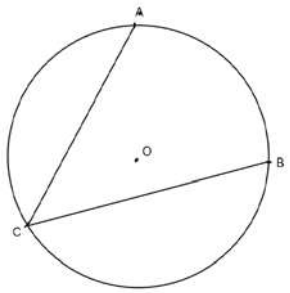

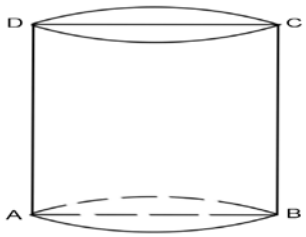

5p **6.** Secțiune axială a unui cilindru circular drept este dreptunghiul *ABCD,* cu aria egală cu 48 cm^2**.** Dacă generatoarea cilindrului este egală cu 6 *cm*, atunci raza cercului de la bază este egală cu:

a) 8 *cm*

b) 6 *cm*

c) 4 *cm*

d) 18 *cm*

SUBIECTUL al III-lea

Scrieți rezolvările complete **(30 puncte)**

5p **1.** Într-o curte sunt găini și iepuri, având în total 62 de picioare.

(2p) a) Pot fi în curte 10 găini ? Justifică răspunsul dat.

(3p) b) Dacă în curte sunt 23 de capete, află numărul de iepuri .

5p

2. Se dă inecuația: $4(x+1)+|x+4|<2(2x+3)$

(2p) a) Verifică dacă 0 este o soluție a inecuației. Justifică răspunsul dat.

(3p) b) Rezolvă inecuația în mulțimea numerelor reale.

5p

3. Se consideră expresia $E(x)=(2x+1)^2+(1+2x)(1-2x)-6$

(2p) a) Arată că $E(x)=4(x-1)$.

(3p) b) Fie $F(x)=(x-1)^3-E(x)$.

Dacă $F(x)=(x-a)(x-b)(x-c)$ și $a<b<c$, calculează numerele reale *a,b, c*.

5p

4.

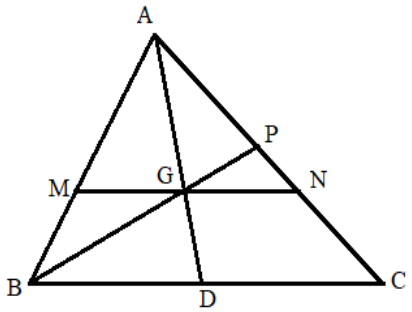

Punctele M și N aparțin laturilor AB, respectiv AC ale triunghiului ABC, astfel încât AM este egal cu 4 cm, MB este egal cu 2 cm și dreapta MN este paralelă cu BC.

(2p)a) Calculează lungimea segmentului BC știind că lungimea segmentului MN este egală cu 5 cm.

(3p) b) Dacă punctul D este mijlocul laturii BC, $AD \cap MN = \{G\}$ și $BG \cap AC = \{P\}$, demonstrează că P este mijlocul laturii AC.

5p

5.

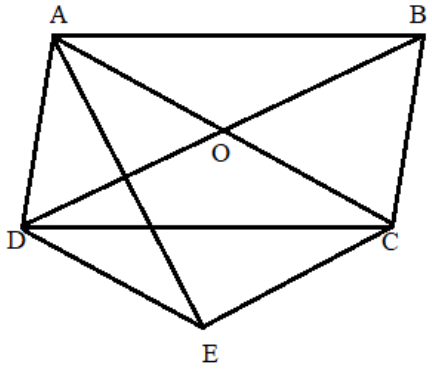

Paralelogramul *ABCD* are latura *AD* egală cu 5 *cm*. Punctul *E* este simetricul lui *A* față de *BD* și distanța de la punctul *A* la diagonala *BD* este egală cu 4 *cm*.

(2p) a) Arată că perimetrul triunghiului *ADE* este egal cu 18 *cm*.

(3p) b) Dacă diagonala *AC* este egală cu 10 *cm*, află lungimea segmentului *EC*.

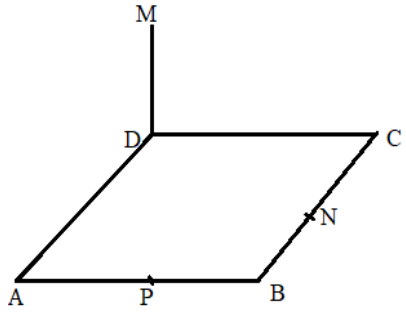

5p **6.** Pe planul rombului *ABCD*, cu măsura unghiului *BAD* egală cu 60° și latura *AB=8 cm,* se ridică perpendiculara *MD* egală cu 4 *cm*. Punctele *N* și *P* sunt mijloacele laturilor *BC*, respectiv *AB*.

(2p) a) Arată că lungimea segmentului *MN* este egală cu 8 *cm*

(3p) b) Demonstrează că dreapta *PN* este perpendiculară pe planul *MBD*.

Evaluarea națională pentru absolvenții clasei a VIII-a
Ianuarie 2023
Matematică
Barem de evaluare și de notare

Simulare județeană

SUBIECTUL I **(30 puncte)**

1.	c	**5p**
2.	a	**5p**
3.	c	**5p**
4.	b	**5p**
5.	a	**5p**
6.	b	**5p**

SUBIECTUL al II-lea **(30 puncte)**

1.	c	**5p**
2.	a	**5p**
3.	d	**5p**
4.	b	**5p**
5.	c	**5p**
6.	c	**5p**

SUBIECTUL al III-lea **(30 puncte)**

1.	**a)** Picioare găini 10·2=20, 62-20=42 picioare de iepuri	**1p**
	42 nu se divide cu 4, deci nu pot fi 10 găini	**1p**
	b) g=nr. găini, i= nr.iepuri g+i=23	**1p**
	2g+4i=62	**1p**
	i=8	**1p**
2.	**a)** 4(0+1)+$\|0+4\| = 8$, 2(0+3)=6	**1p**
	$8 > 6 \Rightarrow 0$ nu este soluție a inecuației	**1p**
	b) $4x + 4 + \|x+4\| < 4x + 6$	**1p**
	$\|x+4\| < 2$	**1p**
	$x \in (-6; -2)$	**1p**
3.	**a)** $(2x+1)^2 = 4x^2 + 4x + 1,\ (1+2x)(1-2x) = 1 - 4x^2$	**1p**
	E(x)=$4(x-1)$	**1p**
	b) $F(x) = (x-1)^3 - 4(x-1)$	**1p**
		1p
	$F(x) = (x+1)(x-1)(x-3)$	**1p**
	$a = -1, b = 1, c = 3$	
4.	**a)**$MN \parallel BC \overset{TFA}{\Longrightarrow} \Delta AMN \sim \Delta ABC$ $\frac{MN}{BC} = \frac{2}{3} \Rightarrow BC = 7{,}5\ cm$	**1p**

		1p
	b) In ΔABC , AD mediana si $\Delta AMG \sim \Delta ABD \Rightarrow$ $\frac{AG}{AD} = \frac{2}{3} \Rightarrow$ G centru de greutate BP mediana ⇒ P mijlocul laturii AC	**1p** **1p** **1p**
5.	**a)**$S_{BD}A = \{E\} \Rightarrow AE = 8\ cm\ si\ \Delta ADE\ isoscel$ $P_{\Delta ADE} = AD + AE + DE = 18\ cm$	**1p** **1p**
	b) $AE \cap BD = \{T\} \Rightarrow T\ este\ mijlocul\ AE;\ ABCD\ paralelogram, AC \cap BD = \{O\} \Rightarrow$ $O\ este\ mijlocul\ AC.$ $TO\ linie\ mijlocie$ în $triunghiul\ AEC \Rightarrow TO = \frac{EC}{2}$ In ΔADT, din T. Pitagora ⇒ $DT = 3\ cm$ $AC = 10\ cm \Rightarrow \Delta AOD\ isoscel \Rightarrow TO = 3\ cm \Rightarrow EC = 6cm$	**1p** **1p** **1p**
6.	**a)** Triunghiul DBC echilateral ⇒ $DN = 4\sqrt{3}\ cm.$ In ΔMDN, din T. Pitagora ⇒ $MN = 8\ cm$	**1p** **1p**
	b) $MD \perp (ABC)$ şi $PN \subset (ABC) \Rightarrow MD \perp PN$ NP linie mijlocie în triunghiul $ABC \Rightarrow NP \parallel AC$, $AC \perp BD \Rightarrow PN \perp BD$ $MD \perp PN$, $PN \perp BD$, $MD \cap BD = \{D\} \Rightarrow PN \perp (MBD)$	**1p** **1p** **1p**

Coordonator grup de lucru - Evaluare Națională:
- Bălănescu Daniela, inspector școlar pentru matematică

Grup de lucru - Evaluare Națională:
- Andrei Gabriela, Școala Gimnazială nr. 40 *Aurel Vlaicu* Constanța
- Balcan Raluca-Isabella, Școala Gimnazială nr. 24 *Ion Jalea* Constanța
- Botan Ecaterina, Școala Gimnazială nr. 39 *Nicolae Tonitza* Constanța
- Burlăciuc Maria, Școala Gimnazială *Tudor Arghezi* Năvodari
- Gheorghe Mariean, Școala Gimnazială nr. 10 *Mihail Koiciu* Constanța
- Ghiță Daniela, Școala Gimnazială *Wilhelm Moldovan* Constanța
- Gogoașă Ion, Școala Gimnazială *Gala Galaction* Mangalia
- Oșca Adelina, Școala Gimnazială nr. 12 *B. P. Hașdeu* Constanța
- Sîrbu Diana Luminița, Școala Gimnazială nr. 30 *Gheorghe Țițeica* Constanța
- Stanca Doina, Școala Gimnazială nr. 38 *Dimitrie Cantemir* Constanța

Bibliografie:
1. Anton Negrilă, Maria Negrilă, 2022, Teste de MATEMATICĂ pentru Simularea Evaluării Naționale, Editura PARALELA 45, Pitești
2. Gabriel Popa, Adrian Zanoschi, Gheorghe Iurea, Dorel Luchian, 2022, EVALUAREA NAȚIONALĂ matematică 2022, Editura PARALELA 45, Pitești
3. Marius Perianu, Cătălin Stănică, Ioan Balica, Cătălin Mîinescu, Cristian Lazăr, 2021, Matematică pentru Evaluarea națională 2023, Teme, probleme și teste de verificare, Editura Art Klett, București,
4. www.manuale.edu.ro
5. www.subiecte.edu.ro

SIMULARE JUDEȚEANĂ
EVALUAREA NAȚIONALĂ PENTRU ABSOLVENȚII CLASEI a VIII-a
Ianuarie 2023
Matematică

SUBIECTUL I

Încercuiește litera corespunzătoare răspunsului corect **(30 puncte)**

5p **1.** Rezultatul scăderii $10 - 2^3$ este:

a) 4

b) 2

c) 8^3

d) 64

5p **2.** Se dau numerele $x = \frac{1}{3}$, $y = \frac{1}{4}$, $z = \frac{1}{2}$ și $t = \frac{1}{5}$. Ordinea crescătoare a numerelor este:

a) x, y, z, t

b) t, y, z, x

c) y, t, z, x

d) t, y, x, z

5p **3.** Probabilitatea ca alegând, la întâmplare, un număr întreg x cu $|x| < 18$ acesta să fie divizor întreg al numărului 24 este egală cu:

a) $\frac{2}{5}$

b) $\frac{14}{34}$

c) $\frac{7}{35}$

d) $\frac{16}{14}$

5p **4.** Media aritmetică a notelor obţinute de un elev la patru teste este egală cu 8,50. La al cincilea test elevul a obţinut nota 6. Media aritmetică a notelor obţinute de elev după cele cinci testări este egală cu:

a) 7,75

b) 8, 25

c) 8

d) 8,75

5p **5.** Tabelul alăturat prezintă informații despre activitățile a patru copii în sala de antrenament. Copilul care a stat cel mai mult pe banda de alergare, raportat la timpul total petrecut în sală, este:

a) Andrei

b) Barbu

c) Cosmin

d) Dragoș

	Banda de alergare (min)	Alte aparate (min)
Andrei	10	20
Barbu	12	18
Cosmin	30	30
Dragoș	20	30

5p	**6.** Afirmația “ 208 este un număr divizibil cu 6” este : **a)** adevărată **b)** falsă

SUBIECTUL al II-lea

Încercuiește litera corespunzătoare răspunsului corect **(30 puncte)**

5p	**1.** În figura de mai jos, punctele A, M, B, N și C sunt coliniare. Dacă M este mijlocul lui segmentului AB, $NC = \frac{BC}{3} = \frac{AB}{2}$ și AB=12 cm, atunci lungimea segmentului MN este egală cu: 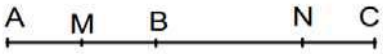 **a)** 15 cm **b)** 18 cm **c)** 12 cm **d)** 6 cm
5p	**2.** Dacă suma dintre dublul măsurii unui unghi și triplul complementului său este egală cu 250^0, atunci măsura unghiului este egală cu: **a)** 20^0 **b)** 70^0 **c)** 10^0 **d)** 30^0
5p	**3.** Aria paralelogramului ABCD este 36 cm^2, iar O este punctul de intersecție al diagonalelor. Atunci aria triungiului AOB este egală cu: 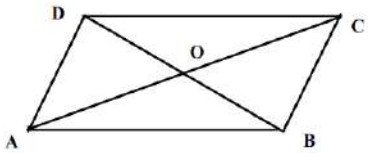 **a)** 6 cm^2 **b)** 18 cm^2 **c)** 9 cm^2 **d)** 12 cm^2
5p	**4.** În figura alăturată este reprezentat cercul de centru O și diametru BC. Punctul A aparține cercului astfel încât măsura arcului mic AC este de 120^0 și AB =5 cm. Atunci lungimea cercului din figură este egală cu: 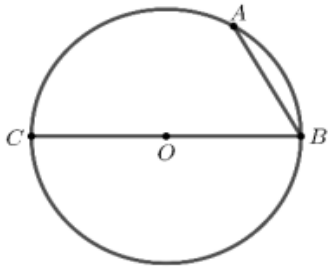 **a)** 5πcm **b)** 25πcm **c)** 10πcm **d)** $2,5\pi$cm
5p	**5.** Hexagonul regulat ABCDEF, cu lungimea apotemei OM de 6 dm, are perimetrul egal cu: 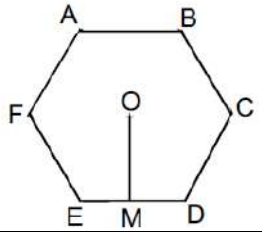 **a)** $12\sqrt{3}$ dm **b)** 36 dm **c)** 18 dm **d)** $24\sqrt{3}$ dm

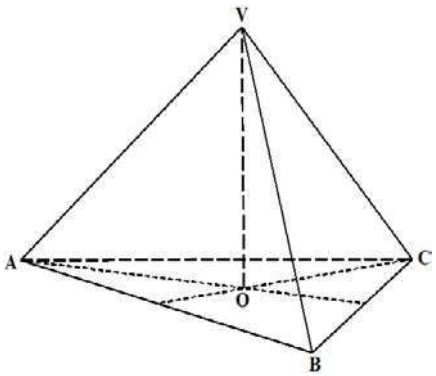

5p **6.** Fie *VABC* o piramidă triunghiulară regulată cu baza ABC şi $VA = AB = 4\sqrt{3}$ cm. Înălţimea VO a piramidei *VABC* este egală cu:

a) 4 cm

b) $4\sqrt{3}$ cm

c) $4\sqrt{2}$ cm

d) $4\sqrt{6}$ cm

SUBIECTUL al III-lea

Scrieți rezolvările complete **(30 puncte)**

5p **1.** Un călător are de parcurs o anumită distanță. În prima zi el parcurge $\frac{1}{6}$ din drum, a doua zi $\frac{1}{2}$ din ce a rămas, iar a treia zi restul de 310 km.

(2p) a) Este posibil ca distanța parcursă a doua zi să fie egală cu 200 km? Justificați răspunsul dat.

(3p) b) Determinați distanța parcursă în prima zi.

5p

2.

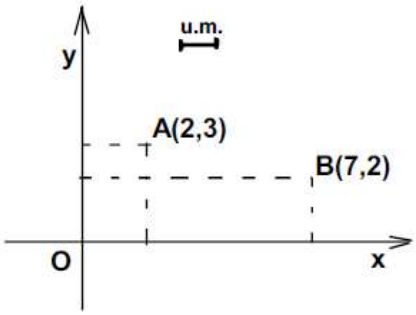

În sistemul de axe ortogonale xOy considerăm punctele A(2,3) și B(7,2).

(2p) a) Arătați că lungimea segmentului AB este egală cu $\sqrt{26}$ u.m.

(3p) b) Fie punctul M(a,0). Determinați valorile reale ale lui a astfel încât triunghiul AMB să fie isoscel cu baza AB.

5p

3. Se consideră expresia $E(x)=(x-10)^2+19(x-2)-(x-4)(x+1)-65$, $x\in\mathbb{R}$.

(2p) a) Arătați că $E(x)=2x+1$, pentru orice număr real x.

(3p) b) Demonstrați că suma $E(0)+E(1)+E(2)+...+E(n)$ este pătrat perfect oricare ar fi numărul natural n.

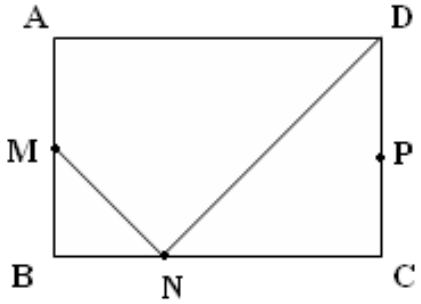

5p 4.Fie dreptunghiul *ABCD* cu *AB* =2 dm şi *BC*=3 dm și *P* mijlocul segmentului *CD*.

(2p) a) Arătați că perimetrul triunghiului *APB* este egal cu $2(1+\sqrt{10})$ dm.

(3p) b) Dacă punctul *M* este mijlocul laturii *AB* și N este un punct pe latura *BC* astfel încât unghiurile *MNB* şi *CND* sunt congruente, arătaţi că dreptele *MN* şi *ND* sunt perpendicular

5.

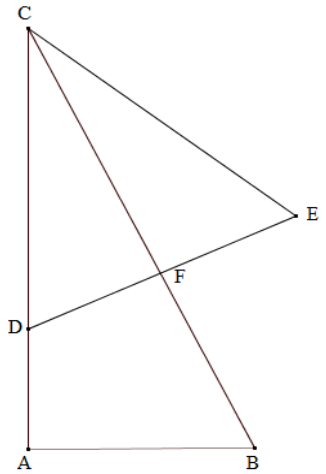

În figura alăturată este reprezentat un triunghi dreptunghic ABC cu $\measuredangle A = 90^0$, AB=12 cm și AC=$12\sqrt{3}$ cm. Se consideră punctul D pe latura AC, E simetricul punctului D față de dreapta BC, DE ∩ BC = $\{F\}$ și AD ≡ DF.

(2p) a) Arată că BC = 24 cm.

3p) b) Calculați aria triunghiului CDE.

6.

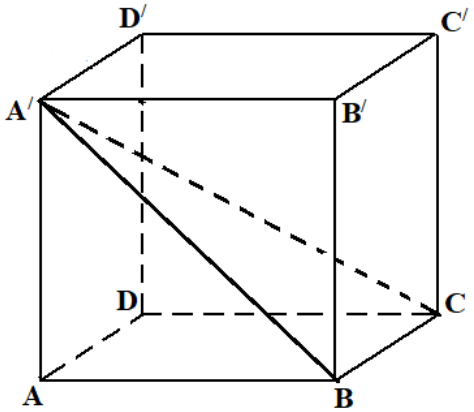

Paralelipipedul dreptunghic $ABCDA'B'C'D'$ are $AB = 3$ cm, $BC = 4$ cm şi $AA' = 3$ cm.

(2p) a) Arătaţi că $A'C = \sqrt{34}$ cm.

(3p) b) Demonstrează că dreapta $C'D$ este perpendiculară pe planul $(A'BC)$.

Evaluarea națională pentru absolvenții clasei a VIII-a
Ianuarie 2023
Matematică
Barem de evaluare și de notare

Simulare județeană

SUBIECTUL I **(30 puncte)**

1.	**b**	**5p**
2.	**d**	**5p**
3.	**a**	**5p**
4.	**c**	**5p**
5.	**c**	**5p**
6.	**b**	**5p**

SUBIECTUL al II-lea **(30 puncte)**

1.	**b**	**5p**
2.	**a**	**5p**
3.	**c**	**5p**
4.	**c**	**5p**
5.	**d**	**5p**
6.	**c**	**5p**

SUBIECTUL al III-lea **(30 puncte)**

1.	**a)** Distanțele parcurse în a doua și a treia zi sunt egale.	**1p**
	200 km≠ 310 km, deci nu este posibil să parcurgă a doua zi 200km.	**1p**
	b) 310 km + 310 km= 620 km (distanța parcursă în a doua și a treia zi)	**1p**
	$\frac{1}{6}\cdot x+620km=x$, unde x este distanța parcursă în cele trei zile $\Rightarrow$ x = 744 km	**1p**
	744 km – 620 km =124 km (distanța parcursă în prima zi)	**1p**
2.	**a)** $AB=\sqrt{(x_B-x_A)^2+(y_B-y_A)^2}=\sqrt{(7-2)^2+(2-3)^2}$	**1p**
	$AB=\sqrt{5^2+(-1)^2}=\sqrt{26}$	**1p**
	b) $AM=\sqrt{a^2-4a+13}$, $BM=\sqrt{a^2-14a+53}$	**1p**
	ΔAMB isoscel cu baza AB $\Leftrightarrow$ $AM=BM \Leftrightarrow a^2-4a+13=a^2-14a+53$	**1p**
	Finalizare, $a=4$.	**1p**
3.	**a)** $(x-10)^2=x^2-20x+100$	**1p**
	Finalizare, $E(x)=2x+1$	**1p**

	b) $E(x)=2x+1 \Rightarrow E(n)=2n+1$ $E(0)+E(1)+E(2)+...+E(n)=2(0+1+2+...+n)+n+1$ $2(1+2+...+n)+n+1=n(n+1)+n+1=(n+1)^2$ -pătrat perfect	**1p** **1p** **1p**
4.	**a)** AP=BP=$\sqrt{10}$ dm $P_{APB}=2(1+\sqrt{10})$ dm	**1p** **1p**
	b) $\Delta BNM \sim \Delta CND \Rightarrow \frac{MB}{DC}=\frac{BN}{NC} \Rightarrow \frac{1}{2}=\frac{BN}{NC}$ $BM=BN \Rightarrow \Delta BNM$ -dreptunghic și isoscel $\measuredangle BNM=\measuredangle CND=45^0 \Rightarrow \measuredangle NMD=90^0 \Rightarrow MN \perp ND$	**1p** **1p** **1p**
5.	**a)**Cu teorema lui Pitagora în triunghiul ABC dreptunghic în A avem: $BC^2=AB^2+AC^2=12^2+(12\sqrt{3})^2$ $BC^2=576 \Rightarrow BC=24$	**1p** **1p**
	b) $\measuredangle ACD=30^0$, ΔCDE echilateral Cu T.$\measuredangle 30^0$ în $\Delta CDF \Rightarrow CD=2DF=2AD$, $CD=8\sqrt{3}$ cm $A_{CDE}=\frac{l^2\sqrt{3}}{4}=\frac{(8\sqrt{3})^2\sqrt{3}}{4}cm^2=48\sqrt{3}cm^2$	**1p** **1p** **1p**
6.	**a)** Cu teorema lui Pitagora în triunghiul $A'AC$ dreptunghic în A avem: $A'C^2=A'A^2+AC^2$, $AC^2=AB^2+BC^2=25$ Finalizare, $A'C=\sqrt{34}$ cm	 **1p** **1p**
	b) $DCC'D'$ pătrat $\Rightarrow C'D \perp D'C$ $BC \perp (DCC')$, $C'D \subset (DCC') \Rightarrow BC \perp C'D$ finalizare	**1p** **1p** **1p**

Coordonator grup de lucru - Evaluare Națională:
- Bălănescu Daniela, inspector școlar pentru matematică

Grup de lucru - Evaluare Națională:
- Andrei Gabriela, Școala Gimnazială nr. 40 *Aurel Vlaicu* Constanța
- Balcan Raluca-Isabella, Școala Gimnazială nr. 24 *Ion Jalea* Constanța
- Botan Ecaterina, Școala Gimnazială nr. 39 *Nicolae Tonitza* Constanța
- Burlăciuc Maria, Școala Gimnazială *Tudor Arghezi* Năvodari
- Gheorghe Mariean, Școala Gimnazială nr. 10 *Mihail Koiciu* Constanța
- Ghiță Daniela, Școala Gimnazială *Wilhelm Moldovan* Constanța
- Gogoașă Ion, Școala Gimnazială *Gala Galaction* Mangalia
- Oșca Adelina, Școala Gimnazială nr. 12 *B. P. Hașdeu* Constanța
- Sîrbu Diana Luminița, Școala Gimnazială nr. 30 *Gheorghe Țițeica* Constanța
- Stanca Doina, Școala Gimnazială nr. 38 *Dimitrie Cantemir* Constanța

Bibliografie:
1. Anton Negrilă, Maria Negrilă, 2022, Teste de MATEMATICĂ pentru Simularea Evaluării Naționale, Editura PARALELA 45, Pitești
2. Gabriel Popa, Adrian Zanoschi, Gheorghe Iurea, Dorel Luchian, 2022, EVALUAREA NAȚIONALĂ matematică 2022, Editura PARALELA 45, Pitești
3. Marius Perianu, Cătălin Stănică, Ioan Balica, Cătălin Mîinescu, Cristian Lazăr, 2021, Matematică pentru Evaluarea națională 2023, Teme, probleme și teste de verificare, Editura Art Klett, București,
4. www.manuale.edu.ro
5. www.subiecte.edu.ro

Inspectoratul Școlar Județean Constanța

Simulare județeană - Examenul naţional de bacalaureat, Ianuarie 2023

Proba E. a)

Limba şi literatura română

Varianta 1

Filiera teoretică – Profilul real; Filiera tehnologică
Filiera vocaţională – Toate profilurile (cu excepţia profilului pedagogic)

- **Toate subiectele sunt obligatorii. Se acordă zece puncte din oficiu.**
- **Timpul de lucru efectiv este de trei ore.**

SUBIECTUL I **(50 de puncte)**

Citeşte următorul fragment:

Eram în multe privințe foarte deosebiți unul de altul și am fost cu toate aceste buni, în mai multe rânduri chiar nedespărțiți prieteni; de aceea mi-a fost totdeauna greu să vorbesc despre dânsul, căci nu puteam s-o fac aceasta fără ca să vorbesc și despre mine însumi. Am făcut chiar și atunci când alții, care-l știu numai din auzite și din puțina lui scrisă, au spus despre dânsul ceea ce nu-i adevărat, și n-am să vorbesc nici acum despre Eminescu poetul, care trăiește, ci despre omul care a murit, sunt acum douăzeci de ani.

Mie nu mi-a fost Mihail Eminescu poet, nici, în genere, scriitor, ci om sufletește apropiat, pe urma căruia am avut multe zile de mulțumire senina, și povățuitor în cele literare. Ani de zile de-a rândul nu am publicat nimic mai-nainte de a-i fi citit și lui ceea ce am scris, căci mulțumirea mea era să-l vad pe el citind cu mulțumire cele scrise de mine. Numai de tot rar se întâmpla însă ca să-mi citească și el ceea ce scria, căci de cele mai multe ori era mâhnit când se uita în fața mea. Îmi plăcea scrisa lui, dar țineam la el și mă atingea dureros asprimea cu care îi judeca pe oameni, încât aș fi voit ca altul să spună ceea ce spunea el.

Nu se putea împăca felul de a scrie al lui cu viața pe care o avusem eu mai-nainte de a mă fi împrietenit cu dânsul.

Eminescu și eu ne-am împrietenit în iarna anului 1869 la Viena, unde ne urmam studiile universitare.[...]

El citea, înainte de toate, mult și cu o repeziciune uimitoare, nu vorbă cu vorbă, ci cuprinzând cu privirea fraze întregi. Era deci în curent și cu publicațiunile nouă și cu cărțile vechi ce se găseau pe la anticari. În același timp ținea să citească-n tignă și nu se ducea pe la bibliotecile publice. Îndată dar ce primea banii de acasă, își cumpăra cărți și timp de câteva zile nu-l mai vedea nimeni. O ducea-n cafele gătite de dânsul la mașina de spirt și-n mezeluri cumpărate-n pripă. Deși ținea foarte mult la biblioteca lui, nevoia-l silea să înceapă a vinde dintre cărțile citite pe la anticari și ajungea în cele din urma de nu mai avea nici cafea, petrecea zile întregi fără ca să mănânce și cerea câte o ,,pițulă"* mai de la unul, mai de la altul. Niciodată nu lua notițe, dar când primea banii de acasă, cel dintâi gând îi era să-și achite datoriile, și era peste putință să uite pe cineva. Eu profitam de ocaziune și mă împrumutam de la dânsul pentru ca să mă achit apoi dându-i în fiecare zi câte 40-50 creițari*.

Ioan Slavici, *Amintiri*

**pițulă* - monedă austro-ungară de zece creițari care a circulat (până în 1918) și în Transilvania și Bucovina.
**creițar* - monedă mică de argint, mai târziu de aramă, care a circulat în sudul Germaniei, în Austro-Ungaria, în Transilvania și în Bucovina până la sfârșitul secolul XIX, valorând a suta parte dintr-un fiorin.

A. Scrie pe foaia de examen, în enunțuri, răspunsul la fiecare dintre următoarele cerințe cu privire la textul dat.

1. Indică sensul din text al secvenței *numai din auzite.* **6 puncte**
2. Menționează scopul cu care Slavici îi citea lui Eminescu, utilizând informațiile din textul dat. **6 puncte**
3. Precizează, o pasiune a studentului Mihai Eminescu, justificându-ți răspunsul cu o secvență semnificativă. **6 puncte**
4. Explică motivul pentru care Mihai Eminescu era nevoit să-și vândă din cărțile sale. **6 puncte**
5. Prezintă, în 30-50 de cuvinte, o trăsătură morală a lui Mihai Eminescu, așa cum reiese din ultimul paragraf. **6 puncte**

B. Redactează un text de minimum 150 de cuvinte, în care să argumentezi dacă relațiile de prietenie bazate pe afinități culturale pot contribui sau nu la dezvoltarea personalității unui tânăr, raportându-te atât la informațiile extrase din textul dat, cât și la experiența personală sau culturală. **20 de puncte**

În redactarea textului, vei avea în vedere următoarele repere:

- formularea unei opinii față de problematica pusă în discuție, enunțarea și dezvoltarea corespunzătoare a două argumente adecvate opiniei și formularea unei concluzii pertinente; 14 puncte
- utilizarea corectă a conectorilor în argumentare , respectarea normelor limbii literare (norme de exprimare, de ortografie și de punctuație), așezarea în pagină, lizibilitatea. 6 puncte

În vederea acordării punctajului, textul trebuie să dezvolte subiectul propus.

SUBIECTUL al II-lea (10 puncte)

Comenteză textul de mai jos, în minimum 50 de cuvinte, evidențiind relația dintre ideea poetică și mijloacele artistice.

Din cerurile-albastre
Luceferi se desfac,
Zâmbind iubirii noastre
Și undele pe plac.
De glasul păsărelelor
Pe gânduri codru-i pus.
O stelelor, stelelor,
Unde v-ați dus?

În turme călătoare
Trec nourii pe ceriu,
Ce seamăn pieritoare
Duioaselor dureri.
De strălucirea florilor
E câmpul tot răpus.
O norilor, norilor,
Unde v-ați dus?

Șoptiri aeriane
Pătrund din mal în mal
Ș-a stelelor icoane
Pre fiecare val.
De ochii tăi cei plini de-amor
Aminte mi-am adus.
O stelelor, stelelor,
Unde v-ați dus?

Cum iedera se leagă
De ramuri de stejar,
Mi-a fost odată dragă
Și dragă-mi este iar.
De brațul tău cuprins cu dor
Aminte mi-am adus.
O brațelor, brațelor,
Unde v-ați dus?

Mihai Eminescu, *Din cerurile-albastre*

Notă
Pentru **conținut**, vei primi 6 puncte, iar pentru **redactare**, vei primi 4 puncte (utilizarea limbii literare- 1 punct; logica înlănțuirii ideilor- 1 punct; ortografia- 1 punct; punctuația- 1 punct).

În vederea acordării punctajului pentru redactare, răspunsul trebuie să aibă minimum 50 de cuvinte și să dezvolte subiectul propus.

SUBIECTUL al III-lea (30 de puncte)

Redactează un eseu de minimum 400 de cuvinte, în care să prezinți *particularități de construcție a unui personaj într-o nuvelă studiată.*

În elaborarea eseului, vei avea în vedere următoarele repere:
– prezentarea statutului social, psihologic, moral etc. al personajului ales;
– evidențierea unei trăsături a personajului ales, prin două episoade/secvențe comentate;
– analiza a două elemente de structură, de compoziție și de limbaj ale romanului interbelic studiat, semnificative pentru construcția personajului ales (acțiune, conflict, modalități de caracterizare, relații temporale și spațiale, incipit, final, tehnici narative, instanțe ale comunicării narative, registre stilistice, limbaj etc.).

Notă

Ordinea integrării reperelor în cuprinsul eseului este la alegere.

Pentru **conținutul** eseului, vei primi **18 puncte** (câte 6 puncte pentru fiecare cerință/reper).

Pentru **redactarea** eseului, vei primi **12 puncte** (existența părților componente – introducere, cuprins, încheiere– 1 punct; logica înlănțuirii ideilor – 1 punct; abilități de analiză și de argumentare – 3 puncte; utilizarea limbii literare – 2 puncte; ortografia – 2 puncte; punctuația – 2 puncte; așezarea în pagină, lizibilitatea – 1 punct).

În vederea acordării punctajului pentru redactare, eseul trebuie să aibă minimum 400 de cuvinte și să dezvolte subiectul propus.

Simulare județeană- Examenul naţional de bacalaureat, lanuarie 2023

Proba E. a)

Limba şi literatura română

BAREM DE EVALUARE ŞI DE NOTARE

Varianta 1

Filiera teoretică – Profilul real; Filiera tehnologică
Filiera vocaţională – Toate profilurile (cu excepţia profilului pedagogic)

- **Se punctează orice formulare/modalitate de rezolvare corectă a cerinţelor.**
- **Nu se acordă fracţiuni de punct. Nu se acordă punctaje intermediare, altele decât cele precizate explicit în barem.**
- **Se acordă zece puncte din oficiu. Nota finală se calculează prin împărţirea la zece a punctajului total obţinut pentru lucrare.**

SUBIECTUL I (50 de puncte)

A. (30 de puncte)

1. indicarea sensului din text al secvenței date (de exemplu: Secvența are sensul de *zvon.*) – 4 puncte; formularea răspunsului în enunț – 1 punct; corectitudinea exprimării, respectarea normelor de ortografie și de punctuație – 1 punct **6 puncte**

2. menționarea scopului cu care Slavici îi citea lui Eminescu (de exemplu: *îi oferea îndrumare pentru activitatea sa literară* etc.)– 4 puncte; formularea răspunsului în enunț – 1 punct; corectitudinea exprimării, respectarea normelor de ortografie și de punctuație – 1 punct **6 puncte**

3. precizarea unei pasiuni a studentului Mihai Eminescu (de exemplu: *lectura stăruitoare*)– 2 puncte; justificarea răspunsului cu o secvență semnificativă din text (de exemplu: *El citea cuprinzând cu privirea fraze întregi*.) – 2 puncte; formularea răspunsului în enunț – 1 punct; corectitudinea exprimării, respectarea normelor de ortografie și de punctuație – 1 punct **6 puncte**

4. explicarea motivului pentru care Mihai Eminescu era nevoit să-și vândă din cărțile sale (de exemplu: plata datoriilor etc.) – 4 puncte; formularea răspunsului în enunț – 1 punct; corectitudinea exprimării, respectarea normelor de ortografie și de punctuație – 1 punct **6 puncte**

5. prezentarea unei trăsături morale a lui Mihai Eminescu, așa cum reiese din ultimul paragraf (de exemplu: onestitate, determinare, ingeniozitate etc.): numirea atitudinii – 2 puncte; prezentare adecvată şi nuanţată – 2 puncte/încercare de prezentare – 1 punct **4 puncte**

– respectarea precizării privind numărul de cuvinte – 1 punct; corectitudinea exprimării, respectarea normelor de ortografie și de punctuație – 1 punct **2 puncte**

B. (20 de puncte)

– formularea unei opinii față de problematica pusă în discuție **1 punct**

– câte 2 puncte pentru enunţarea oricăror două argumente adecvate opiniei formulate: enunțare clară, în concordanță cu opinia formulată – 2 p.; încercare de enunțare – 1 p.
2 x 2 puncte = 4 puncte

– câte 2 puncte pentru dezvoltarea corespunzătoare a fiecăruia dintre cele două argumente enunţate: dezvoltare clară, nuanţată – 2 p.; încercare de dezvoltare, schematism – 1 p.
2 x 2 puncte = 4 puncte

– valorificarea textului în dezvoltarea oricărui argument – 3 p./simpla citare a unor secvențe din text – 1 p.; raportarea la experiența personală sau culturală în dezvoltarea oricărui argument – 1 p.
3 puncte + 1 punct = 4 puncte

– formularea unei concluzii pertinente **1 punct**

– utilizarea corectă a conectorilor în argumentare: utilizare adecvată – 2 p.; utilizare parţial adecvată – 1 p. **2 puncte**

– respectarea normelor limbii literare (0 –1 greşeli lexicale sau morfo-sintactice – 1 p.; 2 sau mai multe greşeli – 0 p.) **1 punct**

– respectarea normelor de ortografie şi de punctuaţie (0 –1 greşeli ortografice şi de punctuaţie – 1 p.; 2 sau mai multe greșeli – 0 p.) **1 punct**

– așezarea în pagină, lizibilitatea **1 punct**

– respectarea precizării privind numărul minim de cuvinte **1 punct**

În vederea acordării punctajului pentru redactare, textul trebuie să aibă minimum 150 de cuvinte şi să dezvolte subiectul propus.

SUBIECTUL al II-lea (10 puncte)

Conținut – 6 puncte

– comentarea textului dat, evidențiind relația dintre ideea poetică și mijloacele artistice

- numirea ideii poetice – 2 puncte
- comentarea adecvată și nuanțată, prin evidențierea relației dintre ideea poetică identificată și mijloacele artistice – 4 puncte/comentarea textului, prin evidențierea ezitantă a relației dintre ideea poetică identificată și mijloacele artistice – 2 puncte/simpla precizare a unor mijloace artistice – 1 punct

Redactare – 4 puncte

– utilizarea limbii literare – 1 punct; logica înlănțuirii ideilor – 1 punct; ortografia – 1 punct (0 – 1 greşeli – 1 punct; 2 sau mai multe greșeli – 0 puncte); punctuaţia – 1 punct (0 – 1 greşeli – 1 punct; 2 sau mai multe greșeli – 0 puncte)

În vederea acordării punctajului pentru redactare, răspunsul trebuie să aibă minimum 50 de cuvinte şi să dezvolte subiectul propus.

SUBIECTUL al III-lea (30 de puncte)

Conţinut – 18 puncte

– prezentarea statutului social, psihologic, moral etc. al personajului ales **6 puncte**

- prezentare adecvată şi nuanţată – 6 puncte/prezentare ezitantă – 3 puncte/prezentare schematică sau superficială – 1 punct

– evidenţierea unei trăsături a personajului ales prin două episoade/secvenţe comentate **6 puncte**

- menţionarea oricărei trăsături a personajului ales – 2 puncte
- ilustrarea trăsăturii menţionate prin două episoade/secvenţe comentate – 2 puncte + 2 puncte; simpla numire a unor episoade/secvenţe sau tendinţa de rezumare – 1 punct + 1 punct

− câte 3 puncte pentru analiza oricăror două elemente de structură, de compoziție şi de limbaj ale romanului interbelic studiat, semnificative pentru construcția personajului ales **2 x 3 puncte = 6 puncte**

- analiza fiecărui element ales, justificând relevanța acestuia pentru construcția personajului – 3 puncte/analiza fiecărui element ales, fără justificarea relevanței pentru construcția personajului – 2 puncte/abordarea schematică, fără justificarea relevanței – 1 punct

Redactare – 12 puncte

− existența părților componente – introducere, cuprins, încheiere **1 punct**

– logica înlănțuirii ideilor **1 punct**

– abilităţi de analiză şi de argumentare **3 puncte**

- relaţie adecvată între idei, între idei şi argumente, formulare de judecăţi de valoare relevante – 3 puncte
- relaţie parţial adecvată între idei, între idei şi argumente, formulare de judecăţi parţial relevante – 2 puncte
- schematism – 1 punct

− utilizarea limbii literare (stil şi vocabular potrivite temei, claritate a enunţului, varietate a lexicului, sintaxă adecvată – 2 puncte; vocabular restrâns, monoton – 1 punct) **2 puncte**

− ortografia (0 – 1 greșeli – 2 puncte; 2 greșeli – 1 punct; 3 sau mai multe greșeli – 0 puncte) **2 puncte**

− punctuaţia (0 – 1 greșeli – 2 puncte; 2 greșeli – 1 punct; 3 sau mai multe greșeli – 0 puncte) **2 puncte**

− așezarea în pagină, lizibilitatea **1 punct**

În vederea acordării punctajului pentru redactare, eseul trebuie să aibă minimum 400 de cuvinte şi să dezvolte subiectul propus.

Propunător:
Prof. dr. Raluca Grigore-Bodeanu
Liceul Teoretic Murfatlar

Inspectoratul Școlar Județean Constanța

Simulare județeană - Examenul naţional de bacalaureat, ianuarie 2023

Proba E. a)

Limba şi literatura română

Filiera teoretică – Profilul real; Filiera tehnologică
Filiera vocaţională – Toate profilurile (cu excepţia profilului pedagogic)

Varianta 2

- **Toate subiectele sunt obligatorii. Se acordă zece puncte din oficiu.**
- **Timpul de lucru efectiv este de trei ore.**

SUBIECTUL I **(50 de puncte)**

Citeşte următorul fragment:

Miercuri, 1 iulie [1936]

Duminică și luni am fost la Brăila, unde seria mea sărbătorea zece ani de la bacalaureat. După 14 luni de absență, am regăsit Brăila fără surpriză. Neschimbată și admirabilă prin tăcere, prin simplicitate. Senzația curioasă de a locui acolo la hotel. Camera mea – „Hotel Francez" – dădea spre Strada Polonă. Sfântul Petru exact în fața ferestrei mele, la capătul străzii.

La liceu am fost mai emoționat decât m-aș fi așteptat. M-am așezat în bancă – ultima bancă din clasa a VIII-a – asaltat de amintiri. La dreapta mea, locul lui Ficu, gol.

Goraș a strigat catalogul și noi răspundeam pe rând – „prezent". Din când în când, se auzea un „absent" și, de câteva ori, „mort". Sunt patru morți.

Pe urmă a urmat un lucru uluitor: discursul lui Goraș. Ar merita transcris în întregime, cuvânt cu cuvânt. Cred că n-aș putea însă. Încerc oricum să-l reconstitui.

„Domnilor, între catedră și clasă, între profesori și elevi există totdeauna neînțelegeri – unele dintre ele foarte dureroase –, dar aș vrea să credeți că ele nu lasă în sufletul profesorilor mai puține urme, mai puține regrete (...). Iată, eu port de zece ani o amintire de care am suferit foarte mult și de care sunt bucuros că mă pot elibera astăzi, mărturisind-o.

Ea privește pe unul din cei mai străluciți din seria dvs. Mă gândesc la Hechter. Era în clasa a VII-a. Luase un premiu la limba română. La serbarea de fine de an– nici azi nu-mi pot da seama cum s-a întâmplat-, când să împart premiile, pe el am uitat să-l strig. Era cald, eram obosit, eram prins de nenumărate griji – și o astfel de greșeală era poate explicabilă. Tot ce pot spune este că nu era intenționată. După lăsarea cortinei, mi-am adus aminte și l-am căutat pe Hechter. El mi-a spus un cuvânt care m-a enervat, și atunci eu i-am replicat foarte aspru. Am regretat pe loc. Mi-am dat pe loc seama că greșesc. Era însă prea târziu. Vreau să-i spun astăzi, în fața dvs, a tuturor, cât am suferit pentru nedreptatea ce i-am făcut-o atunci. Îl asigur că n-am așteptat să treacă atâția ani pentru a-mi aduce aminte. Nu drumul strălucit pe care l-a făcut de atunci în viață, nu succesele lui atât de frumoase în literatură mă fac să-i vorbesc astfel. Eu din primul moment am fost îndurerat. Aș fi vrut să-i cer mai din timp scuze. Nu s-a putut. N-am putut. O dată am încercat, dar mi-am dat seama că e foarte greu. Astăzi o fac și, vă spun, sunt fericit că o pot face în fața colegilor săi. Dacă se poate, va ierta și va înțelege."

Eram copleșit. Îmi dăduseră lacrimi și tremuram cu totul. I-am răspuns cu glasul stins o sumă de lucruri, prost spuse:

- Nu cunosc, d-le director, n-am cunoscut până azi pe nimeni în stare să facă ce ați făcut dvs, acum.

Într-adevăr. Gestul mi se pare – omenește vorbind – extraordinar.

Mihail Sebastian, *Jurnal, 1935-1944*

A. Scrie pe foaia de examen, în enunțuri, răspunsul la fiecare dintre următoarele cerinţe cu privire la textul dat.

1. Indică sensul din text al secvenței *pe loc*. **6 puncte**

2. Menționează scopul deplasării autorului la Brăila, așa cum rezultă din primul paragraf al fragmentului. **6 puncte**

3. Precizează starea autorului determinată de revederea Brăilei, justificându-ți răspunsul cu o secvență semnificativă din text. **6 puncte**

4. Explică motivul pentru care directorul Goraș regretă o situație din trecut. **6 puncte**

5. Prezintă, în 30 - 50 de cuvinte, reacția autorului la discursul directorului Goraș, așa cum reiese din textul dat. **6 puncte**

B. Redactează un text de minimum 150 de cuvinte, în care să argumentezi dacă revederile periodice influențează sau nu relația profesor-elev, raportându-te atât la informațiile din fragmentul extras din *Jurnal, 1935-1944*, de Mihail Sebastian, cât și la experiența personală sau culturală. **20 de puncte**

În redactarea textului, vei avea în vedere următoarele repere:
– formularea unei opinii faţă de problematica pusă în discuţie, enunţarea şi dezvoltarea corespunzătoare a două argumente adecvate opiniei și formularea unei concluzii pertinente; 14 puncte
– utilizarea corectă a conectorilor în argumentare, respectarea normelor limbii literare (norme de exprimare, de ortografie și de punctuație), aşezarea în pagină, lizibilitatea. 6 puncte

În vederea acordării punctajului pentru redactare, textul trebuie să aibă minimum 150 de cuvinte şi să dezvolte subiectul propus.

SUBIECTUL al II-lea (10 puncte)

Prezintă, în minimum 50 de cuvinte, rolul notațiilor autorului din fragmentul de mai jos.

ACTUL I

O mare încăpere bătrânească. În dreapta-fund, scară ce duce în etaj. Sub scară, o uşă laterală. În stânga, plan-coupé, uşă mare ce dă în grădină. Masă rotundă, un bufet demodat, cadre pe pereţi. Interior bătrânesc de oameni bogaţi. La ridicarea cortinei, Aneta, Zoia, Lena joacă cărţi.

ZOIA: Ce faci, ţaţă, că ai adormit cu cărţile în mână?
ANETA: Nu bat. Te uiţi la mine să bat. Uite, nu bat. Cu ce să bat?
ZOIA: N-ai asul?
ANETA: N-am.
ZOIA: Mă mir.
ANETA: Dar ce, m-ai văzut că mă dau aşii afară din casă?
ZOIA: (Lenei): Tu ce faci, Leno?
LENA: Ce să fac? Aştept.
ZOIA: Atunci bat eu.
ANETA: (cu necaz): Aşa te-am pomenit. (Lenei.). Avea mâna plină de atale şi mă intreba pe mine dacă am asu. (Apăsat.) Merg şi eu.

Alexandru Kiriţescu, *Gaiţele*

* *plan-coupé* – plan tăiat
* *atale* – atuuri, cărți de joc (sau culoare) cu valoarea cea mai mare

Notă
Pentru **conținut**, vei primi 6 puncte, iar pentru **redactare**, vei primi 4 puncte (utilizarea limbii literare – 1 punct; logica înlănțuirii ideilor – 1 punct; ortografia – 1 punct; punctuaţia – 1 punct).

În vederea acordării punctajului pentru redactare, răspunsul trebuie să aibă minimum 50 de cuvinte şi să dezvolte subiectul propus.

SUBIECTUL al III-lea (30 de puncte)

Redactează un eseu de minimum 400 de cuvinte, în care să prezinți *particularităţi ale unui text narativ studiat*, aparţinând lui Ioan Slavici.

În elaborarea eseului, vei avea în vedere următoarele repere:

– evidenţierea a două trăsături care permit încadrarea textului narativ studiat într-o perioadă, într-un curent cultural/literar sau într-o orientare tematică;

– comentarea a două episoade/secvențe relevante pentru tema textului narativ studiat;

– analiza a două elemente de structură, de compoziție și/sau de limbaj, semnificative pentru textul narativ studiat (de exemplu: acțiune, conflict, relații temporale și spațiale, incipit, final, tehnici narative, instanțe ale comunicării narative, perspectivă narativă, registre stilistice, limbaj etc.).

Notă

Ordinea integrării reperelor în cuprinsul eseului este la alegere.

Pentru **conţinutul** eseului, vei primi **18 puncte** (câte 6 puncte pentru fiecare cerinţă/reper).

Pentru **redactarea** eseului, vei primi **12 puncte** (existența părților componente – introducere, cuprins, încheiere – 1 punct; logica înlănțuirii ideilor – 1 punct; abilități de analiză și de argumentare – 3 puncte; utilizarea limbii literare – 2 puncte; ortografia – 2 puncte; punctuaţia – 2 puncte; așezarea în pagină, lizibilitatea – 1 punct).

În vederea acordării punctajului pentru redactare, eseul trebuie să aibă minimum 400 de cuvinte şi să dezvolte subiectul propus.

Simulare județeană- Examenul naţional de bacalaureat, lanuarie 2023

Proba E. a)

Limba şi literatura română

BAREM DE EVALUARE ŞI DE NOTARE

Varianta 2

Filiera teoretică – Profilul real; Filiera tehnologică
Filiera vocaţională – Toate profilurile (cu excepția profilul pedagogic)

- **Se punctează orice modalitate de rezolvare corectă a cerinţelor.**
- **Nu se acordă punctaje intermediare, altele decât cele precizate explicit în barem. Nu se acordă fracţiuni de punct.**
- **Se acordă zece puncte din oficiu. Nota finală se calculează prin împărţirea la zece a punctajului total obţinut pentru lucrare.**

SUBIECTUL I (50 de puncte)

A. (30 de puncte)

1. indicarea sensului din text al secvenței date (de exemplu: Secvența are sensul de *imediat/ îndată*.) - 4 puncte; formularea răspunsului în enunț - 1 punct; corectitudinea exprimării, respectarea normelor de ortografie și de punctuație - 1 punct **6 puncte**

2. menționarea scopului deplasării autorului la Brăila, așa cum rezultă din primul paragraf al fragmentului (de exemplu: *Seria lui sărbătorea zece ani de la bacalaureat*.) - 4 puncte; formularea răspunsului în enunț - 1 punct; corectitudinea exprimării, respectarea normelor de ortografie și de punctuație - 1 punct **6 puncte**

3. precizarea stării autorului determinate de revederea Brăilei (de exemplu: *fără surpriză, lipsit de surprindere*) - 2 puncte; justificarea răspunsului cu o secvență semnificativă din text (*După 14 luni de absență, am regăsit Brăila fără surpriză*.) - 2 puncte; formularea răspunsului în enunț - 1 punct; corectitudinea exprimării, respectarea normelor de ortografie și de punctuație - 1 punct **6 puncte**

4. explicarea motivului pentru care directorul Goraș *regretă* o situație din trecut (de exemplu: *Directorul Goraș regretă momentul în care i-a făcut o nedreptate elevului Hechter, prin omiterea strigării acestuia la festivitatea de acordarea a premiilor, de la sfârșitul anului școlar.*) - 4 puncte/încercare de explicare – 2 puncte; formularea răspunsului în enunț - 1 punct; corectitudinea exprimării, respectarea normelor de ortografie și de punctuație - 1 punct **6 puncte**

5. prezentarea reacției autorului la discursul directorului Goraș (de exemplu: *uimire/ copleșire/apreciere a discursului directorului, etc.*) - 2 puncte; prezentare adecvată și nuanțată - 2 puncte/încercare de prezentare - 1 punct **4 puncte**

- respectarea precizării privind numărul de cuvinte - 1 punct; corectitudinea exprimării, respectarea normelor de ortografie și de punctuație - 1 punct **2 puncte**

B. (20 de puncte)

– formularea unei opinii față de problematica pusă în discuție **1 punct**

– câte 2 puncte pentru enunţarea oricăror două argumente adecvate opiniei formulate: enunțare clară, în concordanță cu opinia formulată – 2 p.; încercare de enunțare – 1 p.
2 x 2 puncte = 4 puncte

– câte 2 puncte pentru dezvoltarea corespunzătoare a fiecăruia dintre cele două argumente enunţate: dezvoltare clară, nuanţată – 2 p.; încercare de dezvoltare, schematism – 1 p.
2 x 2 puncte = 4 puncte

– raportarea la text în dezvoltarea oricărui argument – 3 p./simpla citare a unor secvențe din text – 1 p.; **3 puncte**

– raportarea la experiența personală sau culturală în dezvoltarea oricărui argument **1 punct**

– formularea unei concluzii pertinente **1 punct**
– utilizarea corectă a conectorilor în argumentare: utilizare adecvată – 2 p.; utilizare parţial adecvată – 1 p. **2 puncte**
– respectarea normelor limbii literare (0–1 greşeli lexicale sau morfo-sintactice – 1 p.; 2 sau mai multe greşeli – 0 p.) **1 punct**
– respectarea normelor de ortografie şi de punctuaţie (0–1 greşeli ortografice şi de punctuaţie – 1 p.; 2 sau mai multe greșeli – 0 p.) **1 punct**
– așezarea în pagină, lizibilitatea **1 punct**
– respectarea precizării privind numărul minim de cuvinte **1 punct**

În vederea acordării punctajului pentru redactare, textul trebuie să aibă minimum 150 de cuvinte şi să dezvolte subiectul propus.

SUBIECTUL al II-lea (10 puncte)

Conținut - 6 puncte
– prezentarea rolului notațiilor autorului în fragmentul dat

- prezentare adecvată și nuanțată, prin evidențierea rolului notațiilor autorului (caracterizare a personajului, precizarea unor detalii scenografice, precizări de coordonate temporale sau spațiale etc.) – 6 puncte/prezentare ezitantă a rolului notațiilor autorului – 3 puncte/simpla precizare a rolului notațiilor autorului – 1 punct

Redactare - 4 puncte
- utilizarea limbii literare - 1 punct, logica înlănțuirii ideilor - 1 punct; ortografia - 1 punct (0-1 greșeli - 1 punct, 2 sau mai multe greșeli - 0 puncte); punctuația - 1 punct (0-1 greșeli - 1 punct, 2 sau mai multe greșeli - 0 puncte)

În vederea acordării punctajului pentru redactare, textul trebuie să aibă minimum 50 de cuvinte şi să dezvolte subiectul propus.

SUBIECTUL al III-lea (30 de puncte)

Conţinut – 18 puncte
– evidențierea a două trăsături care fac posibilă încadrarea textului narativ studiat într-o perioadă, într-un curent cultural/literar sau într-o orientare tematică **6 puncte**

- precizarea perioadei, a curentului cultural/literar sau a orientării tematice: 2 puncte
- numirea a două trăsături ale perioadei, ale curentului cultural/literar sau ale orientării tematice precizate: 2 x 1 punct = 2 puncte
- evidențierea celor două trăsături, prin valorificarea textului: 2 x 1 punct = 2 puncte

– comentarea a două episoade/secvențe relevante pentru tema textului narativ studiat **6 puncte**

- precizarea temei textului narativ: 2 puncte
- câte 2 puncte pentru comentarea oricăror două episoade/secvențe relevante pentru tema textului narativ (comentare adecvată – 2 puncte/simpla numire a unor episoade/secvențe sau tendința de rezumare – 1 punct): 2 x 2 puncte = 4 puncte

− câte 3 puncte pentru analiza oricăror două elemente de structură, de compoziție și de limbaj, semnificative pentru textul narativ studiat **2 x 3 puncte = 6 puncte**

- analiza fiecărui element ales, justificând relevanța acestuia pentru textul narativ studiat – 3 puncte/analiza fiecărui element ales, fără justificarea relevanței – 2 puncte/abordarea schematică, fără justificarea relevanței – 1 punct

Redactare – 12 puncte
− existența părților componente – introducere, cuprins, încheiere **1 punct**
– logica înlănțuirii ideilor **1 punct**
– abilităţi de analiză şi de argumentare **3 puncte**

- relaţie adecvată între idei, între idei şi argumente, formulare de judecăţi de valoare relevante – 3 puncte/relaţie parţial adecvată între idei, între idei şi argumente, formulare de judecăţi parţial relevante – 2 puncte/schematism – 1 punct

− utilizarea limbii literare (stil şi vocabular potrivite temei, claritate a enunţului, varietate a lexicului, sintaxă adecvată – 2 puncte; vocabular restrâns, monoton – 1 punct) **2 puncte**
− ortografia (0–1 greșeli – 2 p.; 2 greșeli – 1 p.; 3 sau mai multe greșeli – 0 p.) **2 puncte**
− punctuaţia (0–1 greșeli – 2 p.; 2 greșeli – 1 p.; 3 sau mai multe greșeli – 0 p.) **2 puncte**
− așezarea în pagină, lizibilitatea **1 punct**

În vederea acordării punctajului pentru redactare, eseul trebuie să aibă minimum 400 de cuvinte şi să dezvolte subiectul propus.

Propunători:
prof. dr. Nicoleta Rotaru – Terteleac,
Colegiul Tehnic Energetic din Constanța
prof. dr. Laura Ududec,
Liceul Teoretic „Decebal” din Constanța

Simulare județeană - Examenul naţional de bacalaureat, Ianuarie 2023
Proba E. a)
Limba şi literatura română

Varianta 3

Filiera teoretică – Profilul real; Filiera tehnologică
Filiera vocaţională – Toate profilurile (cu excepţia profilului pedagogic)

- **Toate subiectele sunt obligatorii. Se acordă zece puncte din oficiu.**
- **Timpul de lucru efectiv este de trei ore.**

SUBIECTUL I **(50 de puncte)**

Citeşte următorul fragment:

[Paris,] 8 sept. 1946

Iubiţi părinţi,

Vă răspund cu ceva întârziere fiindcă am fost plecat la ţară la un prieten, doctor francez, unde am trăit foarte bine. Numai timpul a fost urât: aici plouă de trei luni (poate aşa se explică seceta din ţară). Viaţa aici s-a normalizat. Nu e ce-a fost înainte de război, dar totuşi se apropie progresiv–şi într-un an va fi chiar prosperitate. Pe piaţă se găsesc fructe de tot felul, la preţuri ieftine, de asemenea multe legume şi carne. Eu continui să mănânc la un restaurant studenţesc (25 fr. masa), de care sunt foarte mulţumit. În genere mă descurc bine. Nu trebuie să fiţi îngrijoraţi de mine. Deşi n-am spirit practic, am început să văd lucrurile aşa cum sunt şi experienţa şi lipsa de iluzii m-au făcut mai adaptabil şi mai conciliant. Acest prieten mi-a dat bani şi sper că va continua să-mi dea încă. E un om generos care în plus mă invită foarte des la masă cu lume bună. Singurul contraserviciu [pe] care mi-l cere e să susţin conversaţia, unde cred că sunt realmente priceput. Dacă eram tăcut din fire, muream de mult de foame. Cu sănătatea o duc destul de bine: sufăr mult mai puţin de nervi, numai din când în când mă mai plictiseşte reumatismul şi aceasta din cauză că Parisul e foarte umed.

Printre delegaţii români la Conferinţă am întâlnit câţiva prieteni, unii chiar importanţi. Am putut astfel să am veşti despre multă lume şi despre mersul treburilor la noi. Eu continui să mă ocup de limba engleză, în care am făcut mari progrese, între altele iau lecţii de conversaţie cu o englezoaică bătrână şi nebună şi care nu-mi ia aproape nimic, fiindcă pare a ţine mult la mine.

E. Cioran, *Scrisori către cei de-acasă*

**scripcar* – (reg.) lăutar care cântă vioară

A. Scrie pe foaia de examen, în enunțuri, răspunsul la fiecare dintre următoarele cerinţe cu privire la textul dat.

1. Indică sensul din text al secvenței *am făcut progrese.* **6 puncte**
2. Menționează anul redactării scrisorii, utilizând informaţiile din textul dat. **6 puncte**
3. Precizează care este contraserviciul pe care i-l cere autorului scrisorii prietenul său, justificându-ți răspunsul cu o secvență semnificativă din textul dat. **6 puncte**
4. Explică motivul pentru care autorul scrisorii reușește să obțină informații despre situația existentă din țara sa. **6 puncte**
5. Prezintă, în 30 – 50 de cuvinte, o trăsătură morală a autorului scrisorii, așa cum reiese din textul dat. **6 puncte**

B. Redactează un text de minimum 150 de cuvinte, în care să argumentezi dacă rolul experienței culturale este util în facilitarea relațiilor intreumane, raportându-te atât la informațiile din fragmentul extras din volumul *Scrisori către cei de-acasă* de E.Cioran, cât și la experiența personală sau culturală. **20 de puncte**

În redactarea textului, vei avea în vedere următoarele repere:
– formularea unei opinii faţă de problematica pusă în discuţie, enunţarea şi dezvoltarea corespunzătoare a două argumente adecvate opiniei și formularea unei concluzii pertinente; 14 puncte
– utilizarea corectă a conectorilor în argumentare, respectarea normelor limbii literare (norme de exprimare, de ortografie și de punctuație), aşezarea în pagină, lizibilitatea, respectarea precizării privind numărul minim de cuvinte. 6 puncte

În vederea acordării punctajului, textul trebuie să dezvolte subiectul propus.

SUBIECTUL al II-lea (10 puncte)

Prezintă, în minimum 50 de cuvinte, rolul notațiilor autorului în următorul fragment:

SCENA ÎNTÂI

Odaie de primire la pictorul Grozea

După șase luni. Odaie simpatică, respirând mult modernism burghez stilizat. Ușă în stânga, în camera Anișoarei; două uși în dreapta; cea de-a doua duce în atelierul lui Grozea. O deschizătură largă în fund spre o verandă închisă, cu două trepte largi. În verandă mai multe flori decât mobilă. Perdele grele, pe jumătate trase, despart cele două încăperi. O sofa, mescioare, fotolii, scaune etc. Tablouri și covoare.
Soare. Lumină vie.

GROZEA *(continuând o convorbire de mult începută; cu însuflețire)*: Da, dragul meu...Sunt fericit! Foarte fericit!...Anișoara mea e femeia cea mai delicioasă de sub soare...
TULBURE *(rece)*: Mhm...Se poate...Unii răutăcioși spun chiar că de când te-ai însurat ai început să ai talent?!
GROZEA: Da, de când iubesc cu adevărat!...Anișoara e iubirea personificată, iar iubirea e arta...

Liviu Rebreanu, *Cadrilul*

Notă

Pentru **conținut**, vei primi 6 puncte, iar pentru **redactare**, vei primi 4 puncte (utilizarea limbii literare – 1 punct; logica înlănțuirii ideilor – 1 punct; ortografia – 1 punct; punctuaţia – 1 punct).

În vederea acordării punctajului pentru redactare, răspunsul trebuie să aibă minimum 50 de cuvinte şi să dezvolte subiectul propus.

SUBIECTUL al III-lea (30 de puncte)

Redactează un eseu de minimum 400 de cuvinte, în care să prezinți *particularități ale unui text narativ studiat*, aparținând lui Ioan Slavici.

În elaborarea eseului, vei avea în vedere următoarele repere:

– evidențierea a două trăsături care fac posibilă încadrarea textului narativ studiat într-o perioadă, într-un curent cultural/literar sau într-o orientare tematică;
– comentarea a două episoade/secvențe relevante pentru tema textului narativ studiat;
– analiza a două elemente de structură, de compoziție și/sau de limbaj, semnificative pentru textul narativ studiat (de exemplu: acțiune, conflict, relații temporale și spațiale, incipit, final, tehnici narative, instanțe ale comunicării narative, perspectivă narativă, registre stilistice, limbaj etc.).

Notă

Ordinea integrării reperelor în cuprinsul eseului este la alegere.
Pentru **conţinutul** eseului, vei primi **18 puncte** (câte 6 puncte pentru fiecare cerinţă/reper).
Pentru **redactarea** eseului, vei primi **12 puncte** (existența părților componente – introducere, cuprins, încheiere - 1 punct; logica înlănțuirii ideilor – 1 punct; abilități de analiză și de argumentare – 3 puncte; utilizarea limbii literare – 2 puncte; ortografia – 2 puncte; punctuaţia – 2 puncte; așezarea în pagină, lizibilitatea – 1 punct).

În vederea acordării punctajului pentru redactare, eseul trebuie să aibă minimum 400 de cuvinte şi să dezvolte subiectul propus.

Simulare județeană - Examenul național de bacalaureat, lanuarie 2023

Proba E. a)

Limba şi literatura română

BAREM DE EVALUARE ŞI DE NOTARE **Varianta 3**

Filiera teoretică – Profilul real; Filiera tehnologică
Filiera vocațională – Toate profilurile (cu excepția profilului pedagogic)

- **Se punctează orice formulare/modalitate de rezolvare corectă a cerințelor.**

- **Nu se acordă punctaje intermediare, altele decât cele precizate explicit în barem. Nu se acordă fracțiuni de punct.**
- **Se acordă zece puncte din oficiu. Nota finală se calculează prin împărțirea la zece a punctajului total obținut pentru lucrare.**

SUBIECTUL I **(50 de puncte)**

A. (30 de puncte)

1. indicarea sensului din text al secvenței date (de exemplu: Sensul secvenței este *am progresat/am evoluat.*) – 4 puncte; formularea răspunsului în enunț – 1 punct; corectitudinea exprimării, respectarea normelor de ortografie și de punctuație – 1 punct **6 puncte**
2. menționarea anului redactării scrisorii (1946) – 4 puncte; formularea răspunsului în enunț – 1punct; corectitudinea exprimării, respectarea normelor de ortografie și de punctuație – 1 punct **6 puncte**
3. precizarea contraserviciului pe care i-l cere autorului scrisorii prietenul său (de exemplu: menținerea dialogului etc.) – 2 puncte; justificarea răspunsului cu o secvență semnificativă din text (*Singurul contraserviciu [pe] care mi-l cere e să susțin conversația.*) – 2 puncte; formularea răspunsului în enunț – 1 punct; corectitudinea exprimării, respectarea normelor de ortografie și de punctuație – 1 punct **6 puncte**
4. explicarea motivului pentru care autorul scrisorii reușește să obțină informații despre situația existentă din țara sa (de exemplu: participarea la Conferință, prilej cu care interacționează cu delegați români etc.): explicare nuanțată – 4 puncte/încercare de explicare – 2 puncte; formularea răspunsului în enunț – 1 punct; corectitudinea exprimării, respectarea normelor de ortografie și de punctuație – 1 punct **6 puncte**
5. prezentarea unei trăsături a autorului scrisorii, așa cum reiese din textul dat (de exemplu: adaptabilitate/ spirit conciliant etc..): prezentare adecvată și nuanțată – 4 puncte/abordare schematică, ezitantă – 2 puncte/încercare de prezentare – 1 punct **4 puncte**

– respectarea precizării privind numărul de cuvinte – 1 punct; corectitudinea exprimării, respectarea normelor de ortografie și de punctuație – 1 punct **2 puncte**

B. (20 de puncte)

– formularea unei opinii față de problematica pusă în discuție **1 punct**
– câte 2 puncte pentru enunţarea oricăror două argumente adecvate opiniei formulate: enunțare clară, în concordanță cu opinia formulată – 2 p.; încercare de enunțare – 1 p. **2 x 2 puncte = 4 puncte**
– câte 2 puncte pentru dezvoltarea corespunzătoare a fiecăruia dintre cele două argumente enunţate: dezvoltare clară, nuanţată – 2 p.; încercare de dezvoltare, schematism – 1 p. **2 x 2 puncte = 4 puncte**
– valorificarea textului în dezvoltarea oricărui argument – 3 p./simpla citare a unor secvențe din text – 1 p.; raportarea la experiența personală sau culturală în dezvoltarea oricărui argument – 1 p. **3 puncte + 1 punct = 4 puncte**
– formularea unei concluzii pertinente **1 punct**
– utilizarea corectă a conectorilor în argumentare: utilizare adecvată – 2 p.; utilizare parţial adecvată – 1 p. **2 puncte**
– respectarea normelor limbii literare (0 – 1 greşeli lexicale sau morfo-sintactice – 1 p.; 2 sau mai multe greşeli – 0 p.) **1 punct**
– respectarea normelor de ortografie şi de punctuaţie (0 –1 greşeli – 1 p.; 2 sau mai multe greșeli – 0 p.) **1 punct**
– așezarea în pagină, lizibilitatea **1 punct**
– respectarea precizării privind numărul minim de cuvinte **1 punct**

În vederea acordării punctajului, textul trebuie să dezvolte subiectul propus.

SUBIECTUL al II-lea **(10 puncte)**

Conținut – 6 puncte

– prezentarea rolului notațiilor autorului (de exemplu: prezentarea decorului scenic, caracterizarea personajelor, mișcarea scenică, atitudine, menționare a coordonatelor temporale sau spațiale etc.) - 6 puncte/prezentare ezitantă a rolului notațiilor autorului - 3 puncte/simpla prezentare a rolului notațiilor autorului - 1 punct

Redactare – 4 puncte

– utilizarea limbii literare – 1 punct; logica înlănțuirii ideilor – 1 punct; ortografia – 1 punct (0 – 1 greşeli – 1 punct; 2 sau mai multe greșeli – 0 puncte); punctuaţia – 1 punct (0 – 1 greşeli – 1 punct; 2 sau mai multe greșeli – 0 puncte)

În vederea acordării punctajului pentru redactare, răspunsul trebuie să aibă minimum 50 de cuvinte şi să dezvolte subiectul propus.

SUBIECTUL al III-lea **(30 de puncte)**

Conţinut – 18 puncte

– evidenţierea a două trăsături care fac posibilă încadrarea textului narativ studiat într-o perioadă, într-un curent cultural/literar sau într-o orientare tematică **6 puncte**

- precizarea perioadei, a curentului cultural/literar sau a orientării tematice – 2 puncte
- numirea a două trăsături ale perioadei, ale curentului cultural/literar sau ale orientării tematice precizate – 2 x 1 punct = 2 puncte
- evidențierea celor două trăsături, prin valorificarea textului – 2 x 1 punct = 2 puncte

– comentarea a două episoade/secvențe relevante pentru tema textului narativ studiat **6 puncte**

- precizarea temei – 2 puncte;
- câte 2 puncte pentru comentarea oricăror două episoade/secvențe relevante pentru tema textului narativ (comentarea adecvată – 2 puncte/simpla numire a unor episoade/secvențe sau tendința de rezumare – 1 punct) – 2 x 2 puncte = 4 puncte

− câte 3 puncte pentru analiza oricăror două elemente de structură, de compoziție şi/sau de limbaj, semnificative pentru textul narativ studiat **2 x 3 puncte = 6 puncte**

- analiza fiecărui element ales, justificând relevanța acestuia pentru textul narativ studiat – 3 puncte/ analiza fiecărui element ales, fără justificarea relevanței – 2 puncte/abordarea schematică, fără justificarea relevanței – 1 punct

Redactare – 12 puncte

− existența părților componente – introducere, cuprins, încheiere **1 punct**

– logica înlănțuirii ideilor **1 punct**

– abilităţi de analiză şi de argumentare **3 puncte**

- relaţie adecvată între idei, între idei şi argumente, formulare de judecăţi de valoare relevante – 3 puncte/relaţie parţial adecvată între idei, între idei şi argumente, formulare de judecăţi parţial relevante – 2 puncte/schematism – 1 punct

− utilizarea limbii literare (stil şi vocabular potrivite temei, claritate a enunţului, varietate a lexicului, sintaxă adecvată – 2 puncte; vocabular restrâns, monoton – 1 punct) **2 puncte**

− ortografia (0 – 1 greșeli – 2 puncte; 2 greșeli – 1 punct; 3 sau mai multe greșeli – 0 puncte) **2 puncte**

− punctuaţia (0 – 1 greșeli – 2 puncte; 2 greșeli – 1 punct; 3 sau mai multe greșeli – 0 puncte) **2 puncte**

− așezarea în pagină, lizibilitatea **1 punct**

În vederea acordării punctajului pentru redactare, eseul trebuie să aibă minimum 400 de cuvinte şi să dezvolte subiectul propus.

Propunători:
prof. Florentina Ionescu,
prof. Deniz Trifan,
Liceul Teoretic „Ovidius” din Constanța

Inspectoratul Școlar Județean Constanța

Simulare județeană - Examenul naţional de bacalaureat, Ianuarie 2023

Proba E. a)

Limba şi literatura română

Varianta 1

Filiera teoretică – Profilul umanist; Filiera vocațională – Profilul pedagogic

- **Toate subiectele sunt obligatorii. Se acordă zece puncte din oficiu.**
- **Timpul de lucru efectiv este de trei ore.**

SUBIECTUL I **(50 de puncte)**

Citeşte următorul fragment:

Eram în multe privințe foarte deosebiți unul de altul și am fost cu toate aceste buni, în mai multe rânduri chiar nedespărțiți prieteni; de aceea mi-a fost totdeauna greu să vorbesc despre dânsul, căci nu puteam s-o fac aceasta fără ca să vorbesc și despre mine însumi. Am făcut chiar și atunci când alții, care-l știu numai din auzite și din puțina lui scrisă, au spus despre dânsul ceea ce nu-i adevărat, și n-am să vorbesc nici acum despre Eminescu poetul, care trăiește, ci despre omul care a murit, sunt acum douăzeci de ani.

Mie nu mi-a fost Mihail Eminescu poet, nici, în genere, scriitor, ci om sufletește apropiat, pe urma căruia am avut multe zile de mulțumire senina, și povățuitor în cele literare. Ani de zile de-a rândul nu am publicat nimic mai-nainte de a-i fi citit și lui ceea ce am scris, căci mulțumirea mea era să-l vad pe el citind cu mulțumire cele scrise de mine. Numai de tot rar se întâmpla însă ca să-mi citească și el ceea ce scria, căci de cele mai multe ori era mâhnit când se uita în fața mea. Îmi plăcea scrisa lui, dar țineam la el și mă atingea dureros asprimea cu care îi judeca pe oameni, încât aș fi voit ca altul să spună ceea ce spunea el.

Nu se putea împăca felul de a scrie al lui cu viața pe care o avusem eu mai-nainte de a mă fi împrietenit cu dânsul.

Eminescu și eu ne-am împrietenit în iarna anului 1869 la Viena, unde ne urmam studiile universitare.[...]

El citea, înainte de toate, mult și cu o repeziciune uimitoare, nu vorbă cu vorbă, ci cuprinzând cu privirea fraze întregi. Era deci în curent și cu publicațiunile nouă și cu cărțile vechi ce se găseau pe la anticari. În același timp ținea să citească-n tignă și nu se ducea pe la bibliotecile publice. Îndată dar ce primea banii de acasă, își cumpăra cărți și timp de câteva zile nu-l mai vedea nimeni. O ducea-n cafele gătite de dânsul la mașina de spirt și-n mezeluri cumpărate-n pripă. Deși ținea foarte mult la biblioteca lui, nevoia-l silea să înceapă a vinde dintre cărțile citite pe la anticari și ajungea în cele din urma de nu mai avea nici cafea, petrecea zile întregi fără ca să mănânce și cerea câte o ,,pițulă"* mai de la unul, mai de la altul. Niciodată nu lua notițe, dar când primea banii de acasă, cel dintâi gând îi era să-și achite datoriile, și era peste putință să uite pe cineva. Eu profitam de ocaziune și mă împrumutam de la dânsul pentru ca să mă achit apoi dându-i în fiecare zi câte 40-50 creițari*.

Ioan Slavici, *Amintiri*

**pițulă*- monedă austro-ungară de zece creițari care a circulat (până în 1918) și în Transilvania și Bucovina.
**creițar*- monedă mică de argint, mai târziu de aramă, care a circulat în sudul Germaniei, în Austro-Ungaria, în Transilvania și în Bucovina până la sfârșitul secolul XIX, valorând a suta parte dintr-un fiorin.

A. Scrie pe foaia de examen, în enunțuri, răspunsul la fiecare dintre următoarele cerințe cu privire la textul dat.

1. Indică sensul din text al secvenței *numai din auzite.* **6 puncte**
2. Menționează scopul cu care Slavici îi citea lui Eminescu, utilizând informațiile din textul dat. **6 puncte**
3. Precizează, o pasiune a studentului Mihai Eminescu, justificându-ți răspunsul cu o secvență semnificativă. **6 puncte**
4. Explică motivul pentru care Mihai Eminescu era nevoit să-și vândă din cărțile sale. **6 puncte**
5. Prezintă, în 30-50 de cuvinte, o trăsătură morală a lui Mihai Eminescu, așa cum reiese din ultimul paragraf. **6 puncte**

B. Redactează un text de minimum 150 de cuvinte, în care să argumentezi dacă relațiile de prietenie bazate pe afinități culturale pot contribui sau nu la dezvoltarea personalității unui tânăr, raportându-te atât la informațiile extrase din textul dat, cât și la experiența personală sau culturală. **20 de puncte**

În redactarea textului, vei avea în vedere următoarele repere:

- formularea unei opinii față de problematica pusă în discuție, enunțarea și dezvoltarea corespunzătoare a două argumente adecvate opiniei și formularea unei concluzii pertinente; 14 puncte
- utilizarea corectă a conectorilor în argumentare , respectarea normelor limbii literare (norme de exprimare, de ortografie și de punctuație), așezarea în pagină, lizibilitatea. 6 puncte

În vederea acordării punctajului, textul trebuie să dezvolte subiectul propus.

SUBIECTUL al II-lea (10 puncte)

Comenteză textul de mai jos, în minimum 50 de cuvinte, evidențiind relația dintre ideea poetică și mijloacele artistice.

Din cerurile-albastre
Luceferi se desfac,
Zâmbind iubirii noastre
Și undele pe plac.
De glasul păsărelelor
Pe gânduri codru-i pus.
O stelelor, stelelor,
Unde v-ați dus?

În turme călătoare
Trec nourii pe ceriu,
Ce seamăn pieritoare
Duioaselor dureri.
De strălucirea florilor
E câmpul tot răpus.
O norilor, norilor,
Unde v-ați dus?

Șoptiri aeriane
Pătrund din mal în mal
Ș-a stelelor icoane
Pre fiecare val.
De ochii tăi cei plini de-amor
Aminte mi-am adus.
O stelelor, stelelor,
Unde v-ați dus?

Cum iedera se leagă
De ramuri de stejar,
Mi-a fost odată dragă
Și dragă-mi este iar.
De brațul tău cuprins cu dor
Aminte mi-am adus.
O brațelor, brațelor,
Unde v-ați dus?

Mihai Eminescu, *Din cerurile-albastre*

Notă

Pentru **conținut**, vei primi 6 puncte, iar pentru **redactare**, vei primi 4 puncte (utilizarea limbii literare- 1 punct; logica înlănțuirii ideilor- 1 punct; ortografia- 1 punct; punctuația- 1 punct).

În vederea acordării punctajului pentru redactare, răspunsul trebuie să aibă minimum 50 de cuvinte și să dezvolte subiectul propus.

SUBIECTUL al III-lea (30 de puncte)

Redactează un eseu de minimum 400 de cuvinte, în care să prezinți *relația dintre două personaje* într-o nuvelă studiată.

În elaborarea eseului, vei avea în vedere următoarele repere:

– prezentarea statutului social, psihologic, moral etc. al celor două personaje;

– evidențierea evoluției relației dintre cele două personaje, prin două episoade/secvențe comentate;

– analiza a două elemente de structură, de compoziţie şi de limbaj ale romanului interbelic studiat, semnificative pentru evoluția relației dintre personaje (de exemplu: acțiune, conflict, modalităţi de caracterizare, relaţii temporale şi spaţiale, incipit, final, tehnici narative, instanţe ale comunicării narative, perspectivă narativă, registre stilistice, limbaj etc.).

Notă

Ordinea integrării reperelor în cuprinsul eseului este la alegere.

Pentru **conținutul** eseului, vei primi **18 puncte** (câte 6 puncte pentru fiecare cerință/reper).

Pentru **redactarea** eseului, vei primi **12 puncte** (existența părților componente – introducere, cuprins, încheiere– 1 punct; logica înlănțuirii ideilor – 1 punct; abilități de analiză și de argumentare – 3 puncte; utilizarea limbii literare – 2 puncte; ortografia – 2 puncte; punctuația – 2 puncte; așezarea în pagină, lizibilitatea – 1 punct). **În vederea acordării punctajului pentru redactare, eseul trebuie să aibă minimum 400 de cuvinte și să dezvolte subiectul propus.**

Simulare județeană- Examenul naţional de bacalaureat, Ianuarie 2023

Proba E. a)

Limba şi literatura română

BAREM DE EVALUARE ŞI DE NOTARE

Varianta 1

Filiera teoretică – Profilul umanist; Filiera vocaţională – Profilul pedagogic

- **Se punctează orice formulare/modalitate de rezolvare corectă a cerinţelor.**
- **Nu se acordă fracţiuni de punct. Nu se acordă punctaje intermediare, altele decât cele precizate explicit în barem.**
- **Se acordă zece puncte din oficiu. Nota finală se calculează prin împărţirea la zece a punctajului total obţinut pentru lucrare.**

SUBIECTUL I (50 de puncte)

A. (30 de puncte)

1. indicarea sensului din text al secvenței date (de exemplu: Secvența are sensul de *zvon.*) – 4 puncte; formularea răspunsului în enunț – 1 punct; corectitudinea exprimării, respectarea normelor de ortografie și de punctuație – 1 punct **6 puncte**

2. menționarea scopului cu care Slavici îi citea lui Eminescu (de exemplu: îi oferea îndrumare pentru activitatea sa literară etc.)– 4 puncte; formularea răspunsului în enunț – 1 punct; corectitudinea exprimării, respectarea normelor de ortografie și de punctuație – 1 punct **6 puncte**

3. precizarea unei pasiuni a studentului Mihai Eminescu (de exemplu: lectura stăruitoare)– 2 puncte; justificarea răspunsului cu o secvență semnificativă din text (de exemplu: *El citea cuprinzând cu privirea fraze întregi*.) – 2 puncte; formularea răspunsului în enunț – 1 punct; corectitudinea exprimării, respectarea normelor de ortografie și de punctuație – 1 punct **6 puncte**

4. explicarea motivului pentru care Mihai Eminescu era nevoit să-și vândă din cărțile sale (de exemplu: plata datoriilor etc.) – 4 puncte; formularea răspunsului în enunț – 1 punct; corectitudinea exprimării, respectarea normelor de ortografie și de punctuație – 1 punct **6 puncte**

5. prezentarea unei trăsături morale a lui Mihai Eminescu, așa cum reiese din ultimul paragraf (de exemplu: onestitate, determinare, ingeniozitate etc.): numirea atitudinii – 2 puncte; prezentare adecvată şi nuanţată – 2 puncte/încercare de prezentare – 1 punct **4 puncte**

– respectarea precizării privind numărul de cuvinte – 1 punct; corectitudinea exprimării, respectarea normelor de ortografie și de punctuație – 1 punct **2 puncte**

B. (20 de puncte)

– formularea unei opinii față de problematica pusă în discuție **1 punct**

– câte 2 puncte pentru enunţarea oricăror două argumente adecvate opiniei formulate: enunțare clară, în concordanță cu opinia formulată – 2 p.; încercare de enunțare – 1 p.

2 x 2 puncte = 4 puncte

– câte 2 puncte pentru dezvoltarea corespunzătoare a fiecăruia dintre cele două argumente enunţate: dezvoltare clară, nuanţată – 2 p.; încercare de dezvoltare, schematism – 1 p.

2 x 2 puncte = 4 puncte

– valorificarea textului în dezvoltarea oricărui argument – 3 p./simpla citare a unor secvențe din text – 1 p.; raportarea la experiența personală sau culturală în dezvoltarea oricărui argument – 1 p.

3 puncte + 1 punct = 4 puncte

– formularea unei concluzii pertinente **1 punct**

– utilizarea corectă a conectorilor în argumentare: utilizare adecvată – 2 p.; utilizare parţial adecvată – 1 p. **2 puncte**

– respectarea normelor limbii literare (0 –1 greşeli lexicale sau morfo-sintactice – 1 p.; 2 sau mai multe greşeli – 0 p.) **1 punct**

– respectarea normelor de ortografie şi de punctuaţie (0 –1 greşeli ortografice şi de punctuaţie – 1 p.; 2 sau mai multe greșeli – 0 p.) **1 punct**

– așezarea în pagină, lizibilitatea **1 punct**

– respectarea precizării privind numărul minim de cuvinte **1 punct**

În vederea acordării punctajului pentru redactare, textul trebuie să aibă minimum 150 de cuvinte şi să dezvolte subiectul propus.

SUBIECTUL al II-lea (10 puncte)

Conținut – 6 puncte

– comentarea textului dat, evidențiind relația dintre ideea poetică și mijloacele artistice

- numirea ideii poetice – 2 puncte
- comentarea adecvată și nuanțată, prin evidențierea relației dintre ideea poetică identificată și mijloacele artistice – 4 puncte/comentarea textului, prin evidențierea ezitantă a relației dintre ideea poetică identificată și mijloacele artistice – 2 puncte/simpla precizare a unor mijloace artistice – 1 punct

Redactare – 4 puncte

– utilizarea limbii literare – 1 punct; logica înlănțuirii ideilor – 1 punct; ortografia – 1 punct (0 – 1 greşeli – 1 punct; 2 sau mai multe greșeli – 0 puncte); punctuaţia – 1 punct (0 – 1 greşeli – 1 punct; 2 sau mai multe greșeli – 0 puncte)

În vederea acordării punctajului pentru redactare, răspunsul trebuie să aibă minimum 50 de cuvinte şi să dezvolte subiectul propus.

SUBIECTUL al III-lea (30 de puncte)

Conţinut – 18 puncte

– prezentarea statutului social, psihologic, moral etc. al fiecăruia dintre cele două personaje **2 x 3 puncte = 6 puncte**

- prezentare clară, nuanțată – 3 puncte
- schematism în prezentarea statutului personajului – 1 punct

– evidențierea evoluției relației dintre cele două personaje, prin referire la două episoade/ secvențe comentate **6 puncte**

- prezentarea evoluției relației dintre personaje – 2 puncte
- ilustrarea evoluției relației dintre personaje, prin oricare două episoade/secvențe comentate – 2 puncte + 2 puncte; simpla numire a unor episoade/secvenţe sau tendinţa de rezumare – 1 punct + 1 punct

− câte 3 puncte pentru analiza oricăror două elemente de structură, de compoziție şi de limbaj ale nuvelei studiate, semnificative pentru evoluția relației dintre cele două personaje **2 x 3 puncte = 6 puncte**

- analiza fiecărui element ales, justificând relevanța acestuia pentru evoluția relației dintre personaje – 3 puncte
- analiza fiecărui element ales, fără justificarea relevanței pentru evoluția relației dintre personaje – 2 puncte
- abordarea schematică, fără justificarea relevanței – 1 punct

Redactare – 12 puncte

− existența părților componente – introducere, cuprins, încheiere **1 punct**

– logica înlănțuirii ideilor **1 punct**

– abilităţi de analiză şi de argumentare **3 puncte**

- relaţie adecvată între idei, între idei şi argumente, formulare de judecăţi de valoare relevante – 3 puncte
- relaţie parţial adecvată între idei, între idei şi argumente, formulare de judecăţi parţial relevante – 2 puncte
- schematism – 1 punct

− utilizarea limbii literare (stil şi vocabular potrivite temei, claritate a enunţului, varietate a lexicului, sintaxă adecvată – 2 puncte; vocabular restrâns, monoton – 1 punct) **2 puncte**

− ortografia (0 – 1 greșeli – 2 puncte; 2 greșeli – 1 punct; 3 sau mai multe greșeli – 0 puncte) **2 puncte**

− punctuaţia (0 – 1 greșeli – 2 puncte; 2 greșeli – 1 punct; 3 sau mai multe greșeli – 0 puncte)

2 puncte

− așezarea în pagină, lizibilitatea **1 punct**

În vederea acordării punctajului pentru redactare, eseul trebuie să aibă minimum 400 de cuvinte şi să dezvolte subiectul propus.

Propunător:
Prof. dr. Raluca Grigore-Bodeanu
Liceul Teoretic Murfatlar

Inspectoratul Școlar Județean Constanța

Simulare județeană - Examenul naţional de bacalaureat, ianuarie 2023

Proba E. a)

Limba şi literatura română

Filiera teoretică – Profilul umanist; Filiera vocaţională – Profilul pedagogic

Varianta 2

- **Toate subiectele sunt obligatorii. Se acordă zece puncte din oficiu.**
- **Timpul de lucru efectiv este de trei ore.**

SUBIECTUL I **(50 de puncte)**

Citeşte următorul fragment:

Miercuri, 1 iulie [1936]

Duminică și luni am fost la Brăila, unde seria mea sărbătorea zece ani de la bacalaureat. După 14 luni de absență, am regăsit Brăila fără surpriză. Neschimbată și admirabilă prin tăcere, prin simplicitate. Senzația curioasă de a locui acolo la hotel. Camera mea – „Hotel Francez" – dădea spre Strada Polonă. Sfântul Petru exact în fața ferestrei mele, la capătul străzii.

La liceu am fost mai emoționat decât m-aș fi așteptat. M-am așezat în bancă – ultima bancă din clasa a VIII-a – asaltat de amintiri. La dreapta mea, locul lui Ficu, gol.

Goraș a strigat catalogul și noi răspundeam pe rând – „prezent". Din când în când, se auzea un „absent" și, de câteva ori, „mort". Sunt patru morți.

Pe urmă a urmat un lucru uluitor: discursul lui Goraș. Ar merita transcris în întregime, cuvânt cu cuvânt. Cred că n-aș putea însă. Încerc oricum să-l reconstitui.

„Domnilor, între catedră și clasă, între profesori și elevi există totdeauna neînțelegeri – unele dintre ele foarte dureroase –, dar aș vrea să credeți că ele nu lasă în sufletul profesorilor mai puține urme, mai puține regrete (...). Iată, eu port de zece ani o amintire de care am suferit foarte mult și de care sunt bucuros că mă pot elibera astăzi, mărturisind-o.

Ea privește pe unul din cei mai străluciți din seria dvs. Mă gândesc la Hechter. Era în clasa a VII-a. Luase un premiu la limba română. La serbarea de fine de an– nici azi nu-mi pot da seama cum s-a întâmplat-, când să împart premiile, pe el am uitat să-l strig. Era cald, eram obosit, eram prins de nenumărate griji – și o astfel de greșeală era poate explicabilă. Tot ce pot spune este că nu era intenționată. După lăsarea cortinei mi-am adus aminte și l-am căutat pe Hechter. El mi-a spus un cuvânt care m-a enervat, și atunci eu i-am replicat foarte aspru. Am regretat pe loc. Mi-am dat pe loc seama că greșesc. Era însă prea târziu. Vreau să-i spun astăzi, în fața dvs, a tuturor, cât am suferit pentru nedreptatea ce i-am făcut-o atunci. Îl asigur că n-am așteptat să treacă atâția ani pentru a-mi aduce aminte. Nu drumul strălucit pe care l-a făcut de atunci în viață, nu succesele lui atât de frumoase în literatură mă fac să-i vorbesc astfel. Eu din primul moment am fost îndurerat. Aș fi vrut să-i cer mai din timp scuze. Nu s-a putut. N-am putut. O dată am încercat, dar mi-am dat seama că e foarte greu. Astăzi o fac și, vă spun, sunt fericit că o pot face în fața colegilor săi. Dacă se poate, va ierta și va înțelege."

Eram copleșit. Îmi dăduseră lacrimi și tremuram cu totul. I-am răspuns cu glasul stins o sumă de lucruri, prost spuse:

- Nu cunosc, d-le director, n-am cunoscut până azi pe nimeni în stare să facă ce ați făcut dvs, acum.

Într-adevăr. Gestul mi se pare – omenește vorbind – extraordinar.

Mihail Sebastian, *Jurnal, 1935-1944*

A. Scrie pe foaia de examen, în enunțuri, răspunsul la fiecare dintre următoarele cerinţe cu privire la textul dat.

1. Indică sensul din text al secvenței *pe loc*. **6 puncte**

2. Menționează scopul deplasării autorului la Brăila, așa cum rezultă din primul paragraf al fragmentului. **6 puncte**
3. Precizează starea autorului determinată de revederea Brăilei, justificându-ți răspunsul cu o secvență semnificativă din text. **6 puncte**
4. Explică motivul pentru care directorul Goraș regretă o situație din trecut. **6 puncte**
5. Prezintă, în 30 - 50 de cuvinte, reacția autorului la discursul directorului Goraș, așa cum reiese din textul dat. **6 puncte**

B. Redactează un text de minimum 150 de cuvinte, în care să argumentezi dacă revederile periodice influențează sau nu relația profesor-elev, raportându-te atât la informațiile din fragmentul extras din *Jurnal, 1935-1944*, de Mihail Sebastian, cât și la experiența personală sau culturală. **20 de puncte**

În redactarea textului, vei avea în vedere următoarele repere:
– formularea unei opinii faţă de problematica pusă în discuţie, enunţarea şi dezvoltarea corespunzătoare a două argumente adecvate opiniei și formularea unei concluzii pertinente; 14 puncte
– utilizarea corectă a conectorilor în argumentare, respectarea normelor limbii literare (norme de exprimare, de ortografie și de punctuație), aşezarea în pagină, lizibilitatea. 6 puncte

În vederea acordării punctajului pentru redactare, textul trebuie să aibă minimum 150 de cuvinte şi să dezvolte subiectul propus.

SUBIECTUL al II-lea (10 puncte)

Prezintă, în minimum 50 de cuvinte, rolul notațiilor autorului din fragmentul de mai jos.

ACTUL I

O mare încăpere bătrânească. În dreapta-fund, scară ce duce în etaj. Sub scară, o uşă laterală. În stânga, plan-coupé, uşă mare ce dă în grădină. Masă rotundă, un bufet demodat, cadre pe pereţi. Interior bătrânesc de oameni bogaţi. La ridicarea cortinei, Aneta, Zoia, Lena joacă cărţi.

ZOIA: Ce faci, ţaţă, că ai adormit cu cărţile în mână?
ANETA: Nu bat. Te uiţi la mine să bat. Uite, nu bat. Cu ce să bat?
ZOIA: N-ai asul?
ANETA: N-am.
ZOIA: Mă mir.
ANETA: Dar ce, m-ai văzut că mă dau aşii afară din casă?
ZOIA: (Lenei): Tu ce faci, Leno?
LENA: Ce să fac? Aştept.
ZOIA: Atunci bat eu.
ANETA: (cu necaz): Aşa te-am pomenit. (Lenei.). Avea mâna plină de atale şi mă intreba pe mine dacă am asu. (Apăsat.) Merg şi eu.

Alexandru Kiriţescu, *Gaiţele*

* *plan-coupé* – plan tăiat
* *atale* – atuuri, cărți de joc (sau culoare) cu valoarea cea mai mare

Notă
Pentru **conținut**, vei primi 6 puncte, iar pentru **redactare**, vei primi 4 puncte (utilizarea limbii literare – 1 punct; logica înlănțuirii ideilor – 1 punct; ortografia – 1 punct; punctuaţia – 1 punct).
În vederea acordării punctajului pentru redactare, răspunsul trebuie să aibă minimum 50 de cuvinte şi să dezvolte subiectul propus.

SUBIECTUL al III-lea **(30 de puncte)**

Redactează un eseu de minimum 400 de cuvinte, în care să prezinți *particularități de construcție a unui personaj* într-un text narativ studiat*, aparţinând* lui Ioan Slavici.

În elaborarea eseului, vei avea în vedere următoarele repere:
– prezentarea statutului social, psihologic, moral al personajului ales;
– evidențierea unei trăsături a personajului ales, prin două episoade/secvențe comentate;
– analiza a două elemente de structură, de compoziție și/sau de limbaj ale textului narativ studiat, semnificative pentru construcția personajului ales (de exemplu: acțiune, conflict, modalități de caracterizare, relații temporale și spațiale, incipit, final, tehnici narative, instanțe ale comunicării narative, registre stilistice, limbaj etc.).

Notă
Ordinea integrării reperelor în cuprinsul eseului este la alegere.
Pentru **conţinutul** eseului, vei primi **18 puncte** (câte 6 puncte pentru fiecare cerinţă/reper).
Pentru **redactarea** eseului, vei primi **12 puncte** (existența părților componente – introducere, cuprins, încheiere – 1 punct; logica înlănțuirii ideilor – 1 punct; abilități de analiză și de argumentare – 3 puncte; utilizarea limbii literare – 2 puncte; ortografia – 2 puncte; punctuaţia – 2 puncte; așezarea în pagină, lizibilitatea – 1 punct).

În vederea acordării punctajului pentru redactare, eseul trebuie să aibă minimum 400 de cuvinte şi să dezvolte subiectul propus.

Simulare județeană- Examenul naţional de bacalaureat, Ianuarie 2023

Proba E. a)

Limba şi literatura română

BAREM DE EVALUARE ŞI DE NOTARE

Varianta 2

Filiera teoretică – Profilul umanist; Filiera vocaţională – Profilul pedagogic

- **Se punctează orice modalitate de rezolvare corectă a cerinţelor.**
- **Nu se acordă punctaje intermediare, altele decât cele precizate explicit în barem. Nu se acordă fracţiuni de punct.**
- **Se acordă zece puncte din oficiu. Nota finală se calculează prin împărţirea la zece a punctajului total obţinut pentru lucrare.**

SUBIECTUL I (50 de puncte)

A. (30 de puncte)

1. indicarea sensului din text al secvenței date (de exemplu: Secvența are sensul de *imediat/ îndată*.) - 4 puncte; formularea răspunsului în enunț - 1 punct; corectitudinea exprimării, respectarea normelor de ortografie și de punctuație - 1 punct **6 puncte**

2. menționarea scopului deplasării autorului la Brăila, așa cum rezultă din primul paragraf al fragmentului (de exemplu: *Seria lui sărbătorea zece ani de la bacalaureat*.) - 4 puncte; formularea răspunsului în enunț - 1 punct; corectitudinea exprimării, respectarea normelor de ortografie și de punctuație - 1 punct **6 puncte**

3. precizarea stării autorului determinate de revederea Brăilei (de exemplu: *fără surpriză, lipsit de surprindere*) - 2 puncte; justificarea răspunsului cu o secvență semnificativă din text (*După 14 luni de absență, am regăsit Brăila fără surpriză*.) - 2 puncte; formularea răspunsului în enunț - 1 punct; corectitudinea exprimării, respectarea normelor de ortografie și de punctuație - 1 punct **6 puncte**

4. explicarea motivului pentru care directorul Goraș *regretă* o situație din trecut (de exemplu: *Directorul Goraș regretă momentul în care i-a făcut o nedreptate elevului Hechter, prin omiterea strigării acestuia la festivitatea de acordarea a premiilor, de la sfârșitul anului școlar.*) - 4 puncte/încercare de explicare – 2 puncte; formularea răspunsului în enunț - 1 punct; corectitudinea exprimării, respectarea normelor de ortografie și de punctuație - 1 punct **6 puncte**

5. prezentarea reacției autorului la discursul directorului Goraș (de exemplu: *uimire/ copleșire/apreciere a discursului directorului, etc.*) - 2 puncte; prezentare adecvată și nuanțată - 2 puncte/încercare de prezentare - 1 punct **4 puncte**

- respectarea precizării privind numărul de cuvinte - 1 punct; corectitudinea exprimării, respectarea normelor de ortografie și de punctuație - 1 punct **2 puncte**

B. (20 de puncte)

– formularea unei opinii față de problematica pusă în discuție **1 punct**

– câte 2 puncte pentru enunţarea oricăror două argumente adecvate opiniei formulate: enunțare clară, în concordanță cu opinia formulată – 2 p.; încercare de enunțare – 1 p.

2 x 2 puncte = 4 puncte

– câte 2 puncte pentru dezvoltarea corespunzătoare a fiecăruia dintre cele două argumente enunţate: dezvoltare clară, nuanţată – 2 p.; încercare de dezvoltare, schematism – 1 p.

2 x 2 puncte = 4 puncte

– raportarea la text în dezvoltarea oricărui argument – 3 p./simpla citare a unor secvențe din text – 1 p.; **3 puncte**

– raportarea la experiența personală sau culturală în dezvoltarea oricărui argument **1 punct**

– formularea unei concluzii pertinente **1 punct**

– utilizarea corectă a conectorilor în argumentare: utilizare adecvată – 2 p.; utilizare parţial adecvată – 1 p. **2 puncte**

– respectarea normelor limbii literare (0–1 greşeli lexicale sau morfo-sintactice – 1 p.; 2 sau mai multe greşeli – 0 p.) **1 punct**

– respectarea normelor de ortografie şi de punctuaţie (0–1 greşeli ortografice şi de punctuaţie – 1 p.; 2 sau mai multe greșeli – 0 p.) **1 punct**

– așezarea în pagină, lizibilitatea **1 punct**

– respectarea precizării privind numărul minim de cuvinte **1 punct**

În vederea acordării punctajului pentru redactare, textul trebuie să aibă minimum 150 de cuvinte şi să dezvolte subiectul propus.

SUBIECTUL al II-lea (10 puncte)

Conținut - 6 puncte

– prezentarea rolului notațiilor autorului în fragmentul dat

- prezentare adecvată și nuanțată, prin evidențierea rolului notațiilor autorului (caracterizare a personajului, precizarea unor detalii scenografice, precizări de coordonate temporale sau spațiale etc.) – 6 puncte/prezentare ezitantă a rolului notațiilor autorului – 3 puncte/simpla precizare a rolului notațiilor autorului – 1 punct

Redactare - 4 puncte

- utilizarea limbii literare - 1 punct, logica înlănțuirii ideilor - 1 punct; ortografia - 1 punct (0-1 greșeli - 1 punct, 2 sau mai multe greșeli - 0 puncte); punctuația - 1 punct (0-1 greșeli - 1 punct, 2 sau mai multe greșeli - 0 puncte)

În vederea acordării punctajului pentru redactare, textul trebuie să aibă minimum 50 de cuvinte şi să dezvolte subiectul propus.

SUBIECTUL al III-lea (30 de puncte)

Conţinut – 18 puncte

– prezentarea statutului social, psihologic, moral, etc. al personajului ales **6 puncte**

- prezentare adecvată şi nuanţată – 6 puncte/prezentare ezitantă – 3 puncte/prezentare schematică sau superficială – 1 punct

– evidenţierea unei trăsături a personajului ales prin două episoade/secvenţe comentate **6 puncte**

- menţionarea oricărei trăsături a personajului ales – 2 puncte
- ilustrarea trăsăturii menţionate prin două episoade/secvenţe comentate – 2 puncte + 2 puncte; simpla numire a unor episoade/secvenţe sau tendinţa de rezumare – 1 punct + 1 punct

− câte 3 puncte pentru analiza oricăror două elemente de structură, de compoziție şi de limbaj ale textului narativ studiat, semnificative pentru construcția personajului ales **2 x 3 puncte = 6 puncte**

- analiza fiecărui element ales, justificând relevanța acestuia pentru construcția personajului – 3 puncte/analiza fiecărui element ales, fără justificarea relevanței pentru construcția personajului – 2 puncte/abordarea schematică, fără justificarea relevanței – 1 punct

Redactare – 12 puncte

− existența părților componente – introducere, cuprins, încheiere **1 punct**

– logica înlănțuirii ideilor **1 punct**

– abilităţi de analiză şi de argumentare **3 puncte**

- relaţie adecvată între idei, între idei şi argumente, formulare de judecăţi de valoare relevante – 3 puncte/relaţie parţial adecvată între idei, între idei şi argumente, formulare de judecăţi parţial relevante – 2 puncte/schematism – 1 punct

− utilizarea limbii literare (stil şi vocabular potrivite temei, claritate a enunţului, varietate a lexicului, sintaxă adecvată – 2 puncte; vocabular restrâns, monoton – 1 punct) **2 puncte**

− ortografia (0–1 greșeli – 2 p.; 2 greșeli – 1 p.; 3 sau mai multe greșeli – 0 p.) **2 puncte**

− punctuaţia (0–1 greșeli – 2 p.; 2 greșeli – 1 p.; 3 sau mai multe greșeli – 0 p. **2 puncte**

− așezarea în pagină, lizibilitatea **1 punct**

În vederea acordării punctajului pentru redactare, eseul trebuie să aibă minimum 400 de cuvinte şi să dezvolte subiectul propus.

Propunători:
prof. dr. Nicoleta Rotaru – Terteleac,
Colegiul Tehnic Energetic din Constanța
prof. dr. Laura Ududec,
Liceul Teoretic „Decebal” din Constanța

Simulare județeană - Examenul naţional de bacalaureat, Ianuarie 2023
Proba E. a)
Limba şi literatura română

Varianta 3

Filiera teoretică – Profilul umanist; Filiera vocațională – Profilul pedagogic

- **Toate subiectele sunt obligatorii. Se acordă zece puncte din oficiu.**
- **Timpul de lucru efectiv este de trei ore.**

SUBIECTUL I **(50 de puncte)**

Citeşte următorul fragment:

[Paris,] 8 sept. 1946

Iubiţi părinţi,

Vă răspund cu ceva întârziere fiindcă am fost plecat la ţară la un prieten, doctor francez, unde am trăit foarte bine. Numai timpul a fost urât: aici plouă de trei luni (poate aşa se explică seceta din ţară). Viaţa aici s-a normalizat. Nu e ce-a fost înainte de război, dar totuşi se apropie progresiv–şi într-un an va fi chiar prosperitate. Pe piaţă se găsesc fructe de tot felul, la preţuri ieftine, de asemenea multe legume şi carne. Eu continui să mănânc la un restaurant studenţesc (25 fr. masa), de care sunt foarte mulţumit. În genere mă descurc bine. Nu trebuie să fiţi îngrijoraţi de mine. Deşi n-am spirit practic, am început să văd lucrurile aşa cum sunt şi experienţa şi lipsa de iluzii m-au făcut mai adaptabil şi mai conciliant. Acest prieten mi-a dat bani şi sper că va continua să-mi dea încă. E un om generos care în plus mă invită foarte des la masă cu lume bună. Singurul contraserviciu [pe] care mi-l cere e să susţin conversaţia, unde cred că sunt realmente priceput. Dacă eram tăcut din fire, muream de mult de foame. Cu sănătatea o duc destul de bine: sufăr mult mai puţin de nervi, numai din când în când mă mai plictiseşte reumatismul şi aceasta din cauză că Parisul e foarte umed.

Printre delegaţii români la Conferinţă am întâlnit câţiva prieteni, unii chiar importanţi. Am putut astfel să am veşti despre multă lume şi despre mersul treburilor la noi. Eu continui să mă ocup de limba engleză, în care am făcut mari progrese, între altele iau lecţii de conversaţie cu o englezoaică bătrână şi nebună şi care nu-mi ia aproape nimic, fiindcă pare a ţine mult la mine.

E. Cioran, *Scrisori către cei de-acasă*

**scripcar* – (reg.) lăutar care cântă vioară

A. Scrie pe foaia de examen, în enunțuri, răspunsul la fiecare dintre următoarele cerinţe cu privire la textul dat.

1. Indică sensul din text al secvenței *am făcut progrese.* **6 puncte**
2. Menționează anul redactării scrisorii, utilizând informaţiile din textul dat. **6 puncte**
3. Precizează care este contraserviciul pe care i-l cere autorului scrisorii prietenul său, justificându-ți răspunsul cu o secvență semnificativă din textul dat. **6 puncte**
4. Explică motivul pentru care autorul scrisorii reușește să obțină informații despre situația existentă din țara sa. **6 puncte**
5. Prezintă, în 30 – 50 de cuvinte, o trăsătură morală a autorului scrisorii, așa cum reiese din textul dat. **6 puncte**

B. Redactează un text de minimum 150 de cuvinte, în care să argumentezi dacă rolul experienței culturale este util în facilitarea relațiilor intreumane, raportându-te atât la informațiile din fragmentul extras din volumul *Scrisori către cei de-acasă* de E.Cioran, cât și la experiența personală sau culturală. **20 de puncte**

În redactarea textului, vei avea în vedere următoarele repere:

– formularea unei opinii faţă de problematica pusă în discuţie, enunţarea şi dezvoltarea corespunzătoare a două argumente adecvate opiniei și formularea unei concluzii pertinente; 14 puncte

– utilizarea corectă a conectorilor în argumentare, respectarea normelor limbii literare (norme de exprimare, de ortografie și de punctuație), aşezarea în pagină, lizibilitatea, respectarea precizării privind numărul minim de cuvinte. 6 puncte

În vederea acordării punctajului, textul trebuie să dezvolte subiectul propus.

SUBIECTUL al II-lea (10 puncte)

Prezintă, în minimum 50 de cuvinte, rolul notațiilor autorului în următorul fragment:

SCENA ÎNTÂI

Odaie de primire la pictorul Grozea

După șase luni. Odaie simpatică, respirând mult modernism burghez stilizat. Ușă în stânga, în camera Anișoarei; două uși în dreapta; cea de-a doua duce în atelierul lui Grozea. O deschizătură largă în fund spre o verandă închisă, cu două trepte largi. În verandă mai multe flori decât mobilă. Perdele grele, pe jumătate trase, despart cele două încăperi. O sofa, mescioare, fotolii, scaune etc. Tablouri și covoare.
Soare. Lumină vie.

GROZEA *(continuând o convorbire de mult începută; cu însuflețire)*: Da, dragul meu...Sunt fericit! Foarte fericit!...Anișoara mea e femeia cea mai delicioasă de sub soare...
TULBURE *(rece)*: Mhm...Se poate...Unii răutăcioși spun chiar că de când te-ai însurat ai început să ai talent?!
GROZEA: Da, de când iubesc cu adevărat!...Anișoara e iubirea personificată, iar iubirea e arta...

Liviu Rebreanu, *Cadrilul*

Notă

Pentru **conținut**, vei primi 6 puncte, iar pentru **redactare**, vei primi 4 puncte (utilizarea limbii literare – 1 punct; logica înlănțuirii ideilor – 1 punct; ortografia – 1 punct; punctuaţia – 1 punct).

În vederea acordării punctajului pentru redactare, răspunsul trebuie să aibă minimum 50 de cuvinte şi să dezvolte subiectul propus.

SUBIECTUL al III-lea (30 de puncte)

Redactează un eseu de minimum 400 de cuvinte, în care să prezinți *particularități de construcție a unui personaj dintr-un text narativ studiat*, aparținând lui Ioan Slavici.

În elaborarea eseului, vei avea în vedere următoarele repere:
– prezentarea statutului social, psihologic, moral etc. al personajului ales;
– evidențierea unei trăsături a personajului ales, prin două episoade/secvențe comentate;
– analiza a două elemente de structură, de compoziție și/sau de limbaj, semnificative pentru textul narativ studiat (de exemplu: acțiune, conflict, modalități de caracterizare, relații temporale și spațiale, incipit, final, tehnici narative, instanțe ale comunicării narative, perspectivă narativă, registre stilistice, limbaj etc.).

Notă

Ordinea integrării reperelor în cuprinsul eseului este la alegere.
Pentru **conţinutul** eseului, vei primi **18 puncte** (câte 6 puncte pentru fiecare cerinţă/reper).
Pentru **redactarea** eseului, vei primi **12 puncte** (existența părților componente – introducere, cuprins, încheiere - 1 punct; logica înlănțuirii ideilor – 1 punct; abilități de analiză și de argumentare – 3 puncte; utilizarea limbii literare – 2 puncte; ortografia – 2 puncte; punctuaţia – 2 puncte; așezarea în pagină, lizibilitatea – 1 punct).

În vederea acordării punctajului pentru redactare, eseul trebuie să aibă minimum 400 de cuvinte şi să dezvolte subiectul propus.

Simulare județeană - Examenul național de bacalaureat, lanuarie 2023

Proba E. a)

Limba şi literatura română

BAREM DE EVALUARE ŞI DE NOTARE **Varianta 3**

Filiera teoretică – Profilul umanist; Filiera vocațională – Profilul pedagogic

- **Se punctează orice formulare/modalitate de rezolvare corectă a cerințelor.**

- **Nu se acordă punctaje intermediare, altele decât cele precizate explicit în barem. Nu se acordă fracțiuni de punct.**
- **Se acordă zece puncte din oficiu. Nota finală se calculează prin împărțirea la zece a punctajului total obținut pentru lucrare.**

SUBIECTUL I **(50 de puncte)**

A. (30 de puncte)

1. indicarea sensului din text al secvenței date (de exemplu: Sensul secvenței este *am progresat/am evoluat.*) – 4 puncte; formularea răspunsului în enunț – 1 punct; corectitudinea exprimării, respectarea normelor de ortografie și de punctuație – 1 punct **6 puncte**
2. menționarea anului redactării scrisorii (1946) – 4 puncte; formularea răspunsului în enunț – 1punct; corectitudinea exprimării, respectarea normelor de ortografie și de punctuație – 1 punct **6 puncte**
3. precizarea contraserviciului pe care i-l cere autorului scrisorii prietenul său (de exemplu: menținerea dialogului etc.) – 2 puncte; justificarea răspunsului cu o secvență semnificativă din text (*Singurul contraserviciu [pe] care mi-l cere e să susțin conversația.*) – 2 puncte; formularea răspunsului în enunț – 1 punct; corectitudinea exprimării, respectarea normelor de ortografie și de punctuație – 1 punct **6 puncte**
4. explicarea motivului pentru care autorul scrisorii reușește să obțină informații despre situația existentă din țara sa (de exemplu: participarea la Conferință, prilej cu care interacționează cu delegați români etc.): explicare nuanțată – 4 puncte/încercare de explicare – 2 puncte; formularea răspunsului în enunț – 1 punct; corectitudinea exprimării, respectarea normelor de ortografie și de punctuație – 1 punct **6 puncte**
5. prezentarea unei trăsături a autorului scrisorii, așa cum reiese din textul dat (de exemplu: adaptabilitate/ spirit conciliant etc..): prezentare adecvată și nuanțată – 4 puncte/abordare schematică, ezitantă – 2 puncte/încercare de prezentare – 1 punct **4 puncte**

– respectarea precizării privind numărul de cuvinte – 1 punct; corectitudinea exprimării, respectarea normelor de ortografie și de punctuație – 1 punct **2 puncte**

B. (20 de puncte)

– formularea unei opinii față de problematica pusă în discuție **1 punct**

– câte 2 puncte pentru enunţarea oricăror două argumente adecvate opiniei formulate: enunțare clară, în concordanță cu opinia formulată – 2 p.; încercare de enunțare – 1 p. **2 x 2 puncte = 4 puncte**

– câte 2 puncte pentru dezvoltarea corespunzătoare a fiecăruia dintre cele două argumente enunţate: dezvoltare clară, nuanţată – 2 p.; încercare de dezvoltare, schematism – 1 p. **2 x 2 puncte = 4 puncte**

– valorificarea textului în dezvoltarea oricărui argument – 3 p./simpla citare a unor secvențe din text – 1 p.; raportarea la experiența personală sau culturală în dezvoltarea oricărui argument – 1 p. **3 puncte + 1 punct = 4 puncte**

– formularea unei concluzii pertinente **1 punct**

– utilizarea corectă a conectorilor în argumentare: utilizare adecvată – 2 p.; utilizare parţial adecvată – 1 p. **2 puncte**

– respectarea normelor limbii literare (0 – 1 greşeli lexicale sau morfo-sintactice – 1 p.; 2 sau mai multe greşeli – 0 p.) **1 punct**

– respectarea normelor de ortografie şi de punctuaţie (0 –1 greşeli – 1 p.; 2 sau mai multe greșeli – 0 p.) **1 punct**

– așezarea în pagină, lizibilitatea **1 punct**

– respectarea precizării privind numărul minim de cuvinte **1 punct**

În vederea acordării punctajului, textul trebuie să dezvolte subiectul propus.

SUBIECTUL al II-lea **(10 puncte)**

Conținut – 6 puncte

– prezentarea rolului notațiilor autorului (de exemplu: prezentarea decorului scenic, caracterizarea personajelor, mișcarea scenică, atitudine, menționare a coordonatelor temporale sau spațiale etc.) - 6 puncte/prezentare ezitantă a rolului notațiilor autorului - 3 puncte/simpla prezentare a rolului notațiilor autorului - 1 punct

Redactare – 4 puncte

– utilizarea limbii literare – 1 punct; logica înlănțuirii ideilor – 1 punct; ortografia – 1 punct (0 – 1 greşeli – 1 punct; 2 sau mai multe greșeli – 0 puncte); punctuaţia – 1 punct (0 – 1 greşeli – 1 punct; 2 sau mai multe greșeli – 0 puncte)

În vederea acordării punctajului pentru redactare, răspunsul trebuie să aibă minimum 50 de cuvinte şi să dezvolte subiectul propus.

SUBIECTUL al III-lea **(30 de puncte)**

Conţinut – 18 puncte

– prezentarea statutului social, psihologic, moral etc. al personajului ales **6 puncte**

- prezentare adecvată și nuanțată – 6 puncte
- prezentare ezitantă – 3 puncte
- prezentare schematică sau superficială – 1 punct

– evidențierea unei trăsături a personajului ales prin două episoade/secvențe comentate **6 puncte**

- menționarea oricărei trăsături a personajului ales – 2 puncte;
- ilustrarea trăsăturii menționate prin două episoade/secvențe comentate – 2 puncte + 2 puncte; simpla numire a unor episoade/secvențe sau tendința de rezumare – 1 punct + 1 punct)

− câte 3 puncte pentru analiza oricăror două elemente de structură, de compoziție şi/sau de limbaj, semnificative pentru construcția personajului ales **2 x 3 puncte = 6 puncte**

- analiza fiecărui element ales, justificând relevanța acestuia pentru construcția personajului – 3 puncte/ analiza fiecărui element ales, fără justificarea relevanței – 2 puncte/abordarea schematică, fără justificarea relevanței – 1 punct

Redactare – 12 puncte

− existența părților componente – introducere, cuprins, încheiere **1 punct**

– logica înlănțuirii ideilor **1 punct**

– abilităţi de analiză şi de argumentare **3 puncte**

- relaţie adecvată între idei, între idei şi argumente, formulare de judecăţi de valoare relevante – 3 puncte/relaţie parţial adecvată între idei, între idei şi argumente, formulare de judecăţi parţial relevante – 2 puncte/schematism – 1 punct

− utilizarea limbii literare (stil şi vocabular potrivite temei, claritate a enunţului, varietate a lexicului, sintaxă adecvată – 2 puncte; vocabular restrâns, monoton – 1 punct) **2 puncte**

− ortografia (0 – 1 greșeli – 2 puncte; 2 greșeli – 1 punct; 3 sau mai multe greșeli – 0 puncte) **2 puncte**

− punctuaţia (0 – 1 greșeli – 2 puncte; 2 greșeli – 1 punct; 3 sau mai multe greșeli – 0 puncte) **2 puncte**

− așezarea în pagină, lizibilitatea **1 punct**

În vederea acordării punctajului pentru redactare, eseul trebuie să aibă minimum 400 de cuvinte şi să dezvolte subiectul propus.

Propunători:
prof. Florentina Ionescu,
prof. Deniz Trifan,
Liceul Teoretic „Ovidius” din Constanța

Simulare județeană - Examenul național de bacalaureat, ianuarie 2023
Proba E.c)
Matematică *M_mate-info*

Varianta 1

Filiera teoretică, profil real, specializarea matematică-informatică
Filiera vocațională, profil militar, specializarea matematică-informatică

SUBIECTUL I (30 puncte)

5p **1.** Determinați numerele reale a și b pentru care $\frac{5}{2-i} = a + bi$, unde $i^2 = -1$.

5p **2.** Determinați valorile reale ale lui m pentru care $x^2 - x + m \geq 0$ oricare ar fi $x \in \mathbb{R}$.

5p **3.** Rezolvați în mulțimea numerelor reale ecuația: $2^x - 8 \cdot 2^{-x} + 2 = 0$

5p **4.** Determinați probabilitatea ca alegand o funcție $f: \{0,1,2\} \to \{0,1,2,3\}$, , aceasta să fie injectivă.

5p **5.** Determinați ecuația dreptei ce trece prin punctul $A(2,3)$ și este perpendiculară pe dreapta de ecuație $4x - 2y + 1 = 0$

5p **6.** Se consideră triunghiul ABC cu $m(\sphericalangle ABC) = 120^0$, $AB = 3$ și $BC = 4$. Determinați perimetrul și aria triunghiului ABC.

SUBIECTUL al II-lea (30 puncte)

1. Se consideră matricele $A = \begin{pmatrix} 1 & 1 \\ 1 & 1 \end{pmatrix}$ și $B = \begin{pmatrix} -1 & 1 \\ -1 & 1 \end{pmatrix}$.

5p **a)** Aflați valoarea numărului natural n pentru care $A^3 + A^2 + A = n \cdot A$;

5p **b)** Arătați că inversa matricei $I_2 - A$ este $I_2 - A$;

5p **c)** Demonstrați că suma elementelor matricei X care verifică ecuația $A \cdot X \cdot B = O_2$, este egală cu zero, pentru orice matrice $X \in \mathcal{M}_2(\mathbf{R})$.

2. Pe mulțimea $\mathbb{R}$ se consideră legea de compoziție $x * y = (x-4)(y-4) + 4$ și mulțimea $G = (4; \infty)$.

5p **a)** Arătați că G este parte stabilă a lui $\mathbb{R}$ în raport cu legea "$*$".

5p **b)** Arătați că $(G,*)$ este grup abelian.

5p **c)** Arătați că între grupul $((\mathbb{R},+)$ si $(G,*)$ există un izomorfism $f: \mathbb{R} \to (4;\infty)$, $f(x) = e^x + a$, $a \in \mathbb{R}$.

SUBIECTUL al III-lea (30 puncte)

1. Se consideră funcția $f: \mathbf{R} / \{1\} \to \mathbf{R}$, $f(x) = x - 1 + \frac{1}{2(x-1)^2}$.

5p **a)** Calculați $\lim\limits_{x \to \infty} x^2 \left(f(x) + 1 - x \right)$;

5p **b)** Determinați punctele de extrem ale funcției f;

5p **c)** Demonstrați că graficul funcției f intersectează axa Ox într-un singur punct.

2. Se consideră funcția $f: \mathbb{R} \to \mathbb{R}$ $f(x) = x^2 + 1$.

5p **a)** Arătați că $\int_0^1 f(x)\,dx$.

5p **b)** Calculați $\int_0^1 e^x f(x)\,dx$

5p **c)** Arătați că $\int_{-1}^1 |x \ln(f(x))|\,dx$=2ln2-1

Simulare județeană - Examenul național de bacalaureat, ianuarie 2023
Proba E.c)
Matematică M_*mate-info*
Barem de evaluare și de notare

Varianta 1

Filiera teoretică, profil real, specializarea matematică-informatică
Filiera vocațională, profil militar, specializarea matematică-informatică

SUBIECTUL I **(30 puncte)**

5p	**1.** $\frac{5(2+i)}{2^2+1} = a + bi$ $\quad 2 + i = a + bi$ $a = 2, b = 1$	**3p** **2p**
5p	**2.** Coeficientul lui x^2 este 1 si 1>0. Dacă $\Delta \leq 0$, atunci $x^2 - x + m \geq 0$ pentru orice $x \in \mathbb{R}$. $\Delta = 1 - 4m \quad 1 - 4m \leq 0 \quad m \in \left[\frac{1}{4}; +\infty\right)$	**3p** **2p**
5p	**3.** Notăm $2^x = y$, $y > 0$, $\quad y - \frac{8}{y} + 2 = 0 \quad y^2 + 2y - 8 = 0$ $\mathbf{y_1 = 2} \quad 2^x = 2, \quad x = 1$; $\mathbf{y_2 = -4 < 0}$, nu convine	**3p** **2p**
5p	**4.** Numarul funcțiilor f: $\{0,1,2\} \to \{0,1,2,3\}$ este 4^3. Numărul funcțiilor injective este $A_4^3 = 4 \cdot 3 \cdot 2 = 24$ $P = \frac{\text{nr cazurilor favorabile}}{\text{nr. cazurilor posibile}} = \frac{24}{64} = \frac{3}{8}$	**3p** **2p**
5p	**5.** Panta dreptei d: $4x - 2y + 1 = 0$ este $m_d = 2$, $m_d \cdot m = -1$, unde m este panta perpendicularei pe d. $m = -\frac{1}{2}$ Ecuația dreptei perpendiculare pe d și care conține punctul A(2,3): $y - 3 = -\frac{1}{2}(x - 2) \Leftrightarrow 2y + x - 8 = 0$	**3p** **2p**
5p	**6.** $AC^2 = AB^2 + BC^2 - 2AB \cdot BC \cdot \cos\widehat{B} = 9 + 16 - 2 \cdot 12 \cdot \left(-\frac{1}{2}\right) = 37$, $AC = \sqrt{37}$ $P_{\Delta ABC} = AB + BC + CA = 3 + 4 + \sqrt{37} = 7 + \sqrt{37} \qquad A_{\Delta ABC} = \frac{AB \cdot BC \cdot \sin\widehat{B}}{2} = 3\sqrt{3}$	**3p** **2p**

SUBIECTUL al II-lea **(30 puncte)**

5p	**1.** $A^2 = \begin{pmatrix} 1 & 1 \\ 1 & 1 \end{pmatrix} \cdot \begin{pmatrix} 1 & 1 \\ 1 & 1 \end{pmatrix} = \begin{pmatrix} 2 & 2 \\ 2 & 2 \end{pmatrix} = 2A$ $A^3 + A^2 + A = A \cdot A^2 + A^2 + A = 4A + 2A + A = 7A$ $n = 7 \in \mathbf{N}$	**2p** **2p** **1p**
5p	**a)** $I_2 - A = \begin{pmatrix} 0 & -1 \\ -1 & 0 \end{pmatrix}$ și $\det(I_2 - A) = 0 - 1 = -1 \neq 0 \Rightarrow \exists (I_2 - A)^{-1}$ $(I_2 - A)^2 = \begin{pmatrix} 0 & -1 \\ -1 & 0 \end{pmatrix} \cdot \begin{pmatrix} 0 & -1 \\ -1 & 0 \end{pmatrix} = \begin{pmatrix} 1 & 0 \\ 0 & 1 \end{pmatrix} = I_2$. deci inversa matricei $I_2 - A$ este ea însăși.	**2p** **3p**
5p	**b)** Fie $X = \begin{pmatrix} a & b \\ c & d \end{pmatrix} \in \mathcal{M}_2(\mathbf{R})$. Obținem $A \cdot X = \begin{pmatrix} a+c & b+d \\ a+c & b+d \end{pmatrix}$ $A \cdot X \cdot B = O_2 \Rightarrow \begin{pmatrix} -a-b-c-d & a+b+c+d \\ -a-b-c-d & a+b+c+d \end{pmatrix} = O_2$ $\Rightarrow a + b + c + d = 0$	**2p** **2p** **1p**
5p	**2. a)** Condiția ca G să fie parte stabilă : $\forall x, y \in G \Rightarrow x * y \in G$. $x > 4, y > 4 \Rightarrow (x-4)(y-4) > 0 \Rightarrow x * y = (x-4)(y-4) + 4 > 4$	**2p** **3p**
5p	**b)** Conform a) legea "$*$" este o lege de compoziție internă pe G . "$*$" este asociativă: $(x * y) * z = x * (y * z) = (x-4)(y-4)(z-4) + 4, \forall x, y \in G$ "$*$" este comutativă: $x * y = y * x \Leftrightarrow (x-4)(y-4) + 4 = (y-4)(x-4) + 4, \forall x, y \in G$ $\exists\ e \in G$ a.i. $\forall x \in G\ x * e = e * x = x \quad (e-4)(x-4) + 4 = x, \ \forall x \in G$, $e = 5 \in G$ $\forall x \in G \quad \exists\ x' \in G$ a.i. $x * x' = x' * x = e \quad (x-4)(x'-4) + 4 = 5, \ x' = 4 + \frac{1}{x-4} > 4$,	**2p** **3p**

5p	**c)** Dacă $f:\mathbb{R}\to(4;\infty)$, $f(x)=e^x+a$, $a\in\mathbb{R}$ este morfism, atunci $f(0)=5$ $a=4$ Verificăm că $f:\mathbb{R}\to(4;\infty)$, $f(x)=e^x+4$ este izomorfism : f este strict crescătoare , deci este injectivă. $\forall\, y\in(4;\infty)$ $\exists$ $x=\ln(y-4)\in\mathbb{R}$ a.i $f(x)=y$, așadar f este surjectivă. f injectivă și surjectivă, f bijectivă. $f(x+y)=f(x)*f(y)\Leftrightarrow e^{x+y}+4=(e^x+4)*(e^y+4)$ $(e^x+4)*(e^y+4)=(e^x+4-4)\cdot(e^y+4-4)+4=e^{x+y}+4$, așadar f este morfism.	**2p** **3p**

SUBIECTUL al III-lea **(30 puncte)**

5p	**1.a)** $\lim\limits_{x\to\infty}x^2\left(f(x)+1-x\right)=\lim\limits_{x\to\infty}x^2\cdot\dfrac{1}{2(x-1)^2}=$ Calcul și finalizare =1/2	**2p** **3p**
5p	**b)** $f'(x)=1-\dfrac{1}{(x-1)^3}$. Ecuația $f'(x)=0$ are o singură soluție $x=2$. Cum $f'(x)>0$ pentru $x\in(-\infty,1)\cup(2,\infty)$, iar $f'(x)<0$ pentru $x\in(1,2)$, obținem $x=2$ punct de minim și deci, singurul punct de extrem.	**2p** **3p**
5p	**c)** Deoarece $f(x)\geq f(2)=\dfrac{3}{2},\forall x\in(1,\infty)$, iar pentru $x\in(-\infty,1)$ funcția este continua și strict crescătoare cu $\lim\limits_{x\to-\infty}f(x)=-\infty$ și $\lim\limits_{\substack{x\to1\\x>1}}f(x)=\infty$, obținem că graficul funcției intersectează axa Ox într-un singur punct $A(a,0)$ cu $a\in(-\infty,1)$.	**2p** **3p**
5p	**2. a)** $\int_0^1(x^2+1)\,dx=\left(\frac{x^3}{3}+x\right)\Big\vert_0^1=$ $=\dfrac{1}{3}+1=\dfrac{4}{3}$	**3p** **2p**
5p	**b)** $\int_0^1 e^x f(x)\,dx=\int_0^1 e^x(x^2+1)\,dx=e^x(x^2+1)\Big\vert_0^1-2\int_0^1 xe^x dx=$ $=2e-1-2(x-1)e^x\Big\vert_0^1=2e-1-2\cdot(0+1)=2e-3$	**3p** **2p**
5p	**c)** $g:[-1;1]\to\mathbb{R}$ $g(x)=\lvert x\ln(x^2+1)\rvert$ $g(-x)=g(x)$, $g-$ funcție pară $\int_{-1}^1\lvert x\ln(f(x))\rvert\,dx=\int_{-1}^1\lvert x\ln(x^2+1)\rvert\,dx=2\int_0^1[x\ln(x^2+1)]\,dx=\int_0^1[(x^2+1)'\ln(x^2+1)]\,dx$ $=(x^2+1)\ln(x^2+1)\Big\vert_0^1-\int_0^1(x^2+1)\frac{2x}{(x^2+1)}dx=2\ln2-x^2\Big\vert_0^1=2\ln2-1$	**2p** **3p**

Coordonator grup de lucru - **M_mate-info:**
- Bălănescu Daniela, inspector școlar pentru matematică

Grup de lucru – M_mate-info:
- Bucovală Zoia-Gabriela, Liceul Teoretic *Traian* Constanța
- Ghiță Marius, Liceul Teoretic *Traian* Constanța
- Dermengiu Alina, Colegiul Național *Mircea cel Bătrân* Constanța
- Petrea Cristina-Maria, Colegiul Național *Mircea cel Bătrân* Constanța
- Borcilă Reghina-Roxana, Colegiul Național *Mircea cel Bătrân* Constanța
- Gurgui Adriana-Daniela, Liceul Teoretic *Ovidius* Constanța

Bibliografie – Matematică – M_mate-info

1. M. Andronache, D. Șerbănescu, M. Perianu, C. Ciupală, F. Dumitrel – *Matematică pentru examenul de bacalaureat* **–** *matematică-informatică*, Ed. Art Educațional, București, 2017.
2. M. Ganga – *Elemente de analiză matematică pentru clasa a XII-a*, Ed. Mathpress, Ploiești, 2000.
3. T Cohal, Gh. Iurea - *Probleme de matematică pentru clasa a XI-a ,* Ed. Paralela 45, 2012
4. A. Zanoschi, Gh. Iurea, G.Popa, P. Răducanu, I. Şerdean - *Bacalaureat 2016***–** *matematică, M_mate-info,* Ed. Paralela 45, 2015

Simulare județeană - Examenul național de bacalaureat, ianuarie 2023
Proba E.c)
Matematică *M_mate-info*

Varianta 2

Filiera teoretică, profil real, specializarea matematică-informatică
Filiera vocațională, profil militar, specializarea matematică-informatică

SUBIECTUL I (30 puncte)

5p **1.** Determinați partea reală a numărului complex $z = \left(\sqrt{3} + i\right)^6$.

5p **2.** Dacă $x = 1$ și $x = 2$ sunt axe de simetrie ale graficului funcției $f: \mathbb{R} \to \mathbb{R}$, arătați că funcția f este o funcție periodică.

5p **3.** Rezolvați în mulțimea numerelor reale ecuația $2^{3x} + 1 = 3^{2x}$.

5p **4.** Câte elemente din mulțimea $A = \{1, 2, 3, \dots, 100\}$ sunt divizibile cu 4 sau cu 5?

5p **5.** Rezolvați în mulțimea $[0, 2\pi)$ ecuația $\sin\left(x - \frac{\pi}{6}\right) = \frac{1}{2}$.

5p **6.** Triunghiul ABC are lungimile laturilor egale cu a, b și c. Dacă $R = 4$ și $r = 1$, calculați $\frac{1}{ab} + \frac{1}{bc} + \frac{1}{ca}$, unde R este raza cercului circumscris, iar r este raza cercului înscris triunghiului ABC.

SUBIECTUL al II-lea (30 puncte)

1. În $M_3(\mathbb{C})$ se consideră matricea $A(x) = \begin{pmatrix} \cos x & 0 & i \cdot \sin x \\ 0 & 1 & 0 \\ i \cdot \sin x & 0 & \cos x \end{pmatrix}, x \in \mathbb{R}$.

5p **a)** Calculați $\det(A(2023\pi))$.

5p **b)** Arătați că $A(x) \cdot A(y) = A(x + y), \forall x, y \in \mathbb{R}$.

5p **c)** Determinați numerele reale x pentru care $A^{2022}(x) = I_3$.

2. Pe mulțimea $G = (0,1)$ se definește legea de compoziție asociativă $x * y = \frac{xy}{2xy - x - y + 1}$.

5p **a)** Arătați că $e = \frac{1}{2}$ este elementul neutru al mulțimii G.

5p **b)** Demonstrați că $f: G \to \mathbb{R}_+^*, f(x) = \frac{1}{x} - 1$ este un izomorfism de la grupul $(G, *)$ la grupul $\left(\mathbb{R}_+^*, \cdot\right)$.

5p **c)** Calculați $\frac{1}{2} * \frac{1}{3} * \dots * \frac{1}{2023}$.

SUBIECTUL al III-lea (30 puncte)

1. Se consideră funcția $f: [1; +\infty) \to [1; +\infty), f(x) = x \cdot (1 + \ln x)$.

5p **a)** Să se arate că funcția f este bijectivă pe $[1; +\infty)$.

5p **b)** Demonstrați că $1 + \ln x \le x, \forall x \ge 1$.

5p **c)** Calculați $\lim\limits_{x \to +\infty} \frac{f^{-1}(x) \cdot \ln x}{x}$.

2. Se consideră funcția $f: [0; \pi] \to \mathbb{R}, f(x) = 2\arcsin(\sin x) - 1$.

5p **a)** Să se expliciteze funcția f.

5p **b)** Arătați că funcția f admite primitive pe $[0; \pi]$.

5p **c)** Calculați $\int_0^{\pi} f(x)dx$.

Simulare județeană - Examenul național de bacalaureat, ianuarie 2023
Proba E.c)
Matematică *M_mate-info*
Barem de evaluare și de notare

Varianta 2

Filiera teoretică, profilul real, specializarea matematică-informatică
Filiera vocațională, profil militar, specializarea matematică-informatică

SUBIECTUL I **(30 puncte)**

1.	$z_1 = 2\left(\frac{\sqrt{3}}{2} + \frac{1}{2}\cdot i\right) = 2\left(\cos\frac{\pi}{6} + i\cdot\sin\frac{\pi}{6}\right)$	**2p**
	$z = z_1^6 = 2^6\left(\cos\frac{6\pi}{6} + i\cdot\sin\frac{6\pi}{6}\right) = -2^6$	**2p**
	$\text{Re}\, z = -64$	**1p**
2.	$f(1-x) = f(1+x)$ și $f(2-x) = f(2+x), \forall x \in \mathbb{R}$	**2p**
	$f(x+2) = f(2-x) = f\big(1-(x-1)\big) = f\big(1+(x-1)\big) = f(x), \forall x \in \mathbb{R}$	**2p**
	Deci funcția f este periodică de perioadă 2.	**1p**
3.	$8^x + 1 = 9^x \Leftrightarrow \left(\frac{8}{9}\right)^x + \left(\frac{1}{9}\right)^x = 1$	**1p**
	Funcția $f: \mathbb{R} \to (0, +\infty), f(x) = \left(\frac{8}{9}\right)^x + \left(\frac{1}{9}\right)^x$ este strict descrescătoare, deci injectivă pe $\mathbb{R}$.	**2p**
	Cum $f(1) = 1 \Rightarrow$ ecuația are soluția unică $x = 1 \in \mathbb{R}$.	**2p**
4.	25 de numere sunt divizibile cu 4	**1p**
	20 de numere sunt divizibile cu 5	**1p**
	5 numere sunt divizibile cu 4 și 5	**1p**
	Atunci 25+20-5=40 de numere sunt divizibile cu 4 sau cu 5.	**2p**
5.	$x - \frac{\pi}{6} \in \left\{(-1)^k \cdot \frac{\pi}{6} + k\pi \mid k \in \mathbb{Z}\right\}$	**3p**
	$x \in \left\{\frac{\pi}{3}; \pi\right\} \subset [0, 2\pi)$	**2p**
6.	$\frac{1}{ab} + \frac{1}{bc} + \frac{1}{ca} = \frac{a+b+c}{abc} = \frac{2p}{abc}$	**1p**
	Aria triunghiului $ABC, S = r\cdot p$ și $S = \frac{abc}{4R}$.	**2p**
	Astfel $\frac{1}{ab} + \frac{1}{bc} + \frac{1}{ca} = \frac{2S}{r\cdot abc} = \frac{2abc}{4R\cdot r\cdot abc} = \frac{1}{2Rr} = \frac{1}{8}$.	**2p**

SUBIECTUL al II-lea **(30 puncte)**

1.a)	$\cos(2023\pi) = \cos(2022\pi + \pi) = \cos\pi = -1$	**1p**
	$\sin(2023\pi) = 0$	**1p**
	$A(2023\pi) = \begin{pmatrix} -1 & 0 & 0 \\ 0 & 1 & 0 \\ 0 & 0 & -1 \end{pmatrix}$	**1p**
	$\det A(2023\pi) = 1$	**2p**
b)	$A(x)\cdot A(y) = \begin{pmatrix} \cos x\cos y - \sin x\sin y & 0 & i(\cos x\sin y + \sin x\cos y) \\ 0 & 1 & 0 \\ i(\sin x\cos y + \cos x\sin y) & 0 & \cos x\cos y - \sin x\sin y \end{pmatrix}$	**1p**
	$\cos x\cos y - \sin x\sin y = \cos(x+y)$	**1p**
	$\sin x\cos y + \cos x\sin y = \sin(x+y)$	**1p**
	$\forall x, y \in \mathbb{R} \Rightarrow x + y \in \mathbb{R}$	**1p**
	$\Rightarrow A(x)\cdot A(y) = \begin{pmatrix} \cos(x+y) & 0 & i\sin(x+y) \\ 0 & 1 & 0 \\ i\sin(x+y) & 0 & \cos(x+y) \end{pmatrix} = A(x+y), \forall x, y \in \mathbb{R}$	**1p**
c)	Se demonstrează cu metoda inducției matematice propoziția $P(n)$: „$A^n(x) = A(nx)$”, $\forall n \in \mathbb{N}^*, x \in \mathbb{R}$	**2p**

	$A(2022x) = I_3 \Rightarrow \begin{cases} \cos(2022x) = 1 \\ \sin(2022x) = 0 \end{cases}$	**1p**
	$\Rightarrow x \in \left\{\frac{k\pi}{1011} \mid k \in \mathbb{Z}\right\}$	**2p**
2.a)	$x * \frac{1}{2} = \frac{x \cdot \frac{1}{2}}{2x \cdot \frac{1}{2} - x - \frac{1}{2} + 1} = x, \forall x \in G$	**2p**
	$\frac{1}{2} * x = \frac{\frac{1}{2} \cdot x}{2 \cdot \frac{1}{2} \cdot x - \frac{1}{2} - x + 1} = x, \forall x \in G$	**2p**
	Finalizare	**1p**
b)	Se demonstrează că funcția f este bijectivă pe G.	**2p**
	$f(x * y) = \frac{1}{x * y} - 1 = \frac{(x-1)(y-1)}{xy}, \forall x, y \in G$	**1p**
	$f(x) \cdot f(y) = \left(\frac{1}{x} - 1\right)\left(\frac{1}{y} - 1\right) = \frac{(x-1)(y-1)}{xy}, \forall x, y \in G$	**1p**
	$\Rightarrow f(x * y) = f(x) \cdot f(y), \forall x, y \in G \Rightarrow$ funcția f este morfism bijectiv între cele două grupuri.	**1p**
c)	Se demonstrează cu metoda inducției matematice propoziția $P(n)$: „$f(x_1 * x_2 * \cdots * x_n) = f(x_1) \cdot f(x_2) \cdot \cdots \cdot f(x_n)$”, $\forall n \geq 2, n \in \mathbb{N}, \forall \{x_1, x_2, \cdots, x_n\} \subset G$.	**2p**
	$f\left(\frac{1}{2} * \frac{1}{3} * \cdots * \frac{1}{2023}\right) = f\left(\frac{1}{2}\right) \cdot f\left(\frac{1}{3}\right) \cdot \cdots \cdot f\left(\frac{1}{2023}\right) = (2-1)(3-1)\cdots(2023-1) = 2022!$	**2p**
	$\Rightarrow \frac{1}{2} * \frac{1}{3} * \cdots * \frac{1}{2023} = \frac{1}{1 + 2022!}$	**1p**

SUBIECTUL al III-lea **(30 puncte)**

1.a)	$f'(x) = 2 + \ln x > 0, \forall x \geq 1$, deci funcția f este strict crescătoare pe $[1; +\infty) \Rightarrow$ funcția f este injectivă pe $[1; +\infty)$.	**2p**
	Funcția f este continuă pe $[1; +\infty) \Rightarrow$ funcția f are proprietatea lui Darboux $\Rightarrow f([1; +\infty)) = I$, unde I este un interval. $f(1) = 1, \lim\limits_{x \to +\infty} f(x) = +\infty \Rightarrow I = [1; +\infty)$, adică funcția f este surjectivă pe $[1; +\infty)$.	**2p**
	Din f injectivă și surjectivă $\Rightarrow f$ bijectivă pe $[1; +\infty)$.	**1p**
b)	$1 + \ln x \leq x, \forall x \geq 1 \Leftrightarrow 1 + \ln x - x \leq 0, \forall x \geq 1$	**1p**
	Fie $g: [1; +\infty) \to \mathbb{R}, g(x) = 1 + \ln x - x$. $g'(x) = \frac{1}{x} - 1 \leq 0, \forall x \geq 1 \Rightarrow g$ este descrescătoare pe $[1; +\infty)$.	**2p**
	$\Rightarrow g(x) \leq g(1) = 0, \forall x \geq 1 \Leftrightarrow 1 + \ln x \leq x, \forall x \geq 1$.	**2p**
c)	Facem schimbarea de variabilă $f^{-1}(x) = y \Rightarrow x = f(y) \to +\infty \Rightarrow y \to +\infty$.	**1p**
	$\lim\limits_{x \to +\infty} \frac{f^{-1}(x) \cdot \ln x}{x} = \lim\limits_{y \to +\infty} \frac{y \cdot \ln(f(y))}{f(y)} = \lim\limits_{y \to +\infty} \frac{y \cdot \ln[y(1 + \ln y)]}{y(1 + \ln y)} =$ $= \lim\limits_{y \to +\infty} \frac{\ln y + \ln(1 + \ln y)}{1 + \ln y} =$	**2p**
	$\underset{L'H}{\overset{\frac{\infty}{\infty}}{=}} \lim\limits_{y \to +\infty} \frac{\frac{1}{y} + \frac{1}{1 + \ln y} \cdot \frac{1}{y}}{\frac{1}{y}} = 1.$	**2p**
2.a)	$\arcsin(\sin x) = x, \forall x \in \left[-\frac{\pi}{2}; \frac{\pi}{2}\right]$	**1p**
	$\forall x \in \left[-\frac{\pi}{2}; \frac{\pi}{2}\right] \cap [0; \pi] = \left[0; \frac{\pi}{2}\right]$, $\arcsin(\sin x) = x$	**1p**
	$\sin(\pi - x) = \sin x, \forall x \in \mathbb{R}$ $\forall x \in \left(\frac{\pi}{2}; \pi\right] \Rightarrow \pi - x \in \left[0; \frac{\pi}{2}\right) \subset \left[-\frac{\pi}{2}; \frac{\pi}{2}\right]$	**1p**
	$\forall x \in \left(\frac{\pi}{2}; \pi\right], \arcsin(\sin x) = \arcsin(\sin(\pi - x)) = \pi - x$	**1p**

	$f(x)=\begin{cases} 2x-1, & x\in\left[0;\frac{\pi}{2}\right] \\ 2\pi-2x-1, & x\in\left(\frac{\pi}{2};\pi\right] \end{cases}$	**1p**
b)	Funcția f este continuă pe $[0;\pi]\setminus\left\{\frac{\pi}{2}\right\}$	**1p**
	$\lim\limits_{\substack{x\to\frac{\pi}{2}\\ x<\frac{\pi}{2}}} f(x)=2\cdot\frac{\pi}{2}-1=\pi-1=f\left(\frac{\pi}{2}\right)$, $\lim\limits_{\substack{x\to\frac{\pi}{2}\\ x>\frac{\pi}{2}}} f(x)=2\pi-2\cdot\frac{\pi}{2}-1=\pi-1$	**2p**
	Deci, $\lim\limits_{\substack{x\to\frac{\pi}{2}\\ x<\frac{\pi}{2}}} f(x)=\lim\limits_{\substack{x\to\frac{\pi}{2}\\ x>\frac{\pi}{2}}} f(x)=f\left(\frac{\pi}{2}\right)$ $\Rightarrow$ funcția f este continuă și în $x=\frac{\pi}{2}$	**1p**
	$\Rightarrow$ funcția f este continuă pe $[0;\pi]$ $\Rightarrow$ funcția f admite primitive pe $[0;\pi]$.	**1p**
c)	$\int_0^{\pi} f(x)dx=\int_0^{\frac{\pi}{2}}(2x-1)dx+\int_{\frac{\pi}{2}}^{\pi}(2\pi-2x-1)dx=$	**1p**
	$=(x^2-x)\Big\|_0^{\frac{\pi}{2}}+(2\pi x-x^2-x)\Big\|_{\frac{\pi}{2}}^{\pi}=$	**2p**
	$=\frac{\pi^2}{4}-\frac{\pi}{2}+(2\pi^2-\pi^2-\pi)-\left(2\pi\cdot\frac{\pi}{2}-\frac{\pi^2}{4}-\frac{\pi}{2}\right)=$	**1p**
	$=\frac{\pi^2}{4}-\frac{\pi}{2}+\pi^2-\pi-\pi^2+\frac{\pi^2}{4}+\frac{\pi}{2}=\frac{\pi^2}{2}-\pi=\frac{\pi(\pi-2)}{2}$.	**1p**

Coordonator grup de lucru - **M_mate-info:**
- Bălănescu Daniela, inspector școlar pentru matematică

Grup de lucru – M_mate-info:
- Bucovală Zoia-Gabriela, Liceul Teoretic *Traian* Constanța
- Ghiță Marius, Liceul Teoretic *Traian* Constanța
- Dermengiu Alina, Colegiul Național *Mircea cel Bătrân* Constanța
- Petrea Cristina-Maria, Colegiul Național *Mircea cel Bătrân* Constanța
- Borcilă Reghina-Roxana, Colegiul Național *Mircea cel Bătrân* Constanța
- Gurgui Adriana-Daniela, Liceul Teoretic *Ovidius* Constanța

Bibliografie – Matematică – M_mate-info

1. M. Andronache, D. Șerbănescu, M. Perianu, C. Ciupală, F. Dumitrel – *Matematică pentru examenul de bacalaureat* **–** *matematică-informatică*, Ed. Art Educațional, București, 2017.
2. M. Ganga – *Elemente de analiză matematică pentru clasa a XII-a*, Ed. Mathpress, Ploiești, 2000.
3. T Cohal, Gh. Iurea - *Probleme de matematică pentru clasa a XI-a ,* Ed. Paralela 45, 2012
4. A. Zanoschi, Gh. Iurea, G.Popa, P. Răducanu, I. Şerdean - *Bacalaureat 2016***–** *matematică, M_mate-info,* Ed. Paralela 45, 2015

Simulare județeană - Examenul național de bacalaureat, ianuarie 2023
Proba E.c)
Matematică *M_mate-info*

Varianta 3

Filiera teoretică, profil real, specializarea matematică-informatică
Filiera vocațională, profil militar, specializarea matematică-informatică

SUBIECTUL I (30 puncte)

5p **1.** Să se calculeze partea întreagă a numărului $\log_2 500$.

5p **2.** Se consideră funcția $f:\mathbf{R}^*\to\mathbf{R}$, $f(x)=\frac{1}{x}$. Să se calculeze suma $S=f(f(-2023))+f(f(-2022))+...+f(f(-1))+f(f(1))+....+f(f(2022))+f(f(2023))$.

5p **3.** Rezolvați în mulțimea numerelor reale ecuația $\sqrt{x-1}=\sqrt{x^2-2x-1}$.

5p **4.** Determinați numărul de elemente ale unei mulțimi, știind că aceasta are 92 de submulțimi cu cel mult două elemente.

5p **5.** Determinați ecuația dreptei ce conține originea și este perpendiculară pe dreapta de ecuație $x+3y+5=0$.

5p **6.** Calculați cosinusul unghiului C al triunghiului isoscel ABC, știind că $AB=3$ și $BC=6$.

SUBIECTUL al II-lea (30 puncte)

1. Se consideră matricea $A(m)=\begin{pmatrix} 2 & 1 & m \\ m-3 & 1 & m \\ 3 & 1 & 2m-1 \end{pmatrix}$ și sistemul de ecuații

$$\begin{cases} 2x+y+mz=1 \\ (m-3)x+y+mz=2m-1 \\ 3x+y+(2m-1)z=1 \end{cases}$$, unde m este număr real.

5p **a)** Arătați că $\det(A(0))=-5$.

5p **b)** Determinați mulțimea valorilor reale ale lui m pentru care sistemul de ecuații este compatibil determinat.

5p **c)** Determinați numărul real m, știind că sistemul de ecuații are soluție unică (x_0,y_0,z_0) și x_0, z_0 și y_0 sunt, în această ordine, termeni consecutivi ai unei progresii aritmetice.

2. Pe mulțimea $M=[1,+\infty)$ se definește legea de compoziție $x\circ y=\log_3\left(3^{x+y}-3^{x+1}-3^{y+1}+12\right)$.

5p **a)** Să se arate că $2\circ 2=\log_3 13+1$

5p **b)** Să se arate că legea de compoziție "$\circ$" este asociativă.

5p **c)** Să se arate că $x\circ x\circ x-3x<0$, pentru orice $x\in M$

SUBIECTUL al III-lea (30 puncte)

1. Se consideră funcția $f:\mathbf{R}\to\mathbf{R}$, $f(x)=2x-\operatorname{arctg}x$.

5p **a)** Determinați ecuația tangentei la graficul funcției f în punctul de abscisă $x_0=0$.

5p **b)** Determinați ecuația asimptotei oblice spre $+\infty$ la graficul funcției f.

5p **c)** Fie funcția $g:\mathbf{R}\to\mathbf{R}$, $g(x)=2x+\operatorname{arcctg}x$. Demonstrați că $g(x)=f(x)+\frac{\pi}{2}$, pentru orice număr real x.

2. Fie funcția $f:[0,1]\to\mathbf{R}$, $f(x)=\dfrac{1}{1+x^4}$.

5p **a)** Calculați $\int_0^1 \sqrt{x}\cdot(1+x^4)\cdot f(x)dx$.

5p **b)** Să se arate că $\dfrac{\pi}{4}\le\int_0^1 f(x)dx\le 1$.

5p **c)** Să se calculeze $\int_0^1 \dfrac{f(x)\cdot f''(x)-\left(f'(x)\right)^2}{\left(f(x)\right)^2}dx$.

Simulare județeană - Examenul național de bacalaureat, ianuarie 2023
Proba E.c)
Matematică *M_mate-info*
Barem de evaluare și de notare

Varianta 3

Filiera teoretică, profilul real, specializarea matematică-informatică
Filiera vocațională, profil militar, specializarea matematică-informatică

SUBIECTUL I **(30 puncte)**

5p	**1.** $256<500<512 \Rightarrow \log_2 256<\log_2 500<\log_2 512$ Deci, $8<\log_2 500<9 \Rightarrow$ partea întreagă a numărului $\log_2 500$ este 8	**2p** **3p**
5p	**2.** $f(f(x))=f\left(\frac{1}{x}\right)=x,\ \forall x\in \mathbf{R}^*$ $S=-2023+(-2022)+...+(-1)+1+...+2022+2023=0$	**2p** **3p**
5p	**3.** $x-1=x^2-2x-1 \Rightarrow x^2-3x=0$ $\Rightarrow x=0$, care nu convine, sau $x=3$ care convine	**3p** **2p**
5p	**4.** Fie n numărul de elemente al mulțimii $\Rightarrow C_n^0+C_n^1+C_n^2=92,\ n\geq 2,\ n\in \mathbf{N}$ $\Rightarrow 1+n+\frac{n(n-1)}{2}=92$ Soluțiile ecuației sunt $n_1=-14$, care nu convine și $n_2=13$ care convine	**2p** **3p**
5p	**5.** Fie $d: x+3y+5=0 \Rightarrow m_d=-\frac{1}{3}$ $d_1\perp d \Rightarrow m_d\cdot m_{d_1}=-1 \Rightarrow m_{d_1}=3$ $O(0,0)\in d_1 \Rightarrow d_1: y-y_o=m_{d_1}(x-x_o) \Rightarrow d_1: y=3x$	**1p** **2p** **2p**
5p	**6.** Dacă $AB=AC=3 \Rightarrow AB+AC=BC$, nu convine $\Rightarrow AC=BC=6 \Rightarrow \cos C=\frac{AC^2+BC^2-AB^2}{2\cdot AC\cdot BC}=\frac{7}{8}$	**2p** **3p**

SUBIECTUL al II-lea **(30 puncte)**

5p	**1.a)** $A(0)=\begin{pmatrix}2&1&0\\-3&1&0\\3&1&-1\end{pmatrix} \Rightarrow \det A(0)=\begin{vmatrix}2&1&0\\-3&1&0\\3&1&-1\end{vmatrix}=$ $=-2-0+0-0-0-3=-5$.	**3p** **2p**
5p	**b)** $\det A(m)=-m^2+6m-5$, pentru orice număr real m Sistemul de ecuații este compatibil determinat $\Leftrightarrow \det A(m)\neq 0$, deci $m\in \mathbf{R}\setminus\{1;5\}$	**2p** **3p**
5p	**c)** Sistemul are soluție unică, deci $m\in \mathbf{R}\setminus\{1;5\}$ și soluția sistemului este $\left(\frac{2(m-1)}{m-5};-\frac{m+1}{m-5};-\frac{2}{m-5}\right)$. $2\cdot\frac{-2}{m-5}=\frac{2(m-1)}{m-5}-\frac{m+1}{m-5}$, deci $m=-1$, care convine	**3p** **2p**
5p	**2. a)** $2\circ 2=\log_3\left(3^4-3^3-3^3+12\right)$. $2\circ 2=\log_3 39=\log_3 3+\log_3 13=1+\log_3 13$	**2p** **3p**
5p	**b)** $x\circ y=\log_3\left(\left(3^x-3\right)\left(3^y-3\right)+3\right)$ $(x\circ y)\circ z=\left(\log_3\left(\left(3^x-3\right)\left(3^y-3\right)+3\right)\right)\circ z=\left(\log_3\left(\left(3^{\log_3\left(\left(3^x-3\right)\left(3^y-3\right)+3\right)}-3\right)\left(3^z-3\right)+3\right)\right)=$	**1p**

	$=\log_3\left(\left(\left(3^x-3\right)\left(3^y-3\right)+3-3\right)\left(3^z-3\right)+3\right)=\log_3\left(\left(3^x-3\right)\left(3^y-3\right)\left(3^z-3\right)+3\right)$ $x\circ(y\circ z)=x\circ\left(\log_3\left(\left(3^y-3\right)\left(3^z-3\right)+3\right)\right)=\log_3\left(\left(3^x-3\right)\left(3^{\log_3\left(\left(3^y-3\right)\left(3^z-3\right)+3\right)}-3\right)+3\right)=$ $=\log_3\left(\left(3^x-3\right)\left(\left(3^y-3\right)\left(3^z-3\right)+3-3\right)+3\right)=\log_3\left(\left(3^x-3\right)\left(3^y-3\right)\left(3^z-3\right)+3\right)$ $\Rightarrow\left(x\circ y\right)\circ z=x\circ\left(y\circ z\right),\forall x,y,z\in M\Rightarrow$ legea este asociativă	**2p** **2p**
5p	**c)** $x\circ x\circ x=\left(x\circ x\right)\circ x=\left(\log_3\left(\left(3^x-3\right)\left(3^x-3\right)+3\right)\right)\circ x=\log_3\left(\left(3^x-3\right)^3+3\right)$ $x\circ x\circ x-3x<0\Leftrightarrow\log_3\left(\left(3^x-3\right)^3+3\right)<\log_3 3^{3x}$ $\Leftrightarrow 3^{3x}-9\cdot 3^{2x}+27\cdot 3^x-27+3<3^{3x}\Leftrightarrow 3^{2x}-3\cdot 3^x+\frac{8}{3}>0\Leftrightarrow\left(3^x-\frac{3}{2}\right)^2+\frac{5}{12}>0,\ \forall x\in M$	**1p** **2p** **2p**

SUBIECTUL al III-lea **(30 puncte)**

5p	**1.a)** $f'(x)=\left(2x-\operatorname{arctg}x\right)'=\left(2x\right)'-\left(\operatorname{arctg}x\right)'=2-\frac{1}{x^2+1}=\frac{2x^2+1}{x^2+1}$ $f(0)=0;\ f'(0)=1$ Ecuația tangentei la graficul funcției $y-f(0)=f'(0)(x-0)\Rightarrow$ $\Rightarrow\ y=x$	**2p** **1p** **2p**
5p	**b)** Cum $\lim\limits_{x\to\infty}\operatorname{arctg}x=\frac{\pi}{2}$ $m=\lim\limits_{x\to\infty}\frac{f(x)}{x}=\lim\limits_{x\to\infty}\frac{2x-\operatorname{arctg}x}{x}=\lim\limits_{x\to\infty}\left(2-\frac{\operatorname{arctg}x}{x}\right)=2$ $n=\lim\limits_{x\to\infty}\left(f(x)-mx\right)=\lim\limits_{x\to\infty}\left(2x-\operatorname{arctg}x-2x\right)=-\frac{\pi}{2}\Rightarrow$ $y=2x-\frac{\pi}{2}$ asimptota oblică spre $+\infty$	**2p** **2p** **1p**
5p	**c)** $\left(g(x)-f(x)\right)'=\left(2x+\operatorname{arcctg}x-2x+\operatorname{arctg}x\right)'=\left(\operatorname{arcctg}x+\operatorname{arctg}x\right)'=$ $=-\frac{1}{x^2+1}+\frac{1}{x^2+1}=0,\forall x\in\mathbf{R}$. Cum $\left(g(x)-f(x)\right)'=0,\forall x\in\mathbf{R}\Rightarrow g(x)-f(x)=k,\forall x\in\mathbf{R}$ $g(1)-f(1)=\operatorname{arcctg}1+\operatorname{arctg}1=\frac{\pi}{4}+\frac{\pi}{4}=\frac{\pi}{2}=k\Rightarrow$ $g(x)-f(x)=\frac{\pi}{2},\forall x\in\mathbf{R}\Rightarrow g(x)=f(x)+\frac{\pi}{2},\forall x\in\mathbf{R}$	**2p** **1p** **2p**
5p	**2.a)** $\int\limits_0^1\sqrt{x}\cdot(1+x^4)\cdot f(x)dx=\int\limits_0^1\sqrt{x}dx=\left.\frac{2\cdot x^{\frac{3}{2}}}{3}\right\vert_0^1=$ $=\frac{2\cdot 1^{\frac{3}{2}}}{3}-\frac{2\cdot 0^{\frac{3}{2}}}{3}=\frac{2}{3}$	**3p** **2p**
5p	**b)** $\frac{1}{1+x^2}\le\frac{1}{1+x^4}\le 1,\forall x\in[0,1]\Rightarrow$ $\Rightarrow\int\limits_0^1\frac{1}{1+x^2}dx\le\int\limits_0^1\frac{1}{1+x^4}dx\le\int\limits_0^1 1dx$, adică $\operatorname{arctg}x\Big\vert_0^1\le\int\limits_0^1 f(x)dx\le x\Big\vert_0^1\Rightarrow$ $\Rightarrow\operatorname{arctg}1-\operatorname{arctg}0\le\int\limits_0^1 f(x)dx\le 1-0\Rightarrow\frac{\pi}{4}\le\int\limits_0^1 f(x)dx\le 1$	**2p** **2p** **1p**

5p	**c)** $I=\int_0^1 \frac{\left(f'(x)\right)'\cdot f(x)-f'(x)\cdot f'(x)}{\left(f(x)\right)^2}dx=\int_0^1\left(\frac{f'(x)}{f(x)}\right)'dx=\left.\frac{f'(x)}{f(x)}\right\|_0^1$	**2p**
	$f'(x)=\frac{-4x^3}{(1+x^4)^2}$; $\frac{f'(x)}{f(x)}=-\frac{4x^3}{1+x^4}$	**2p**
	$I=-\left.\frac{4x^3}{1+x^4}\right\|_0^1=-\frac{4}{1+1}=-2$	**1p**

Coordonator grup de lucru - M_mate-info:

- Bălănescu Daniela, inspector școlar pentru matematică

Grup de lucru – M_mate-info:

- Bucovală Zoia-Gabriela, Liceul Teoretic *Traian* Constanța
- Ghiță Marius, Liceul Teoretic *Traian* Constanța
- Dermengiu Alina, Colegiul Național *Mircea cel Bătrân* Constanța
- Petrea Cristina-Maria, Colegiul Național *Mircea cel Bătrân* Constanța
- Borcilă Reghina-Roxana, Colegiul Național *Mircea cel Bătrân* Constanța
- Gurgui Adriana-Daniela, Liceul Teoretic *Ovidius* Constanța

Bibliografie – Matematică – M_mate-info

1. M. Andronache, D. Șerbănescu, M. Perianu, C. Ciupală, F. Dumitrel – *Matematică pentru examenul de bacalaureat – matematică-informatică*, Ed. Art Educațional, București, 2017.

2. M. Ganga – *Elemente de analiză matematică pentru clasa a XII-a*, Ed. Mathpress, Ploiești, 2000.

3. T Cohal, Gh. Iurea - *Probleme de matematică pentru clasa a XI-a ,* Ed. Paralela 45, 2012

4. A. Zanoschi, Gh. Iurea, G.Popa, P. Răducanu, I. Şerdean - *Bacalaureat 2016– matematică, M_mate-info,* Ed. Paralela 45, 2015

Simulare județeană - Examenul național de bacalaureat, ianuarie 2023
Proba E.c)
Matematică *M_pedagogic*

Varianta 1

Filiera vocațională, profilul pedagogic, specializarea învățător-educatoare

SUBIECTUL I **(30 puncte)**

5p **1.** Determinați $x \in Z$ pentru care $\left|\frac{x+1}{3}\right| \le 1$.

5p **2.** Se consideră funcția $f : R \to R$, $f(x) = mx^2 + 2x - 5$. Determinanți $m \in R/\{0\}$ pentru care abscisa vârfului parabolei asociate funcției f este egală cu 2.

5p **3.** Rezolvați în mulțimea numerelor reale ecuația : $2 - 3^{x^2-1} = 1$.

5p **4.** Determinați câte numere de trei cifre distincte se pot forma cu elementele mulțimii $\{1,2,3,4\}$.

5p **5.** În reperul cartezian xOy se consider punctele $A(-1,-2)$, $B(1,2)$ și $C(2,-1)$. Calculați distanța de la A la mijlocul segmentului BC.

5p **6.** Calculați : $(\sin 30^\circ + \sin 60^\circ)(\cos 30^\circ - \cos 60^\circ)$.

SUBIECTUL al II-lea **(30 puncte)**

Pe mulțimea numerelor reale se definește legea de compoziție $x * y = -xy + x + y$.

5p **1)** Calculați $1 * 2022$.

5p **2)** Arătați că $x * y = -(x-1)(y-1) + 1$, pentru oricare numere reale x și y.

5p **3)** Rezolvați în mulțimea numerelor reale ecuația : $3^x * 5^x = 1$.

5p **4)** Arătați că legea de compoziție " $*$ " este asociativă.

5p **5)** Calculați $x * x * x * x$.

5p **6)** Determinați simetricul elementului $a = 3$ în raport cu legea asociativă " $*$ " definită pe R.

SUBIECTUL al III-lea **(30 puncte)**

Fie matricele $A = \begin{pmatrix} 5 & -5 \\ 1 & -1 \end{pmatrix} \in M_2(R)$ și $B = \begin{pmatrix} -1 & -1 \\ 2 & -2 \end{pmatrix} \in M_2(R)$.

5p **1)** Arătați că $A^5 = 256A$.

5p **2)** Calculați $(A - A^t)^4$.

5p **3)** Calculați $\det A - \det B^2$.

5p **4)** Aflați numărul real m pentru care $\det(A + mB) = -1$.

5p **5)** Calculați $A - B^{-1}$.

5p **6)** Rezolvați ecuația $B \cdot X = C$, unde $C = \begin{pmatrix} 3 \\ 2 \end{pmatrix}$.

Simulare județeană - Examenul național de bacalaureat, ianuarie 2023
Proba E.c)
Matematică *M_pedagogic*
Barem de evaluare și de notare

Varianta 1

Filiera vocațională, profilul pedagogic, specializarea învățător-educatoare

SUBIECTUL I **(30 puncte)**

5p	**1)** $-1 \le \frac{x+1}{3} \le 1 \Rightarrow -3 \le x+1 \le 3$, $x \in Z;\ x \in \{-4,-3,-2,-1,0,1,2\}$	**3p** **2p**
5p	**2)** $-\frac{b}{2a} = 2 \Rightarrow -\frac{2}{2m} = 2$, $m = -\frac{1}{2}$	**2p** **3p**
5p	**3)** $x^2 - 1 = 0 \Rightarrow x = -1$ *sau* $x = 1$	**5p**
5p	**4)** $4 \cdot 3! = 4 \cdot 6 = 24$ *numere*, sau prin numărare	**5p**
5p	**5)** M *mijlocul* $BC \Rightarrow M\left(\frac{1+2}{2}, \frac{2-1}{2}\right) \Rightarrow M\left(\frac{3}{2}, \frac{1}{2}\right)$ $AM^2 = \left(-1-\frac{3}{2}\right)^2 + \left(-2-\frac{1}{2}\right)^2 \Rightarrow AM = \frac{5\sqrt{2}}{2}$.	**2p** **3p**
5p	**6)** $\left(\frac{1}{2}+\frac{\sqrt{3}}{2}\right)\left(\frac{\sqrt{3}}{2}-\frac{1}{2}\right) = \frac{3}{4}-\frac{1}{4} = \frac{1}{2}$	**5p**

SUBIECTUL al II-lea **(30 puncte)**

5p	**1)** $1 * 2022 = -2022 + 1 + 2022 = 1$	**5p**
5p	**2)** $x * y = -xy + x + y = -(xy - x - y + 1) + 1 = -(x-1)(y-1) + 1$; pentru oricare numere reale x și y.	**5p**
5p	**3)** $3^x * 5^x = 1 \Rightarrow -(3^x - 1)(5^x - 1) + 1 = 1$ $\Rightarrow -(3^x - 1)(5^x - 1) = 0 \Rightarrow 3^x - 1 = 0$ *sau* $5^x - 1 = 0 \Rightarrow x = 0$	**2p** **3p**
5p	**4)** $(x * y) * z = x * (y * z), \forall x, y, z \in R$ $(x * y) * z = x * (y * z) = (x-1)(y-1)(z-1) + 1, \forall x, y, z \in R$	**2p** **3p**
5p	**5)** $x * x = -(x-1)^2 + 1$, $x * x * x = (x-1)^3 + 1 \Rightarrow x * x * x * x = -(x-1)^4 + 1$.	**2p** **3p**
5p	**6)** elementul neutru $e = 0$ elementul simetrizabil $x' = \frac{x}{x-1}$; simetricul lui 3 este $\frac{3}{2}$	**2p** **3p**

SUBIECTUL al III-lea **(30 puncte)**

5p	**1)** $A^2 = \begin{pmatrix} 20 & -20 \\ 4 & -4 \end{pmatrix} = 4A$; $A^3 = 4^2 A$; $A^4 = 4^3 A$; $A^5 = 4^4 A = 256A$.	**2p** **3p**
5p	**2)** $(A - A^t) = 6\begin{pmatrix} 0 & -1 \\ 1 & 0 \end{pmatrix}$;	**2p**

	$\left(A-A^t\right)^2=-6^2 I_2$; $\left(A-A^t\right)^4=6^4 I_2$.	**3p**
5p	**3)** $B^2=\begin{pmatrix}-1 & 3\\ -6 & 2\end{pmatrix}$; $\det A-\det B^2=(-5+5)-(-2+18)=-16$	**2p** **3p**
5p	**4)** $A+mB=\begin{pmatrix}5 & -5\\ 1 & -1\end{pmatrix}+\begin{pmatrix}-m & -m\\ 2m & 2m\end{pmatrix}=\begin{pmatrix}5-m & -5-m\\ 1+2m & -1+2m\end{pmatrix}$ $\det(A+mB)=(5-m)(-1+2m)-(-5-m)(1+2m)=22m$, $22m=-1\Rightarrow m=-\frac{1}{22}$	**2p** **3p**
5p	**5)** $\det B=4\neq 0\Rightarrow \exists\, B^{-1}$; $B^{-1}=\frac{1}{4}\begin{pmatrix}-2 & 1\\ -2 & -1\end{pmatrix}$. $A-B^{-1}=\begin{pmatrix}\frac{11}{2} & \frac{-21}{4}\\ \frac{3}{2} & \frac{-3}{4}\end{pmatrix}$.	**3p** **2p**
5p	**6)** $B\cdot X=C\Rightarrow X=B^{-1}\cdot C\Rightarrow X=\frac{1}{4}\begin{pmatrix}-2 & 1\\ -2 & -1\end{pmatrix}\begin{pmatrix}3\\ 2\end{pmatrix}$; Calcul și finalizare $X=\begin{pmatrix}-1\\ -2\end{pmatrix}$	**3p** **2p**

Coordonator grup de lucru – M_ pedagogic:
- Bălănescu Daniela, inspector școlar pentru matematică

Grup de lucru – M_ pedagogic
- Brînză Arabela-Adriana, Școala Gimnazială nr. 2 Cernavodă
- Cărnaru Alexandru, Colegiul Național Pedagogic *Constantin Brătescu* Constanța
- Jitaru Cristina, Liceul cu Program Sportiv *Nicolae Rotaru* Constanța
- Zamfirescu Lavinia-Mihaela, Liceul Teoretic *Traian* Constanța

Bibliografie:
1) Matematica pentru examenul de bacalaureat, Editura Clubul matematicienilor, Marian Andronache, Dinu Șerbănescu, Marius Perianu, Claudiu Ciupală, Florian Dumitrel
2) Bacalaureat 2020 Matematica, editura Paralela 45 educațional, Mihai Monea, Steluța Monea, Ioan Șerdrean, Adrian Zanoschi

Simulare județeană - Examenul național de bacalaureat, ianuarie 2023
Proba E.c)
Matematică *M_pedagogic*

Varianta 2

Filiera vocațională, profilul pedagogic, specializarea învățător-educatoare

SUBIECTUL I **(30 puncte)**

5p **1.** Arătați că numărul $a = \log_5 15 - \log_5 3 + \log_5 25$ este egal cu 3.

5p **2.** Fie funcția $f : \mathbf{R} \to \mathbf{R}, f(x) = x^2 - |x|$. Aflați numărul $m \in \mathbf{R}$ pentru care $A(m;m) \in G_f$.

5p **3.** Rezolvați în mulțimea numerelor reale ecuația $49^{3x} = 7^{x^2+5}$.

5p **4.** Să se determine prețul inițial al unui obiect știind că după o majorare cu 25%, urmată cu încă o majorare cu 20% costă acum 6000 RON.

5p **5.** În reperul cartezian *xOy* se consideră punctele $A(5;2a), B(-3;a)$. Aflați numărul a știind că segmentul AB are lungimea de 10.

5p **6.** Arătați că $\sin^2 135^0 - \sin 30^0 = \cos 60^0 - \cos^2 135^0$.

SUBIECTUL al II-lea **(30 puncte)**

Pe mulțimea numerelor reale definim legea de compoziție $x \circ y = 2 - (x-y)^2, \forall x, y \in \mathbf{R}$.

5p **1)** Arătați că $-\sqrt{3} \circ \sqrt{3} = -10$.

5p **2)** Arătați că $x \circ y = \left(\sqrt{2} - x + y\right) \cdot \left(\sqrt{2} + x - y\right), \forall x, y \in \mathbf{R}$.

5p **3)** Arătați că $x \circ \left(x - \sqrt{2}\right) = 0 \ \forall x \in \mathbf{R}$

5p **4)** Aflați numărul real *x*, dacă $x \circ \left(-\frac{1}{2}\right) = \frac{5}{4}$.

5p **5)** Aflați numerele naturale n știind că $n \circ \left(n\sqrt{2}\right) \geq 0$.

5p **6)** Rezolvați în mulțimea numerelor reale ecuația $3^x \circ 3^{x-1} = 2 - 4 \cdot 3^{4042}$

SUBIECTUL al III-lea **(30 puncte)**

Fie matricea $A(x) = \begin{pmatrix} 1 & x \\ -x & 2 \end{pmatrix}, \ x \in \mathbf{R}$.

5p **1)** Arătați că $\sqrt{\det\left(A\left(\frac{1}{2}\right)\right)} \in \mathbf{Q}$.

5p **2)** Arătați că $A^2(1) + A^2(0) = \begin{pmatrix} 1 & 3 \\ -3 & 7 \end{pmatrix}$

5p **3)** Fie matricea $M = A(-10) + A(-9) + ... + A(9) + A(10)$. Arătați că suma elementelor matricei *M* este un număr divizibil cu 9.

5p **4)** Arătați că matricea $A(x) = \begin{pmatrix} 1 & x \\ -x & 2 \end{pmatrix}$ este inversabilă pentru orice număr real *x*.

5p **5)** Calculați inversa matricei $A(2)$.

5p **6)** Determinați numerele reale *a,b* știind că acestea verifică relația $A(2) \cdot \begin{pmatrix} a \\ b \end{pmatrix} = \begin{pmatrix} 8 \\ 2 \end{pmatrix}$.

Simulare județeană - Examenul național de bacalaureat, ianuarie 2023
Proba E.c)
Matematică *M_pedagogic*
Barem de evaluare și de notare

Varianta 2

Filiera vocațională, profilul pedagogic, specializarea învățător-educatoare

SUBIECTUL I **(30 puncte)**

5p	**1)** $a=\log_5\frac{15\cdot 25}{3}$ $a=\log_5 125=3$	**3p** **2p**
5p	**2)** Dacă $m\geq 0, A(0;0), B(2,2)$ Dacă $m<0$, nu avem soluții	**3p** **2p**
5p	**3)** Ecuația $x^2-6x+5=0$ Rezolvare ecuației aflarea soluțiilor $x_1=1, x_2=5$	**2p** **3p**
5p	**4)** Prețul intermediar 5000 Ron Prețul inițial 4000 Ron	**2p** **3p**
5p	**5)** Relația $a^2+64=100$ $a\in\{-6;6\}$	**3p** **2p**
5p	**6)** $\sin^2 135^0=\left(\frac{\sqrt{2}}{2}\right)^2=\frac{1}{2}$ și $\cos^2 135^0=\left(-\frac{\sqrt{2}}{2}\right)^2=\frac{1}{2}$ Finalizare	**2p** **3p**

SUBIECTUL al II-lea **(30 puncte)**

5p	**1)** Calculul parantezei Finalizarea	**2p** **3p**
5p	**2)** Justificarea relației	**5p**
5p	**3)** Calculul parantezei Finalizare	**2p** **3p**
5p	**4)** Ecuația $\left(x+\frac{1}{2}\right)^2=\frac{3}{4}$ Rezolvare ecuației ,aflarea soluțiilor $x\in\left\{\frac{-1-\sqrt{3}}{2};\frac{-1+\sqrt{3}}{2}\right\}$	**2p** **3p**
5p	**5)** Inecuația $n^2\leq\left(6+4\sqrt{2}\right), n\in\mathbf{N}$ $n\in\{0;1;2;3\}$	**2p** **3p**
5p	**6)** Ecuația $\left(2\cdot 3^{x-1}\right)^2=4\cdot 3^{4042}$ Rezolvarea ecuației și $x=2022$	**2p** **3p**

SUBIECTUL al III-lea **(30 puncte)**

5p	**1)** Calcul determinantului $\sqrt{\det\left(A\left(\frac{1}{2}\right)\right)}=\frac{3}{2}\in\mathbf{Q}$	**2p** **3p**
5p	**2)** Calcul $A^2(1)=\begin{pmatrix}0 & 3\\ -3 & 3\end{pmatrix}, A^2(0)=\begin{pmatrix}1 & 0\\ 0 & 4\end{pmatrix}$ Finalizare	**3p** **2p**

5p	**3)** Calculul matricei $M = \begin{pmatrix} 21 & 0 \\ 0 & 42 \end{pmatrix}$ Suma elementelor este 63 , număr divizibil cu 9	**3p** **2p**
5p	**4)** Determinantul $\det A(x) = 2 + x^2 > 0$, determinantul este nenul, matricea este inversabiă pentru orice număr *x* real	**3p** **2p**
5p	**5)** Determinantul $\det A(2) = 6 > 0$ $A^{-1}(2) = \begin{pmatrix} \frac{1}{3} & \frac{-1}{3} \\ \frac{1}{3} & \frac{1}{6} \end{pmatrix}$	**2p** **3p**
5p	**6)** Relația este echivalentă cu $\begin{cases} a + 2b = 8 \\ -2a + 2b = 2 \end{cases}$ Rezolvarea cu soluțiile *a=2, b=3*	**3p** **2p**

Coordonator grup de lucru – M_ pedagogic:
- Bălănescu Daniela, inspector școlar pentru matematică

Grup de lucru – M_ pedagogic
- Brînză Arabela-Adriana, Școala Gimnazială nr. 2 Cernavodă
- Cărnaru Alexandru, Colegiul Național Pedagogic *Constantin Brătescu* Constanța
- Jitaru Cristina, Liceul cu Program Sportiv *Nicolae Rotaru* Constanța
- Zamfirescu Lavinia-Mihaela, Liceul Teoretic *Traian* Constanța

Bibliografie:
1) Matematica pentru examenul de bacalaureat, Editura Clubul matematicienilor, Marian Andronache, Dinu Șerbănescu, Marius Perianu, Claudiu Ciupală, Florian Dumitrel
2) Bacalaureat 2020 Matematica, editura Paralela 45 educațional, Mihai Monea, Steluța Monea, Ioan Șerdrean, Adrian Zanoschi

Simulare județeană - Examenul național de bacalaureat, ianuarie 2023
Proba E.c)
Matematică *M_pedagogic*

Varianta 3

Filiera vocațională, profilul pedagogic, specializarea învățător-educatoare

SUBIECTUL I **(30 puncte)**

5p	**1.** Arătați că $2\left(0{,}1(6)+\frac{1}{3}\right)=1$.
5p	**2.** Se consideră funcția $f:\mathbb{R}\to\mathbb{R}$, $f(x)=2x-2$. Determinați numărul real a pentru care $f(a)=a$.
5p	**3.** Rezolvați în mulțimea numerelor reale ecuația: $5^{x^2+6}=5^{5x}$.
5p	**4.** Prețul unui obiect este 900 de lei. Determinați prețul obiectului după ce se ieftinește de două ori, succesiv, cu 10%.
5p	**5.** În reperul xOy se consideră punctele A(2,-1), B(1,2) și C(-1,-2).Demonstrați că triunghiul ABC este dreptunghic isoscel.
5p	**6.** Calculați: $sin^2 30^0+sin^2 45^0+sin^2 60^0=\frac{3}{2}$.

SUBIECTUL al II-lea **(30 puncte)**

Pe mulțimea numerelor reale se definește legea de compoziție $x*y=x+y-6,\ \forall x,y\in\mathbb{R}$.

5p	**1.** Arătați că $6*0=0$.
5p	**2.** Demonstrați că legea de compoziție $*$ este comutativă.
5p	**3.** Verificați dacă e=6 este elementul neutru pentru legea de compoziție $*$.
5p	**4.** Determinați numerele reale x pentru care $x*x*x=x$.
5p	**5.** Arătați că $1*2*3*4*5*6*7*8*9*10=1$.
5p	**6.** Determinați numerele naturale nenule pare n pentru care $n*n*n*n*n*n<6$.

SUBIECTUL al III-lea **(30 puncte)**

Se consideră matricea $A(a)=\begin{pmatrix} a & 2 \\ 4 & 3\end{pmatrix}$, $a\in\mathbb{R}$.

5p	**1.** Arătați că det($A(1)$)= -5.
5p	**2.** Demonstrați că $A(-a)+A(a)=2A(0),\ \forall a\in\mathbb{R}$.
5p	**3.** Arătați că inversa matricei $A(3)$ este $\begin{pmatrix} 3 & -2 \\ -4 & 3\end{pmatrix}$.
5p	**4.** Determinați valorile reale ale lui a pentru care matricea $A(a)$ este inversabilă.
5p	**5.** Determinați numerele reale a pentru care $A(a^2)-4A(a)+3A(1)=O_2$, unde $O_2=\begin{pmatrix} 0 & 0 \\ 0 & 0\end{pmatrix}$.
5p	**6.** Determinați numerele reale a pentru care $\det(A(a)+A(2))=a^2-15$.

Simulare județeană - Examenul național de bacalaureat, ianuarie 2023
Proba E.c)
Matematică *M_pedagogic*
Barem de evaluare și de notare

Varianta 3

Filiera vocațională, profilul pedagogic, specializarea învățător-educatoare

SUBIECTUL I **(30 puncte)**

5p	**1.** $0,1(6)=\frac{1}{6}$ Finalizare.	**2p** **3p**
5p	**2.** f(a)=2a-2 2a-2=a ⇒ a=2	**2p** **3p**
5p	**3.** $x^2+6=5x \Leftrightarrow x^2-5x+6=0$ $x_1=2\ sau\ x_2=3$	**2p** **3p**
5p	**4.** Prețul după prima ieftinire $900-\frac{10}{100}\cdot 900=810$ Prețul final: $810-\frac{10}{100}\cdot 810=729$ lei	**3p** **2p**
5p	**5.** $AB=\sqrt{10}, AC=\sqrt{10} \Rightarrow \Delta ABC\ isoscel.$ $BC=\sqrt{20}$ și $BC^2=AB^2+AC^2 \Rightarrow \Delta\ este\ dreptunghic$ în A.	**3p** **2p**
5p	**6.** $sin30°=\frac{1}{2}, sin45°=\frac{\sqrt{2}}{2}, cos45°=\frac{\sqrt{2}}{2}, sin60°=\frac{\sqrt{3}}{2}$ Finalizare.	**3p** **2p**

SUBIECTUL al II-lea **(30 puncte)**

5p	**1.** $6*0=6+0-6=$ $=6-6=0$	**3p** **2p**
5p	**2.** $x*y=x+y-6=y+x-6=$ $=y*x \Rightarrow *\ este\ comutativă.$	**3p** **2p**
5p	**3.** $x*6=x+6-6=x$ $6*x=6+x-6=x, \forall x\in\mathbb{R} \Rightarrow e=6$	**2p** **3p**
5p	**4.** $x*x=2x-6, x*x*x=(2x-6)*x=3x-12$ $3x-12=x \Rightarrow x=6$	**3p** **2p**
5p	**5.** $(1*2)*(3*4)*(5*6)*(7*8)*(9*10)=-3*1*5*9*13=$ $=-8*8*13=1$	**3p** **2p**
5p	**6.** $n*n*n*n*n*n=6n-30$ $6n-30<6 \Rightarrow x<6 \Rightarrow x\in\{2,4\}$	**3p** **2p**

SUBIECTUL al III-lea **(30 puncte)**

5p	**1.** $detA=\begin{vmatrix}1 & 2\\ 4 & 3\end{vmatrix}=1\cdot 3-2\cdot 4=$ =3-8= -5	**3p** **2p**
5p	**2.** $A(a)=\begin{pmatrix}-a & 2\\ 4 & 3\end{pmatrix} \Rightarrow A(-a)+A(a)=\begin{pmatrix}0 & 4\\ 8 & 6\end{pmatrix}=$ $=2\begin{pmatrix}0 & 2\\ 4 & 3\end{pmatrix}=2A(0).$	**3p** **2p**
5p	**3.** $\begin{pmatrix}3 & 2\\ 4 & 3\end{pmatrix}\begin{pmatrix}3 & -2\\ -4 & 3\end{pmatrix}=\begin{pmatrix}1 & 0\\ 0 & 1\end{pmatrix}$ $\begin{pmatrix}3 & -2\\ -4 & 3\end{pmatrix}\begin{pmatrix}3 & 2\\ 4 & 3\end{pmatrix}=\begin{pmatrix}1 & 0\\ 0 & 1\end{pmatrix} \Rightarrow A^{-1}=\begin{pmatrix}3 & -2\\ -4 & 3\end{pmatrix}$	**3p** **2p**
5p	**4.** $\det(A(a))=\begin{vmatrix}a & 2\\ 4 & 3\end{vmatrix}=3a-8$ $3a-8\neq 0 \Rightarrow a\neq\frac{8}{3} \Rightarrow a\in\mathbb{R}-\left\{\frac{8}{3}\right\}.$	**2p** **3p**
5p	**5.** $\begin{pmatrix}a^2 & 2\\ 4 & 3\end{pmatrix}-4\begin{pmatrix}a & 2\\ 4 & 3\end{pmatrix}+3\begin{pmatrix}1 & 2\\ 4 & 3\end{pmatrix}=\begin{pmatrix}a^2-4a+3 & 0\\ 0 & 0\end{pmatrix}$ $a^2-4a+3=0 \Rightarrow a_1=1\ și\ a_2=3.$	**2p** **3p**
5p	**6.** $A(a)+A(2)=\begin{pmatrix}a+2 & 4\\ 8 & 6\end{pmatrix} \Rightarrow \begin{vmatrix}a+2 & 4\\ 8 & 6\end{vmatrix}=6a-20$ $6a-20=a^2-15 \Rightarrow a^2-6a+5=0 \Rightarrow a_1=1\ și\ a_2=5.$	**3p** **2p**

Coordonator grup de lucru – M_ pedagogic:
- Bălănescu Daniela, inspector școlar pentru matematică

Grup de lucru – M_ pedagogic
- Brînză Arabela-Adriana, Școala Gimnazială nr. 2 Cernavodă
- Cărnaru Alexandru, Colegiul Național Pedagogic *Constantin Brătescu* Constanța
- Jitaru Cristina, Liceul cu Program Sportiv *Nicolae Rotaru* Constanța
- Zamfirescu Lavinia-Mihaela, Liceul Teoretic *Traian* Constanța

Bibliografie:
1) Matematica pentru examenul de bacalaureat, Editura Clubul matematicienilor, Marian Andronache, Dinu Șerbănescu, Marius Perianu, Claudiu Ciupală, Florian Dumitrel
2) Bacalaureat 2020 Matematica, editura Paralela 45 educațional, Mihai Monea, Steluța Monea, Ioan Șerdrean, Adrian Zanoschi

Simulare județeană - Examenul național de bacalaureat, ianuarie 2023
Proba E.c)
Matematică *M_șt-nat*

Varianta 1

Filiera teoretică, profilul real, specializarea științe ale naturii

SUBIECTUL I **(30 puncte)**

5p **1.** Calculați suma primilor trei termeni ai unei progresii geometrice $(b_n)_{n\geq 1}$, știind că $b_2 = 4$ și $b_3 = -8$.

5p **2.** Se consideră funcția $f : R \to R$, $f(x) = 2 - 2x$. Determinați valorile reale ale lui a pentru care $f(f(a)) = a^2 + 1$.

5p **3.** Rezolvați în mulțimea numerelor reale ecuația $\log_2(2x+5) = \log_2(x^2+3x+6) - 2$.

5p **4.** Determinați numărul submulțimilor cu cel mult 2 elemente ale mulțimii $\{1,2,3,4,5\}$.

5p **5.** În reperul cartezian xOy se consideră punctele $A(2,7), B(-3,2)$ și $C(4,3)$. Determinați ecuația dreptei care trece prin centrul de greutate al triunghiului și este paralelă cu dreapta AC.

5p **6.** Triunghiul ABC are $AB = \sqrt{3}$ și $BC = 2\sqrt{6}$. Arătați că $\sin A = 2\sqrt{2}\sin C$.

SUBIECTUL al II-lea **(30 puncte)**

1. Se consideră matricea $A = \begin{pmatrix} 5 & -3 \\ 7 & -4 \end{pmatrix}$.

5p **a)** Arătați că $A^2 - A + I_2 = O_2$.

5p **b)** Determinați o matrice $B \in M_2(R)$ pentru care $AB = I_2$.

5p **c)** Demonstrați că $A^{2023} - A^{2022} + A^{2021} - 2A^3 + 2A^2 - 2A = O_2$.

2. Pe mulțimea R se consideră legea de compoziție $x * y = \sqrt[3]{2x^3y^3 - 6x^3 - 6y^3 + 21}$.

5p **a)** Arătați că $(-1) * 0 \in N$.

5p **b)** Arătați că pentru orice $x, y \in R$ are loc egalitatea $x * y = \sqrt[3]{2(x^3-3)(y^3-3)+3}$.

5p **c)** Rezolvați în mulțimea numerelor reale ecuația $x * (2x) = x$.

SUBIECTUL al III-lea **(30 puncte)**

1. Se consideră funcția $f : (-1,+\infty) \to R$, $f(x) = 2\ln(x+1) - \dfrac{x}{x+1}$.

5p **a)** Arătați că $f'(x) = \dfrac{2x+1}{(x+1)^2}$, $x \in (-1,+\infty)$.

5p **b)** Determinați intervalele de monotonie ale funcției f.

5p **c)** Demonstrați că ecuația $f(x) = 0$ are o singură rădăcină în intervalul $\left(-\dfrac{1}{2},+\infty\right)$.

2. Se consideră funcția $f : (0,+\infty) \to R$, $f(x) = \dfrac{1}{x^2+4x}$.

5p **a)** Arătați că $\int_1^e (x+4)f(x)dx = 1$.

5p **b)** Arătați că orice primitivă $F : (0,+\infty) \to R$ a funcției f este concavă.

5p **c)** Determinați numărul real $a, a > 1$, astfel încât $\int_1^a \dfrac{e^x}{f(x)}dx = 6e^a - e$.

Simulare județeană - Examenul național de bacalaureat, ianuarie 2023
Proba E.c)
Matematică *M_șt-nat*
Barem de evaluare și de notare

Varianta 1

Filiera teoretică, profilul real, specializarea științe ale naturii

SUBIECTUL I **(30 puncte)**

5p	**1.** $b_3 = b_2 q \Rightarrow q = -2$, unde q este rația progresiei geometrice $(b_n)_{n\geq 1}$ $b_2 = b_1 q \Rightarrow b_1 = -2$, obținem $S_3 = -2+4-8 = -6$	**2p** **3p**
5p	**2.** $f(f(a)) = 2-2(2-2a) = -2+4a$ $f(f(a)) = a^2+1 \Leftrightarrow a^2-4a+3=0 \Rightarrow a \in \{1,3\}$	**2p** **3p**
5p	**3.** $\log_2(2x+5) = \log_2(x^2+3x+6)-2 \Leftrightarrow \log_2(2x+5) = \log_2 \frac{x^2+3x+6}{4}$ $\Leftrightarrow x^2+3x+6 = 8x+20 \Leftrightarrow x^2-5x-14=0 \Rightarrow x=7$ și $x=-2$, care convin	**3p** **2p**
5p	**4.** Submulțimile cu cel mult două elemente ale mulțimii date pot avea 2 elemente, 1 element sau niciun element. $C_5^2 + C_5^1 + C_5^0 = \frac{5!}{2!\cdot 3!} + \frac{5!}{1!\cdot 4!} + \frac{5!}{0!\cdot 5!} = 10+5+1 = 16$, deci se pot scrie 16 submulțimi cu cel mult 2 elemente ale mulțimii date.	**2p** **3p**
5p	**5.** G este centru de greutate pentru triunghiul ABC, $x_G = \frac{x_A+x_B+x_C}{3} = 1, y_G = \frac{y_A+y_B+y_C}{3} = 4$, $G(1,4)$ $d \parallel AC \Rightarrow m_d = m_{AC} = \frac{3-7}{4-2} = -2$ Ecuația dreptei $d: y-4 = -2(x-1) \Leftrightarrow y = -2x+6$	**3p** **2p**
5p	**6.** $\frac{AB}{\sin C} = \frac{BC}{\sin A} \Leftrightarrow \sqrt{3}\sin A = 2\sqrt{6}\sin C$ $\Leftrightarrow \sin A = 2\sqrt{2}\sin C$	**3p** **2p**

SUBIECTUL al II-lea **(30 puncte)**

5p	**1.** a) $A^2 = \begin{pmatrix} 4 & -3 \\ 7 & -5 \end{pmatrix}$, de unde obținem $A^2 - A + I_2 = \begin{pmatrix} 4 & -3 \\ 7 & -5 \end{pmatrix} - \begin{pmatrix} 5 & -3 \\ 7 & -4 \end{pmatrix} + \begin{pmatrix} 1 & 0 \\ 0 & 1 \end{pmatrix} = \begin{pmatrix} 0 & 0 \\ 0 & 0 \end{pmatrix} = O_2$	**2p** **3p**
5p	b) $A^2 - A + I_2 = O_2 \Rightarrow I_2 = A - A^2 = A(I_2 - A)$ Așadar, $B = I_2 - A = \begin{pmatrix} -4 & 3 \\ -7 & 5 \end{pmatrix}$, care verifică relația $AB = I_2$.	**3p** **2p**
5p	c) $A^{2023} - A^{2022} + A^{2021} - 2A^3 + 2A^2 - 2A = A^{2021}\left(A^2 - A + I_2\right) - 2A\left(A^2 - A + I_2\right)$ $= A^{2021}\cdot O_2 - 2A\cdot O_2 = O_2$.	**3p** **2p**
5p	**2.** a) $(-1)*0 = \sqrt[3]{2(-1)^3\cdot 0^3 - 6\cdot(-1)^3 - 6\cdot 0^3 + 21} = \sqrt[3]{6+21}$ $= \sqrt[3]{27} = 3 \in N$	**3p** **2p**
5p	b) $x*y = \sqrt[3]{2x^3y^3 - 6x^3 - 6y^3 + 18 + 3} = \sqrt[3]{2x^3(y^3-3) - 6(y^3-3) + 3} = \sqrt[3]{(y^3-3)(2x^3-6)+3}$ $= \sqrt[3]{2(x^3-3)(y^3-3)+3}$ pentru orice numere reale x și y.	**3p** **2p**

5p	c) Conform punctului *b*) obținem: $x*(2x)=\sqrt[3]{2(x^3-3)(8x^3-3)+3}$ pentru orice x număr real $x*(2x)=x \Leftrightarrow \sqrt[3]{2(x^3-3)(8x^3-3)+3}=x \Leftrightarrow 2(x^3-3)(8x^3-3)+3=x^3$ $\Leftrightarrow (x^3-3)\left[2\cdot(8x^3-3)-1\right]=0$ cu soluțiile $x=\sqrt[3]{3}$, respectiv $x=\sqrt[3]{\frac{7}{16}}$.	2p 3p

SUBIECTUL al III-lea **(30 puncte)**

5p	**1. a)** $f'(x)=(2\ln(x+1))'-\left(\frac{x}{x+1}\right)'=$ $=\frac{2}{x+1}-\frac{1}{(x+1)^2}=\frac{2x+1}{(x+1)^2}$, oricare ar fi $x\in(-1,+\infty)$	2p 3p
5p	**b)** $f'(x)=0 \Leftrightarrow 2x+1=0 \Leftrightarrow x=-\frac{1}{2}$ Pentru $x\in\left(-1,-\frac{1}{2}\right]$, $f'(x)\le 0$, deci f este descrescătoare pe $\left(-1,-\frac{1}{2}\right]$ Pentru $x\in\left[-\frac{1}{2},+\infty\right)$, $f'(x)\ge 0$, deci f este crescătoare pe $\left[-\frac{1}{2},+\infty\right)$	2p 3p
5p	**c)** $f\left(-\frac{1}{2}\right)=-2\ln 2+1<0$, $\lim\limits_{x\to+\infty} f(x)=+\infty$ Cum f este crescătoare pe $\left[-\frac{1}{2},+\infty\right)$ și f continuă, rezultă că ecuația $f(x)=0$ are o singură rădăcină în intervalul $\left(-\frac{1}{2},+\infty\right)$	3p 2p
5p	**2. a)** $\int_1^e (x+4)f(x)dx=\int_1^e \frac{x+4}{x(x+4)}dx=\int_1^e \frac{1}{x}dx=\ln x\Big\|_1^e=$ $=\ln e-\ln 1=1$	3p 2p
5p	**b)** $F'(x)=f(x)$, $x\in(0;+\infty)$, deci $F''(x)=\frac{-2(x+2)}{\left(x^2+4x\right)^2}$, pentru orice $x\in(0;+\infty)$ $F''(x)<0$ pentru orice $x\in(0;+\infty)$, deci orice primitivă F a funcției f este concavă.	2p 3p
5p	**c)** $\int_1^a \frac{e^x}{f(x)}dx=\int_1^a e^x(x^2+4x)dx=e^x(x^2+4x)\Big\|_1^a-\int_1^a (2x+4)e^x dx=$ $e^a(a^2+4a)-5e-e^x(2x+4)\Big\|_1^a+\int_1^a 2e^x dx=e^a(a^2+4a)-5e-e^a(2a+4)+6e+2e^a-2e=$ $(a^2+2a-2)e^a-e$ $(a^2+2a-2)e^a-e=6e^a-e \Leftrightarrow a^2+2a-8=0$ Cum a este număr real, $a>1$, obținem $a=2$.	3p 2p

Coordonator grup de lucru - M_șt-nat:
- Bălănescu Daniela, inspector școlar pentru matematică

Grup de lucru –M_șt-nat:
- Bacula Mariana, Liceul Tehnologic *D. Leonida* Constanța
- Teodorov Corina-Loredana, Școala Gimnazială nr. 24 *Ion Jalea* Constanța
- Berechet Andreea, Colegiul Național Militar *Al. I. Cuza* Constanța
- Goga Georgiana, Colegiul Național *Mihai Eminescu* Constanța
- Zîrnă Luiza, Colegiul Național *Mihai Eminescu* Constanța

Bibliografie:
1. Zanoschi A., Iurea Ghe., Bacalaureat 2021: matematica - M_mate-info, Editura Paralela 45, Pitesti 2020
2. Andronache M., Serbanescu D., Matematica pentru examenul de bacalaureat, M1, Editura Art, Clubul matematicienilor, 2015

Simulare județeană - Examenul național de bacalaureat, ianuarie 2023
Proba E.c)
Matematică *M_șt-nat*

Varianta 2

Filiera teoretică, profilul real, specializarea științe ale naturii

SUBIECTUL I **(30 puncte)**

5p **1.** Se consideră m un număr real. Arătați că numărul $z = (m-3i)^2 + (m+3i)^2$ este real, unde $i^2 = -1$.

5p **2.** Se consideră funcția $f: \mathbb{R} \to \mathbb{R}, f(x) = (3m-1)x^2 - 8x + 3$, unde $m \in \left(\frac{1}{3}; \infty\right)$. Determinați numărul real m, știind că valoarea minimă a funcției f este egală cu -5.

5p **3.** Rezolvați în mulțimea numerelor reale ecuația $\log_2(x^2 + 4x + 11) - 3 = 0$.

5p **4.** Se consideră $A = \{2,4,6,8,9,10\}$. Determinați numărul submulțimilor cu 4 elemente ale mulțimii A, care conțin un număr prim.

5p **5.** În reperul cartezian xOy se consideră punctele $A(-1,3)$ și $B(1,-1)$. Calculați $3a - 2b$ știind că $ax + by + 2 = 0$ este ecuația mediatoarei segmenului AB.

5p **6.** Calculați perimetrul triunghiul ABC, știind că $AB = 6\sqrt{3}$, $A = \frac{7\pi}{12}$ și $B = \frac{\pi}{4}$

SUBIECTUL al II-lea **(30 puncte)**

1. Se consideră matricea $A(x) = \begin{pmatrix} 2 & x & -1 \\ x & -1 & x \\ -1 & x & 2 \end{pmatrix}$, unde x este un număr real.

5p **a)** Arătați că $\det(A(0)) = -3$.

5p **b)** Demonstrați că matricea $A(x)$ este inversabilă, pentru orice număr real x.

5p **c)** Determinați matricea $X \in \mathcal{M}_3(\mathbb{R})$ pentru care $A(1) \cdot X = A(2)$.

2. Pe mulțimea $G = (\sqrt{2}, \infty)$ se definește legea de compoziție $x * y = \sqrt{x^2y^2 - 2x^2 - 2y^2 + 6}$.

5p **a)** Arătați că $x * y = \sqrt{(x^2-2)(y^2-2)+2}$, pentru orice $x, y \in G$.

5p **b)** Determinați simetricul lui $x = \sqrt{2022}$ în raport cu legea „$*$”.

5p **c)** Arătați că numerele $a = (2*2)^2 - 2$, $b = (2*2*2)^2 - 2$, $c = (2*2*2*2)^2 - 2$ sunt termenii consecutivi ai unei progresii geometrice.

SUBIECTUL al III-lea **(30 puncte)**

1. Se consideră funcția $f: \left(\frac{1}{4}, \infty\right) \to \mathbb{R}$, $f(x) = \frac{2x^2+1}{4x-1}$.

5p **a)** Verificați dacă $f'(1) = 0$.

5p **b)** Determinați ecuațiile asimptotelor la graficul funcției f.

5p **c)** Determinați coordonatele punctului de pe graficul funcției f în care tangenta la grafic este paralelă cu axa Ox.

2. Se consideră funcția $f: (0, \infty) \to \mathbb{R}$, $f(x) = \frac{1}{x(x^2+4)}$.

5p **a)** Calculați $\int_1^2 \frac{1}{f(x)} dx$.

5p **b)** Arătați că funcția $F: (0, \infty) \to \mathbb{R}, F(x) = \frac{1}{4}\ln x - \frac{1}{8}\ln(x^2+4)$, este o primitivă a funcției f.

5p **c)** Demonstrați că orice primitivă a funcției $g: (0, \infty) \to \mathbb{R}, g(x) = xf(x)$ este strict crescătoare.

Simulare județeană - Examenul național de bacalaureat, ianuarie 2023
Proba E.c)
Matematică *M_șt-nat*
Barem de evaluare și de notare

Varianta 2

Filiera teoretică, profilul real, specializarea științe ale naturii

SUBIECTUL I **(30 puncte)**

5p	**1.** $z = m^2 - 6mi + 9i^2 + m^2 + 6mi + 9i^2 =$ $= 2m^2 - 18 \in \mathbb{R}$	**3p** **2p**
5p	**2.** $-\frac{\Delta}{4a} = -5 \Rightarrow \frac{9m-19}{3m-1} = -5$ $m = 1$	**3p** **2p**
5p	**3.** $x^2 + 4x + 11 = 8 \Rightarrow x^2 + 4x + 3 = 0$ $x = -3, x = -1$, care convin	**3p** **2p**
5p	**4.** Numărul de submulțimi cu 4 elemente ale lui A, care conțin un număr prim este egal cu $C_5^3 =$ $= \frac{4 \cdot 5}{2} = 10$	**3p** **2p**
5p	**5.** Ecuația mediatoarei segmentului AB este $x - 2y + 2 = 0$ $a = 1, b = -2, 3a - 2b = 7$	**3p** **2p**
5p	**6.** $AC = 6\sqrt{6}, BC = 9\sqrt{2} + 3\sqrt{6}$ Perimetrul = $9\sqrt{2} + 6\sqrt{3} + 9\sqrt{6}$	**3p** **2p**

SUBIECTUL al II-lea **(30 puncte)**

5p	**1.a)** $\det(A(0)) = \begin{vmatrix} 2 & 0 & -1 \\ 0 & -1 & 0 \\ -1 & 0 & 2 \end{vmatrix} =$ $= -4 + 0 + 0 + 1 - 0 - 0 = -3$	**2p** **3p**
5p	**b)** $\det(A(x)) = -6x^2 - 3, \forall x \in \mathbb{R}$ $-6x^2 - 3 \neq 0, \forall x \in \mathbb{R} \Rightarrow A(x)$ este inversabilă, pentru orice număr real x	**2p** **3p**
5p	**c)** Cum $A(x)$ este inversabilă, pentru orice număr real $x \Rightarrow X = A^{-1}(1) \cdot A(2)$ $A^{-1}(1) = \frac{1}{3}\begin{pmatrix} 1 & 1 & 0 \\ 1 & -1 & 1 \\ 0 & 1 & 1 \end{pmatrix}$ $X = \frac{1}{3}\begin{pmatrix} 4 & 1 & 1 \\ -1 & 5 & -1 \\ 1 & 1 & 4 \end{pmatrix}$	**2p** **2p** **1p**
5p	**2.a)** $x * y = \sqrt{x^2y^2 - 2x^2 - 2y^2 + 6} = \sqrt{x^2(y^2-2) - 2y^2 + 4 + 2} =$ $= \sqrt{x^2(y^2-2) - 2(y^2-2) + 2} = \sqrt{(x^2-2)(y^2-2) + 2}$, pentro orice $x, y \in G$	**2p** **3p**
5p	**b)** $x * e = x \Leftrightarrow \sqrt{(x^2-2)(e^2-2)+2} = x \Leftrightarrow (x^2-2)(e^2-2) = x^2 - 2$, pentro orice $x \in G$, deci $e^2 - 2 = 1$ și, cum $e \in G$, obținem $e = \sqrt{3}$ Cum $\sqrt{3} * x = \sqrt{(3-2)(x^2-2)+2} = \sqrt{x^2} = x$, pentru orice $x \in G$, obținem că $e = \sqrt{3}$ este elementul neutru $\sqrt{2022} * x' = \sqrt{3} \Leftrightarrow x' = \sqrt{\frac{4041}{2020}}$ Cum $\sqrt{\frac{4041}{2020}} * \sqrt{2022} = \sqrt{3}$, avem că simetricul lui $\sqrt{2022}$ este $\sqrt{\frac{4041}{2020}}$	**3p** **2p**
5p	**c)** $a = 4, b = 8, c = 16$ $8^2 = 4 \cdot 16 \Leftrightarrow b^2 = a \cdot c \Rightarrow a, b, c$ sunt termenii consecutivi ai unei progresii geometrice	**3p** **2p**

SUBIECTUL al III-lea **(30 puncte)**

5p	**1.a)** $f'(x)=\frac{8x^2-4x-4}{(4x-1)^2}$ $f'(1)=0$	**3p** **2p**
5p	**b)** $l_d\left(\frac{1}{4}\right)=\infty \Rightarrow$ dreapta de ecuație $x=\frac{1}{4}$ este asimptotă verticală la graficul funcției f $\lim\limits_{x\to\infty} f(x)=\infty \Rightarrow$ nu există asimptotă orizontală spre ∞ la graficul funcției f $\lim\limits_{x\to\infty}\frac{f(x)}{x}=\frac{1}{2}; \lim\limits_{x\to\infty}\left(f(x)-\frac{1}{2}x\right)=\frac{1}{8}$; deci dreapta de ecuație $y=\frac{1}{2}x+\frac{1}{8}$ este asimptotă oblică spre ∞ la graficul funcției f	**2p** **1p** **2p**
5p	**c)** $A(a,f(a))$ – punctul situat pe graficul funcției f în care tangenta este paralelă cu axa Ox$\Leftrightarrow$ $f'(a)=0$ $f'(a)=0 \Rightarrow a=1\in\left(\frac{1}{4},\infty\right)$ sau $a=-\frac{1}{2}\notin\left(\frac{1}{4},\infty\right)$, deci, punctul este $A(1,1)$	**2p** **3p**
5p	**2. a)** $\int_1^2\frac{1}{f(x)}dx=\int_1^2(x^3+4x)\,dx=$ $=\frac{x^4}{4}\Big\vert_1^2+4\cdot\frac{x^2}{2}\Big\vert_1^2=\frac{39}{4}$	**2p** **3p**
5p	**b)** F primitivă a lui $f \Leftrightarrow$ $\begin{cases} a)\ F\ derivabilă\ pe\ (0,\infty)(\ adevărat) \\ b)\ F'(x)=f(x),(\forall)x\in(0;\ \infty). \end{cases}$ $F'(x)=\left[\frac{1}{4}\ln x-\frac{1}{8}\ln(x^2+4)\right]'=\frac{1}{4}\cdot\frac{1}{x}-\frac{1}{8}\cdot\frac{2x}{(x^2+4)}=\frac{x^2+4-x^2}{4x(x^2+4)}=\frac{4}{4x(x^2+4)}=$ $\frac{1}{x(x^2+4)}=f(x)$ (adevărat)	**2p** **3p**
5p	**c)** G primitivă a funcției $g\Rightarrow G'(x)=g(x),(\forall)x\in(0;\ \infty)$ $G'(x)=\frac{1}{x^2+4}>0,(\forall)x\in(0;\ \infty)\Rightarrow G$ este strict crescătoare pe $(0,\infty)$	**2p** **3p**

Coordonator grup de lucru - M_șt-nat:
- Bălănescu Daniela, inspector școlar pentru matematică

Grup de lucru –M_șt-nat:
- Bacula Mariana, Liceul Tehnologic *D. Leonida* Constanța
- Teodorov Corina-Loredana, Școala Gimnazială nr. 24 *Ion Jalea* Constanța
- Berechet Andreea, Colegiul Național Militar *Al. I. Cuza* Constanța
- Goga Georgiana, Colegiul Național *Mihai Eminescu* Constanța
- Zîrnă Luiza, Colegiul Național *Mihai Eminescu* Constanța

Bibliografie:
1. Zanoschi A., Iurea Ghe., Bacalaureat 2021: matematica - M_mate-info, Editura Paralela 45, Pitesti 2020
2. Andronache M., Serbanescu D., Matematica pentru examenul de bacalaureat, M1, Editura Art, Clubul matematicienilor, 2015

Simulare județeană - Examenul național de bacalaureat, ianuarie 2023
Proba E.c)
Matematică *M_șt-nat*

Varianta 3

Filiera teoretică, profilul real, specializarea științe ale naturii

SUBIECTUL I **(30 puncte)**

5p **1.** Să se determine modulul numărului complex $z=\frac{3+4i}{i-2}$.

5p **2.** Să se determine valoarea parametrului real $m\neq 0$ pentru care ecuația $mx^2+(2m-1)x+m-2=0$ are două rădăcini reale distincte.

5p **3.** Să se determine coordonatele punctelor de intersecţie cu axele de coordonate ale graficului funcţiei $f:\mathbb{R}\to\mathbb{R}, f(x)=2^{x+3}-2$.

5p **4.** Calculați probabilitatea ca, alegând la întâmplare un număr natural de două cifre, acesta să nu conțină cifra 6.

5p **5.** În reperul cartezian xOy, triunghiul ABC are centrul de greutate $G(3,-1)$ și vâfurile $A(2,0)$ și $B(1,1)$. Arătați că vârful C al triunghiului ABC este situat pe dreapta de ecuație $x+y-2=0$

5p **6.** Dacă $x\in\left(0,\frac{\pi}{4}\right)$, stabiliți semnul expresiei $\frac{\sqrt{\cos 2x}-1}{\sin x}$.

SUBIECTUL al II-lea **(30 puncte)**

1. Se consideră matricele $A=\begin{pmatrix}2 & 1\\ -1 & 2\end{pmatrix}, B=\begin{pmatrix}5 & 4\\ 3 & 1\end{pmatrix}, I_2=\begin{pmatrix}1 & 0\\ 0 & 1\end{pmatrix}$ în $M_2(\mathbb{R})$.

5p **a)** Să se calculeze $A\cdot B$.

5p **b)** Să se rezolve ecuaţia matricială $A\cdot X=B$, unde $X\in M_2(\mathbb{R})$.

5p **c)** Să se determine valorile reale ale lui x pentru care $\det(B-x\cdot I_2)=0$.

2. Pe mulțimea $G=(1,+\infty)$ se definește legea de compoziție asociativă

$$x*y=\sqrt{x^2y^2-x^2-y^2+2}, \forall\, x,y\in G.$$

5p **a)** Arătați că $4*5$ este număr natural.

5p **b)** Determinați elementul neutru al legii „ $*$ ”.

5p **c)** Știind că $(G,*)$ este grup abelian, arătați că funcția $f:(0,+\infty)\to G, f(x)=\sqrt{x+1}$ stabilește un izomorfism de grupuri între $((0,+\infty),\cdot)$ și $(G,*)$.

SUBIECTUL al III-lea **(30 puncte)**

1. Fie funcția $f:[1,\infty)\to\mathbb{R}$, $f(x)=\ln x-\frac{1}{x}+1$.

5p **a)** Să se calculeze $f'(x)$.

5p **b)** Să se determine monotonia funcției f.

5p **c)** Arătați că are loc inegalitatea $1+\ln(x^2+1)\geq\frac{1}{x^2+1}$, $\forall x\geq 0$.

2. Se consideră funcțiile $f:\mathbb{R}\to\mathbb{R}, f(x)=\ln(1+x^2)$ și $F:\mathbb{R}\to\mathbb{R}$, o primitivă a funcției f.

5p **a)** Arătați că $\int_0^1 f'(x)dx=\ln 2$.

5p **b)** Demonstrați că: $\int_1^2 f(x)dx>0$.

5p **c)** Arătați că funcția F este convexă pe $(0,+\infty)$.

Simulare județeană - Examenul național de bacalaureat, ianuarie 2023
Proba E.c)
Matematică *M_șt-nat*
Barem de evaluare și de notare

Varianta 3

Filiera teoretică, profilul real, specializarea științe ale naturii

SUBIECTUL I **(30 puncte)**

5p	**1.** $\lvert z\rvert = \left\lvert \frac{3+4i}{i-2} \right\rvert = \frac{\lvert 3+4i\rvert}{\lvert i-2\rvert} =$	**2p**
	$= \frac{\sqrt{9+16}}{\sqrt{1+4}} = \sqrt{5}$	**3p**
5p	**2.** Se pune condiția $\Delta > 0$ deci $4m+1>0$	**3p**
	Rezultă că $m \in \left(\frac{-1}{4};\infty\right)\setminus\{0\}$.	**2p**
5p	**3.** $Gf \cap OX \Rightarrow y=0 \Rightarrow 2^{x+3}-2=0 \Rightarrow 2^{x+3}=2 \Rightarrow x+3=1 \Rightarrow x=-2 \Rightarrow A(-2,0)$	**3p**
	$Gf \cap OY \Rightarrow x=0 \Rightarrow y=f(0)=2^3-2=6 \Rightarrow B(0,6)$.	**2p**
5p	**4.** Avem $\overline{ab} \in \{10, 11, \dots, 99\} \Rightarrow 90$ numere, deci 90 cazuri posibile	**2p**
	Sunt 72 numere naturale de două cifre care nu conțin cifra 6, deci 72 cazuri favorabile $\Rightarrow P = \frac{nr.cazuri\ favorabile}{nr.cazuri\ posibile} = \frac{72}{90} = \frac{4}{5}$.	**3p**
5p	**5.** $x_G = \frac{x_A+x_B+x_C}{3} \Leftrightarrow 9 = 3 + x_C \Rightarrow x_C = 6$	**3p**
	$y_G = \frac{y+y_B+y_C}{3} \Leftrightarrow -3 = 1 + y_C \Rightarrow y_C = -4$ $C(6,-4)$ și $x_C + y_C - 2 = 0$ este adevărată $\Rightarrow$ $C(6,-4) \in d: x+y-2=0$.	**2p**
5p	**6.** $x \in \left(0,\frac{\pi}{4}\right) \subset \left(0,\frac{\pi}{2}\right) \Rightarrow \sin x > 0, \forall x \in \left(0,\frac{\pi}{4}\right)$	**2p**
	De asemenea, $\cos 2x \in (0,1), \forall x \in \left(0,\frac{\pi}{4}\right) \Rightarrow\ 0 < \sqrt{\cos 2x} < 1, \forall x \in \left(0,\frac{\pi}{4}\right) \Leftrightarrow$ $\sqrt{\cos 2x} - 1 < 0, \forall x \in \left(0,\frac{\pi}{4}\right)$. Atunci, $\frac{\sqrt{\cos 2x}-1}{\sin x} < 0, \forall x \in \left(0,\frac{\pi}{4}\right)$.	**3p**

SUBIECTUL al II-lea **(30 puncte)**

5p	**1. a)** $A \cdot B = \begin{pmatrix} 2 & 1 \\ -1 & 2 \end{pmatrix} \cdot \begin{pmatrix} 5 & 4 \\ 3 & 1 \end{pmatrix} = \begin{pmatrix} 13 & 9 \\ 1 & -2 \end{pmatrix}$.	**5p**
5p	**b)** $\begin{vmatrix} 2 & 1 \\ -1 & 2 \end{vmatrix} = 5 \neq 0 \Rightarrow A^{-1} = \frac{1}{5}\begin{pmatrix} 2 & -1 \\ 1 & 2 \end{pmatrix}$	**3p**
	$A \cdot X = B \Rightarrow X = A^{-1} \cdot B = \frac{1}{5}\begin{pmatrix} 2 & -1 \\ 1 & 2 \end{pmatrix}\begin{pmatrix} 5 & 4 \\ 3 & 1 \end{pmatrix} = \frac{1}{5}\begin{pmatrix} 7 & 7 \\ 11 & 6 \end{pmatrix}$	**2p**
5p	**c)** $B - xI_2 = \begin{pmatrix} 5-x & 4 \\ 3 & 1-x \end{pmatrix}$	**2p**
	$\det(B - xI_2) = x^2 - 6x - 7 \Rightarrow x^2 - 6x - 7 = 0$ cu rădăcinile reale $x_1 = -1,\ x_2 = 7$	**3p**
5p	**2. a)** $4 * 5 = \sqrt{16 \cdot 25 - 16 - 25 + 2}$ $= \sqrt{361} = 19 \in \mathbb{N} \Rightarrow 4 * 5 \in \mathbb{N}$	**2p** **3p**
5p	**b)** Legea „ $*$ ” are element neutru dacă $\exists e \in G = (1,+\infty), x * e = e * x = x, \forall x \in G$ Atunci: $x * e = x, \forall x \in G \Leftrightarrow \sqrt{x^2e^2 - x^2 - e^2 + 2} = x, \forall\ x \in G$, de unde $(e^2-2)(x^2-1) = 0, \forall x \in G \Rightarrow e = \pm\sqrt{2}$	**3p**

	Cum $e=\sqrt{2}\in G=(1,+\infty)$ și $\sqrt{2}*x=\sqrt{2x^2-2-x^2+2}=\lvert x\rvert=x,\forall\, x\in G\Rightarrow$ elementul neutru al legii „ $*$ ” este $e=\sqrt{2}$.	**2p**
5p	**c)** Funcția f este izomorfism de grupuri dacă este morfism de grupuri, adică $f(x\cdot y)=f(x)*f(y),\forall x,y\in(0,+\infty)$ și este bijectivă. Avem $f(x)*f(y)=\sqrt{(x+1)(y+1)-(x+1)-(y+1)+2}=\sqrt{xy+1}=f(x\cdot y),\forall x,y\in(0,+\infty)\Rightarrow$ f este morfism de grupuri Funcția $f:(0,+\infty)\to G, f(x)=\sqrt{x+1}$ este derivabilă pe $(0,+\infty)\Rightarrow f'(x)=\frac{1}{2\sqrt{x+1}}>0,\ \forall x\in(0,+\infty)\Rightarrow f$ este strict crescătoare pe $(0,+\infty)$, de unde, f este injectivă. Avem $\lim\limits_{\substack{x\to 0\\ x>0}} f(x)=1,\ \lim\limits_{x\to\infty} f(x)=+\infty$ și f este continuă și strict crescătoare pe $(0,+\infty)$ $\Rightarrow Im\, f=(1,+\infty)=G\Rightarrow f$ este surjectivă. Cum f este injectivă și surjectivă, rezultă că este bijectivă. Deci, f este izomorfism de grupuri	**2p** **3p**

SUBIECTUL al III-lea **(30 puncte)**

5p	**1. a)** $f'(x)=\frac{1}{x}+\frac{1}{x^2}=\frac{x+1}{x^2}$.	**5p**
5p	**b)** Din a) $f'(x)=\frac{x+1}{x^2}>0,\forall x\geq 1$. Atunci f este strict crescătoare pe $[1,\infty)$.	**2p** **3p**
5p	**c)** Din faptul că f este strict crescătoare pe $[1,\infty)$ $\Rightarrow f(1)\leq f(x),\forall x\geq 1\Leftrightarrow f(x)\geq 0,\forall x\geq 1\Leftrightarrow 1+\ln x\geq\frac{1}{x},\forall x\geq 1$. Inlocuind pe x cu $x^2+1\geq 1,\forall x\geq 0$, obținem $1+\ln(x^2+1)\geq\frac{1}{x^2+1},\ \forall x\geq 0$.	**3p** **2p**
5p	**2. a)** $\int_0^1 f'(x)dx=f(x)\lvert_0^1$ $=f(1)-f(0)=\ln 2-\ln 1=\ln 2$	**3p** **2p**
5p	**b)** Avem, $\ln(1+x^2)>0,\forall x\in[1,2]\Rightarrow f(x)>0,\forall x\in[1,2]$ $\Rightarrow \int_1^2 f(x)dx>0$.	**3p** **2p**
5p	**c)** Fie $F:\mathbb{R}\to\mathbb{R}$ o primitivă a lui f. Atunci F este derivabilă pe $\mathbb{R}$ și $F'(x)=f(x)$, $\forall x\in\mathbb{R}$. $F''(x)=f'(x)=\frac{2x}{1+x^2}>0,\forall x\in(0,+\infty)\Rightarrow F$ este convexă pe $(0,+\infty)$.	**2p** **3p**

Coordonator grup de lucru - M_șt-nat:
- Bălănescu Daniela, inspector școlar pentru matematică

Grup de lucru –M_șt-nat:
- Bacula Mariana, Liceul Tehnologic *D. Leonida* Constanța
- Teodorov Corina-Loredana, Școala Gimnazială nr. 24 *Ion Jalea* Constanța
- Berechet Andreea, Colegiul Național Militar *Al. I. Cuza* Constanța
- Goga Georgiana, Colegiul Național *Mihai Eminescu* Constanța
- Zîrnă Luiza, Colegiul Național *Mihai Eminescu* Constanța

Bibliografie:
1. Zanoschi A., Iurea Ghe., Bacalaureat 2021: matematica - M_mate-info, Editura Paralela 45, Pitesti 2020
2. Andronache M., Serbanescu D., Matematica pentru examenul de bacalaureat, M1, Editura Art, Clubul matematicienilor, 2015

Simulare județeană - Examenul național de bacalaureat, ianuarie 2023
Proba E.c)
Matematică *M_tehnologic*

Varianta 1

Filiera tehnologică: profilul servicii, toate calificările profesionale; profilul resurse, toate calificările profesionale, profilul tehnic, toate calificările profesionale

SUBIECTUL I (30 puncte)

5p **1.** Arătați că $1-6\cdot\left(\frac{1}{2}-\frac{1}{3}\right)=0$.

5p **2.** Se consideră funcția $f:\mathbb{R}\to\mathbb{R}, f(x)=2\cdot x-4$. Determinați numărul real a pentru care $f(a)=2$.

5p **3.** Rezolvați în mulțimea numerelor reale ecuația $\lg(3x-1)=\lg 5$.

5p **4.** Determinați probabilitatea ca, alegând un număr natural n din mulțimea numerelor naturale de două cifre, $\sqrt{n}$ este număr natural impar.

5p **5.** În reperul cartezian xOy se consideră punctele $A(2,1)$ și $B(3,4)$. Determinați coordonatele punctului C, știind că punctul A este mijlocul segmentului BC.

5p **6.** Se consideră triunghiul ABC dreptunghic în A, în care măsura unghiului B este egală cu $30°$ și $AC=4$ Arătați că $BC=8$.

SUBIECTUL al II-lea (30 puncte)

1. Se consideră matricea $A(a)=\begin{pmatrix} a & a \\ 1 & 2a+1 \end{pmatrix}$, unde a este un număr real..

5p **a)** Arătați că $\det A(-1)=2$.

5p **b)** Determinați numărul real a pentru care $2\cdot A(4)+A(-2)=a\cdot A(2)$.

5p **c)** Determinați matricea $X\in M_2(\mathbb{R})$ astfel încât $A(1)\cdot X=A(0)$.

2. Pe mulțimea numerelor reale se definește legea de compoziție $x*y=x+y-6xy$.

5p **a)** Arătați că $1*(-1)=6$.

5p **b)** Arătați că $e=0$ este elementul neutru al legii de compoziție „$*$”.

5p **c)** Determinați numerele întregi a pentru care $a*(3-a)<3$.

SUBIECTUL al III-lea (30 puncte)

1. 1. Se consideră funcția $f:\mathbb{R}\to\mathbb{R}$, $f(x)=x^2\cdot(x-9)+3$.

5p **a)** Arătați că $f'(x)=3x(x-6), x\in\mathbb{R}$.

5p **b)** Determinați intervalele de monotonie a funcției *f*.

5p **c)** Arătați că $\lim\limits_{x\to 1}\frac{f'(x)-f'(1)}{3f(x)-x\cdot f'(x)}=\frac{2}{3}$

2. Se consideră funcția : $\mathbb{R}\to\mathbb{R}$, $f(x)=e^x\cdot(2x-2023)$.

5p **a)** Arătați că $\int_0^1\frac{f(x)}{e^x}dx=-2022$.

5p **b)** Calculați $\int_0^1 f(x)dx$.

5p **c)** Determinați numărul natural $n, n>2$, pentru care $\int_2^n\frac{x}{g(x)\cdot g(-x)}dx=\frac{1}{2}\ln\frac{3}{8}$, unde $g:\mathbb{R}\to\mathbb{R}$, $g(x)=(x-1)\cdot e^{-x}$.

Simulare județeană - Examenul național de bacalaureat, ianuarie 2023
Proba E.c)
Matematică_*M_tehnologic*
Barem de evaluare și de notare

Varianta 1

Filiera tehnologică: profilul servicii, toate calificările profesionale; profilul resurse, toate calificările profesionale, profilul tehnic, toate calificările profesionale

SUBIECTUL I **(30 puncte)**

5p	**1.** $1-6\cdot\left(\frac{1}{2}-\frac{1}{3}\right)=1-6\cdot\frac{1}{6}=$ $=1-1=0$	**3p** **2p**
5p	**2.** $f(a)=2\cdot a-4$ $2a-4=2$, de unde obținem $a=3$	**2p** **3p**
5p	**3.** $3x-1=5$ $x=2$, care convine	**3p** **2p**
5p	**4.** Mulțimea numerelor naturale de două cifre are 90 de elemente, deci sunt 90 de cazuri posibile Numerele naturale n, de două cifre, pentru care $\sqrt{n}$ este număr natural impar sunt 25, 49 și 81, deci sunt 3 cazuri favorabile, de unde obținem $P=\frac{3}{90}=\frac{1}{30}$	**2p** **3p**
5p	**5.** $2=\frac{3+x_C}{2}$ și $1=\frac{4+y_C}{2}$ Deci punctul C are coordonatele $x_C=1$ și $y_C=-2$.	**2p** **3p**
5p	**6.** $\sin B=\frac{AC}{BC}$ $\frac{1}{2}=\frac{4}{BC}$, de unde obținem $BC=8$.	**2p** **3p**

SUBIECTUL al II-lea **(30 puncte)**

5p	**1.a)** $A(-1)=\begin{pmatrix}-1 & -1\\ 1 & -1\end{pmatrix}\Rightarrow \det A(-1)=\begin{vmatrix}-1 & -1\\ 1 & -1\end{vmatrix}=$ $=-1\cdot(-1)-1\cdot(-1)=1+1=2$	**3p** **2p**
5p	**b)** $2\cdot A(4)+A(-2)=2\cdot\begin{pmatrix}4 & 4\\ 1 & 9\end{pmatrix}+\begin{pmatrix}-2 & -2\\ 1 & -3\end{pmatrix}=\begin{pmatrix}6 & 6\\ 3 & 15\end{pmatrix}=$ $=3\cdot\begin{pmatrix}2 & 2\\ 1 & 5\end{pmatrix}=3\cdot A(2)$, de unde obținem $a=3$	**3p** **2p**
5p	**c)** $A(1)=\begin{pmatrix}1 & 1\\ 1 & 3\end{pmatrix}\Rightarrow \det A(1)=2$ și $A^{-1}=\begin{pmatrix}\frac{3}{2} & -\frac{1}{2}\\ -\frac{1}{2} & \frac{1}{2}\end{pmatrix}$ $X=(A(1))^{-1}\cdot A(0)=\begin{pmatrix}-\frac{1}{2} & -\frac{1}{2}\\ \frac{1}{2} & \frac{1}{2}\end{pmatrix}$.	**3p** **2p**
5p	**2. a)** $1*(-1)=1+(-1)-6\cdot 1\cdot(-1)=$ $=1-1+6=6$	**3p** **2p**
5p	**b)** $0*x=0+x-6\cdot 0\cdot x=0+x-0=x$, pentru orice număr real x $x*0=x+0-6\cdot x\cdot 0=x+0-0=x$, pentru orice număr real x, deci $e=0$ este elementul neutru al legii de compoziție" $*$".	**2p** **3p**
5p	**c)** $a*(3-a)=a+3-a-6a\cdot(3-a)=3-6a\cdot(3-a)$, pentru orice număr întreg a $3-6a\cdot(3-a)<3\Leftrightarrow a\cdot(a-3)<0$ și cum a este număr întreg, obținem $a=1$ și $a=2$	**2p** **3p**

SUBIECTUL al III-lea **(30 puncte)**

5p	**1. a)** $f'(x)=3x^2-9\cdot 2x=$ $=3x^2-18x=3x(x-6)$, $x\in\mathbb{R}$	**3p** **2p**
5p	**b)** $f'(x)=0\Leftrightarrow x=0$ sau $x=6$ Pentru orice $x\in(-\infty,0]\cup[6,+\infty)\Rightarrow f'(x)\geq 0$, deci f este crescătoare pe $(-\infty,0]\cup[6,+\infty)$ Pentru orice $x\in[0,6]\Rightarrow f'(x)\leq 0$, deci f este descrescătoare pe $[0,6]$	**2p** **3p**
5p	**c)** $\lim\limits_{x\to 1}\frac{f'(x)-f'(1)}{3f(x)-x\cdot f'(x)}=\lim\limits_{x\to 1}\frac{3(x^2-6x+5)}{9(1-x^2)}=$	**2p**

	$= \lim\limits_{x\to 1} \frac{3(x-1)(x-5)}{-9(x-1)(x+1)} = \lim\limits_{x\to 1} \frac{3(x-5)}{-9(x+1)} = \frac{2}{3}.$	**3p**
5p	**2. a)** $\int_0^1 \frac{f(x)}{e^x} dx = \int_0^1 (2x-2023)dx = (x^2-2023x)\Big\|_0^1 =$ $= 1 - 2023 = -2022$	**3p** **2p**
5p	**b)** $\int_0^1 f(x)dx = \int_0^1 e^x \cdot (2x-2023)dx = e^x \cdot (2x-2023)\Big\|_0^1 - 2e^x\Big\|_0^1 =$ $= e \cdot (2-2023) - 1 \cdot (-2023) - 2e + 2 = -2023e + 2025$	**3p** **2p**
5p	**c)** $\int_2^n \frac{x}{g(x)\cdot g(-x)} dx = \int_2^n \frac{x}{1-x^2} dx = -\frac{1}{2}\int_2^n \frac{(x^2-1)'}{x^2-1} dx = -\frac{1}{2}\ \ln\|x^2-1\|\Big\|_2^n = \frac{1}{2}\ln\frac{3}{n^2-1}$ $\frac{1}{2}\ln\frac{3}{n^2-1} = \frac{1}{2}\ln\frac{3}{8}$ și cum n este număr natural, $n > 2$, obținem $n = 3$.	**3p** **2p**

Coordonator grup de lucru – M_tehnologic:
- Bălănescu Daniela, inspector școlar pentru matematică

Grup de lucru – M_tehnologic
- Bacula Mariana, Liceul Tehnologic *Dimitrie Leonida* Constanța
- Costea Cristina, Liceul Tehnologic *Nicolae Dumitrescu* Cumpăna
- Grassu Mariana, Liceul Cobadin
- Ion Gabriela, Colegiul Economic *Carol I* Constanța

Bibliografie:
1) Variante de subiecte 2022, Centrul Național de Politici și Evaluare în Educație
2) Centrul Naţional de Politici și Evaluare în Educație- model 2023

Simulare județeană - Examenul național de bacalaureat, ianuarie 2023
Proba E.c)
Matematică *M_tehnologic*

Varianta 2

Filiera tehnologică: profilul servicii, toate calificările profesionale; profilul resurse, toate calificările profesionale, profilul tehnic, toate calificările profesionale

SUBIECTUL I **(30 puncte)**

5p **1.** Arătaţi că $1{,}25 : 0{,}25 - 2 \cdot \left(\frac{19}{4} - 3{,}25\right) = 2$.

5p **2.** Rezolvaţi în mulţimea numerelor reale ecuaţia $1 + \sqrt{x-2} = 3$.

5p **3.** Determinaţi valoarea numărului natural *x* pentru care $\log_3(3x+6) = 2$.

5p **4.** După o ieftinire cu 20%, preţul unui produs este de 160 lei. Determinaţi preţul produsului înainte de ieftinire.

5p **5.** În reperul cartezian *xOy* se consideră punctele $A(1,a)$ şi $B(5,-2)$, unde *a* este un număr real. Determinaţi valorile reale ale numărului *a* ştiind că segmentul *AB* are lungimea egală cu 5 cm.

5p **6.** Arătaţi că $\sin^2 115° + \cos^2 65° = 1$.

SUBIECTUL al II-lea **(30 puncte)**

1. Se consideră matricele $I_2 = \begin{pmatrix} 1 & 0 \\ 0 & 1 \end{pmatrix}$ şi $A = \begin{pmatrix} 2 & 2 \\ 5 & 5 \end{pmatrix}$.

5p **a)** Arătaţi că $det(A + I_2) = 8$.

5p **b)** Verificaţi dacă $A \cdot A = 7A$.

5p **c)** Demonstraţi că există o infinitate de matrice $X \in M_2(\mathbb{R})$ pentru care $A \cdot X = X \cdot A$.

2. Pe mulţimea numerelor reale se defineşte legea de corespondenţă $x * y = xy - x + y + 1$.

5p **a)** Arătaţi că $\sqrt{3} * 1 = 2$.

5p **b)** Demonstraţi că $x * y = (x+1)(y-1) + 2$ pentru orice numere reale *x* şi *y*.

5p **c)** Determinaţi numărul real *x* pentru care $(-2) * 3^x = 0$.

SUBIECTUL al III-lea **(30 puncte)**

1. Se consideră funcţia $f: \mathbb{R} \to \mathbb{R}$, $f(x) = x^4 - 8x^2 + 4$.

5p **a)** Calculaţi $\lim\limits_{x \to 1} f(x)$.

5p **b)** Arătaţi că $f'(x) = 4x(x-2)(x+2)$ pentru orice număr real.

5p **c)** Determinaţi ecuaţia tangentei la graficul funcţiei *f* în punctul de abscisă $x = -1$, situat pe graficul funcţiei *f*.

2. Fie funcţiile $f, g: \mathbb{R} \to \mathbb{R}$, $f(x) = 6x - 3$ şi $g(x) = 3x^2 - 3x + 1$.

5p **a)** Verificaţi dacă funcţia *g* este o primitivă a funcţiei *f*.

5p **b)** Calculaţi $\int_0^2 f(x)dx$.

5p **c)** Determinaţi valoarea lui *a*, $a \in \mathbb{Z}$, pentru care $\int_{-2}^{a} \left(3x^2 - g(x)\right)dx = -4$.

Simulare județeană - Examenul național de bacalaureat, ianuarie 2023
Proba E.c)
Matematică_*M_tehnologic*
Barem de evaluare și de notare

Varianta 2

Filiera tehnologică: profilul servicii, toate calificările profesionale; profilul resurse, toate calificările profesionale, profilul tehnic, toate calificările profesionale

SUBIECTUL I **(30 puncte)**

5p	**1.** $125:25-2\cdot(4{,}75-3{,}25)=5-2\cdot 1{,}5=$ $5-3=2$	**3p** **2p**
5p	**2.** $\sqrt{x-2}=2\Leftrightarrow x-2=4$, plus condiția de existență $x=6$, care convine	**3p** **2p**
5p	**3.** $3x+6=9$, plus condiția de existență $x=1$, care convine	**3p** **2p**
5p	**4.** Notăm cu *x* prețul produsului înainte de ieftinire și astfel, $x-\frac{20}{100}x=160$ lei $x=200$ lei	**3p** **2p**
5p	**5.** $5=\sqrt{(-2-a)^2+(5-1)^2}\Leftrightarrow 25=(a+2)^2+16\Leftrightarrow \lvert a+2\rvert=3$ $a+2\in\{-3;3\}\ \Rightarrow a\in\{-5;1\}$	**3p** **2p**
5p	**6.** $\sin 115^\circ=\sin(180^\circ-115^\circ)=\sin 65^\circ$ $\sin^2 115^\circ+\cos^2 65^\circ=1$	**3p** **2p**

SUBIECTUL al II-lea **(30 puncte)**

5p	**1.a)** $A+I_2=\begin{pmatrix}3&2\\5&6\end{pmatrix}\Rightarrow det(A+I_2)=\begin{vmatrix}3&2\\5&6\end{vmatrix}=3\cdot 6-5\cdot 2=$ $18-10=8$	**3p** **2p**
5p	**1.b)** $A\cdot A=\begin{pmatrix}2&2\\5&5\end{pmatrix}\cdot\begin{pmatrix}2&2\\5&5\end{pmatrix}=\begin{pmatrix}14&14\\35&35\end{pmatrix}$ $\begin{pmatrix}14&14\\35&35\end{pmatrix}=7\cdot\begin{pmatrix}2&2\\5&5\end{pmatrix}=7\cdot A$	**3p** **2p**
5p	**1.c)** Fie $X=\begin{pmatrix}x&y\\z&t\end{pmatrix}\in\mathcal{M}_2(\mathbb{R})$, deci $A\cdot X=\begin{pmatrix}2&2\\5&5\end{pmatrix}\cdot\begin{pmatrix}x&y\\z&t\end{pmatrix}=\begin{pmatrix}2x+2z&2y+2t\\5x+5z&5y+5t\end{pmatrix}$ și $X\cdot A=\begin{pmatrix}x&y\\z&t\end{pmatrix}\cdot\begin{pmatrix}2&2\\5&5\end{pmatrix}=\begin{pmatrix}2x+5y&2x+5y\\2z+5t&2z+5t\end{pmatrix}$ iar din egalitatea $\begin{pmatrix}2x+2z&2y+2t\\5x+5z&5y+5t\end{pmatrix}=\begin{pmatrix}2x+5y&2x+5y\\2z+5t&2z+5t\end{pmatrix}$ obținem $z=2{,}5y$ și $t=x+1{,}5y$ și astfel, $X=\begin{pmatrix}x&y\\2{,}5y&x+1{,}5y\end{pmatrix}$ cu *x* și *y* numere reale deci există o infinitate de matrice $X\in\mathcal{M}_2(\mathbb{R})$ pentru care $A\cdot X=X\cdot A$	**3p** **2p**
5p	**2.a)** $\sqrt{3}*1=\sqrt{3}\cdot 1-\sqrt{3}+1+1=$ $\sqrt{3}-\sqrt{3}+2=2$, adevărat	**3p** **2p**
5p	**2.b)** $x*y=xy-x+y-1+2$ $=x(y-1)+(y-1)+2=(y-1)(x+1)+2$	**2p** **3p**
5p	**2.c)** $(-2)*3^x=0\Leftrightarrow(-2+1)(3^x-1)+2=0\Leftrightarrow(-1)(3^x-1)=-2$ $3^x-1=2\Leftrightarrow 3^x=3\Leftrightarrow x=1$	**3p** **2p**

SUBIECTUL al III-lea **(30 puncte)**

5p	**1.a)** $\lim\limits_{x\to 1}f(x)=1-8+4$ $\lim\limits_{x\to 1}f(x)=-3$	**3p** **2p**
5p	**1.b)** $f'(x)=4x^3-8\cdot 2x=4x^3-16x$ $f'(x)=4x(x^2-4)=4x(x-2)(x+2)$	**2p** **3p**
5p	**1.c)** Ecuația tangentei este $y-f(a)=f'(a)(x-a)$, $f'(-1)=12$ și $f(-1)=-3$ După înlocuire obținem $y+3=12(x+1)$ deci ecuația tangentei este $y=12x+9$	**3p** **2p**
5p	**2.a)** Funcția *g* este derivabilă pe $\mathbb{R}$ și $g'(x)=(3x^2-3x+1)'=6x-3=f(x)$ pentru orice număr real *x*, deci funcția *g* este o primitivă a funcției *f*.	**3p** **2p**

5p	**2.b)** $\int_0^2 f(x)dx = \int_0^2 (6x-3)dx =$ $= \left(6 \cdot \frac{x^2}{2} - 3x\right)\Big\|_0^2 = (3x^2 - 3x)\|_0^2 = 6.$	**2p** **3p**
5p	**2.c)** $3x^2 - g(x) = 3x^2 - 3x^2 + 3x - 1 = 3x - 1$ $\int_{-2}^{a} (3x-1)dx = -4 \Leftrightarrow \left(3 \cdot \frac{x^2}{2} - x\right)\Big\|_{-2}^{a} = -4 \Leftrightarrow 3 \cdot \frac{a^2}{2} - a - 8 = -4 \Leftrightarrow$ $3a^2 - 2a - 8 = 0 \Leftrightarrow a \in \left\{-\frac{4}{3}; 2\right\}, de\ unde\ \ a = 2$ convine	**2p** **3p**

Coordonator grup de lucru – M_tehnologic:
- Bălănescu Daniela, inspector școlar pentru matematică

Grup de lucru – M_tehnologic
- Bacula Mariana, Liceul Tehnologic *Dimitrie Leonida* Constanța
- Costea Cristina, Liceul Tehnologic *Nicolae Dumitrescu* Cumpăna
- Grassu Mariana, Liceul Cobadin
- Ion Gabriela, Colegiul Economic *Carol I* Constanța

Bibliografie:
1) Variante de subiecte 2022, Centrul Național de Politici și Evaluare în Educație
2) Centrul Naţional de Politici și Evaluare în Educație- model 2023

Simulare județeană - Examenul național de bacalaureat, ianuarie 2023
Proba E.c)
Matematică *M_tehnologic*

Varianta 3

Filiera tehnologică: profilul servicii, toate calificările profesionale; profilul resurse, toate calificările profesionale, profilul tehnic, toate calificările profesionale

SUBIECTUL I (30 puncte)

5p **1.** Calculați termenul al cincilea al unei progresii geometrice $(b_n)_{n\geq 1}$, în care $b_1 = 3$ și $b_2 = -6$.

5p **2.** Se consideră x_1 și x_2 soluțiile ecuației $2x^2 - 6x + 1 = 0$. Arătați că $x_1 + x_2 - 6x_1x_2 = 0$

5p **3.** Rezolvați în mulțimea numerelor reale ecuația $\sqrt{2x+1} = 5$.

5p **4.** Calculați probabilitatea ca, alegând un număr din mulțimea M={10,20,30,40,50,60,70,80,90}, acesta să fie multiplu de 6.

5p **5.** În reperul cartezian xOy se consideră punctele $A(4,3)$ și $B(8,3)$. Determinați coordonatele punctului C știind că punctul B este mijlocul segmentului AC.

5p **6.** Arătați că $cos^2 30^0 + sin^2 60^0 - 2cos30^0 \cdot sin60^0 = 0$.

SUBIECTUL al II-lea (30 puncte)

1. Se consideră matricele $A = \begin{pmatrix} 1 & 1 \\ -1 & 0 \end{pmatrix}$, $B = \begin{pmatrix} 0 & -1 \\ 1 & 1 \end{pmatrix}$ și $O_2 = \begin{pmatrix} 0 & 0 \\ 0 & 0 \end{pmatrix}$.

5p **a)** Arătați că $\det A = 1$.

5p **b)** Arătați că $B \cdot B + A = O_2$

5p **c)** Determinați $x, y \in (0, +\infty)$, pentru care $A \cdot B + B \cdot A - (A + B) = \begin{pmatrix} \log_2 x & 0 \\ 0 & \log_3 y \end{pmatrix}$.

2. Pe mulțimea numerelor reale se definește legea de compoziție asociativă $x * y = 3xy - \frac{x+y}{3} + 1$

5p **a)** Arătați că $1 * 5 = 14$

5p **b)** Determinați numărul real x pentru care $3 * x = -52$

5p **c)** Determinați numerele natural n pentru care $n * (0 * (3n)) \geq \frac{2n}{3}$

SUBIECTUL al III-lea (30 puncte)

1. Se consideră funcția $f: \mathbb{R} \to \mathbb{R}, f(x) = 7x^3 - 5x^2 + x + 1$.

5p **a)** Arătați că $f'(x) = (3x-1)(7x-1), x \in \mathbb{R}$.

5p **b)** Calculați $\lim\limits_{x\to\infty} \frac{xf'(x)}{f(x)}$.

5p **c)** Demonstrați că $f(x) \leq \frac{52}{49}$, pentru care $x \in \left(-\infty, \frac{1}{3}\right]$.

2. Se consideră funcția $f: \mathbb{R} \to \mathbb{R}, f(x) = \frac{x}{x^2+1}$.

5p **a)** Arătați $\int_{-1}^{1} f(x) \cdot (x^2+1) dx = 0$

5p **b)** Calculați $\int_{0}^{1} (x^2+1) e^x f(x) dx$.

5p **c)** Determinați $a \in (0, +\infty)$ pentru care $\int_{0}^{a} (f(x) - f(-x)) dx = \ln(2a)$.

Simulare județeană - Examenul național de bacalaureat, ianuarie 2023
Proba E.c)
Matematică_*M_tehnologic*
Barem de evaluare și de notare

Varianta 3

Filiera tehnologică: profilul servicii, toate calificările profesionale; profilul resurse, toate calificările profesionale, profilul tehnic, toate calificările profesionale

SUBIECTUL I **(30 puncte)**

1	Rația progresiei geometrice este $q=-2$ $b_5=b_1q^4=3\cdot(-2)^4=48$	**2p** **3p**
2	$x_1+x_2=3,\qquad x_1x_2=\frac{1}{2}$ $x_1+x_2-6x_1x_2=3-6\cdot\frac{1}{2}=3-3=0$	**2p** **3p**
3	$2x+1=25\Rightarrow 2x=24$ $x=12,$ care convine	**3p** **2p**
4	Mulțimea A are 9 elemente, deci sunt 9 cazuri posibile Numerele din mulțimea A care sunt multipli de 6 sunt 30, 60 și 90, deci sunt 3 cazuri favorabile $p=\frac{\text{nr. cazuri favorabile}}{\text{nr. cazuri posibile}}=\frac{3}{9}=\frac{1}{3}$	**3p** **2p**
5	$8=\frac{4+x_C}{2}\Rightarrow x_C=12$ $3=\frac{3+y_C}{2}\Rightarrow y_C=3$	**3p** **2p**
6	$cos30^0=\frac{\sqrt{3}}{2},\ sin60^0=\frac{\sqrt{3}}{2}$ $cos^2 30^0+sin^2 60^0-2cos30^0\cdot sin60^0=(cos30^0-sin60^0)^2=\left(\frac{\sqrt{3}}{2}-\frac{\sqrt{3}}{2}\right)^2=0$	**2p** **3p**

SUBIECTUL al II-lea **(30 puncte)**

1. a)	$\det A=\begin{vmatrix}1&1\\-1&0\end{vmatrix}=1\cdot 0-1\cdot(-1)=$ $=0+1=1$	**3p** **2p**
b)	$B\cdot B=\begin{pmatrix}-1&-1\\1&0\end{pmatrix}$ $B\cdot B+A=\begin{pmatrix}-1&-1\\1&0\end{pmatrix}+\begin{pmatrix}1&1\\-1&0\end{pmatrix}=\begin{pmatrix}0&0\\0&0\end{pmatrix}=O_2$	**3p** **2p**
c)	$A\cdot B=\begin{pmatrix}1&0\\0&1\end{pmatrix},B\cdot A=\begin{pmatrix}1&0\\0&1\end{pmatrix},A+B=\begin{pmatrix}1&0\\0&1\end{pmatrix}\Rightarrow A\cdot B+B\cdot A-(A+B)=\begin{pmatrix}1&0\\0&1\end{pmatrix}$ $\begin{pmatrix}1&0\\0&1\end{pmatrix}=\begin{pmatrix}\log_2 x&0\\0&\log_3 y\end{pmatrix}\Leftrightarrow\begin{cases}\log_2 x=1\\\log_3 y=1\end{cases}$, de unde obținem x=2 și y=3, care convine	**2p** **3p**
2.a)	$1*5=3\cdot 1\cdot 5-\frac{1+5}{3}+1=$ $=15-2+1=14$	**3p** **2p**
b)	$3*x=9x-\frac{3+x}{3}+1=\frac{26x}{3}$, pentru orice număr real x $\frac{26x}{3}=-52$, de unde obținem $x=-6$	**3p** **2p**

c)	$0*(3n)=-n+1 \Rightarrow n*(0*(3n))=n*(-n+1)=\frac{-9n^2+9n+2}{3}$, pentru orice număr natural	**2p**
	$\frac{-9n^2+9n+2}{3} \geq \frac{2n}{3} \Leftrightarrow -9n^2+7n+2 \geq 0,$ și cum n este număr natural, obținem n=0 sau n=1	**3p**

SUBIECTUL al III-lea **(30 puncte)**

1.a)	$f'(x)=7\cdot 3x^2-5\cdot 2x+1=$	**2p**
	$=21x^2-10x+1=(3x-1)(7x-1),\ x\in\mathbb{R}$	**3p**
b)	$\lim\limits_{x\to\infty}\frac{xf'(x)}{f(x)}=\lim\limits_{x\to\infty}\frac{x(3x-1)(7x-1)}{7x^3-5x^2+x+1}=\lim\limits_{x\to\infty}\frac{x^3\left(3-\frac{1}{x}\right)\left(7-\frac{1}{x}\right)}{x^3\left(7-\frac{5}{x}+\frac{1}{x^2}+\frac{1}{x^3}\right)}=$	**2p**
	$=\lim\limits_{x\to\infty}\frac{\left(3-\frac{1}{x}\right)\left(7-\frac{1}{x}\right)}{7-\frac{5}{x}+\frac{1}{x^2}+\frac{1}{x^3}}=3$	**3p**
c)	$f'(x)\geq 0,$ pentru oricare $x\in\left(-\infty,\frac{1}{7}\right]\Rightarrow$ este crescătoare pe $\left(-\infty,\frac{1}{7}\right]$ și $f'(x)\leq 0,$ pentru orice $x\in\left[\frac{1}{7},\frac{1}{3}\right]\Rightarrow$ este descrescătoare pe $\left[\frac{1}{7},\frac{1}{3}\right]$	**2p**
	Cum $f(x)\leq f\left(\frac{1}{7}\right),$ pentru orice $x\in\left(-\infty,\frac{1}{3}\right]$ și $f\left(\frac{1}{7}\right)=\frac{52}{49}$, obținem $f(x)\leq\frac{52}{49},$ pentru orice x $\in\left(-\infty,\frac{1}{3}\right]$	**3p**
2.a)	$\int_{-1}^{1} f(x)(x^2+1)dx=\int_{-1}^{1}\frac{x}{x^2+1}\cdot(x^2+1)dx=\int_{-1}^{1}xdx=\left.\frac{x^2}{2}\right\|_{-1}^{1}=$	**3p**
	$=\frac{1}{2}-\frac{1}{2}=0$	**2p**
b)	$\int_{0}^{1}(x^2+1)e^x f(x)dx=\int_{0}^{1}(x^2+1)e^x\cdot\frac{x}{x^2+1}dx=\int_{0}^{1}xe^x dx=\left.(x-1)e^x\right\|_{0}^{1}=$	**3p**
	$=0-(-1)e^0=1$	**2p**
c)	$\int_{0}^{a}(f(x)-f(-x))dx=\int_{0}^{a}\left(\frac{x}{x^2+1}-\frac{-x}{x^2+1}\right)dx=\int_{0}^{a}\frac{2x}{x^2+1}dx=\left.\ln(x^2+1)\right\|_{0}^{a}=\ln(a^2+1)$	**2p**
	$\ln(a^2+1)=\ln(2a)\Rightarrow a^2+1=2a.$ de unde obținem $a^2-2a+1=0,$ deci $a=1,$ care convine	**3p**

Coordonator grup de lucru – M_tehnologic:
- Bălănescu Daniela, inspector școlar pentru matematică

Grup de lucru – M_tehnologic
- Bacula Mariana, Liceul Tehnologic *Dimitrie Leonida* Constanța
- Costea Cristina, Liceul Tehnologic *Nicolae Dumitrescu* Cumpăna
- Grassu Mariana, Liceul Cobadin
- Ion Gabriela, Colegiul Economic *Carol I* Constanța

Bibliografie:
1) Variante de subiecte 2022, Centrul Național de Politici și Evaluare în Educație
2) Centrul Naţional de Politici și Evaluare în Educație- model 2023

Inspectoratul Școlar Județean Constanța

Simulare județeană - Examenul național de bacalaureat, ianuarie 2023
Proba E. c)
Istorie

Varianta 1

Filiera teoretică, profil umanist, toate specializările; Filiera vocațională – profil artistic, toate specializările; - profil sportiv, toate specializările; - profil pedagogic, specializările: bibliotecar-documentarist, instructor-animator, instructor pentru activități extrașcolare, pedagog școlar; - profil teologic, toate specializările.

- **Toate subiectele sunt obligatorii. Se acordă 10 puncte din oficiu.**
- **Timpul de lucru efectiv este de 3 ore.**

SUBIECTUL I (30 de puncte)

Citiți cu atenție sursele istorice de mai jos:

A. "Dacia a fost una din ultimele regiuni cucerite de Imperiul Roman; anexarea ei a avut loc în urma expedițiilor conduse de împăratul Traian, care a înfrânt în 106 rezistența ultimului rege dac, Decebal. Civilizația romană se răspândise prin comercianți la nordul Dunării câteva secole înainte de cucerirea lui Traian. După 106, administrația și civilizația romană s-au stabilit în noua provincie; o dată cu aceasta au avut loc procese semnalate înainte cu câteva secole și în celelalte provincii ale Imperiului Roman. Romanii aduceau avantajele unei culturi mai rafinate și ale unei prosperități materiale evidente, care atrăgeau o parte a populației cucerite. Este foarte probabil că acest lucru a început în marile orașe. Primii care care au adoptat acest fel de trai erau cei care aparțineau claselor de sus, aristrocrației locale.

Aceștia și-au trimis copiii la școli romane, pentru că numai astfel puteau promova în magistratura imperială. Comercianții se grăbeau și ei să învețe noua limbă, fiindcă latina era limba comerțului. Locuitorii de la sate se asimilează mai încet și își păstrează limba mai bine. Școlile romane erau unul dintre factorii importanți în procesul de romanizare. În școli se învăța latina, limba oficială a administrației, a comerțului și a armatei […]".

(Academia Română, *Istoria românilor*)

B. "Continuitatea daco-romanilor la nordul Dunării a fost și mai este încă mult dezbătută în literatura de specialitate. În disputa dintre adepții și adversarii persistenței daco-romane se reflectă nu numai concepții istorice diametral opuse, ci și stadiul de dezvoltare al cercetărilor privind acest important capitol din istoria noastră veche, indisolubil legat de etnogeneza românilor. Din păcate, discuțiile în această problemă au fost alimentate uneori și de un substrat politic, foarte dăunător adevărului istoric.

Partizanii dispariției romanității în Dacia în vremurile de după Aurelian au înlocuit dezvoltarea istorică internă, firească, cu teoria unui imaginar exod de populație din sudul Dunării. Pornind de la datele vagi și contradictorii ale unor scriitori antici (Eutropius, Iordanes, Festus etc) și invocând apoi lipsa știrilor scrise despre o populație romanică nord-dunăreană, ei neagă existența masivă a daco-romanilor în ținuturile carpato-danubiene. Acești invitați susțin că aici ar fi rămas cel mult niște neînsemnate resturi romanice, care ar fi dispărut în masa migratorilor, fără să fi jucat vreun rol în configurația etno-culturală și social-politică a Daciei în timpul migrațiilor.

În schimb, susținătorii continuității daco-romane, români și străini, au arătat imposibilitatea evacuării întregii sau a majorității populației civile din Dacia la sud de Dunăre. O evacuare totală sau aproape totală a populației civile nu numai că practic era imposibilă, dar ea nu rezultă de fapt nici din relatările autorilor antici care se referă la împrejurările abandonării Daciei de către Imperiul Roman.

În ciuda faptului că scriitorii antici menționează în fosta Dacie romană numai pe migratori, care stăpâneau prin forța armelor și ignoră total populația autohtonă, izvoarele directe (arheologice, numismatice și chiar epigrafice din secolul al IV-lea) furnizează documente certe referitoare la continuitatea și activitatea productivă a daco-romanilor."

(Academia Română, *Istoria românilor*)

Pornind de la aceste surse, răspundeți la următoarele cerințe:

1. Numiți tema istorică precizată în sursa **B.** **2 puncte**

2. Precizați din sursa **A,** o informație referitoare la civilizația romană. **2 puncte**

3. Numiți cele două state din Antichitate, menționate atât în sursa **A,** cât și în sursa **B.** **6 puncte**

4. Scrieți, pe foaia de examen litera corespunzătoare sursei în care se vorbește de factorii romanizării. **3 puncte**

5. Scrieți din sursa **A**, două informații care se află într-o relație cauză-efect, precizând rolul fiecăreia dintre aceste informații (cauză, respectiv efect). **7 puncte**

6. Prezentați alte două teorii istoriografice cu privire la etnogeneza poporului român, în afara celei menționate în sursele date. **6 puncte**

7. Menționați o asemănare între modul în care a fost abordată romanitatea românilor în opera lui Dimitrie Cantemir, respectiv, în lucrările reprezentanților Școlii Ardelene. **4 puncte**

SUBIECTUL al-II-lea (30 de puncte)

Citiți, cu atenție, sursa de mai jos:

„După ce a obținut calitatea de ban al Severinului, Iancu de Hunedoara ajunge în 1441 voievod al Transilvaniei. [...] Începând cu 1441, Iancu a obținut o serie de victorii antiotomane, an de an. În 1443-1444, marele comandant desfășoară o campanie pe teritoriul Serbiei și al Bulgariei, eliberează Nișul și Sofia și amenință chiar centrul Imperiului Otoman. Înspăimântați de această *campanie lungă*, turcii cer pace, care se încheie, grație lui Iancu, la 1444, pe 10 ani. Dar, la stăruințele papale, ale principilor occidentali și ale unor cercuri din Ungaria, se reiau planurile creștine de război, odată cu plecarea flotei venețiene spre Bosfor. Iancu nu a agreat ruperea păcii, dar, odată decizia luată, s-a situat în fruntea oștilor transilvănene, croate și bosniace, luptând alături de oastea regală ungară și de cea a Țării Românești, condusă de Vlad Dracul. Bătălia s-a dat la 10 noiembrie 1444 la Varna, [...], unde oastea puțin numeroasă a creștinilor a fost învinsă de otomani. Copleșitoarea forță numerică și, în parte, incompatibilitatea de tactică militară au decis rezultatul luptei: față de o anumită greutate de mișcare a creștinilor, turcii au mizat pe cavaleria ușoară mobilă și pe atacuri prin surprindere. [...]

Faza războaielor ofensive ale lui Iancu a încetat, mai ales după ce, la 1453, simbolul lumii creștine răsăritene - Constantinopolul - a căzut în mâinile turcilor. La scurtă vreme (1456), sultanul cuceritor, Mehmed al II-lea, se îndrepta spre Dunăre pentru a lua Belgradul (pe atunci cetate ungurească), socotit *cheia Ungariei* și a Europei Centrale. Iancu întărește linia Dunării și menține sistemul de alianțe creat cu țările române. El a adunat o oaste de vreo 30 000 de luptători, formată, în general, din mica nobilime, din cnezi și nobili români, orășeni, din banderii venite din Ungaria, Polonia, Cehia, Germania etc. Atacul principal, dezlănțuit asupra taberei turcești la 22 iulie 1456, a dus la o victorie zdrobitoare a creștinilor. Turcii s-au retras în derută, iar sultanul a fost rănit. Vestea victoriei străbătea Europa, iar numele salvatorului creștinătății era pe buzele tuturor. [...] Ungaria era salvată [...] pentru circa trei sferturi de secol."

(*Marea Istorie Ilustrată a României și a Republicii Moldova*)

Pornind de la această sursă, răspundeți la următoarele cerințe:

1. Numiți o funcție politică precizată în sursa dată. **2 puncte**
2. Precizați secolul în care se desfășoară evenimentele prezentate în sursa dată. **2 puncte**
3. Menționați conducătorul oastei Țării Românești și o cauză a înfrângerii creștinilor la Varna. **6 puncte**
4. Menționați două informații referitoare la acțiunile desfășurate de Iancu în cadrul campaniei din 1443-1444. **6 puncte**
5. Formulați, pe baza sursei date, un punct de vedere referitor la consecințele bătăliei de la Belgrad din 1456, susținându-l cu două informații selectate din sursă. **10 puncte**
6. Argumentați, printr-un fapt istoric relevant, afirmația conform căreia un reprezentant al unei instituții centrale a statelor medievale românești se implică în relațiile internaționale din a doua jumătate a secolului al XV-lea prin acțiuni diplomatice. (Se punctează prezentarea unui fapt istoric relevant și utilizarea conectorilor care exprimă cauzalitatea și concluzia.) **4 puncte**

SUBIECTUL al-III-lea (30 puncte)

Elaborați, în aproximativ două pagini, un eseu despre autonomii locale și state medievale în spațiul românesc (secolele al IX-lea – al XVII-lea), având în vedere:
- menționarea a două izvoare istorice medievale care atestă existența autonomiilor locale în spațiul românesc intracarpatic;
- menționarea a doi factori interni/externi favorabili constituirii statelor medievale românești extracarpatice și a unei acțiuni desfășurate de coroana a maghiară în Transilvania în sec. al XII lea – al XIII lea;
- prezentarea câte unui fapt istoric desfășurat în procesul de formare a Țării Românești/Moldovei și menționarea unei măsuri de consolidare a Țării Românești/Moldovei;
- formularea unui punct de vedere referitor la organizarea instituțională din spațiul românesc intracarpatic, în secolul al XVII-lea și susținerea acestuia printr-un argument istoric.

Notă! Se punctează și utilizarea **limbajului istoric adecvat, structurarea** prezentării, **evidențierea relației cauză-efect**, elaborarea **argumentului istoric** (prezentarea unui fapt istoric relevant și utilizarea conectorilor care exprimă cauzalitatea și concluzia), respectarea **succesiunii cronologice/logice** a faptelor istorice și **încadrarea** eseului în limita de spațiu precizată.

Simulare județeană - Examenul național de bacalaureat, ianuarie 2023
Proba E. c)
Istorie
BAREM DE EVALUARE ȘI NOTARE

Varianta 1

Filiera teoretică, profil umanist, toate specializările; Filiera vocațională – profil artistic, toate specializările; - profil sportiv, toate specializările; - profil pedagogic, specializările: bibliotecar-documentarist, instructor-animator, instructor pentru activități extrașcolare, pedagog școlar; - profil teologic, toate specializările.

- **Se punctează orice modalitate de rezolvare corectă a cerințelor.**
- **Nu se acordă punctaje intermediare, altele decât cele precizate explicit în barem. Nu se acordă fracțiuni de punct.**
- **Se acordă 10 puncte din oficiu. Nota finală se calculează prin împărțirea la zece a punctajului total acordat pentru lucrare.**

SUBIECTUL I (30 de puncte)

1. **2 puncte** pentru răspunsul: *continuitatea daco-romanilor.*
   Se punctează orice mod de redactare a răspunsului corect (prin precizare/menționare sau în enunț).
2. **2 puncte** pentru oricare dintre răspunsurile: *Civilizația romană se răspândise prin comercianți la nordul Dunării câteva secole înainte de cucerirea lui Traian* **sau** *După 106, administrația și civilivilizația romană s-au stabilit în noua provincie.*
   Se punctează orice mod de redactare a răspunsului corect (prin precizare/menționare sau în enunț).
3. Câte **3 puncte** pentru fiecare răspuns*: Dacia,* ***respectiv*** *Imperiul Roman* (sursa **A** și sursa **B**). **Se punctează orice mod de redactare a răspunsului corect (prin precizare/menționare sau în enunț).**
4. **3 puncte** pentru scrierea literei **A.**
5. **7 puncte** pentru scrierea oricărei relații cauză-efect stabilită între două informații selectate din sursa A, precizând rolul fiecăreia dintre aceste informații (cauză, respectiv efect). *Exemplu:* Cauză: *În urma expedițiilor conduse de Traian, care a înfrânt în 106 rezistența ultimului rege dac, Decebal* și Efect: *Administrația și civilizația romană s-au stabilit în noua provincie etc.*
6. Câte **un punct** pentru menționarea oricăror două teorii referitoare , în afara celei la care se referă sursele date **(1px2=2p)** Exemplu: *teoria autohtoniei, teoria imigrationistă.*

   Câte **2 puncte** pentru prezentarea fiecărei teorii menționate, printr-o expunere scurtă prin care sunt precizate două informații referitoare la teorii. **(2px2= 4p) Exemplu:** *Teoria autohtoniei* subliniază originea latină și vechimea românilor pe aceste meleaguri, în spațiul carpato-danubiano-pontic. Aceasta a fost susținută de istorici români (Nicolaus Olahus, Grigore Ureche, Miron Costin, Dimitrie Cantemir ș.a) și străini (Anonymus, Simon de Keza, E. Gibbon, T. Mommsen). *Teoria imigrationistă* a fost prezentată de Robert Roesler după realizarea Imperiului
   dualist, pentru a demonstra temeinicia drepturilor și privilegiilor națiunilor privilegiate și ale religiilor recepte. Acesta prelua idei mai vechi de la Eder și Sulzer pe care le va completa cu noi date: dacii au fost exterminați ca popor după războaiele cu Traian; după 274 provincia a fost părăsită de toți locuitorii; românii au venit în Transilvania în secolul al XIII-lea după stabilirea ungurilor, sașilor și secuilor, fiind păstori nomazi; cuvinte comune din limba albaneză și cea română ar dovedi faptul că s-au format la sud de Dunăre. Toate aceste idei au fost combătute cu argumente solide de către istoricii români și străini etc.
7. **4 puncte** pentru menționarea oricărei asemănări între teoria lui Dimitrie Cantemir și cea a reprezentanților Școlii Ardelene
   Exemplu: *ambele teorii scot în evidență descendența pur romană a poporului român și a limbii române, minimalizând sau eliminând aproape total rolul elementului dac etc.* **Se punctează orice mod de redactare a răspunsului corect (prin precizare/menționare sau în enunț).**

SUBIECTUL al II-lea (30 de puncte)

1. **2 puncte** pentru oricare dintre răspunsurile: ban, voievod, principi, sultan. **Se punctează orice mod de redactare a răspunsului corect (prin precizare/menționare sau în enunț).**

2. **2 puncte** pentru răspunsul: Secolul al XV-lea **Se punctează orice mod de redactare a răspunsului corect (prin precizare/menționare sau în enunț).**
3. **3 puncte** pentru răspunsul: Vlad Dracul **(3px2=6p)**
   3 puncte pentru menționarea oricărei cauze ale înfrângerii creștinilor la Varna. **Exemple**: *copleșitoarea forță numerică; incompatibilitatea de tactică militară* **etc. Se punctează orice mod de redactare a răspunsului corect (prin citat din sursă/menționare sau în enunț).**
4. **câte 3 puncte** pentru menționarea, din sursa dată, a oricăror două informații referitoare la acțiunile desfășurate de Iancu de Hunedoara în cadrul campaniei din 1443-1444 **(3px2=6p)**
   Exemple: *marele comandant desfășoară o campanie pe teritoriul Serbiei și al Bulgariei; eliberează Nișul și Sofia* **etc. Se punctează orice mod de redactare a răspunsului corect (prin citat din sursă/menționare sau în enunț).**
5. **4 puncte** pentru formularea, pe baza sursei date, a oricărui punct de vedere referitor la consecințele bătăliei de la Belgrad
   câte 3 puncte pentru selectarea, din sursa dată, a oricăror două informații care susțin punctul de vedere formulat **(3px2=6p)**
   Exemplu: Victoria de la Belgrad din 1456 a crescut prestigiul lui Iancu pe plan european și a stopat expansiunea otomană către centrul Europei aproape trei sferturi de veac. Informațiile care susțin punctul de vedere sunt: *Vestea victoriei străbătea Europa iar numele salvatorului creștinătății era pe buzele tuturor* și *Ungaria era salvată [...]pentru circa trei sferturi de secol* **etc. Puctajul total (10 puncte) sau cel parțial (7 puncte) se acordă răspunsului care cuprinde atât punctul de vedere, cât și informațiile/informația. Nu se punctează doar punctul de vedere sau doar informațiile/informația.**
6. **4 puncte** pentru argumentarea afirmației date - prezentarea oricărui fapt istoric relevant (**de exemplu:** Tratatul de la Overchelăuți; Scrisoarea adresată de Ștefan cel Mare principilor europeni **etc**.) prin precizarea a două informații referitoare la acest fapt și prin utilizarea conectorilor care exprimă cauzalitatea (*deoarece, pentru că* etc.) și concluzia (*așadar, astfel* etc.).

SUBIECTUL al III-lea (30 de puncte)

Informația istorică – 24 de puncte distribuite astfel:

-câte 3 puncte pentru menționarea a două izvoare istorice medievale care atestă existența autonomiilor locale în spațiul românesc intracarpatic (**de exemplu**: Cronica lui Anonymus, Legenda Sfântului Gerard etc.) **(3px2=6p)**

-câte 2 puncte pentru menționarea oricăror doi factori interni/externi favorabili constituirii statelor medievale românești extracarpatice (**de exemplu:** creșterea demografică, întărirea raporturilor feudale, criza dinastică din Ungaria**,** creșterea influenței Hoardei de Aur **etc.)**

(2px2=4p)

-2 puncte pentru menționarea oricărei acțiuni desfășurate de coroana maghiară în Transilvania în sec. XII-XIII (de exemplu: organizarea Transilvaniei ca voievodat autonom în cadrul Regatului maghiar, colonizarea sașilor și a secuilor **etc**.)

2 puncte pentru menționarea oricărui fapt istoric desfășurat în procesul de formare a Țării Românești/Moldovei (**de exemplu:** unificarea formațiunilor prestatale, cucerirea independenței Țării Românești prin lupta de la Posada/descălecatele lui Dragoș și Bogdan **etc**.)

3 puncte pentru prezentarea faptului istoric menționat – o scurtă expunere în care sunt precizate două informații referitoare la faptul istoric și se utilizează relația cauză-efect

1 punct pentru precizarea **doar** a unei informații referitoare la faptul istoric

2 puncte pentru menționarea oricărei măsuri de consolidare a Țării Românești/Moldovei (**de exemplu:** întemeierea mitropoliilor, emiterea monedei **etc.)**

-1 punct pentru formularea oricărui punct de vedere referitor la organizarea instituțională din spațiul românesc intracarpatic, în secolul al XVII-lea (**de exemplu:** În secolul al XVII-lea, evoluția politică a spațiului românesc intracarpatic este reflectată de organizarea instituțională; În secolul al XVII-lea, în organizarea instituțională din spațiul românesc intracarpatic intervin modificări esențiale **etc.**)

4 puncte pentru **susținerea punctului de vedere** formulat printr-un argument istoric – prezentarea oricărui fapt istoric relevant, prin precizarea a două informații referitoare la acest fapt și utilizarea conectorilor care exprimă cauzalitatea (*deoarece, pentru că* etc.) și concluzia (*așadar, astfel* etc.)

Ordonarea și exprimarea ideilor menționate – 6 puncte distribuite astfel:

2 puncte pentru **utilizarea limbajului istoric** adecvat

1 punct pentru utilizarea parțială a limbajului istoric adecvat

1 punct pentru **structurarea eseului** (introducere – cuprins – concluzie)

2 puncte pentru **respectarea succesiunii cronologice/logice** a faptelor istorice

1 punct pentru respectarea parțială a succesiunii cronologice/logice a faptelor istorice

1 punct pentru **respectarea limitei de spațiu.**

Realizatori subiecte:
Prof. **Nicoleta Benchea**, grad I,
Colegiul Național *Mihai Eminescu* Constanța
Prof. **Dorina Chivu**, grad I,
Liceul Teoretic *Traian* Constanța
Prof. **Mihai Paris,** grad I,
Colegiul Național *Mihai Eminescu* Constanța
Prof. **Anișoara Paris,** grad I,
Liceul Teoretic *Ovidius* Constanța

Inspectoratul Școlar Județean Constanța

Simulare județeană - Examenul național de bacalaureat, ianuarie 2023
Proba E. c)
Istorie

Varianta 2

Filiera teoretică, profil umanist, toate specializările; Filiera vocațională – profil artistic, toate specializările; - profil sportiv, toate specializările; - profil pedagogic, specializările: bibliotecar-documentarist, instructor-animator, instructor pentru activități extrașcolare, pedagog școlar; - profil teologic, toate specializările.

- **Toate subiectele sunt obligatorii. Se acordă 10 puncte din oficiu.**
- **Timpul de lucru efectiv este de 3 ore.**

SUBIECTUL I (30 de puncte)

Citiți cu atenție sursele istorice de mai jos:

A. "Apariția și persistența timp de secole a două state românești în teritoriile dintre Carpații Meridionali și Orientali, Dunăre și Marea Neagră a fost precumpănitor rezultatul situației geopolitice a centrului și estului Europei […]. Întinderea spre răsărit a Țării Românești sub Basarab I și sub fiul său Nicolae Alexandru, spre gurile Dunării și la Marea Neagră […], cuprindea de-a lungul Carpaților Orientali a unei părți însemnate a teritoriului viitoarei țări a Moldovei, părea să deschidă perspectiva constituirii unui singur stat românesc în afara lanțului carpatic. Intervenția hotărâtă a regelui Ludovic I în Moldova, cu intenția de a subordona și chiar de a domina țara, a avut drept rezultat consolidarea voievodatului românesc de la răsărit de Carpați, mai întâi sub egida Ungariei, apoi în opoziție față de ea..[…], cuprinse în aria de expansiune a două forțe rivale – regatul ungar și regatul polon-Țara Românească și Moldova au evoluat ca state separate; cea dintâi în raporturi de colaborare sau antagonism cu Ungaria, cea de-a doua cu Polonia, situație care s-a consolidat tot mai mult în ultimele decenii ale secolului al XIV-lea și în secolul următor".

(M. Bărbulescu, D. Deletant, K. Hitchins, Ș. Papacostea, P. Teodor, *Istoria României*)

B. "Multă vreme s-a crezut că Țara Românescă s-a întemeiat printr-o descălecare din Făgăraș. De acolo ar fi venit Negru Vodă, pe la sfârșitul veacului al XIII-lea și ar fi ocupat ținutul dintre Carpați și Dunăre, întemeind orașe, făcând curți domnești și ridicând biserici. Așa povestește tradiția literară păstrată în cronica cea mai veche a Țării Românești, așa au prezentat lucrurile mulți istorici, influențați, cu siguranță și de întemeierea statului moldovean, care s-a făcut într-adevăr printr-o descălecare. Astăzi știm însă că faptele s-au petrecut altfel. Întemeierea Munteniei nu se datorează unor descălecători veniți din Făgăraș, ci reunirii sub o singură stăpânire românească a diferitelor formațiuni politice, cnezate și voievodate, din dreapta și din stânga Oltului. Ea nu s-a făcut dintr-o dată, într-un singur an, ci a cerut mai multe decenii. A fost precedată de încercarea neizbutită a lui Litovoi și Bărbat și a fost încoronată de strălucita biruință de la Posada a lui Basarab cel Mare, Întemeietorul".

(Constantin C. Giurescu, *Istoria românilor*)

Pornind de la aceste surse, răspundeți la următoarele cerințe:

1. Numiți conducătorul maghiar precizat în sursa **A.** **2 puncte**

2. Precizați din sursa **B,** o informație referitoare la tradiția istorică a întemeierii Țării Românești. **2 puncte**

3. Menționați statul medieval românesc și conducătorul acestuia, la care se referă atât sursa **A,** cât și sursa **B.** **6 puncte**

4. Scrieți, pe foaia de examen litera corespunzătoare sursei care susține că statele medievale românești stabilesc relații politice cu Ungaria și cu Polonia. **3 puncte**

5. Scrieți din sursa **A**, două informații care se află într-o relație cauză-efect, precizând rolul fiecăreia dintre aceste informații (cauză, respectiv efect). **7 puncte**

6. Prezentați două fapte istorice referitoare la organizarea instituțională a spațiului medieval românesc. **6 puncte**

7. Menționați o caracteristică autonomiilor locale atestate în spațiul românesc în secolele al IX-lea –al XI-lea. **4 puncte**

SUBIECTUL al-II-lea (30 de puncte)

Citiți, cu atenție, sursa de mai jos:

„Începând cu secolul al VI-lea intrăm în cea de a doua etapă a formării poporului român; impactul civilizator al imperiului încetează, atât datorită interpunerii masei slave între el și protoromâni, cât și datorită transformărilor interne care-l vor transforma din imperiu roman în imperiu grecesc. Influențele romanizatoare nu s-au putut exercita decât până la această dată, de acum înainte nu mai avem de a face cu un proces de romanizare, ci cu unul de menținere a ei și de asimilare a populațiilor slave așezate în mijlocul protoromânilor; deși ultimii slavi vor fi asimilați, românizați abia în secolul al XII-lea, putem socoti că începând cu secolele IX-X se poate vorbi de un popor român definitiv constituit.

Motivații extraștiințifice au făcut ca încă din veacul al XVIII-lea problema formării poporului român să devină un subiect de aprigă controversă, cu implicații politice; învățații sași și maghiari, negând cu totul continuitatea dacilor în Dacia romană și a daco-romanilor după părăsirea ei de către romani, au așezat vatra sa de formare în sudul Dunării [...].Cercetările arheologice din ultimele decenii au arătat că nu se mai poate vorbi în nici un caz de o singură vatră de formare a celui mai numeros popor sud-est european, indiferent de localizarea ei; poporul român este rezultatul unui îndelung proces de etnogeneză, început cu romanizarea dacilor, încheiat cu românizarea slavilor; el s-a desfășurat pe o întinsă arie geografică, atât la nordul cât și la sudul Dunării, unitar până la căderea frontierei imperiului (602), urmând apoi direcții diferite; ramura nordică a evoluat spre ceea ce alcătuiește astăzi poporul român, în timp ce ramura sudică, împinsă de slavi spre vestul Peninsulei Balcanice, a dat naștere aromânilor, vlahilor balcanici.

Îndelungat a fost și procesul de formare a limbii române, proces care a a evoluat paralel cu cel de formare a noului popor. Genealogic, limba română este urmarea limbii latine populare vorbite pe teritoriul cuprins între provincia Dacia, Munții Balcani și Marea Neagră. În prima etapă, ea a înglobat elemente din idiomul tracic, vorbit de populația în curs de romanizare, idiom din care nu se cunosc astăzi mai mult de 70-80 de cuvinte, iar ulterior a suferit o puternică influență slavă, păstrându-și însă aproape neschimbată structura gramaticală latină."

(Vlad Georgescu, *Istoria românilor. De la origini până în zilele noastre*)

Pornind de la această sursă, răspundeți la următoarele cerințe:

1. Numiți forma de organizare politică, precizată în sursa dată. **2 puncte**
2. Precizați, din sursa dată, secolul în care problema formării poporului român a devenit un subiect de controversă istorică. **2 puncte**
3. Menționați două spații istorice, la care se referă sursa dată. **6 puncte**
4. Menționați, din sursa dată, două informații referitoare la urmările căderii frontierei imperiului. **6 puncte**

5. Formulați, pe baza sursei date, un punct de vedere referitor la procesul de formare a limbii române, susținându-l cu două informații selectate din sursă **10 puncte**
6. Argumentați, printr-un fapt istoric relevant, afirmația conform căreia umaniștii italieni au abordat romanitatea românilor în secolele al XIV-lea – al XV-lea. (Se punctează prezentarea unui fapt istoric relevant și utilizarea conectorilor care exprimă cauzalitatea și concluzia.) **4 puncte**

SUBIECTUL al-III-lea (30 puncte)

Elaborați, în aproximativ două pagini, un eseu despre spațiul românesc în contextul relațiilor internaționale din secolele al XIV-lea – al XVIII-lea, având în vedere:

- menționarea a două acțiuni militare la care participă românii la sfârșitul secolului al XIV-lea și în prima jumătate a secolului al XV-lea și precizarea unei asemănări între acestea;
- prezentarea unei acțiuni diplomatice din a doua jumătate a secolului al XV-lea, referitoare la spațiul românesc;
- mentionarea unei cauze și a unei consecințe ale unei acțiuni militare la care participă românii în secolul al XVI-lea;
- formularea unui punct de vedere referitor la implicarea românilor în relațiile internaționale din a doua jumătate a secolului al XVII-lea - începutul secolului al XVIII-lea și susținerea acestuia printr-un argument istoric.

Notă! Se punctează și utilizarea **limbajului istoric adecvat, structurarea** prezentării, **evidențierea relației cauză-efect**, elaborarea **argumentului istoric** (prezentarea unui fapt istoric relevant și utilizarea conectorilor care exprimă cauzalitatea și concluzia), respectarea **succesiunii cronologice/logice** a faptelor istorice și **încadrarea** eseului în limita de spațiu precizată.

Simulare județeană - Examenul național de bacalaureat, ianuarie 2023
Proba E. c)
Istorie
BAREM DE EVALUARE ȘI NOTARE

Varianta 2

Filiera teoretică, profil umanist, toate specializările; Filiera vocațională – profil artistic, toate specializările; - profil sportiv, toate specializările; - profil pedagogic, specializările: bibliotecar-documentarist, instructor-animator, instructor pentru activități extrașcolare, pedagog școlar; - profil teologic, toate specializările.

- **Se punctează orice modalitate de rezolvare corectă a cerințelor.**
- **Nu se acordă punctaje intermediare, altele decât cele precizate explicit în barem. Nu se acordă fracțiuni de punct.**
- **Se acordă 10 puncte din oficiu. Nota finală se calculează prin împărțirea la zece a punctajului total acordat pentru lucrare.**

SUBIECTUL I (30 de puncte)

1. **2 puncte** pentru răspunsul *: Ludovic I*
   Se punctează orice mod de redactare a răspunsului corect (prin precizare/menționare sau în enunț).

2. **2 puncte** pentru răspunsul: *Țara Românescă s-a întemeiat printr-o descălecare din Făgăraș. De acolo ar fi venit Negru Vodă, pe la sfârșitul veacului al XIII-lea și ar fi ocupat ținutul dintre Carpați și Dunăre, întemeind orașe, făcând curți domnești și ridicând biserici.*
   Se punctează orice mod de redactare a răspunsului corect (prin precizare/menționare sau în enunț).
3. Câte **3 puncte** pentru fiecare răspuns*: Țara Românească,* respectiv *Basarab I.* **Se punctează orice mod de redactare a răspunsului corect (prin precizare/menționare sau în enunț).**
4. **3 puncte** pentru scrierea literei **A**
5. **7 puncte** pentru scrierea oricărei relații cauză-efect stabilită între două informații selectate din sursa **A**, precizând rolul fiecăreia dintre aceste informații (cauză, respectiv efect). *Exemplu:* Cauză: *Apariția și persistența timp de secole a două state românești în teritoriile dintre Carpații Meridionali și Orientali, Dunăre și Marea Neagră* și Efect: *a fost precumpănitor rezultatul situației geopolitice a centrului și estului Europei* **sau** Cauză: *Intervenția hotărâtă a regelui Ludovic I în Moldova, cu intenția de a subordona și chiar de a domina țara* și Efect*: a avut drept rezultat consolidarea voievodatului românesc de la răsărit de Carpați etc.*
6. Câte **un punct** pentru menționarea oricăror două fapte istorice **(1px2=2p)** Exemplu: *Organizarea instituțională a spațiului medieval românesc a fost reprezentată de înființarea mitropoliilor ortodoxe din Țara Românească și din Moldova și emiterea de monedă- simbol al suveranității etc.*
   Câte **2 puncte** pentru prezentarea fiecărui fapt istoric menționat, printr-o expunere scurtă prin care sunt precizate două informații referitoare la evenimentele istorice. **(2px2= 4p)** Exemplu: *În 1359, domnitorul Nicolae Alexandru (1352-1364), înființează Mitropolia de la Curtea de Argeș, prin aducerea lui Jachint de la Vicina, iar în Moldova Petru I Mușat*
   (1375-1391) întemeia mitropolia de la Mirăuți-Suceava (1381-1386), recunoscută de Patriarhia de la Constantinopol în anul 1401, în vremea lui Alexandru cel Bun (1400-1432). Emiterea de monedă proprie a fost realizată de domnitorii Vladislav Vlaicu (1364-1377) în Țara Românească (banul de argint) și de Petru I Mușat în Moldova (grosul de argint) etc.
7. **4 puncte** pentru menționarea oricărei caracteristici a autonomiilor locale atestate în spațiul românesc în secolele al IX-lea –al XI-lea.
   Exemplu: *O caracteristică a autonomiilor locale atestate în spațiul românesc în secolele al IX-lea-al XI-lea constă în conducerea lor de către șefi militari numiți voievozi sau jupani, iar locuitorii acestor autonomii sunt amintiți în izvoarele vremii sub denumiri, precum: vlahi, valahi, volohi, blachi etc.*
   Se punctează orice mod de redactare a răspunsului corect (prin precizare/menționare sau în enunț).

SUBIECTUL al II-lea (30 de puncte)

1. **2 puncte** pentru răspunsul: imperiu. **Se punctează orice mod de redactare a răspunsului corect (prin precizare/menționare sau în enunț).**
2. **2 puncte** pentru răspunsul: secolul al XVIII-lea. **Se punctează orice mod de redactare a răspunsului corect (prin precizare/menționare sau în enunț).**
3. **câte 3 puncte** pentru menționarea oricăror două spații istorice **(3px2=6p)**
   Exemple: Dacia și sudul Dunării; Dacia romană și vestul Peninsulei Balcanice **etc. Se punctează orice mod de redactare a răspunsului corect (prin citat din sursă/menționare sau în enunț).**

4. **câte 3 puncte** pentru menționarea, din sursa dată, a două informații referitoare la urmările căderii frontierei imperiului **(3px2=6p)**

   Exemple: *ramura nordică a evoluat spre ceea ce alcătuiește astăzi poporul român* și *ramura sudică, împinsă de slavi spre vestul Peninsulei Balcanice, a dat naștere aromânilor, vlahilor balcanici.* **Se punctează orice mod de redactare a răspunsului corect (prin citat din sursă/menționare sau în enunț).**
5. **4 puncte** pentru formularea, pe baza sursei date, a oricărui punct de vedere referitor la procesul de formare a limbii române

   câte 3 puncte pentru selectarea, din sursa dată, a oricăror două informații care susțin punctul de vedere formulat **(3px2=6p)**

   Exemplu: Limba română s-a format din latina populară care a asimilat cuvinte de origine dacică și a fost influențată de limba slavă. Informațiile care susțin punctul de vedere sunt: *ea a înglobat elemente din idiomul tracic, vorbit de populația în curs de romanizare* și *ulterior a suferit o puternică influență slavă* **etc. Punctajul total (10 puncte) sau cel parțial (7 puncte) se acordă răspunsului care cuprinde atât punctul de vedere, cât și informațiile/informația. Nu se punctează doar punctul de vedere sau doar informațiile/informația.**
6. **4 puncte** pentru argumentarea afirmației date - prezentarea oricărui fapt istoric relevant **(de exemplu:** declanșarea „cruciadei târzii" **etc**.) prin precizarea a două informații referitoare la acest fapt și prin utilizarea conectorilor care exprimă cauzalitatea (*deoarece, pentru că* etc.) și concluzia (*așadar, astfel* etc.).

SUBIECTUL al III-lea (30 de puncte)

Informația istorică – 24 de puncte distribuite astfel:

- câte 3 puncte pentru menționarea oricăror două acțiuni militare la care participă românii la sfârșitul secolului al XIV-lea și prima jumătate a secolului al XV-lea (**de exemplu**: Bătălia de la Rovine din 1395, Cruciada de la Nicopole din 1396, Campania cea lungă din 1443-1444, Cruciada de la Varna din 1444 **etc.)** **(3px2=6p)**

2 puncte pentru precizarea oricărei asemănări între acestea (**de exemplu:** caracter antiotoman, se înscriu în politica de cruciadă târzie, implicarea voievozilor români **etc.**)

(2px1=2p)

-2 puncte pentru menționarea oricărei acțiuni diplomatice din a doua jumătate a secolului al XV-lea, referitoare la spațiul românesc (**de exemplu:** Tratatul de la Overchelăuți din 1459, Scrisoarea adresată de Ștefan cel Mare principilor europeni din 1475, Tratatul de la Iași din 1475, Tratatul de la Colomeea din1485 **etc**.)

3 puncte pentru prezentarea acțiunii diplomatice menționate – o scurtă expunere în care sunt precizate două informații referitoare la acțiunea diplomatică și se utilizează relația cauză-efect;

1 punct pentru precizarea doar a unei informații referitoare la acțiunea diplomatică

- câte 3 puncte pentru menționarea oricărei cauze și a oricărei consecințe ale unei acțiuni militare la care participă românii în secolulul al XVI-lea (**de exemplu**: pericolul transformării statelor românești în pașalâcuri, susținerea „cruciadelor târzii" **etc.** Ocuparea orașelor București și Târgoviște după bătălia de la Călugăreni**,** Tratatul favorabil încheiat de Mihai Viteazul cu Imperiul Otoman din 1597, reintegrarea Transilvaniei în frontul antiotoman după bătălia de la Șelimbăr **etc.).**

(3px2=6p)

-1 punct pentru formularea oricărui punct de vedere referitor la implicarea românilor în relațiile internaționale din a doua jumătate a secolului al XVII-lea - începutul secolului al XVIII-lea (**de**

exemplu: În a doua jumătate a secolul al XVII-lea-începutul secolului al XVIII-lea, Țările Române, încercând să elimine suzeranitatea otomană au promovat o politică de echilibru între marile puteri vecine **etc.**)

4 puncte pentru **susținerea punctului de vedere** formulat printr-un argument istoric – prezentarea oricărui fapt istoric relevant, prin precizarea a două informații referitoare la acest fapt și utilizarea conectorilor care exprimă cauzalitatea (*deoarece, pentru că* etc.) și concluzia (*așadar, astfel* etc.)

Ordonarea și exprimarea ideilor menționate – 6 puncte distribuite astfel:

- **2 puncte** pentru **utilizarea limbajului istoric** adecvat

1 punct pentru utilizarea parțială a limbajului istoric adecvat

- **1 punct** pentru **structurarea eseului** (introducere – cuprins – concluzie)
- **2 puncte** pentru **respectarea succesiunii cronologice/logice** a faptelor istorice

1 punct pentru respectarea parțială a succesiunii cronologice/logice a faptelor istorice

- **1 punct** pentru **respectarea limitei de spațiu.**

Realizatori subiecte:
Prof. **Nicoleta Benchea**, grad I,
Colegiul Național *Mihai Eminescu* Constanța
Prof. **Dorina Chivu**, grad I,
Liceul Teoretic *Traian* Constanța
Prof. **Mihai Paris,** grad I,
Colegiul Național *Mihai Eminescu* Constanța
Prof. **Anișoara Paris,** grad I,
Liceul Teoretic *Ovidius* Constanța

Inspectoratul Școlar Județean Constanța

Simulare județeană - Examenul național de bacalaureat, ianuarie 2023
Proba E. c)
Istorie

Varianta 3

Filiera teoretică, profil umanist, toate specializările; Filiera vocațională – profil artistic, toate specializările; - profil sportiv, toate specializările; - profil pedagogic, specializările: bibliotecar-documentarist, instructor-animator, instructor pentru activități extrașcolare, pedagog școlar; - profil teologic, toate specializările.

- **Toate subiectele sunt obligatorii. Se acordă 10 puncte din oficiu.**
- **Timpul de lucru efectiv este de 3 ore.**

SUBIECTUL I (30 de puncte)

Citiți cu atenție sursele istorice de mai jos:

A. "Tratatul moldo-polon din 1499 s-a încheiat pe baza unei depline egalități. De acum și până la 1522, când Alexandru Lăpușneanu va relua suzeranitatea regelui Poloniei, domnii Moldovei vor fi parteneri egali ai acestuia. Forma polonă a tratatului, redactată la 15 aprilie 1499 la Cracovia, prevedea ajutorarea lui Ștefan împotriva dușmanilor săi și libertatea comerțului moldovenesc în Polonia. Domnul trebuia să participe la lupta împotriva turcilor alături de regii Poloniei și Ungariei, care la rândul lor se îndatorau în acest caz să apere Moldova. Obligația lui Ștefan de a lua parte la lupta antiotomană a celor doi regi era prevăzută și în tratatul dintre aceștia redactat în aceiași zi și loc. A doua zi, solii lui Ștefan la Cracovia se angajau ca domnul lor să pregătească forma sa a tratatului. Aceasta a fost redactată la 12 iulie 1499 la Hârlău fiind cel mai cuprinzător și mai strălucit tratat, la nivel de egalitate, încheiat vreodată de Ștefan cel Mare".

(Academia Română, *Istoria românilor,* vol. IV)

B. "Pentru a răzbuna înfrângerea suferită la Vaslui, a restabili prestigiul Porții și a readuce Moldova sub dominația otomană, Mahomed al II-lea a hotărât să invadeze din nou Moldova cu o armată și mai numeroasă, comandată de el în persoană, căreia i se adăugau mulți tătari și 12.000 de oșteni ai domnului Țării Românești […].

Așteptându-se la riposta Porții, Ștefan cel Mare a luat măsuri de întărire a sistemului de fortificații, o atenție aparte acordând Chiliei și Cetății Albe, primele care urmau să se opună puternicului dușman; Hotinul, Cetatea Neamțului și Suceava au fost consolidate și aprovizionate ca să poată rezista unui asediu îndelungat. S-au dat dispoziții ca, la apariția primejdiei, să fie otrăvite fântânile, să fie ascunse proviziile în gropi bine camuflate, iar populația să se retragă la adăpostul codrului și al muntelui. Totodată, voievodul a cerut ajutoare de la unguri, transilvăneni, poloni, venețieni. În scrisorile trimise unor conducători de state din Europa el îi avertizase că sultanul va veni negreșit împotriva Moldovei <<cu capul său și cu toată puterea sa>> și că dacă această țară, <<poartă a creștinătății>>, va fi pierdută, <<toată creștinătatea va fi în mare primejdie>>".

(Gheorghe Romanescu, *Marile bătălii ale românilor*)

Pornind de la aceste surse, răspundeți la următoarele cerințe:

1. Numiți o luptă precizată în sursa **B.** **2 puncte**

2. Precizați din sursa **A**, o informație referitoare la tratatul moldo-polon . **2 puncte**

3. Menționați un conducător politic și caracterul războiului purtat la care se referă atât sursa **A,** cât și sursa **B.** **6 puncte**

4. Scrieți, pe foaia de examen litera corespunzătoare sursei care susține că statul moldovean nu devenea vasalul altui stat european **3 puncte**

5. Scrieți din sursa **B** două informații care se află într-o relație cauză-efect, precizând rolul fiecăreia dintre aceste informații (cauză, respectiv efect). **7 puncte**

6. Prezentați alte două fapte istorice referitoare la implicarea românilor în acțiuni militare în Evul Mediu, în secolul al XIV-lea, diferite de cele amintite în sursa de mai sus. **6 puncte**

7. Menționați o caracteristică a unei instituții centrale din spațiul românesc extracarpatic în secolul al XVII-lea. **4 puncte**

SUBIECTUL al-II-lea (30 de puncte)

Citiți, cu atenție, sursa de mai jos:

„Urmașul lui Bărbat a fost probabil Tihomir, iar urmașul lui Tihomir, fiul său Basarab; acesta a lățit sistematic fruntariile statului său, atingând spre sud Dunărea, spre răsărit sudul Moldovei, până spre Chilia; în 1323 oștile sale participă la luptele dintre bulgari și bizantini, iar în anii următori le aflăm în conflict cu tătarii, îndepărtați cu încetul de pe teritoriul țării; în 1327, papa Ioan al XXII-lea îi cere să sprijine activitatea unei misiuni dominicane; în 1330 îl aflăm din nou amestecat în conflictele dintre statele balcanice, tot de partea bulgarilor.

Basarab era încă vasalul regelui maghiar Carol Robert, care-l numește *voievodul nostru*, dar nici creșterea puterii sale, nici politica externă activă pe care o ducea pe cont propriu în sud și în răsărit nu puteau fi pe placul Ungariei. De aceea, în 1330, îndată după înfrângerea bulgarilor și românilor de către sârbi la Velbujd, luând drept pretext ocuparea de către Basarab a unor teritorii socotite ca aparținând coroanei, Carol Robert pornește o expediție împotriva acelui pe care-l numește în mai multe rânduri *răzvrătit, nesupus, necredincios*. După reocuparea Severinului și respingerea cererilor de pace ale voievodului, care se oferea să recunoască suzeranitatea regelui și care promitea pe deasupra un tribut anual și o despăgubire specială de 7000 de mărci de argint (74 kg aur), Carol Robert pătrunde în Țara Românească, ajunge până la Argeș, dar este obligat să se retragă spre Transilvania fără a fi reușit să angajeze o luptă decisivă cu oastea românilor; surprinsă în munți, la Posada, pe drumul de întoarcere, oștirea maghiară este zdrobită de Basarab, regele însuși reușind să scape cu multă greutate prin fugă. Bătălia de la Posada a însemnat sfârșitul suzeranității maghiare și apariția primului stat românesc independent.”

(Vlad Georgescu, *Istoria românilor. De la origini până în zilele noastre*)

Pornind de la această sursă, răspundeți la următoarele cerințe:

1. Numiți demnitatea religioasă, precizată în sursa dată. **2 puncte**
2. Precizați secolul în care se desfășoară evenimentele prezentate în sursa dată. **2 puncte**
3. Menționați două spații istorice, la care se referă sursa dată. **6 puncte**
4. Menționați, din sursa dată, două informații referitoare la acțiunile desfășurate de Basarab anterior anului 1330. **6 puncte**
5. Formulați, pe baza sursei date, un punct de vedere referitor la bătălia de la Posada, susținându-l cu două informații selectate din sursă. **10 puncte**

6. Argumentați, printr-un fapt istoric relevant, afirmația conform căreia autonomiile locale au contribuit la constituirea statului medieval românesc de la est de Carpați.(Se punctează prezentarea unui fapt istoric relevant și utilizarea conectorilor care exprimă cauzalitatea și concluzia.) **4 puncte**

SUBIECTUL al-III-lea (30 puncte)

Elaborați, în aproximativ două pagini, un eseu despre romanitatea românilor în viziunea istoricilor, având în vedere:

- menționarea a două izvoare istorice externe referitoare la romanitatea românilor în secolele al VII-lea – al XIII-lea;
- menționarea a două cauze ale abordării romanității românilor în secolele al XV-lea - al XVIII - lea și a doi reprezentanți ai acestei perioade care au susținut romanitatea românilor;
- prezentarea unei teorii istoriografice din secolul al XIX-lea care combate romanitatea românilor și continuitatea populației romanizate la nord de Dunăre;
- formularea unui punct de vedere referitor la evoluția ideii romanității românilor în perioada totalitarismului și susținerea acestuia printr-un argument istoric.

Notă! Se punctează și utilizarea **limbajului istoric adecvat, structurarea** prezentării, **evidențierea relației cauză-efect**, elaborarea **argumentului istoric** (prezentarea unui fapt istoric relevant și utilizarea conectorilor care exprimă cauzalitatea și concluzia), respectarea **succesiunii cronologice/logice** a faptelor istorice și **încadrarea** eseului în limita de spațiu precizată.

Simulare județeană - Examenul național de bacalaureat, ianuarie 2023
Proba E. c)
Istorie
BAREM DE EVALUARE ȘI NOTARE

Varianta 3

Filiera teoretică, profil umanist, toate specializările; Filiera vocațională – profil artistic, toate specializările; - profil sportiv, toate specializările; - profil pedagogic, specializările: bibliotecar-documentarist, instructor-animator, instructor pentru activități extrașcolare, pedagog școlar; - profil teologic, toate specializările.

- **Se punctează orice modalitate de rezolvare corectă a cerințelor.**
- **Nu se acordă punctaje intermediare, altele decât cele precizate explicit în barem. Nu se acordă fracțiuni de punct.**
- **Se acordă 10 puncte din oficiu. Nota finală se calculează prin împărțirea la zece a punctajului total acordat pentru lucrare.**

SUBIECTUL I (30 de puncte)

1. **2 puncte** pentru răspunsul : *Vaslui* .**Se punctează orice mod de redactare a răspunsului corect (prin precizare/menționare sau în enunț).**
2. **2 puncte** pentru oricare din răsunsurile: *Tratatul moldo-polon din 1499 s-a încheiat pe baza unei depline egalități* **sau** *Domnul trebuia să participe la lupta împotriva turcilor alături de regii Poloniei și Ungariei, care la rândul lor se îndatorau în acest caz să apere Moldova.***Se punctează orice mod de redactare a răspunsului corect (prin precizare/menționare sau în enunț).**
3. Câte **3 puncte** pentru fiecare răspuns*:* (sursa **A** și sursa **B**). *Ștefan cel Mare și caracter*

antiotoman. **Se punctează orice mod de redactare a răspunsului corect (prin precizare/menționare sau în enunț).**

4. **3 puncte** pentru scrierea literei **A.**
5. **7 puncte** pentru scrierea oricărei relații cauză-efect stabilită între două informații selectate din sursa **B**, precizând rolul fiecăreia dintre aceste informații (cauză, respectiv efect). Exemplu*:* Cauză: *Pentru a răzbuna înfrângerea suferită la Vaslui, a restabili prestigiul Porții și a readuce Moldova sub dominația otomană* și Efect: *Mahomed al II-lea a hotărât să invadeze din nou Moldova cu o armată și mai numeroasă, comandată de el în persoană* **sau** Cauză*: Așteptându-se la riposta Porții*, și Efect: *Ștefan cel Mare a luat măsuri de întărire a sistemului de fortificații, o atenție aparte acordând Chiliei și Cetății Albe etc.*
6. Câte **un punct** pentru menționarea oricăror două confruntări militare, în afara celei la care se referă sursa dată **(1px2=2p)** Exemplu: Confruntarea de la Rovine (1395) și Cruciada de la Nicopole (1396) etc.

Câte **2 puncte** pentru prezentarea fiecărei confruntări militare, printr-o expunere scurtă prin care sunt precizate două informații referitoare la confruntare . **Exemplu:** În secolul al XIV-lea domnitorii români s-au opus expansiunii otomane, în cadrul acțiunilor numite "cruciade târzii". Un domnitor român care se evidențiază în aceste confruntări a fost Mircea cel Bătrân, voievod al Țării Românești. Acesta se va confrunta cu sultanul Baiazid I Fulgerul în confruntările de la Rovine (1395) și de la Nicopole (1396). În prima confruntare Mircea cel Bătrân obține victoria, iar tentativa de a transforma Țara Românească în pașalâc, este sortită eșecului. În aceste condiții Mircea va pierde temporar controlul asupra unei părți a țării, confruntându-se cu pretendenți la tron, susținuți de marii boieri. În 1396, la Nicopole, domnul muntean va participa alături de Sigismund de Luxemburg, regele maghiar, în lupta împotriva aceluiași sultan otoman. Cruciații au fost înfrânți, iar unii creștini au fost luați prizonieri. Mircea cel Bătrân s-a întors în țară și va conduce cu înțelepciune, după aceste evenimente tulburi etc.

(2px2= 4p)

7. **4 puncte** pentru menționarea oricărei caracteristici a unei instituții centrale, din secolul al XVII-lea

Exemplu: O caracteristică a unei instituții centrale, respectiv domnia, din spațiul românesc extracarpatic în secolul al XVII-lea a fost aceea că s-a apropiat de puteri europene creștine, precum Austria și Rusia. Este cazul domnitorului Constantin Brâncoveanu, care a stabilit contacte diplomatice cu Rusia. La aceasta se adăugau presiunile Austriei, aflată în expansiune, cât și ale Poloniei, aflată într-o revigorare politică etc.

Se punctează orice mod de redactare a răspunsului corect (prin precizare/menționare sau în enunț).

SUBIECTUL al II-lea (30 de puncte)

1. **2 puncte** pentru răspunsul: papa **Se punctează orice mod de redactare a răspunsului corect (prin precizare/menționare sau în enunț).**

2. **2 puncte** pentru răspunsul: al XIV-lea **Se punctează orice mod de redactare a răspunsului corect (prin precizare/menționare sau în enunț).**

3. **câte 3 puncte** pentru menționarea oricăror două spații istorice . **(3px2=6p) Exemple**: sudul Moldovei și Chilia; Țara Românească și Transilvania **etc. Se punctează orice mod de redactare a răspunsului corect (prin citat din sursă/menționare sau în enunț).**

4. **câte 3 puncte** pentru menționarea, din sursa dată, a oricăror două informații referitoare la acțiunile desfășurate de Basarab anterior anului 1330. **Exemple:** *acesta a lățit sistematic fruntariile statului său; în 1323 oștile sale participă la luptele dintre bulgari și bizantini* **etc. Se punctează orice mod de redactare a răspunsului corect (prin citat din sursă/menționare sau în enunț). (3px2=6p).**

5. **4 puncte** pentru formularea, pe baza sursei date, a oricărui punct de vedere referitor la bătălia de la Posada

câte 3 puncte pentru selectarea, din sursa dată, a oricăror două informații care susțin punctul de vedere formulat **(3px2=6p)**

Exemple: Eșecul oștirii maghiare la Posada a consacrat înlăturarea suzeranității maghiare și independența Țării Românești. Informațiile care susțin punctul de vedere sunt: *oștirea maghiară este zdrobită de Basarab* și *Bătălia de la Posada a însemnat sfârșitul suzeranității maghiare și apariția primului stat românesc independent* sau atacată prin surprindere la Posada, oastea maghiară este înfrântă de Basarab, regele însuși a scăpat cu greu din dezastru. Informațiile care susțin punctul de vedere sunt: *surprinsă în munți, la Posada,* [...], *oștirea maghiară este înfrântă de Basarab* și *regele însuși reușind să scape cu multă greutate prin fugă* **etc. Punctajul total (10 puncte) sau cel parțial (7 puncte) se acordă răspunsului care cuprinde atât punctul de vedere, cât și informațiile/informația. Nu se punctează doar punctul de vedere sau doar informațiile/informația.**

6. **4 puncte** pentru argumentarea afirmației date - prezentarea oricărui fapt istoric relevant (**Exemplu:** Descălecatul lui Dragoș, Descălecatul lui Bogdan) prin precizarea a două informații referitoare la acest fapt și prin utilizarea conectorilor care exprimă cauzalitatea (*deoarece, pentru că* etc.) și concluzia (*așadar, astfel* etc.).

SUBIECTUL al III-lea (30 de puncte)

Informația istorică – 24 de puncte distribuite astfel:

-câte 3 puncte pentru menționarea oricăror două izvoare istorice externe referitoare la romanitatea românilor în secolele al VII - lea – al XIII-lea (**de exemplu**: „Strategikon" din secolul al VII-lea, „Despre administrarea Imperiului" din secolul al X-lea **etc.**) **(3px2=6p)**

-câte 2 puncte pentru menționarea oricăror două cauze ale abordării romanității românilor în secolele al XV-lea – al XVIII - lea și a oricăror doi reprezentanți ai acestei perioade care au susținut romanitatea românilor (**de exemplu:** declanșarea „cruciadei târzii", intrarea spațiului românesc în sfera de interese a papalității și misionarilor ei **etc.**, Poggio Bracciolini, Flavio Biondo, Nicolaus Olahus, Grigore Ureche **etc.**)

(2px4=8p)

-2 puncte pentru menționarea teoriei imigrationiste/roesleriene

3 puncte pentru prezentarea teoriei imigrationiste/roesleriene - o scurtă expunere în care sunt precizate două informații referitoare la teoria roeslerană și se utilizează relația cauză-efect;

1 punct pentru precizarea doar a unei informații referitoare la teoria imigrationistă/ roeslerană

- 1 punct pentru formularea oricărui punct de vedere referitor la evoluția ideii romanității românilor în perioada totalitarismului (**de exemplu:** În perioada comunistă, între 1945-1989, pe fondul sovietizării culturii și a naționalismului agresiv, evoluția ideii romanității românilor a cunoscut denaturări și exagerări **etc.**)

4 puncte pentru **susținerea punctului de vedere** formulat printr-un argument istoric – prezentarea oricărui fapt istoric relevant, prin precizarea a două informații referitoare la acest fapt și utilizarea conectorilor care exprimă cauzalitatea (*deoarece, pentru că* etc.) și concluzia (*așadar, astfel* etc.)

Ordonarea și exprimarea ideilor menționate – 6 puncte distribuite astfel:

- **2 puncte** pentru **utilizarea limbajului istoric** adecvat

  1 punct pentru utilizarea parțială a limbajului istoric adecvat
- **1 punct** pentru **structurarea eseului** (introducere – cuprins – concluzie)
- **2 puncte** pentru **respectarea succesiunii cronologice/logice** a faptelor istorice

  1 punct pentru respectarea parțială a succesiunii cronologice/logice a faptelor istorice
- **1 punct** pentru **respectarea limitei de spațiu.**

Realizatori subiecte:
Prof. **Nicoleta Benchea**, grad I,
Colegiul Național *Mihai Eminescu* Constanța
Prof. **Dorina Chivu**, grad I,
Liceul Teoretic *Traian* Constanța

Inspectoratul Școlar Județean Constanța

Simulare județeană - Examenul de bacalaureat național, Ianuarie 2023

Proba E. d)

FIZICĂ

Filiera teoretică – Profilul real, Filiera vocaţională – Profilul militar

- Sunt obligatorii toate subiectele din două arii tematice dintre cele patru prevăzute de programă, adică: A. MECANICĂ, B. ELEMENTE DE TERMODINAMICĂ, C. PRODUCEREA ŞI UTILIZAREA CURENTULUI CONTINUU, D. OPTICĂ
- Se acordă zece puncte din oficiu. Timpul de lucru efectiv este de trei ore.

A. MECANICĂ — Varianta 1

Se consideră acceleraţia gravitaţională $g = 10 m/s^2$.

I. Pentru itemii 1-5 scrieţi pe foaia de răspuns litera corespunzătoare răspunsului corect. (15 puncte)

1. Mărimea fizică a cărei unitate de măsură în S.I. poate fi scrisă sub forma $kg \cdot m^2 \cdot s^{-3}$ este: **(3p)**

a. viteza **b.** puterea **c.** impulsul **d.** forţa.

2 Randamentul planului înclinat depinde: **(3p)**

a. de energia cinetică inițială a corpului și de lungimea planului înclinat

b. de coeficientul de frecare la alunecare și de unghiul format de plan cu orizontala

c. numai de lungimea planului înclinat

d. numai de forța de tracțiune ce acționează asupra corpului.

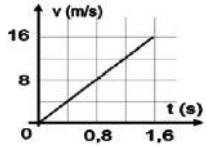

3. O piatră cade liber, fără frecare, de la etajul unui bloc. Dependența de timp a vitezei pietrei până la atingerea solului este redată în figura alăturată. Înălțimea de la care cade piatra este egală cu: **(3p)**

a. 6,4 m **b.** 12,8 m **c.** 16 m **d.** 32 m

4. Doi patinatori ($m_1 = 50kg$ și $m_2 = 70$ kg) sunt în repaus pe un patinoar. Ei țin în mâini capetele unui fir inextensibil. La un moment dat, cel cu masă mai mică începe să tragă de fir și, astfel, el capătă o accelerație $a_1 = 0,35 m/s^2$, orientată spre celălalt patinator. Se neglijează frecările dintre patinatori și mediul înconjurător. Accelerația patinatorului cu masă mai mare este: **(3p)**

a. $0,70 m/s^2$ **b.** $0,30 m/s^2$ **c.** $0,50 m/s^2$ **d.** $0,25 m/s^2$

5. Un muncitor ridică uniform, pe verticală, de la nivelul solului până la înălțimea h = 14m un sac cu masa m = 30 kg în intervalul de timp $\Delta t = 1$ min. Puterea dezvoltată de muncitor este egală cu: **(3p)**

a. 700W **b.** 7W **c.** 0,07kW **d.** 7kW

II.

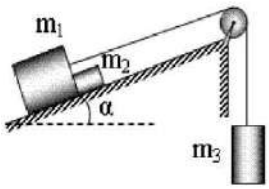

Rezolvaţi următoarea problemă: (15 puncte)

În sistemul de corpuri reprezentat schematic în figura alăturată, masele corpurilor sunt $m_1 = 3kg$, $m_2 = 2kg$, respectiv $m_3 = 5kg$. Unghiul format de planul înclinat cu orizontala este $\alpha \cong 37°$ ($\sin \alpha = 0,6$). Sistemul este lăsat liber din repaus, iar corpurile de mase m_1 şi m_2 se deplasează cu frecare, coeficientul de frecare la alunecare dintre acestea şi planul înclinat fiind $\mu = 0,25$. Firul este inextensibil și de masă neglijabilă, iar scripetele este lipsit de frecare și de inerție.

a. Reprezentaţi forţele care acţionează asupra corpului de masă m_1 în timpul urcării acestuia.

b. Calculaţi valoarea forţei cu care corpul de masă m_1 împinge corpul de masă m_2.

c. Determinaţi valoarea forţei de apăsare pe scripete.

d. Se dezleagă corpul de masă m_3 şi se trage de fir, vertical în jos, cu o forţă F egală cu greutatea G_3. Care e accelerația corpului de masa m_1?

III. Rezolvaţi următoarea problemă: (15 puncte)

Un copil aflat pe o săniuță alunecă la vale, pornind din repaus, pe un traseu ce poate fi considerat ca fiind format dintr-un plan înclinat de înălțime h = 15 m continuat cu o porțiune orizontală. Masa copilului și a săniuței este m = 50 kg. Se consideră că viteza inițială pe porțiunea orizontală are aceeași valoare cu viteza finală pe planul înclinat, v = 10 m/s, iar coeficientul de frecare dintre săniuță și zăpadă este același pe tot traseul, având valoarea $\mu = 0,1$. Determinați:

a. energia cinetică maximă a sistemului format din copil și săniuță;

b. lucrul mecanic efectuat de forța de frecare ce acționează asupra săniuței, în timpul coborârii pe planul înclinat;

c. tangenta unghiului format de planul înclinat cu orizontala;

d. distanța parcursă de săniuță, pe suprafața orizontală, până la oprire.

Inspectoratul Școlar Județean Constanța

Simulare județeană - Examenul de bacalaureat național, Ianuarie 2023

Proba E. d)

FIZICĂ

Filiera teoretică – Profilul real, Filiera vocaţională – Profilul militar

- Sunt obligatorii toate subiectele din două arii tematice dintre cele patru prevăzute de programă, adică:

A. MECANICĂ, B. ELEMENTE DE TERMODINAMICĂ, C. PRODUCEREA ŞI UTILIZAREA CURENTULUI CONTINUU, D. OPTICĂ

- Se acordă zece puncte din oficiu.
- Timpul de lucru efectiv este de trei ore.

B. ELEMENTE DE TERMODINAMICĂ **Varianta 1**

Numărul lui Avogadro: $N_A = 6{,}02 \cdot 10^{23}\ mol^{-1}$, constanta universală $R = 8{,}31\ J/(mol \cdot K)$. Între parametrii de stare ai gazului ideal într-o stare dată există relația: $p \cdot V = \nu \cdot R \cdot T$

I. Pentru itemii 1-5 scrieţi pe foaia de răspuns litera corespunzătoare răspunsului corect. (15 puncte)

1. Unitatea de măsură în S.I. pentru căldura specifică a unei substanțe este: **(3p)**

a. $J \cdot kg^{-1} \cdot K^{-1}$ **b.** $N \cdot m^2 \cdot K^{-1}$ **c.** $J \cdot mol^{-1} \cdot K^{-1}$ **d.** $J \cdot K^{-1}$

2. O cantitate de gaz, considerat ideal, este comprimată adiabatic. În starea finală: **(3p)**

a. energia internă a gazului este mai mare decât în starea inițială

b. energia internă a gazului este mai mică decât în starea inițială

c. densitatea gazului este mai mica decât în starea inițială

d. densitatea gazului are aceeașivaloare ca în starea inițială

3. Dacă o cantitate constantă ν gaz ideal suferă o transformare descrisă de legea $p = aV$, $a = ct$, $a > 0$, atunci volumul gazului variază după legea: **(3p)**

a. $V = \frac{\nu R}{a} \cdot T^{-1}$ **b.** $V = \sqrt{\frac{\nu R}{a}} \cdot T$ **c.** $V = \sqrt{\frac{\nu RT}{a}}$ **d.** $V = \frac{\nu R T^2}{a}$

4. Un mol de gaz ideal este supus unei transformări în cursul căreia presiunea gazului rămâne constantă, iar temperatura acestuia se modifică de la $t_1 = -13°C$ la $T_2 = 310K$. Lucrul mecanic schimbat de gaz cu exteriorul în cursul acestei transformări este: **(3p)**

a. 2684,1 J **b.** 2468,1 J **c.** 623,2 J **d.** 415,5 J

5. Un amestec gazos este format din mase egale de azot (μ_1 = 28 g/mol) şi heliu (μ_2 = 4g/mol). Masa molară a amestecului este egală cu: **(3p)**

a. 7g/mol **b.** 16g/mol **c.** 24 g/mol **d.** 32g/mol

II. Rezolvaţi următoarea problemă: **(15 puncte)**

Un vas cilindric termoizolant având V=6,1L este împărțit în două compartimente printr-un piston subțire termoizolant, care se poate deplasa fără frecare. Cilindrul este așezat orizontal, iar pistonul este în echilibru mecanic. În compartimentul 1 se găsește o masă m_1=16g oxigen (μ_1 = 32g/mol) la temperatura t_1= 37°C, iar în compartimentul 2 se găsește o cantitate ν_2 = 0,5 mol de azot (μ_2 = 28g/mol) la temperatura T_2 = 300K. Gazele sunt considerate gaze ideale.

a. Calculați valoarea raportului dintre volumul ocupat de oxigen și cel ocupat de azot.

b. Determinați valoarea presiunii la care se găsește azotul.

c. Determinați masa molară a amestecului obținut după îndepărtarea pistonului.

d. Determinați presiunea și temperatura finală în vas după îndepărtarea pistonului.

III.

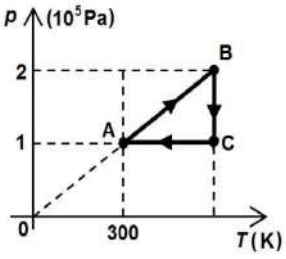

Rezolvaţi următoarea problemă: **(15 puncte)**

O cantitate $\nu = \frac{1}{8{,}31}$ mol de gaz ideal (C_V=2,5R) evoluează după procesul termodinamic ciclic ABCA reprezentat în coordonate p−T în figura alăturată. Se cunoaște: ln2 ≅ 0,7.

a. Reprezentați procesul termodinamic ciclic ABCA în coordonate p − V.

b. Calculați variația energiei interne a gazului în transformarea C → A.

c. Calculați lucrul mecanic total schimbat de gaz cu mediul exterior într-un ciclu.

d. Determinați randamentul motorului termic ce ar funcționa după procesul termodinamic ciclic ABCA.

Inspectoratul Școlar Județean Constanța

Simulare județeană - Examenul de bacalaureat național, Ianuarie 2023

Proba E. d)

FIZICĂ

Filiera teoretică – Profilul real, Filiera vocaţională – Profilul militar

- Sunt obligatorii toate subiectele din două arii tematice dintre cele patru prevăzute de programă, adică: A. MECANICĂ, B. ELEMENTE DE TERMODINAMICĂ, C. PRODUCEREA ŞI UTILIZAREA CURENTULUI CONTINUU, D. OPTICĂ
- Se acordă zece puncte din oficiu. Timpul de lucru efectiv este de trei ore.

C. PRODUCEREA ŞI UTILIZAREA CURENTULUI CONTINUU **Varianta 1**

Sarcina electrică elementară $e=1{,}6\cdot10^{-19}C$

I. Pentru itemii 1-5 scrieţi pe foaia de răspuns litera corespunzătoare răspunsului corect. (15puncte)

1. Simbolurile mărimilor fizice și ale unităților de măsură fiind cele utilizate în manualele de fizică, unitatea de măsură în S.I. a mărimii exprimate prin produsul $U \cdot I$ este:

a. J **b.** Ω **c.** A **d.** W **(3p)**

2. Un voltmetru ideal ($R_V \to \infty$) este conectat la bornele unei baterii care alimentează un bec prin conductoare cu rezistența electrică neglijabilă. Indicația voltmetrului reprezintă: **(3p)**

a. căderea de tensiune pe rezistența internă a baterie.

b. tensiunea electromotoare a baterie.

c. suma dintre tensiunea electromotoare şi căderea interioară de tensiune.

d. tensiunea la bornele becului.

3.

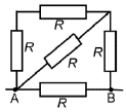

Rezistența electrică echivalentă între punctele A şi B ale montajului din figura alăturată este: **(3p)**

a. R/3 **b.** R/2 **c.** 5R/8 **d.** 2R/3

4.

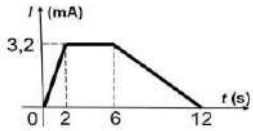

Un conductor metalic este străbătut de un curent electric a cărui intensitate variază în timp ca în graficul alăturat. Numărul de electroni ce străbat secțiunea transversală a conductorului în intervalul de timp [1s ; 9s] este egal cu: **(3p)**

a. $18\cdot10^{16}$ **b.** $12\cdot10^{16}$ **c.** $16\cdot10^{16}$ **d.** $14\cdot10^{16}$

5. O sursă având rezistența internă r disipează puterea P pe un rezistor de rezistență electrică R_1 conectat la bornele sale. Se înlocuiește rezistorul cu un altul, având rezistența electrică R_2. Sursa disipează aceeași putere P și pe acest rezistor. Rezistență electrică R_2 poate fi calculată cu ajutorul expresiei:

a. $R_2 = R_1^2 \cdot r^{-1}$ **b.** $R_2 = R_1 \cdot r$ **c.** $R_2 = r \cdot R_1^{-1}$ **d.** $R_2 = r^2 \cdot R_1^{-1}$ **(3p)**

II.

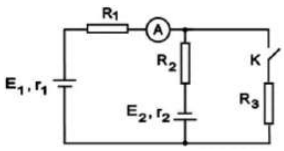

Rezolvaţi următoarea problemă: **(15 puncte)**

Se realizează montajul a cărui schemă este redată în figura alăturată. Se cunosc: E_1= 9 V şi E_2 = 6 V, $r_1 = r_2 = 1\Omega$, $R_1 = 19\ \Omega$ şi $R_2 = 9\ \Omega$. Întrerupătorul K este închis. În aceste condiţii intensitatea curentului indicat de ampermetrul ideal ($R_A \cong 0$) este I_1 = 0,48 A.

a. Determinaţi tensiunea la bornele generatorului având t.e.m. E1.

b. Determinaţi tensiunea la bornele rezistorului R2.

c. Calculaţi rezistenţa electrică a rezistorului R3 .

d. Se deschide întrerupătorul K . Determinaţi valoarea pe care ar trebui să o aibă rezistenţa electrică a ampermetrului (R_A), pentru ca intensitatea curentului măsurat de ampermetru, în aceste condiţii, să fie egală cu I_A = 0,3 A.

III.

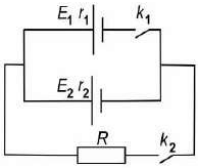

Rezolvaţi următoarea problemă: **(15 puncte)**

În figura alăturată este reprezentată schema unui circuit electric pentru care se cunosc: E_1 = 9V, E_2 = 4,5V, R = 3Ω , $r_1 = r_2 = 1\Omega$. De la momentul t_0 = 0 până la momentul t_1 = 15 min, comutatorul k_1 este deschis, iar comutatorul k_2 este închis. De la momentul t_1 = 15 min până la momentul t_2 = 30 min, ambele comutatoare sunt închise. La momentul t_2 = 30 min, comutatorul k_2 se deschide.

a. Determinați valoarea energiei electrice consumate de rezistor în intervalul de timp [t_0;t_1].

b. Calculați randamentul circuitului în intervalul de timp [t_0;t_1].

c. Reprezentați grafic dependența intensității curentului electric care străbate rezistorul R în funcție de timp pe intervalul [0 min; 45 min]

d. Determinați valoarea puterii maxime pe care o poate furniza sursa cu tensiunea electromotoare E_2 unui consumator cu rezistența convenabil aleasă.

Inspectoratul Școlar Județean Constanța

Simulare județeană - Examenul de bacalaureat național, Ianuarie 2023

Proba E. d)

FIZICĂ

Filiera teoretică – Profilul real, Filiera vocaţională – Profilul militar

- Sunt obligatorii toate subiectele din două arii tematice dintre cele patru prevăzute de programă, adică:

A. MECANICĂ, B. ELEMENTE DE TERMODINAMICĂ, C. PRODUCEREA ŞI UTILIZAREA CURENTULUI CONTINUU, D. OPTICĂ

- Se acordă zece puncte din oficiu.
- Timpul de lucru efectiv este de trei ore.

D. OPTICĂ **Varianta 1**

Se consideră: viteza luminii în vid $c=3\cdot10^8$m/s, constanta lui Planck $h=6,6\cdot10^{-34}$J·s

I. Pentru itemii 1-5 scrieţi pe foaia de răspuns litera corespunzătoare răspunsului corect. (15 puncte)

1. Indicele de refracţie absolut al unui mediu este: **(3p)**

a. egal cu raportul dintre viteza luminii în vid şi viteza luminii în acel mediu.

b. egal cu indicele de refracţie relativ al vidului în raport cu cel al mediului.

c. o mărime fizică subunitară.

d. egal cu indicele de refracţie relativ al mediului faţă de vid.

2. Distanţa focală a unei lentile care are convergenţa C = 10 dioptrii este: **(3p)**

a. f = 10cm **b.** f = -80cm **c.** f = -10cm **d.** f = 80cm

3. Un sistem optic centrat este alcătuit din două lentile alipite cu distanțele focale f_1 = 20cm, respectiv f_2 = −40cm. Convergența sistemului de lentile este egală cu:

a. - $6m^{-1}$ **b.** $-2,5m^{-1}$ **c.** $2,5m^{-1}$ **d.** $6m^{-1}$ **(3p)**

4. Mărirea liniară transversală β dată de sistemul de lentile și măririle liniare transversale β_1 , β_2 și β_3 date de fiecare dintre cele trei lentile este: **(3p)**

a. $\beta=\beta_1+\beta_2+\beta_3$ **b.** $\beta=\beta_1\cdot\beta_2\cdot\beta_3$ **c.** $\beta=\beta_1^2\cdot\beta_2^2\cdot\beta_3^2$ **d.** $\beta=(\beta_1+\beta_2+\beta_3)/3$

5. Imaginea unui obiect real situat în fața unei lentile convergente este dreaptă și mai mare decât obiectul. Coordonata poziției obiectului este cuprinsă în intervalul: **(3p)**

a. $x_1\in(-\infty;-2f)$ **b.** $x_1\in(-2f;-f)$ **c.** $x_1\in(0;;\infty)$ **d.** $x_1\in(-f;0)$

II. Rezolvaţi următoarea problemă: (15 puncte)

În fața unei lentile subțiri biconvexe simetrice, cu razele de curbură R_1= 40cm, R_2=-40cm, se așază, perpendicular pe axa optică principală, un mic obiect luminos, de înălțime y_1=6 cm. Distanța focală a lentilei este f=40 cm. Pe un ecran se formează imaginea obiectului luminos, de două ori mai mare decât acesta. Lentila se află în aer.

a. Determinați convergența lentilei.

b. Determinați distanța la care se află obiectul față de lentilă.

c. Construiți grafic mersul razelor de lumina prin lentilă pentru formarea imaginii descrise în enunț.

d. Calculați indicele de refracție al materialului din care este confecționată lentila.

III. Rezolvaţi următoarea problemă: (15 puncte)

Un dispozitiv Young, aflat în aer, cu distanța dintre fante 2l=1mm produce un sistem de franje de interferență pe un ecran situat la distanța D=2m față de planul fantelor. Dispozitivul este iluminat cu o radiație coerentă, monocromatică, având lungimea de undă λ=480nm. Determinați:

a. valoarea frecvenței radiației utilizate;

b. distanța față de maximul central la care se formează franja luminoasă de ordinal 4;

c. grosimea unei lame transparente cu indicele de refracție n=1,5 care, așezată perpendicular pe direcția unuia dintre fascicule, face ca franja centrală să se formeze în locul franjei luminoase de ordin 3;

d. variația relativă a interfranjei, dacă întreg dispozitivul se introduce într-un mediu transparent cu indicele de refracție n=1,4.

Inspectoratul Școlar Județean Constanța

Simulare județeană - Examenul de bacalaureat național, Ianuarie 2023

Proba E. d) FIZICĂ

BAREM DE EVALUARE ȘI NOTARE Varianta 1

Se punctează orice modalitate de rezolvare corectă a cerințelor. Nu se acordă fracțiuni de punct. Se acordă zece puncte din oficiu. Nota finală se calculează prin împărțirea punctajului total acordat pentru lucrare la zece.

A. MECANICĂ(45 de puncte)

Subiectul I

Nr. item	Soluție, rezolvare	punctaj
1	b	3 p
2	b	3 p
3	b	3 p
4	d	3 p
5	c	3 p
Total subiectul I		15 p

A. Subiectul al II – lea

Nr. item	Soluție, rezolvare	punctaj
II.a.	Pentru: Reprezentarea corectă a greutății, tensiunii din fir, reacțiunii normale din partea planului, reacțiunii din partea corpului 2 și a forței de frecare.	3p
b.	Pentru: $m_1a = T_1 - F_{2,1} - m_1g(\sin\alpha + \mu cos\alpha)$ 1p $m_2a = F_{1,2} - m_2g(\sin\alpha + \mu cos\alpha)$ 1p $m_3a = m_3g - T$ 1p $F_{1,2} = F_{2,1} = \frac{m_2m_3[1+(sin\alpha+\mu cos\alpha)]}{m_1+m_2+m_3}g = 18N$ 1p	4p
c.	Pentru: $\vec{R} = \vec{T_1} + \vec{T_3}$ 1p $T_1 = T_3 = T = 45N$ 1p $R = \sqrt{2T^2[1 + cos(90° - \alpha)} = T\sqrt{2(1 + sin\alpha)}$ 1p rezultat final: $R = 36\sqrt{5}N \cong 80{,}5N$ 1p	4p
d.	Pentru: $T_d = F = m_3g$ 1p $(m_1 + m_2)a_d = T_d - (m_1 + m_2)g(sin\alpha + \mu cos\alpha)$ 1p $a_d = g\frac{m_3 - (m_1+m_2)(sin\alpha+\mu cos\alpha)}{m_1+m_2}$ 1p rezultat final: $a_d = 2\frac{m}{s^2}$ 1p	4p
Total subiectul al II – lea		15 p

A.Subiectul al III – lea

Nr. Item	Soluție, rezolvare	punctaj
III. a.	$E_c = \frac{mv^2}{2}$ 1p $v_{max} = v$ 1p rezultat final: $E_{c_{max}} = 2500J = 2{,}5kJ$ 1p	3p
b.	$\Delta E = L_{Ff}$ 1p $E_{inivial} = mgh$ 1p $E_{final} = \frac{mv^2}{2}$ 1p $L_{Ff} = \frac{mv^2}{2} - mgh = -5kJ$ 1p	4p
c.	$L_{Ff} = -F_f \cdot d$ 1p $d = \frac{h}{sin\alpha}$ $F_f = \mu mgcos\alpha$ 1p $tg\alpha = \frac{-\mu mgh}{L_{F_f}}$ 1p rezultat final: $tg\alpha = \frac{3}{20} = 0{,}15$ 1p	4p
d.	$\Delta E_c = L_{total}$ 1 p $\Delta E_c = -\frac{mv^2}{2}$ $L_{total} = L_{Ff} = -\mu mgl$ 1p $l = \frac{v^2}{2\mu g}$ 1p rezultat final: $l = 50m$ 1p	4p
Total subiectul al III – lea		15 p

B. ELEMENTE DE TERMODINAMICĂ(45puncte)

Subiectul I

Nr. item	Soluție	punctaj
1	a	3 p
2	a	3 p
3	c	3 p

4	**d**	**3 p**
5	**a**	**3 p**
Total subiectul I		**15p**

B. Subiectul al II – lea

Nr. item	Solutie, rezolvare	punctaj
II.a	$pV_1 = \frac{m_1}{\mu_1}RT_1$ 1p $pV_2 = \nu_2 RT_2$ 1p $\frac{V_1}{V_2} = \frac{m_1T_1}{\mu_1\nu_1T_2} = \frac{31}{30}$ 1p	**3p**
b	$p_2 = p_1 = p$ 1p $p(V_1 + V_2) = \frac{m_1}{\mu_1}RT_1 + \nu_2RT_2$ 1p $V = V_1 + V_2$ 1p $p_2 = 4{,}16 \cdot 10^5 Pa$ 1p	**4p**
c	$\mu_{amestec} = \frac{m_1+m_2}{\nu_1+\nu_2}$ 1p $m_2 = \mu_2 \cdot \nu_2$ 1p $\nu_1 = \frac{m_1}{\mu_1}$ 1p $\mu_{amestec} = 30g/mol$ 1p	**4p**
d	$p_{final}V = (\nu_1 + \nu_2)RT_{final}$ 1p Din conservarea energiei interne: $\nu_1T_1 + \nu_2T_2 = (\nu_1 + \nu_2)T_{final}$, $C_{V1} = C_{V2}$ (gaze biatomice) 1p $p_{final} = 4{,}16 \cdot 10^5 Pa$ 1p $T_{final} = 305K$ 1p	**4p**
Total subiectul al II – lea		**15 p**

B.Subiectul al III – lea

Nr. Item	Solutie, rezolvare	punctaj
III. a	Reprezentare grafică corectă. (1p pentru fiecare proces)3x1p=3p	**3p**
b	$\frac{p_A}{T_A} = \frac{p_B}{T_C}$ $T_C = 2T_A$ 1p $\Delta U = \nu C_v(T_A - T_C)$ 1p $\Delta U = -750\ J$ 1p	**3p**
c	$L = L_{AB} + L_{BC} + L_{CA}$ $L_{AB} = 0$ 1p $L_{BC} = \nu RT_C ln\frac{V_C}{V_B}$ 1p $\frac{V_A}{T_A} = \frac{V_C}{T_C} \Rightarrow V_C = 2V_A = 2V_B$ $L_{CA} = \nu R(T_A - T_C)$ 1p $L = \nu RT_A(2ln2 - 1) = 120J$ 1p	**4p**
d	$\eta = \frac{L}{Q_p}$ 1p $Q_p = Q_{AB} + Q_{BC}$ 1p $Q_{AB} = \nu C_V T_A$ 1p $Q_{BC} = 2\nu RT_A ln2$ 1p rezultat final $\eta = \frac{2ln2-1}{2ln2+2{,}5} = \frac{4}{39} = 10{,}26\%$ 1p	**5p**
Total subiectul al III – lea		**15 p**

C. PRODUCEREA ŞI UTILIZAREA CURENTULUI CONTINUU (45puncte)

Subiectul I

Nr. item	Soluție, rezolvare	punctaj
1	**d**	**3 p**
2	**d**	**3 p**
3	**c**	**3 p**
4	**d**	**3 p**
5	**d**	**3 p**
Total subiectul I		**15**

C.Subiectul al II – lea

Nr. item	Solutie, rezolvare	punctaj
a	$U_{b1} = E_1 - I_1 \cdot r_1$ 2p $U_{b1} = 8{,}52V$ 1p	**3p**
b	$U_2 = R_2 \cdot I_2$ 1p $E_1 = I_1 \cdot (R_1 + r_1) - I_3 \cdot R_3$ 1p $E_2 = I_2 \cdot (R_2 + r_2) + I_3 \cdot R_3$ 1p $I_1 + I_3 = I_2$ 1p $U_2 = 4{,}86V$ 1p	**5p**
c	$I_3 = 0{,}06\ A$ 1p $I_2 = 0{,}54\ A$ 1p $R_3 = 10\Omega$ 1p	**3p**
d	$E_1 + E_2 = I_A \cdot (R_1 + r_1 + R_A + R_2 + r_2)$ 2p $R_A = \frac{E_1+E_2}{I_A} - (R_1 + r_1 + R_2 + r_2)$ 1p $R_A = 20\Omega$ 1p	**4p**

Total subiectul al II – lea	**15 p**

C.Subiectul al III – lea

Nr. Item	Soluție, rezolvare	punctaj
a	$W = RI_1^2 t_1$ 1p $I_1 = \frac{E_2}{R+r_2}$ 1p $W = \frac{RE_2^2}{(R+r_2)} t_1 = \quad 3417{,}18J$ 1p	**3p**
b	$\eta = \frac{R}{R+r_2}$ 2p $\eta = \frac{3}{4} = 75\%$ 1p	**3p**
c	$E_P = \frac{\frac{E_1}{r_1}+\frac{E_2}{r_2}}{\frac{1}{r_1}+\frac{1}{r_2}}$1p $I_2 = \frac{E_P}{R} = \frac{27}{14}$ A 1p Reprezentare grafică corectă. 3p	**5p**
d	$P_{max} = \frac{E_2^2}{4r_2}$ 3p $P_{max} = 5{,}06W$ 1p	**4p**
Total subiectul al III – lea		**15 p**

D. OPTICĂ(45 puncte)

Subiectul I

Nr. item	Soluție, rezolvare	punctaj
1	**a**	**3 p**
2	**a**	**3 p**
3	**c**	**3 p**
4	**b**	**3 p**
5	**d**	**3 p**
Total subiectul I		**15p**

D. Subiectul al II – lea

Nr. item	Soluție, rezolvare	punctaj
II.a	$C=1/f$ 2p $C=2{,}5m^{-1}$ 1p	**3p**
b	$1/f=1/x_2-1/x_1$ 1p $x_2/x_1=-2$ 1p $x_1=-60cm$ 1p	**3p**
c	Pentru:Reprezentare grafică corectă a mersului razelor de lumină 4p	**4p**
d	$C=(n-1)(1/R_1-1/R_2)$ 2p $n=1+C/(1/R_1-1/R_2)$ 2p $n=1{,}5$ 1p	**5p**
Total subiectul al II – lea		**15**

D.Subiectul al III – lea

Nr. Item	Soluție, rezolvare	punctaj
III. a	$\nu=c/\lambda$ 2p $\nu=6{,}25\cdot10^{14}Hz$ 2p	**4p**
b	$X_k=k\lambda D/2l$ 2p $X_4=4\lambda D/2l$ 1p $X_4=3{,}84mm$1p	**4p**
c	$\Delta x=eD(n-1)/2l$ 1p $\Delta x=3i_{aer}$1p $e=3\lambda/(n-1)$ 1p $e=2{,}88\mu m$ 1p	**4p**
d	$\Delta i/i_{aer}=(i_{mediu}-i_{aer})/i_{aer}$ 1p $i_{mediu}=i_{er/n}$ 1p $\Delta i/i_{aer}=-28{,}6\%$ 1p	**3p**
Total subiectul al III – lea		**15 p**

Propunători:

VARIANTA 1, Filiera teoretică – Profilul real, Filiera vocaţională – Profilul militar

A. MECANICĂ- prof. **Nasurla Ilhan**

B. ELEMENTE DE TERMODINAMICĂ- prof. **Nasurla Ilhan**

C. PRODUCEREA ŞI UTILIZAREA CURENTULUI CONTINUU- prof. **Nasurla Ilhan**

D. OPTICĂ- prof. **Țipău Elena**

Inspectoratul Școlar Județean Constanța

Simulare județeană - Examenul de bacalaureat național, Ianuarie 2023

Proba E. d) FIZICĂ

- Filiera tehnologică – profilul tehnic şi profilul resurse naturale şi protecţia mediului
- Sunt obligatorii toate subiectele din două arii tematice dintre cele patru prevăzute de programă, adică: A. MECANICĂ,B. ELEMENTE DE TERMODINAMICĂ, C. PRODUCEREA ŞI UTILIZAREA CURENTULUI CONTINUU, D. OPTICĂ
- Se acordă zece puncte din oficiu. Timpul de lucru efectiv este de trei ore.

A. MECANICĂ — Varianta 1

Se consideră acceleraţia gravitaţională $g = 10 m/s^2$.

I. Pentru itemii 1-5 scrieţi pe foaia de răspuns litera corespunzătoare răspunsului corect. (15 puncte)

1. Mărimea fizică a cărei unitate de măsură în S.I. poate fi scrisă sub forma $kg \cdot m^2 \cdot s^{-3}$ este: **(3p)**

a. viteza **b.** puterea **c.** energia **d.** forţa.

2 Randamentul planului înclinat depinde: **(3p)**

a. de energia cinetică inițială a corpului și de lungimea planului înclinat

b. de coeficientul de frecare la alunecare și de unghiul format de plan cu orizontala

c. numai de lungimea planului înclinat

d. numai de forța de tracțiune ce acționează asupra corpului.

3.

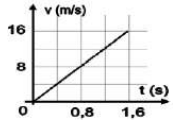

O piatră cade liber, fără frecare, de la etajul unui bloc. Dependența de timpa vitezei pietrei până la atingerea solului este redată în figura alăturată. Înălțimea de la care cade piatra este egală cu: **(3p)**

a. 6,4 m **b.** 12,8 m **c.** 16 m **d.** 32 m

4. Doi patinatori ($m_1 = 50kg$ și $m_2 = 70$ kg) sunt în repaus pe un patinoar. Ei țin în mâini capetele unui fir inextensibil. La un moment dat, cel cu masă mai mică începe să tragă de fir și, astfel, el capătă o accelerație $a_1 = 0,35\ m/s^2$, orientată spre celălalt patinator. Se neglijează frecările dintre patinatori și mediul înconjurător. Accelerația patinatorului cu masă mai mare este: **(3p)**

a. $0,70\ m/s^2$ **b.** $0,30\ m/s^2$ **c.** $0,50\ m/s^2$ **d.** $0,25\ m/s^2$

5. Un muncitor ridică uniform, pe verticală, de la nivelul solului până la înălțimea h = 14m un sac cu masa m = 30 kg în intervalul de timp $\Delta t = 1$ min. Puterea dezvoltată de muncitor este egală cu: **(3p)**

a. 700W **b.** 7W **c.** 0,07kW **d.** 7kW

II.

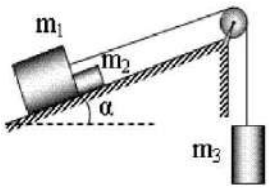

Rezolvaţi următoarea problemă: **(15 puncte)**

În sistemul de corpuri reprezentat schematic în figura alăturată, masele corpurilor sunt $m_1 = 3kg$, $m_2 = 2kg$, respectiv $m_3 = 5kg$. Unghiul format de planul înclinat cu orizontala este $\alpha \cong 37°$ ($\sin \alpha = 0,6$). Sistemul este lăsat liber din repaus, iar corpurile de mase m_1 şi m_2 se deplasează cu frecare, coeficientul de frecare la alunecare dintre acestea şi planul înclinat fiind $\mu = 0,25$. Firul este inextensibil și de masă neglijabilă, iar scripetele este lipsit de frecare și de inerție.

a. Reprezentaţi forţele care acţionează asupra corpului de masă m_1 în urcării acestuia.

b. Calculaţi valoarea forţei cu care corpul de masă m_1 împinge corpul de masă m_2.

c. Determinaţi valoarea forţei de apăsare pe scripete.

d. Se dezleagă corpul de masă m_3 şi se trage de fir, vertical în jos, cu o forţă F egală cu greutatea G_3. În această situație care este accelerația corpului de masa m_1?

III. Rezolvaţi următoarea problemă: **(15 puncte)**

Un copil aflat pe o săniuță alunecă la vale, pornind din repaus, pe un traseu ce poate fi considerat ca fiind format dintr-un plan înclinat de înălțime h = 15 m continuat cu o porțiune orizontală. Masa copilului și a săniuței este m = 50 kg. Se consideră că viteza inițială pe porțiunea orizontală are aceeași valoare cu viteza finală pe planul înclinat, v = 10 m/s, iar coeficientul de frecare dintre săniuță și zăpadă este același pe tot traseul, având valoarea $\mu = 0,1$. Determinați:

a. energia cinetică maximă a sistemului format din copil și săniuță;

b. lucrul mecanic efectuat de forța de frecare ce acționează asupra săniuței, în timpul coborârii pe planul înclinat;

c. tangenta unghiului format de planul înclinat cu orizontala;

d. distanța parcursă de săniuță, pe suprafața orizontală, până la oprire.

Inspectoratul Școlar Județean Constanța

Simulare județeană - Examenul de bacalaureat național, Ianuarie 2023

Proba E. d)

FIZICĂ

- Filiera tehnologică – profilul tehnic şi profilul resurse naturale şi protecţia mediului
- Sunt obligatorii toate subiectele din două arii tematice dintre cele patru prevăzute de programă, adică:

A. MECANICĂ, B. ELEMENTE DE TERMODINAMICĂ, C. PRODUCEREA ŞI UTILIZAREA CURENTULUI CONTINUU, D. OPTICĂ

- Se acordă zece puncte din oficiu.
- Timpul de lucru efectiv este de trei ore.

B. ELEMENTE DE TERMODINAMICĂ — Varianta 1

Numărul lui Avogadro: $N_A = 6{,}02 \cdot 10^{23}\ mol^{-1}$, $R = 8{,}31\ J/(mol \cdot K)$. Între parametrii de stare ai gazului ideal într-o stare dată există relația: $p \cdot V = \nu \cdot R \cdot T$

I. Pentru itemii 1-5 scrieţi pe foaia de răspuns litera corespunzătoare răspunsului corect. (15 puncte)

1. Unitatea de măsură în S.I. pentru căldura specifică a unei substanțe este: **(3p)**

a. $J \cdot kg^{-1} \cdot K^{-1}$ **b.** $N \cdot m^2 \cdot K^{-1}$ **c.** $J \cdot mol^{-1} \cdot K^{-1}$ **d.** $J \cdot K^{-1}$

2. O cantitate de gaz, considerat ideal, este comprimată adiabatic. În starea finală: **(3p)**

a. energia internă a gazului este mai mare decât în starea inițială

b. energia internă a gazului este mai mică decât în starea inițială

c. densitatea gazului este mai mica decât în starea inițială

d. densitatea gazului are aceeași valoare ca în starea inițială

3. Considerând că notaţiilesunt cele utilizate în manualele de fizică, relația corectă pentru variația energiei interne a unei cantități date de gaz ideal supusă unui proces termodinamic este: **(3p)**

a. $\Delta U = Q + L$ **b.** $\Delta U = Q - L$ **c.** $\Delta U = L - Q$ **d.** $\Delta U = Q/L$

4. Un mol de gaz ideal este supus unei transformări în cursul căreia presiunea gazului rămâne constantă, iar temperatura acestuia se modifică de la $t_1 = -13°C$ la $T_2 = 310K$. Lucrul mecanic schimbat de gaz cu exteriorul în cursul acestei transformări este: **(3p)**

a. 2684,1 J **b.** 2468,1 J **c.** 623,2 J **d.** 415,5 J

5. Un amestec gazos este format din mase egale de azot (μ_1 = 28 g/mol) şi heliu (μ_2 = 4g/mol). Masa molară a amestecului este egală cu: **(3p)**

a. 7g/mol **b.** 16g/mol **c.** 24 g/mol **d.** 32g/mol

II. Rezolvaţi următoarea problemă: (15 puncte)

Un vas cilindric termoizolant având V=6,1L este împărțit în două compartimente printr-un piston subțire termoizolant, care se poate deplasa fără frecare. Cilindrul este așezat orizontal, iar pistonul este în echilibru mecanic. În compartimentul 1 se găsește o masă m_1=16g oxigen (μ_1 = 32g/mol) la temperatura t_1= 37°C, iar în compartimentul 2 se găsește o cantitate ν_2 = 0,5 mol de azot (μ_2 = 28g/mol) la temperatura T_2 = 300K. Gazele sunt considerate gaze ideale.

a. Calculați valoarea raportului dintre volumul ocupat de oxigen și cel ocupat de azot.

b. Determinați valoarea presiunii la care se găsește azotul.

c. Determinați masa molară a amestecului obținut după îndepărtarea pistonului.

d. Calculați presiunea amestecului de gaze dacă temperatura finală în vas este 305K.

III.

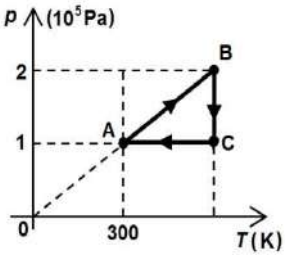

Rezolvaţi următoarea problemă: (15 puncte)

O cantitate $\nu = \frac{1}{8{,}31}$ mol de gaz ideal (C_V=2,5·R) evoluează după procesul termodinamic ciclic ABCA reprezentat în coordonate p − T în figura alăturată. Se cunoaște: ln2 ≅ 0,7.

a. Găsiți valorile temperaturilor în stările A, B și C.

b. Calculați variația energiei interne a gazului în transformarea C → A.

c. Calculați variația energiei interne într-un ciclu.

d. Calculați lucrul mecanic total schimbat de gaz cu mediul exterior într-un ciclu

Inspectoratul Școlar Județean Constanța

Simulare județeană - Examenul de bacalaureat național, Ianuarie 2023

Proba E. d)

FIZICĂ

- Filiera tehnologică – profilul tehnic şi profilul resurse naturale şi protecţia mediului
- Sunt obligatorii toate subiectele din două arii tematice dintre cele patru prevăzute de programă, adică: A. MECANICĂ, B. ELEMENTE DE TERMODINAMICĂ, C. PRODUCEREA ŞI UTILIZAREA CURENTULUI CONTINUU, D. OPTICĂ
- Se acordă zece puncte din oficiu. Timpul de lucru efectiv este de trei ore.

C. PRODUCEREA ŞI UTILIZAREA CURENTULUI CONTINUU **Varianta 1**

Sarcina electrică elementară $e=1,6\cdot10^{-19}C$

I. Pentru itemii 1-5 scrieţi pe foaia de răspuns litera corespunzătoare răspunsului corect. (15puncte)

1. Simbolurile mărimilor fizice și ale unităților de măsură fiind cele utilizate în manualele de fizică, unitatea de măsură în S.I. a mărimii exprimate prin produsul $U \cdot I$ este:

a. J **b.** Ω **c.**A **d.**W **(3p)**

2. Un voltmetru ideal ($R_V \to \infty$) este conectat la bornele unei baterii care alimentează un bec prin conductoare cu rezistența electrică neglijabilă. Indicația voltmetrului reprezintă: **(3p)**

a. căderea de tensiune pe rezistența internă a baterie.

b.tensiunea electromotoare a baterie.

c.suma dintre tensiunea electromotoare şi căderea interioară de tensiune.

d.tensiunea la bornele becului.

3.

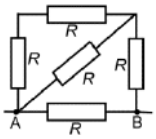

Rezistența electrică echivalentă între punctele A şi B ale montajului din figura alăturată este:

a. R/3 **b.** R/2 **c.** 5R/8 **d.** 2R/3 **(3p)**

4.

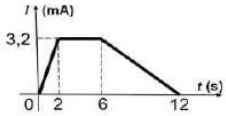

Un conductor metalic este străbătut de un curent a cărui intensitate variază în timp ca în graficul alăturat. Numărul de electroni ce străbat secțiunea transversală a conductorului în intervalul de timp [1s ; 9s] este egal cu: **(3p)**

b. $18\cdot10^{16}$ **b.**$12\cdot10^{16}$ **c.**$16\cdot10^{16}$ **d.**$14\cdot10^{16}$

5.O sursă având rezistența internă r disipează puterea P pe un rezistor de rezistență electrică R_1 conectat la bornele sale. Se înlocuiește rezistorul cu un altul, având rezistența electrică R_2. Sursa disipează aceeași putere P și pe acest rezistor. Rezistență electrică R_2 poate fi calculată cu ajutorul expresiei:

a.$R_2 = R_1^2 \cdot r^{-1}$ **b.**$R_2 = R_1 \cdot r$ **c.**$R_2 = r \cdot R_1^{-1}$ **d.**$R_2 = r^2 \cdot R_1^{-1}$ **(3p)**

II.

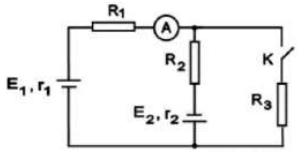

Rezolvaţi următoarea problemă: **(15 puncte)**

Se realizează montajul a cărui schemă este redată în figura alăturată. Se cunosc: E_1= 9 V şi E_2 = 6 V, $r_1 = r_2 = 1\Omega$, $R_1 = 19\ \Omega$ şi $R_2 = 9\ \Omega$. Întrerupătorul K este închis. În aceste condiţii intensitatea curentului indicat de ampermetrul ideal ($R_A \cong 0$) este I_1 = 0,48 A.

a. Determinaţi tensiunea la bornele generatorului având t.e.m. E1.

b. Determinaţi tensiunea la bornele rezistorului R2.

c. Calculaţi rezistenţa electrică a rezistorului R3 .

d. Se deschide întrerupătorul K . Determinaţi valoarea pe care ar trebui să o aibă rezistenţa electrică a ampermetrului (R_A), pentru ca intensitatea curentului măsurat de ampermetru, în aceste condiţii, să fie egală cu I_A = 0,3 A.

III.

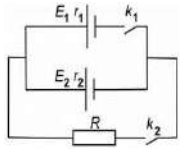

Rezolvaţi următoarea problemă: **(15 puncte)**

În figura alăturată este reprezentată schema unui circuit electric pentru care se cunosc: E_1 = 9V, E_2 = 4,5V, R = 3Ω , $r_1 = r_2$ = 1Ω. De la momentul t_0 = 0 până la momentul t_1 = 15 min, comutatorul k_1 este deschis, iar comutatorul k_2 este închis. De la momentul t_1 = 15 min până la momentul t_2 = 30 min, ambele comutatoare sunt închise. La momentul t_2 = 30 min, comutatorul k_2 se deschide.

a. Determinați valoarea energiei electrice consumate de rezistor în intervalul de timp [t_0;t_1].

b. Calculați randamentul circuitului în intervalul de timp [t_0;t_1].

c. Reprezentați grafic dependența intensității curentului electric care străbate rezistorul R în funcție de timp pe intervalul [0 min; 45 min]

d. Determinați valoarea puterii maxime pe care o poate furniza sursa cu tensiunea electromotoare E_2 unui consumator cu rezistența convenabil aleasă.

Inspectoratul Școlar Județean Constanța

Simulare județeană - Examenul de bacalaureat național, Ianuarie 2023

Proba E. d)

FIZICĂ

- Filiera tehnologică – profilul tehnic şi profilul resurse naturale şi protecţia mediului
- Sunt obligatorii toate subiectele din două arii tematice dintre cele patru prevăzute de programă, adică:

A. MECANICĂ, B. ELEMENTE DE TERMODINAMICĂ, C. PRODUCEREA ŞI UTILIZAREA CURENTULUI CONTINUU, D. OPTICĂ

- Se acordă zece puncte din oficiu.
- Timpul de lucru efectiv este de trei ore.

D. OPTICĂ **Varianta 1**

Se consideră: viteza luminii în vid $c=3\cdot10^{8}$m/s, constanta lui Planck $h=6,6\cdot10^{-34}$J·s

I. Pentru itemii 1-5 scrieţi pe foaia de răspuns litera corespunzătoare răspunsului corect. (15 puncte)

1.Indicele de refracţie absolut al unui mediu este: **(3p)**

a. egal cu raportul dintre viteza luminii în vid şi viteza luminii în acel mediu.

b. egal cu indicele de refracţie relativ al vidului în raport cu cel al mediului.

c. o mărime fizică subunitară.

d. egal cu indicele de refracţie relativ al mediului faţă de vid.

2.Distanţa focală a unei lentile care are convergenţa C = 10 dioptri este: **(3p)**

a.f = 10cm **b.**f = -80cm **c.**f = -10cm **d.**f = 80cm

3.Un sistem optic centrat este alcătuit din două lentile alipite cu distanțele focale f_1 = 20cm, respectiv f_2 = −40cm. Convergența sistemului de lentile este egală cu:

a. - $6m^{-1}$ **b.**$-2,5m^{-1}$ **c.**$2,5m^{-1}$ **d.**$6m^{-1}$ **(3p)**

4. Mărirea liniară transversală β dată de sistemul de lentile și măririle liniare transversale β_1 , β_2 și β_3 date de fiecare dintre cele trei lentile este: **(3p)**

a. $\beta=\beta_1+\beta_2+\beta_3$ **b.**$\beta=\beta_1\cdot\beta_2\cdot\beta_3$ **c.**$\beta=\beta_1^2\cdot\beta_2^2\cdot\beta_3^2$ **d.**$\beta=(\beta_1+\beta_2+\beta_3)/3$

5.Imaginea unui obiect real situat în fața unei lentile convergente este dreaptă și mai mare decât obiectul. Coordonata poziției obiectului este cuprinsă în intervalul: **(3p)**

a. $x_1\in(-\infty;-2f)$ **b.**$x_1\in(-2f;-f)$ **c.**$x_1\in(0;;\infty)$ **d.**$x_1\in(-f;0)$

II. Rezolvaţi următoarea problemă: (15 puncte)

În fața unei lentile subțiri biconvexe simetrice, cu razele de curbură R_1= 40cm, R_2=-40cm, se așază, perpendicular pe axa optică principală, un mic obiect luminos, de înălțime y_1=6 cm. Distanța focală a lentilei este f=40 cm. Pe un ecran se formează imaginea obiectului luminos, de două ori mai mare decât acesta. Lentila se află în aer.

a.Determinați convergența lentilei.

b.Determinați distanța la care se află obiectul față de lentilă.

c.Construiți grafic mersul razelor de lumina prin lentilă pentru formarea imaginii descrise în enunț.

d.Calculați indicele de refracție al materialului din care este confecționată lentila.

III. Rezolvaţi următoarea problemă: (15 puncte)

Pe un banc optic se află un obiect luminos liniar, un ecran și o lentilă sferică subțire, convergentă, cu convergența $5m^{-1}$. Notăm cu d_1 distanța dintre obiect și focarul principal obiect al lentilei și cu d_2 distanța dintre focarul principal imagine al lentilei și ecranul poziționat astfel încât să obținem imaginea clară a obiectului.

a. Calculați distanța focală a lentilei.

b. Determinați distanța dintre ecran și obiect pentru care obiectul și imaginea sa reală au aceeași dimensiune transversală.

c. Demonstrați faptul că distanța focală a lentilei poate fi calculate extrăgând rădăcina pătrată din produsul distanțelor

d_1 și d_2.

d. Determinați distanța dintre ecran și lentilă dacă d_1 = 25cm.

Inspectoratul Școlar Județean Constanța

Simulare județeană - Examenul de bacalaureat național, Ianuarie 2023

Proba E. d) FIZICĂ

BAREM DE EVALUARE ȘI NOTARE

Varianta 1

- **Se punctează orice modalitate de rezolvare corectă a cerinţelor.**
- **Nu se acordă fracţiuni de punct.**
- **Se acordă zece puncte din oficiu. Nota finală se calculează prin împărţirea punctajului total acordat pentru lucrare la zece.**

A. MECANICĂ(45 de puncte)

Subiectul I

Nr. item	Soluție, rezolvare	punctaj
1	b	3 p
2	b	3 p
3	b	3 p
4	d	3 p
5	c	3 p
Total subiectul I		15 p

B. Subiectul al II – lea

Nr. item	Solutie, rezolvare	punctaj
II.a.	Pentru: Reprezentarea corectă a greutății, tensiunii din fir, reacțiunii normale din partea planului, reacțiunii din partea corpului 2 și a forței de frecare.	3p
b.	Pentru: $m_1a = T_1 - F_{2,1} - m_1g(\sin\alpha + \mu cos\alpha)$ 1p $m_2a = F_{1,2} - m_2g(\sin\alpha + \mu cos\alpha)$ 1p $m_3a = m_3g - T$ 1p $F_{1,2} = F_{2,1} = \frac{m_2m_3[1+(sin\alpha+\mu cos\alpha)]}{m_1+m_2+m_3}g = 18N$ 1p	4p
c.	Pentru: $\vec{R} = \vec{T_1} + \vec{T_3}$ 1p $T_1 = T_3 = T = 45N$ 1p $R = \sqrt{2T^2[1 + cos(90° - \alpha)}} = T\sqrt{2(1 + sin\alpha)}$ 1p rezultat final: $R = 36\sqrt{5}N \cong 80{,}5N$ 1p	4p
d.	Pentru: $T_d = F = m_3g$ 1p $(m_1 + m_2)a_d = T_d - (m_1 + m_2)g(sin\alpha + \mu cos\alpha)$ 1p $a_d = g\frac{m_3 - (m_1+m_2)(sin\alpha+\mu cos\alpha)}{m_1+m_2}$ 1p rezultat final: $a_d = 2\frac{m}{s^2}$ 1p	4p
Total subiectul al II – lea		15 p

A.Subiectul al III – lea

Nr. Item	Solutie, rezolvare	punctaj
III. a.	$E_c = \frac{mv^2}{2}$ 1p $v_{max} = v$ 1p rezultat final: $E_{c_{max}} = 2500J = 2{,}5kJ$ 1p	3p
b.	$\Delta E = L_{Ff}$ 1p $E_{inivial} = mgh$ 1p $E_{final} = \frac{mv^2}{2}$ 1p $L_{Ff} = \frac{mv^2}{2} - mgh = -5kJ$ 1p	4p
c.	$L_{Ff} = -F_f \cdot d$ 1p $d = \frac{h}{sin\alpha}$ $F_f = \mu mgcos\alpha$ 1p $tg\alpha = \frac{-\mu mgh}{L_{F_f}}$ 1p rezultat final: $tg\alpha = \frac{3}{20} = 0{,}15$ 1p	4p
d.	$\Delta E_c = L_{total}$ 1 p $\Delta E_c = -\frac{mv^2}{2}$ $L_{total} = L_{Ff} = -\mu mgl$ 1p $l = \frac{v^2}{2\mu g}$ 1p rezultat final: $l = 50m$ 1p	4p
Total subiectul al III – lea		15 p

B. ELEMENTE DE TERMODINAMICĂ(45puncte)

Subiectul I

Nr. item	Soluție	punctaj
1	a	3 p

2	**a**	**3 p**
3	**b**	**3 p**
4	**d**	**3 p**
5	**a**	**3 p**
Total subiectul I		**15p**

B. Subiectul al II – lea

Nr. item	Solutie, rezolvare	punctaj
II.a	$p_2 = p_1 = p$ 1p $pV_1 = \frac{m_1}{\mu_1}RT_1$ 1p $pV_2 = \nu_2 RT_2$ 1p $\frac{V_1}{V_2} = \frac{m_1 T_1}{\mu_1 \nu_1 T_2} = \frac{31}{30}$ 1p	**4p**
b	$p(V_1 + V_2) = \frac{m_1}{\mu_1}RT_1 + \nu_2 RT_2$ 1p $V = V_1 + V_2$ 1p $p_2 = 4{,}16 \cdot 10^5 Pa$ 2p	**4p**
c	$\mu_{amestec} = \frac{m_1+m_2}{\nu_1+\nu_2}$ 1p $m_2 = \mu_2 \cdot \nu_2$ 1p $\nu_1 = \frac{m_1}{\mu_1}$ 1p $\mu_{amestec} = 30 g/mol$ 1p	**4p**
d	$p_{final}V = (\nu_1 + \nu_2)RT_{final}$ 2p $p_{final} = 4{,}16 \cdot 10^5 Pa$ 1p	**3p**
Total subiectul al II – lea		**15 p**

B.Subiectul al III – lea

Nr. Item	Soluție, rezolvare	punctaj
III. a	T_A=300K, T_B=600K, T_C=600K 3x1p=3p	**3p**
b	$\frac{p_A}{T_A} = \frac{p_B}{T_C}$ 1p $T_C = 2T_A$ 1p $\Delta U = \nu C_v (T_A - T_C)$ 1p $\Delta U = -750\ J$ 1p	**4p**
c	Uinițial = Ufinal 1p $\Delta U ciclu = 0$ 1p	**2p**
d	$L = L_{AB} + L_{BC} + L_{CA}$ 1p $L_{AB} = 0$ 1p $L_{BC} = \nu R T_C ln \frac{V_C}{V_B}$ 1p $\frac{V_A}{T_A} = \frac{V_C}{T_C} => V_C = 2V_A = 2V_B$ 1p $L_{CA} = \nu R(T_A - T_C)$ 1p $L = \nu R T_A (2ln2 - 1) = 120J$ 1p	**6p**
Total subiectul al III – lea		**15 p**

C. PRODUCEREA ŞI UTILIZAREA CURENTULUI CONTINUU (45puncte)

Subiectul I

Nr. item	Soluție, rezolvare	punctaj
1	**d**	**3 p**
2	**d**	**3 p**
3	**c**	**3 p**
4	**d**	**3 p**
5	**d**	**3 p**
Total subiectul I		**16**

C.Subiectul al II – lea

Nr. item	Solutie, rezolvare	punctaj
a	$U_{b1} = E_1 - I_1 \cdot r_1$ 2p $U_{b1} = 8{,}52V$ 1p	**3p**
b	$U_2 = R_2 \cdot I_2$ 1p $E_1 = I_1 \cdot (R_1 + r_1) - I_3 \cdot R_3$ 1p $E_2 = I_2 \cdot (R_2 + r_2) + I_3 \cdot R_3$ 1p $I_1 + I_3 = I_2$ 1p $U_2 = 4{,}86V$ 1p	**5p**
c	$I_3 = 0{,}06\ A$ 1p $I_2 = 0{,}54\ A$ 1p $R_3 = 9\Omega$ 1p	**3p**
d	$E_1 + E_2 = I_A \cdot (R_1 + r_1 + R_A + R_2 + r_2)$ 2p $R_A = \frac{E_1+E_2}{I_A} - (R_1 + r_1 + R_2 + r_2)$ 1p $R_A = 20\Omega$ 1p	**4p**
Total subiectul al II – lea		**15 p**

C.Subiectul al III – lea

Nr. Item	Soluție, rezolvare	punctaj

a	$W = RI_1^2 t_1$ 1p $I_1 = \frac{E_2}{R+r_2}$ 1p $W = \frac{RE_2^2}{(R+r_2)} t_1 = \quad 3417{,}18J$ 1p	**3p**
b	$\eta = \frac{R}{R+r_2}$ 2p $\eta = \frac{3}{4} = 75\%$ 1p	**3p**
c	$E_P = \frac{\frac{E_1}{r_1}+\frac{E_2}{r_2}}{\frac{1}{r_1}+\frac{1}{r_2}}$ 1p $I_2 = \frac{E_P}{R} = \frac{27}{14}$ A 1p Reprezentare grafică corectă. 3p	**5p**
d	$P_{max} = \frac{E_2^2}{4r_2}$ 3p $P_{max} = 5{,}06W$ 1p	**4p**
Total subiectul al III – lea		**15 p**

D. OPTICĂ(45 puncte)

Subiectul I

Nr. item	Soluție, rezolvare	punctaj
1	**a**	**3 p**
2	**a**	**3 p**
3	**c**	**3 p**
4	**b**	**3 p**
5	**d**	**3 p**
Total subiectul I		**15p**

D. Subiectul al II – lea

Nr. item	Soluție, rezolvare	punctaj
II.a	C=1/f 2p C=2,5m^{-1} 1p	**3p**
b	$1/f=1/x_2-1/x_1$ 1p $x_2/x_1=-2$ 1p x_1=-60cm 1p	**3p**
c	Pentru:Reprezentare grafică corectă a mersului razelor de lumină 4p	**4p**
d	C=(n-1) $(1/R_1-1/R_2)$ 2p n=1+C/$(1/R_1-1/R_2)$ 2p n=1,5 1p	**5p**
Total subiectul al II – lea		**15**

D.Subiectul al III – lea

Nr. item	Solutie, rezolvare	punctaj
III. a	$C = \frac{1}{f}$ 1p $f = \frac{1}{C}$ 1p $f = 20cm$ 1p	**3p**
b	$\frac{1}{x_2} - \frac{1}{x_1} = \frac{1}{f}$ 1p $\frac{y_2}{y_1} = \frac{x_2}{x_1} = -1$ 1p $D = -x_1 + x_2$ 1p $D = 80\ cm$ 1p	**4p**
c	$\frac{y_2}{y_1} = \frac{f}{d_1}$ 1p $\frac{y_2}{y_1} = \frac{d_2}{f}$ 1p $\frac{f}{d_1} = \frac{d_2}{f}$ 1p $f^2 = d_1 \cdot d_2$ 1p	**4p**
d	$f^2 = d_1 \cdot d_2$ 1p $d_2 = \frac{f^2}{d_1}$ 1p $D = 2f + d_1 + d_2$ 1p $D = 81cm$ 1p	**4p**
	Total subiectul al III – lea	**15p**

Propunători:

VARIANTA 1, Filiera tehnologică – profilul tehnic şi profilul resurse naturale şi protecţia mediului

A. MECANICĂ- prof. **Nasurla Ilhan**
B. ELEMENTE DE TERMODINAMICĂ- prof. **Nasurla Ilhan**
C. PRODUCEREA ŞI UTILIZAREA CURENTULUI CONTINUU- prof. **Nasurla Ilhan**
D. OPTICĂ- I, II prof. **Țipău Elena,** III**-** prof. **Nasurla Ilhan**

Inspectoratul Școlar Județean Constanța

Simulare județeană - Examenul de bacalaureat național, Ianuarie 2023

Proba E. d)

FIZICĂ

Filiera teoretică – Profilul real, Filiera vocaţională – Profilul militar

- Sunt obligatorii toate subiectele din două arii tematice dintre cele patru prevăzute de programă, adică: A. MECANICĂ, B. ELEMENTE DE TERMODINAMICĂ, C. PRODUCEREA ŞI UTILIZAREA CURENTULUI CONTINUU, D. OPTICĂ
- Se acordă zece puncte din oficiu.
- Timpul de lucru efectiv este de trei ore.

A. MECANICĂ — Varianta 2

Se consideră acceleraţia gravitaţională $g = 10 m/s^2$.

I. Pentru itemii 1-5 scrieţi pe foaia de răspuns litera corespunzătoare răspunsului corect. (15 puncte)

1. Mărimea fizică a cărei unitate de măsură în S.I. poate fi scrisă sub forma $kg \cdot m^2 \cdot s^{-3}$ este: **(3p)**

a. viteza **b.** puterea **c.** impulsul **d.** forţa.

2 Randamentul planului înclinat depinde: **(3p)**

a. de energia cinetică inițială a corpului și de lungimea planului înclinat

b. de coeficientul de frecare la alunecare și de unghiul format de plan cu orizontala

c. numai de lungimea planului înclinat

d. numai de forța de tracțiune ce acționează asupra corpului.

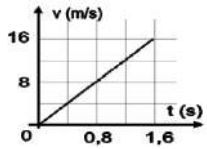

3. O piatră cade liber, fără frecare, de la etajul unui bloc. Dependența de timp a vitezei pietrei până la atingerea solului este redată în figura alăturată. Înălțimea de la care cade piatra este egală cu: **(3p)**

a. 6,4 m **b.** 12,8 m **c.** 16 m **d.** 32 m

4. Doi patinatori (m_1 = 50kg și m_2 = 70 kg) sunt în repaus pe un patinoar. Ei țin în mâini capetele unui fir inextensibil. La un moment dat, cel cu masă mai mică începe să tragă de fir și, astfel, el capătă o accelerație $a_1 = 0,35 m/s^2$, orientată spre celălalt patinator. Se neglijează frecările dintre patinatori și mediul înconjurător. Accelerația patinatorului cu masă mai mare este: **(3p)**

a. $0,70 m/s^2$ **b.** $0,30 m/s^2$ **c.** $0,50 m/s^2$ **d.** $0,25 m/s^2$

5. Un muncitor ridică uniform, pe verticală, de la nivelul solului până la înălțimea h = 14m un sac cu masa m = 30 kg în intervalul de timp Δt = 1 min. Puterea dezvoltată de muncitor este egală cu: **(3p)**

a. 700W **b.** 7W **c.** 0,07kW **d.** 7kW

II. Rezolvaţi următoarea problemă: (15 puncte)

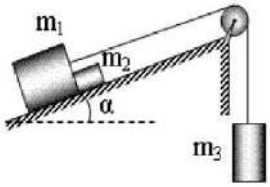

În sistemul de corpuri reprezentat schematic în figura alăturată, masele corpurilor sunt m_1=3kg, m_2 =2kg, respectiv m_3=5kg. Unghiul format de planul înclinat cu orizontala este $\alpha \cong 37°$ (sin α = 0,6). Sistemul este lăsat liber din repaus, iar corpurile de mase m_1 şi m_2 urcă pe plan cu frecare. Coeficientul de frecare la alunecare dintre acestea şi planul înclinat este μ = 0,25. Firul este inextensibil și de masă neglijabilă, iar scripetele este lipsit de frecare și de inerție.

a. Reprezentaţi forţele care acţionează asupra corpului de masă m_1 în timpul urcării acestuia.

b. Calculaţi valoarea forţei cu care corpul de masă m_1 împinge corpul de masă m_2.

c. Determinaţi valoarea forţei de apăsare pe scripete.

d. Se dezleagă corpul de masă m_3 şi se trage de fir, vertical în jos, cu o forţă F egală cu greutatea G_3. Determinați accelerația corpului de masă m_1 în această situație.

III. Rezolvaţi următoarea problemă: (15 puncte)

Un copil aflat pe o săniuță alunecă la vale, pornind din repaus, pe un traseu ce poate fi considerat ca fiind format dintr-un plan înclinat de înălțime h = 15 m continuat cu o porțiune orizontală. Masa copilului și a săniuței este m = 50 kg. Se consideră că viteza inițială pe porțiunea orizontală are aceeași valoare cu viteza finală pe planul înclinat, v = 10 m/s, iar coeficientul de frecare dintre săniuță și zăpadă este același pe tot traseul, având valoarea μ = 0,1. Determinați:

a. energia cinetică maximă a sistemului format din copil și săniuță;

b. lucrul mecanic efectuat de forța de frecare care acționează asupra săniuței, în timpul coborârii pe planul înclinat;

c. tangenta unghiului format de planul înclinat cu orizontala;

d. distanța parcursă de săniuță, pe suprafața orizontală, până la oprire.

Inspectoratul Școlar Județean Constanța

Simulare județeană - Examenul de bacalaureat național, Ianuarie 2023

Proba E. d)

FIZICĂ

Filiera teoretică – Profilul real, Filiera vocaţională – Profilul militar

- Sunt obligatorii toate subiectele din două arii tematice dintre cele patru prevăzute de programă, adică:

A. MECANICĂ, B. ELEMENTE DE TERMODINAMICĂ, C. PRODUCEREA ŞI UTILIZAREA CURENTULUI CONTINUU, D. OPTICĂ

- Se acordă zece puncte din oficiu.
- Timpul de lucru efectiv este de trei ore.

B. ELEMENTE DE TERMODINAMICĂ **Varianta 2**

Numărul lui Avogadro: $N_A = 6{,}02 \cdot 10^{23}\ mol^{-1}$, constanta gazelor ideale $R = 8{,}31\ J/(mol \cdot K)$.

Între parametrii de stare ai gazului ideal într-o stare dată există relația: $p \cdot V = \nu \cdot R \cdot T$

I. Pentru itemii 1-5 scrieţi pe foaia de răspuns litera corespunzătoare răspunsului corect. (15 puncte)

1. Ciclul Carnot este format din: **(3p)**

a. două transformări adiabatice şi două transformări izocore;
b. două transformări adiabatice şi două transformări izoterme;
c. două transformări adiabatice şi două transformări izobare;
d. două transformări adiabatice,o transformare izobară şi o transformare izocoră

2. Un gaz are căldura molară izocoră C_V=10800 J/kmolK şi masa molară μ=24 kg/kmol. Căldura specifică izocoră a gazului este: **(3p)**

a. 665,6kJ/kg K **b.** 154,3 J/kg K **c.** 742,9J/kg K **d.** 450 J/kg K

3. Căldurile molare pentru gaze se pot exprima cu ajutorul exponentului adiabatic $\gamma = C_p/C_v$. Căldura molară la volum constant a unui gaz ideal se exprimă, în funcție de exponentul adiabatic, prin relația:

a. $R/(\gamma-1)$ **b.** $.\gamma R/(\gamma-1)$ **c.** $\gamma R/(\gamma+1)$ **d.** $R/(\gamma+1)$ **(3p)**

4. Simbolurile mărimilor fizice fiind cele utilizate în manualele de fizică, expresia căldurii specifice a unei substanţe este:

a. $Q/\Delta T$ **b.** $Q/(\nu \cdot \Delta T)$ **c.** $Q/(\mu \cdot \Delta T)$ **d.** $Q/(m \cdot \Delta T)$ **(3p)**

5. Într-un cilindru cu piston este închisă o masă de hidrogen m =0,1 kg (μ=2 kg/ kmol).
Dacă hidrogenul se încălzeşte izobar de la 70^0C la 230^0C , lucrul mecanic efectuat are valoarea:

a. 48,52 kJ **b.** 23,25kJ **c.** 66,48 kJ **d.** 52,54 kJ **(3p)**

II. Rezolvaţi următoarea problemă: **(15 puncte)**

O cantitate de ν=0,02 de moli de gaz ideal se află într-un cilindru vertical, închis de un piston cu masa m=0,1kg și secțiunea S=40 cm^2, la temperatura t=27^0C. Se încălzește gazul până când temperatura sa absolută se dublează. În exteriorul cilindrului se află aer la presiunea atmosferică $p_0=10^5$Pa, accelerația gravitațională este 10m/s^2. Determinați:

a. presiunea gazului din cilindru;
b. înălțimea inițială față de fundul cilindrului la care se găsește pistonul;
c. înălțimea finală față de fundul cilindrului la care se stabilește pistonul după încălzirea gazului;
d. masa ce trebuie adăugată pe piston astfel ca poziția pistonului să nu se modifice prin încălzirea gazului.

III. Rezolvaţi următoarea problemă: **(15 puncte)**

Un gaz ideal biatomic cu ν=1,2 moli se află inițial în starea 1 la o presiune egală cu $p_1=10^5$Pa. Gazul este încălzit izocor până când presiunea s-a dublat și apoi destins izoterm până în starea 3 în care presiunea revine la valoarea inițială. Lucrul mecanic efectuat de gaz în destinderea izotermă este egal cu 2,1 kJ.

Se consideră ln2≅0,7, C_V=2,5·R

a.Reprezentați grafic în coordonate (p, V) succesiunea de transformări 1→2 →3 descrise.
b.Determinați temperatura gazului la sfârșitul încălzirii izocore.
c.Determinați volumul inițial al gazului.
d.Determinați căldura primită pe parcursul transformării 1 →2 →3.

Inspectoratul Școlar Județean Constanța

Simulare județeană - Examenul de bacalaureat național, Ianuarie 2023

Proba E. d)

FIZICĂ

Filiera teoretică – Profilul real, Filiera vocaţională – Profilul militar

- Sunt obligatorii toate subiectele din două arii tematice dintre cele patru prevăzute de programă, adică: A. MECANICĂ, B. ELEMENTE DE TERMODINAMICĂ, C. PRODUCEREA ŞI UTILIZAREA CURENTULUI CONTINUU, D. OPTICĂ
- Se acordă zece puncte din oficiu.
- Timpul de lucru efectiv este de trei ore.

C. PRODUCEREA ŞI UTILIZAREA CURENTULUI CONTINUU **Varianta 2**

Sarcina electrică elementară $e=1,6\cdot10^{-19}C$

I. Pentru itemii 1-5 scrieţi pe foaia de răspuns litera corespunzătoare răspunsului corect. (15puncte)

1. Numărul de electroni care trec într-o secundă prin secțiunea transversală a unui conductor metalic este $5\cdot10^{19}$. Intensitatea curentului electric staționar care trece prin conductor este :

a. 8 mA **b.** 0,8 mA **c.** 8 A **d.**8 V **(3p)**

2. Dintre următoarele unități de măsură, este o unitate de măsură fundamentală: **(3p)**

a. V **b.**C **c.** J **d.** A

3. Tensiunea la bornele unei surse ideale, aflată singură într-un circuit este:

a. mai mare decât tensiunea electromotoare **(3p)**

b. mai mică decât tensiunea electromotoare

c. egală cu tensiunea electromotoare

d. nulă

4. Dintr-un fir conductor de rezistență R se confecționează un pătrat. Rezistența echivalentă la capetele unei laturi este: **(3p)**

a. 3R/4 **b.** R/4 **c.**3R/16 **d.** R/16

5. Energia furnizată în timp de 2 min unui circuit este de 240 J când intensitatea curentului este de 5A. În acest caz tensiunea la capetele circuitului este: (**3p)**

a. 0,4 V **b.** 4 V **c**. 0,04 V **d.** 2,5V

II. Rezolvaţi următoarea problemă: **(15 puncte)**

La bornele unei surse de tensiune se leagă în serie două rezistoare, cu rezistențele R_1 și R_2. Se măsoară căderile de tensiune pe cele două rezistoare. Voltmetrul indica valorile U_1=12 V și U_2= 9V. Dacă se leagă la bornele sursei numai primul rezistor, voltmetrul va indica o valoare U_3= 18 V. Determinați:

a. valoarea tensiunii electromotoare a sursei;

b. rezistența internă a sursei dacă rezistența primului rezistor este de 1 Ω;

c. rezistența celui de-al doilea rezistor în condițiile punctului b;

d. intensitatea curentului care circulă prin baterie în cazul legării în serie a celor două rezistoare la bornele sursei, dacă rezistența internă a sursei este 0,5Ω.

III. Rezolvaţi următoarea problemă: **(15 puncte)**

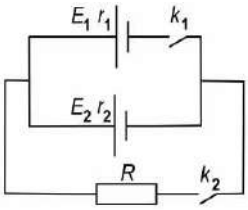

În figura alăturată este reprezentată schema unui circuit electric pentru care se cunosc: E_1 = 9V, E_2 = 4,5V, R = 3Ω , r_1= r_2 = 1Ω. De la momentul t_0 = 0 până la momentul t_1 = 15 min, comutatorul k_1 este deschis, iar comutatorul k_2 este închis. De la momentul t_1 =15 min până la momentul t_2 = 30 min, ambele comutatoare sunt închise. La momentul t_2 = 30 min, comutatorul k_2 se deschide.

a. Determinați valoarea energiei electrice consumate de rezistor în intervalul de timp $[t_0;t_1]$.

b. Calculați randamentul circuitului în intervalul de timp $[t_0;t_1]$.

c. Reprezentați grafic dependența intensității curentului electric care străbate rezistorul R în funcție de timp pe intervalul [0 min; 45 min].

d. Determinați valoarea puterii maxime pe care o poate furniza sursa cu tensiunea electromotoare E_2 unui consumator cu rezistența convenabil aleasă.

Inspectoratul Școlar Județean Constanța

Simulare județeană - Examenul de bacalaureat național, Ianuarie 2023

Proba E. d)

FIZICĂ

Filiera teoretică – Profilul real, Filiera vocaţională – Profilul militar

- Sunt obligatorii toate subiectele din două arii tematice dintre cele patru prevăzute de programă, adică: A. MECANICĂ, B. ELEMENTE DE TERMODINAMICĂ, C. PRODUCEREA ŞI UTILIZAREA CURENTULUI CONTINUU, D. OPTICĂ
- Se acordă zece puncte din oficiu. Timpul de lucru efectiv este de trei ore.

D. OPTICĂ **Varianta 2**

Se consideră: viteza luminii în vid $c=3\cdot10^{8}$m/s, constanta lui Planck $h=6,6\cdot10^{-34}$J·s

I. Pentru itemii 1-5 scrieţi pe foaia de răspuns litera corespunzătoare răspunsului corect. (15 puncte)

1. Imaginea unui obiect real formată de o lentilă divergentă este: **(3p)**

a. reală și mărită **b.** reală și micșorată **c.** virtuală și mărită **d.** virtuală și micșorată

2. Convergența unui sistem alipit format din trei lentile sferice subțiri, având distanțele focale: - 10 cm, 20 cm și respectiv 40 cm este: **(3p)**

a. $-2,5m^{-1}$ **b.** $-0,5m^{-1}$ **c.** $0,5m^{-1}$ **d.** $2,5m^{-1}$

3. Unitatea de măsură a interfranjei în S.I. este: **(3p)**

a. Hz **b.** m^{-1} **c.** s **d.** m

4. O lentilă convergentă formează pe un ecran o imagine de patru ori mai mică decât obiectul așezat perpendicular pe axa optică principală a lentilei. Mărimea liniară treansversală este:

a. $\beta = -4$ **b.** $\beta = -\frac{1}{4}$ **c.** $\beta = \frac{1}{4}$ **d.** $\beta = 4$ **(3p)**

5.

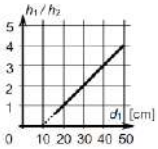

În figura alăturată este reprezentat raportul dintre înălțimea h_1 a unui obiect luminos, liniar, plasat perpendicular pe axa optică principală a unei lentile convergente și înălțimea h_2 a imaginii sale reale prin lentile, în funcție de distanța d_1 dintre obiect și lentilă.

Distanța focală a lentilei este:

a. 20cm **b.** 30cm **c.** 50cm **d.** 10cm **(3p)**

II. Rezolvaţi următoarea problemă: **(15 puncte)**

Pe un banc optic se află un obiect luminos liniar, un ecran și o lentilă sferică subțire, convergentă, cu convergența 5 m^{-1}. Notăm cu d_1 distanța dintre obiect și focarul principal obiect al lentilei și cu d_2 distanța dintre focarul principal imagine al lentilei și ecranul poziționat astfel încât să obținem imaginea clară a obiectului.

a. Calculați distanța focală a lentilei.

b. Determinați distanța dintre ecran și obiect pentru care obiectul și imaginea sa reală au aceeași dimensiune transversală.

c. Demonstrați faptul că distanța focală a lentilei poate fi calculată extrăgând rădăcina pătrată din produsul distanțelor d_1 și d_2.

d. Determinați distanța dintre ecran și lentilă dacă $d_1 = 25$cm.

III. Rezolvaţi următoarea problemă: **(15 puncte)**

Sursa de lumină a unui dispozitiv Young emite radiaţii cu lungimea de undă de 500 nm. Distanţa dintre cele două fante ale dispozitivului este a = 1 mm.

a. Calculaţi distanţa la care trebuie să se afle ecranul față de planul fantelor pentru ca interfranja să fie de 1,5 mm atunci când dispozitivul este în aer.

b. Considerând că ecranul de observaţie se plasează la 2 m de planul fantelor, calculaţi diferenţa de drum optic dintre două raze care interferă într-un punct aflat pe ecranul de observaţie la 1,2 mm de maximul central.

c. Calculaţi distanţa dintre cel de al treilea minim de interferență situat de o parte a maximului central și maximul de ordinul întâi (1) situat de cealaltă parte a maximului central. Distanța dintre planul fantelor și ecran este D = 2 m.

d. Calculaţi noua valoare a interfranjei dacă întreg dispozitivul se introduce în apă și se menține distanța D = 2 m dintre planul fantelor și ecran. Indicele de refracție al apei este $n_{apa} = \frac{4}{3}$.

Inspectoratul Școlar Județean Constanța

Simulare județeană - Examenul de bacalaureat național, Ianuarie 2023

Proba E. d)

FIZICĂ

BAREM DE EVALUARE ȘI NOTARE

Varianta 2

- **Se punctează orice modalitate de rezolvare corectă a cerinţelor.**
- **Nu se acordă fracţiuni de punct.**
- **Se acordă zece puncte din oficiu. Nota finală se calculează prin împărţirea punctajului total acordat pentru lucrare la zece.**

A. MECANICĂ(45 de puncte)

Subiectul I

Nr. item	Soluție, rezolvare	punctaj
1	b	3 p
2	b	3 p
3	b	3 p
4	d	3 p
5	c	3 p
Total subiectul I		15 p

C. Subiectul al II – lea

Nr. item	Soluție, rezolvare	punctaj
II.a.	Pentru: Reprezentarea corectă a greutății, tensiunii din fir, reacțiunii normale din partea planului, reacțiunii din partea corpului 2 și a forței de frecare.	3p
b.	Pentru: $m_1a = T_1 - F_{2,1} - m_1g(\sin\alpha + \mu cos\alpha)$ 1p $m_2a = F_{1,2} - m_2g(\sin\alpha + \mu cos\alpha)$ 1p $m_3a = m_3g - T_3$; $T_1 = T_3$ 1p $F_{1,2} = F_{2,1} = \frac{m_2m_3[1+(sin\alpha+\mu cos\alpha)]}{m_1+m_2+m_3}g = 18N$ 1p	4p
c.	Pentru: $\vec{R} = \vec{T_1} + \vec{T_3}$ 1p $T_1 = T_3 = T = 45N$ 1p $R = \sqrt{2T^2[1 + cos(90° - \alpha)} = T\sqrt{2(1 + sin\alpha)}$ 1p rezultat final: R = $36\sqrt{5}N \cong 80{,}5N$ 1p	4p
d.	Pentru: $T_d = F = m_3g$ 1p $(m_1 + m_2)a_d = T_d - (m_1 + m_2)g(sin\alpha + \mu cos\alpha)$ 1p $a_d = g\frac{m_3 - (m_1+m_2)(sin\alpha+\mu cos\alpha)}{m_1+m_2}$ 1p rezultat final: $a_d = 2\frac{m}{s^2}$ 1p	4p
Total subiectul al II – lea		15 p

A.Subiectul al III – lea

Nr. Item	Soluție, rezolvare	punctaj
III. a.	$E_c = \frac{mv^2}{2}$ 1p $v_{max} = v$ 1p rezultat final: $E_{c_{max}} = 2500J = 2{,}5kJ$ 1p	3p
b.	$\Delta E = L_{Ff}$ 1p $E_{inirial} = mgh$ 1p $E_{final} = \frac{mv^2}{2}$ 1p $L_{Ff} = \frac{mv^2}{2} - mgh = -5kJ$ 1p	4p
c.	$L_{Ff} = -F_f \cdot d$ 1p $d = \frac{h}{sin\alpha}$ $F_f = \mu mgcos\alpha$ 1p $tg\alpha = \frac{-\mu mgh}{L_{F_f}}$ 1p rezultat final: $tg\alpha = \frac{3}{20} = 0{,}15$ 1p	4p
d.	$\Delta E_c = L_{total}$ 1 p $\Delta E_c = -\frac{mv^2}{2}$ $L_{total} = L_{Ff} = -\mu mgl$ 1p $l = \frac{v^2}{2\mu g}$ 1p rezultat final: $l = 50m$ 1p	4p
Total subiectul al III – lea		15 p

B. ELEMENTE DE TERMODINAMICĂ(45puncte)

Subiectul I

Nr. item	Soluție	punctaj
1	b	3 p
2	d	3 p
3	a	3 p
4	d	3 p
5	c	3 p
Total subiectul I		15p

D. Subiectul al II – lea

Nr. Item	Solutie, rezolvare		Punctaj
II.a	$p_1=p_0+G/S$ $p_1=p_0+mg/S$ $p_1=1,25p_o=125KPa$	1p 1p 1p	3 p
b	$h_1=V_1/S$ $V_1=\nu RT_1/p_1$ $h_1=\nu RT_1/p_1S$ $h_1=0,09972m$	1p 1p 1p 1p	4 p
c	$p_1=p_2$ $V_2=V_1T_2/T_1$ $h_2=V_2/S=2\ h_1$ $h_2=0,199$ m	1p 1p 1p 1p	4 p
d	$V'_2=V_1$ $p'_2=2\ p_1$ $M=m+p_oS/g$ M=6kg, M-m=5,9kg masa adăugată 5,9 kg	1p 1p 1p 1p	4 p
Total subiectul al II – lea			15 p

B.Subiectul al III – lea

Nr. Item	Solutie, rezolvare		Punctaj
III. a	Reprezentarea corectă grafică în coordonate (p, V) a succesiunii de transformări 1 _2 _ 3	3p	3p
b	$L_{23}=\nu R\ T_2\ \ln(V_3/V_2)$; $T_2=T_3$ $T_2=L_{23}/\nu R\ln(V_3/V_2)$ $p_2=2p_1$; $V_3/V_2=p_2/p_3=p_2/p_1=2$ $V_3=p_2\ V_2/\ p_3=2V_1$ Rezultat final $T_2\cong300K$	1p 1p 1p 1p	4p
c	$V_1=\nu R\ T_1/\ p_1$ $p_2=p_1\ T_2/T_1$ $T_1=T_2/2$ Rezultat final $V_1=14,99\ dm^3$	1p 1p 1p 1p	4p
d	$Q_{123}=Q_{12}+Q_{23}$ $Q_{12}=\nu C_v(T_2-T_1)$ $Q_{23}=L_{23}$ Rezultat final $Q_{123}=5839,5J$	1p 1p 1p 1p	4p
Total subiectul al III – lea			15 p

C. PRODUCEREA ŞI UTILIZAREA CURENTULUI CONTINUU (45puncte)

Nr. item	Soluție, rezolvare	punctaj
I.1	c	3 p
2	d	3 p
3	c	3 p
4	c	3 p
5	a	3 p
Total subiectul I		15 p

C.Subiectul al II – lea

	Soluție, rezolvare	punctaj
II. a	$E=U_1+U_2+Ir$ 1p $U_1=R_1 I$ $U_2=R_2 I$ 1p $I= E/(R_1+R_2+r)$ 1p $E= U_2U_3/(U_3-U_1)$ 1p $E=27V$ 1p	5p
b	$r= R_1(E-U_1-U_2)/ U_1$ 3p $r= 0,5\ \Omega$ 1p	4p
c	$R_2= R_1U_2/U_1$ 2p rezultat final $R=0,75\ \Omega$ 1p	3p
d	$I= (E- U_1 – U_2)/ r$ 2p rezultat final $I=12$ A 1p	3p
Total subiectul al II – lea		15 p

C.Subiectul al III – lea

Nr. Item	Soluție, rezolvare	punctaj
a	$W = RI_1^2t_1$ 1p $I_1 = \frac{E_2}{R+r_2}$ 1p $W = \frac{RE_2^2}{(R+r_2)}t_1 = \quad 3417,18J$ 1p	3p
b	$\eta = \frac{R}{R+r_2}$ 2p $\eta = \frac{3}{4} = 75\%$ 1p	3p
c	$E_P = \frac{\frac{E_1}{r_1}+\frac{E_2}{r_2}}{\frac{1}{r_1}+\frac{1}{r_2}}$ $I_2(r_1+r_2)=E_1-E_2$ 1p $I_2 = \frac{E_P}{R} = \frac{27}{14}$ A 1p $I_3=0A$ 1p Reprezentare grafică corectă. 2p	5p
d	$P_{max} = \frac{E_2^2}{4r_2}$ 3p $P_{max} = 5,06W$ 1p	4p
Total subiectul al III – lea		15 p

D. OPTICĂ(45 puncte)

Subiectul I

Nr. item	Soluție, rezolvare	punctaj
1	d	3 p
2	a	3 p
3	d	3 p
4	b	3 p
5	d	3 p
Total subiectul I		15 p

D. Subiectul al II – lea

Nr. item	Soluție, rezolvare	punctaj
II.a	$C = \frac{1}{f}$ 1p $f = \frac{1}{C}$ 1p $f = 20cm$ 1p	3p
b	$\frac{1}{x_2} - \frac{1}{x_1} = \frac{1}{f}$ 1p $\frac{y_2}{y_1} = \frac{x_2}{x_1} = -1$ 1p $D = -x_1 + x_2$ 1p $D = 80\ cm$ 1p	4p
c	Din asemănarea triunghiurilor: $\frac{y_2}{y_1} = \frac{f}{d_1}$ 1p $\frac{y_2}{y_1} = \frac{d_2}{f}$ 1p $\frac{f}{d_1} = \frac{d_2}{f}$ 1p $f^2 = d_1 \cdot d_2$ 1p	4p
d	$f^2 = d_1 \cdot d_2$ 1p $d_2 = \frac{f^2}{d_1}$ 1p $D = 2f + d_1 + d_2$ 1p $D = 81cm$ 1p	4p
Total subiectul al II – lea		15 p

D. Subiectul al III – lea

Nr. Item	Soluție, rezolvare	punctaj
a	$i = \frac{\lambda \cdot D_0}{a}$ 1p $D_0 = \frac{i \cdot a}{\lambda}$ 1p $D_0 = 3m$ 1p	3p
b	$\delta = \frac{ax}{D}$ 3p $\delta = 0{,}6 \cdot 10^{-6}\ m$ 1p	4p
c	$x_{min} = \frac{5\lambda D}{2a}$ 1p $x_{max} = \frac{\lambda D}{a}$ 1p $\Delta x = \frac{7\lambda D}{2a}$ 1p $\Delta x = 3{,}5\ mm$ 1p	4p
d	$i_{apă} = \frac{\lambda_{apă} D}{a}$ 1p $\lambda_{apă} = \lambda / n_{apă}$ 2p $i_{apă} = 0{,}75\ mm$ 1p	4p
Total subiectul al III – lea		15 p

Propunători:

VARIANTA 2, Filiera teoretică – Profilul real, Filiera vocaţională – Profilul militar

A. MECANICĂ- prof. **Nasurla Ilhan**

B. ELEMENTE DE TERMODINAMICĂ- prof. **Țipău Elena**

C. PRODUCEREA ŞI UTILIZAREA CURENTULUI CONTINUU- I, II - prof. **Vasile Iuliana**, III - prof. **Nasurla Ilhan**

D. OPTICĂ- prof. **Nasurla Ilhan**

Inspectoratul Școlar Județean Constanța

Simulare județeană - Examenul de bacalaureat național, Ianuarie 2023

Proba E. d)

FIZICĂ

- Filiera tehnologică – profilul tehnic şi profilul resurse naturale şi protecţia mediului
- Sunt obligatorii toate subiectele din două arii tematice dintre cele patru prevăzute de programă, adică:

A. MECANICĂ,B. ELEMENTE DE TERMODINAMICĂ, C. PRODUCEREA ŞI UTILIZAREA CURENTULUI CONTINUU, D. OPTICĂ

- Se acordă zece puncte din oficiu. Timpul de lucru efectiv este de trei ore.

A. MECANICĂ — Varianta 2

Se consideră accelerația gravitațională $g = 10 m/s^2$.

I. Pentru itemii 1-5 scrieţi pe foaia de răspuns litera corespunzătoare răspunsului corect. (15 puncte)

1. Mărimea fizică a cărei unitate de măsură în S.I. poate fi scrisă sub forma $kg \cdot m^2 \cdot s^{-3}$ este: **(3p)**

a. viteza **b.** puterea **c.** energia **d.** forţa.

2. Randamentul planului înclinat depinde: **(3p)**

a. de energia cinetică inițială a corpului și de lungimea planului înclinat

b. de coeficientul de frecare la alunecare și de unghiul format de plan cu orizontala

c. numai de lungimea planului înclinat

d. numai de forța de tracțiune ce acționează asupra corpului.

3. O piatră cade liber, fără frecare, de la etajul unui bloc. Piatra ajunge pe sol după 1,6 secunde cu viteza de 16 m/s. Înălțimea de la care cade piatra este egală cu: **(3p)**

a. 6,4 m **b.** 12,8 m **c.** 16 m **d.** 32 m

4. Doi patinatori ($m_1 = 50kg$ și $m_2 = 70$ kg) sunt în repaus pe un patinoar. Ei țin în mâini capetele unui fir inextensibil. La un moment dat, cel cu masă mai mică începe să tragă de fir și, astfel, el capătă o accelerație $a_1 = 0,35\ m/s^2$, orientată spre celălalt patinator. Se neglijează frecările dintre patinatori și mediul înconjurător. Accelerația patinatorului cu masă mai mare este: **(3p)**

a. $0,70\ m/s^2$ **b.** $0,30\ m/s^2$ **c.** $0,50\ m/s^2$ **d.** $0,25\ m/s^2$

5. Un muncitor ridică uniform, pe verticală, de la nivelul solului până la înălțimea h = 14m un sac cu masa m=30 kg în intervalul de timp $\Delta t = 1$ min. Puterea dezvoltată de muncitor este egală cu: **(3p)**

a. 700W **b.** 7W **c.** 0,07kW **d.** 7kW

II.

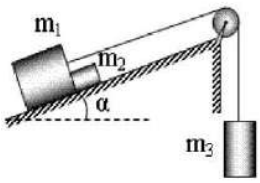

Rezolvaţi următoarea problemă: **(15 puncte)**

În sistemul de corpuri reprezentat schematic în figura alăturată, masele corpurilor sunt $m_1 = 3kg$, $m_2 = 2kg$, respectiv $m_3 = 5kg$. Unghiul format de planul înclinat cu orizontala este $\alpha \cong 37°$ ($\sin \alpha = 0,6$). Sistemul este lăsat liber din repaus, iar corpurile de mase m_1 şi m_2 urcă pe plan cu frecare. Coeficientul de frecare la alunecare dintre corpuri şi planul înclinat este $\mu = 0,25$. Firul este inextensibil și de masă neglijabilă, iar scripetele este lipsit de frecare și de inerție.

a. Reprezentaţi forţele care acţionează asupra corpului de masă m_1.

b. Determinați accelerația cu care urcă pe plan corpul de masa m_1.

c. Determinați valoarea forţei cu care corpul de masă m_1 împinge corpul de masă m_2.

d. Determinaţi valoarea forţei de apăsare pe scripete.

III. Rezolvaţi următoarea problemă: **(15 puncte)**

Un copil aflat pe o săniuță alunecă la vale, pornind din repaus, pe un traseu ce poate fi considerat ca fiind format dintr-un plan înclinat de înălțime h = 15 m continuat cu o porțiune orizontală. Masa copilului și a săniuței este m = 50 kg. Se consideră că viteza inițială pe porțiunea orizontală are aceeași valoare cu viteza finală pe planul înclinat, v = 10 m/s, iar coeficientul de frecare dintre săniuță și zăpadă este același pe tot traseul, având valoarea $\mu = 0,1$. Determinați:

a. energia cinetică maximă a sistemului format din copil și săniuță;

b. lucrul mecanic efectuat de forța de frecare care acționează asupra săniuței, în timpul coborârii pe planul înclinat;

c. tangenta unghiului format de planul înclinat cu orizontala;

d. distanța parcursă de săniuță, pe suprafața orizontală, până la oprire.

Inspectoratul Școlar Județean Constanța

Simulare județeană - Examenul de bacalaureat național, Ianuarie 2023

Proba E. d)

FIZICĂ

- Filiera tehnologică – profilul tehnic şi profilul resurse naturale şi protecţia mediului
- Sunt obligatorii toate subiectele din două arii tematice dintre cele patru prevăzute de programă, adică:

A. MECANICĂ, B. ELEMENTE DE TERMODINAMICĂ, C. PRODUCEREA ŞI UTILIZAREA CURENTULUI CONTINUU, D. OPTICĂ

- Se acordă zece puncte din oficiu.
- Timpul de lucru efectiv este de trei ore.

B. ELEMENTE DE TERMODINAMICĂ **Varianta 2**

Numărul lui Avogadro: $N_A = 6{,}02 \cdot 10^{23}\ mol^{-1}$, constanta gazelor ideale $R = 8{,}31\ J/(mol \cdot K)$.

Între parametrii de stare ai gazului ideal într-o stare dată există relația: $p \cdot V = \nu \cdot R \cdot T$

I. Pentru itemii 1-5 scrieţi pe foaia de răspuns litera corespunzătoare răspunsului corect. (15 puncte)

1. Considerând că notaţiile sunt cele utilizate în manualele de fizică, relația corectă pentru variația energiei interne a unei cantități date de gaz ideal supusă unui proces termodinamic este: **(3p)**

a. $\Delta U = Q + L$ **b.** $\Delta U = Q - L$ **c.** $\Delta U = L - Q$ **d.** $\Delta U = Q/L$

2. Un gaz are căldura molară izocoră C_V=10800 J/kmolK şi masa molară μ=24 kg/kmol. Căldura specifică izocoră a gazului este: **(3p)**

a.665,6kJ/kg K **b.**154,3 J/kg K **c.**742,9J/kg K **d.**450 J/kg K

3. Căldurile molare pentru gaze se pot exprima cu ajutorul exponentului adiabatic $\gamma = C_p/C_v$. Căldura molară la volum constant a unui gaz ideal se exprimă, în funcție de exponentul adiabatic,prin relația:

a. $R/(\gamma-1)$ **b.** $\gamma R/(\gamma-1)$ **c.** $\gamma R/(\gamma+1)$ **d.** $R/(\gamma+1)$ **(3p)**

4. Simbolurile mărimilor fizice fiind cele utilizate în manualele de fizică, expresia căldurii specifice a unei substanţe este:

a. $Q/\Delta T$ **b.**$Q/\nu\Delta T$ **c.**$Q/\mu\Delta T$ **d.**$Q/m\Delta T$ **(3p)**

5. Într-un cilindru cu piston este închisă o masă de hidrogen m =0,1 kg (μ=2 kg/ kmol).
Dacă hidrogenul se încălzeşte izobar de la 70^0C la 230^0C, lucrul mecanic efectuat are valoarea:

a. 48,52 kJ **b.**23,25kJ **c.**66,48 kJ **d.**52,54 kJ **(3p)**

II. Rezolvaţi următoarea problemă: **(15 puncte)**

O cantitate de ν=0,02 de moli de gaz ideal se află într-un cilindru vertical, închis de un piston cu masa m=0,1kg și secțiunea S=40 cm^2, la temperatura t=27^0C. Se încălzește gazul până când temperatura sa absolută se dublează. Știind că în exteriorul cilindrului se află aer la presiunea atmosferică $p_0=10^5$Pa și acceleraţia gravitaţională g =10m/s^2, să se afle:

a. presiunea gazului din cilindru;
b. înălțimea inițială față de fundul cilindrului la care se găsește pistonul;
c. înălțimea finală față de fundul cilindrului la care se stabilește pistonul după încălzirea gazului;
d. presiunea la care se găsește gazul dacă pistonul ar rămâne blocat în poziția inițială în timpul încălzirii (poziția inițială a pistonului nu se modifică prin încălzirea gazului).

III. Rezolvaţi următoarea problemă: **(15 puncte)**

Un gaz ideal biatomic cu ν=1,2 moli se află inițial în starea 1 la o presiune egală cu $p_1=10^5$Pa. Gazul este încălzit izocor până când presiunea s-a dublat și apoi destins izoterm până în starea 3, în care presiunea revine la valoarea inițială. Lucrul mecanic efectuat de gaz în destinderea izotermă este egal cu 2,1 kJ. Se consideră ln2≅0,7, C_V=2,5·R. Răspundeți la următoarele cerințe:

a. determinați temperatura gazului la sfârșitul încălzirii izocore;
b. determinați volumul inițial al gazului;
c. determinați căldura primită de gaz pe parcursul transformării 1 →2 →3;
d. determinați variația energiei interne în procesul 1 →2 →3.

Inspectoratul Școlar Județean Constanța

Simulare județeană - Examenul de bacalaureat național, Ianuarie 2023

Proba E. d)

FIZICĂ

- Filiera tehnologică – profilul tehnic şi profilul resurse naturale şi protecţia mediului
- Sunt obligatorii toate subiectele din două arii tematice dintre cele patru prevăzute de programă, adică:

A. MECANICĂ, B. ELEMENTE DE TERMODINAMICĂ, C. PRODUCEREA ŞI UTILIZAREA CURENTULUI CONTINUU, D. OPTICĂ

- Se acordă zece puncte din oficiu.
- Timpul de lucru efectiv este de trei ore.

C. PRODUCEREA ŞI UTILIZAREA CURENTULUI CONTINUU **Varianta 2**

Sarcina electrică elementară $e=1,6\cdot10^{-19}C$

I. Pentru itemii 1-5 scrieţi pe foaia de răspuns litera corespunzătoare răspunsului corect. (15puncte)

1. Numărul de electroni care trec într-o secundă prin secțiunea transversală a unui conductor metalic este $5\cdot10^{19}$. Intensitatea curentului electric staționar care trece prin conductor este:

a. 8 mA **b.** 0,8 mA **c.** 8 A **d.**8 V **(3p)**

2. Care dintre următoarele unități de măsură este o unitate de măsură fundamentală ? **(3p)**

a. V **b.** C **c.** J **d.** A

3. Tensiunea la bornele unei surse ideale, aflată singură într-un circuit este:

a. mai mare decât tensiunea electromotoare **(3p)**

b. mai mică decât tensiunea electromotoare

c. egală cu tensiunea electromotoare

d. nulă

4. Dintr-un fir conductor de rezistență R se confecționează un pătrat. Rezistența echivalentă la capetele unei laturi este: **(3p)**

c. 3R/4 **b.** R/4 **c.**3R/16 **d.** R/16

5. Energia furnizată în timp de 2 min unui circuit este de 240 J când intensitatea curentului este de 5A. În acest caz tensiunea la capetele circuitului este: (**3p)**

a. 0,4 V **b.** 4 V **c**. 0,04 V **d.** 2,5V

II. Rezolvaţi următoarea problemă: **(15 puncte)**

La bornele unei surse de tensiune se leagă în serie două rezistoare cu rezistențele R_1 și R_2 la bornele cărora tensiunile sunt U_1=12 V și U_2= 9V. Dacă se leagă la bornele sursei numai primul rezistor, tensiunea indicată de un voltmetru la capetele acestuia va avea o valoare U_3= 18 V.

Determinați:

a. valoarea tensiunii electromotoare a sursei;

b. rezistența internă a sursei dacă rezistența R_1= 1 Ω;

c. rezistența celui de-al doilea rezistor în condițiile punctului **b**;

d. intensitatea curentului care circulă prin sursă în cazul legării în serie a celor două rezistoare la bornele ei, dacă rezistența internă a sursei este 0,5Ω.

III. Rezolvaţi următoarea problemă: **(15 puncte)**

O sursă de tensiune cu E=10V și rezistența internă de r= 5Ω debitează un curent electric pe o rezistență R. Determinați:

a. valoarea rezistenței R pentru care tensiunea la bornele sursei este E/5;

b. valoarea tensiunii interne pentru situația de la punctul **a**;

c. valoarea randamentului transferului de putere în circuitul exterior în condițiile punctului **a**;

d. valoarea energiei electrice printr-un rezistor cu R=15 Ω, legat la sursa de tensiune dată, pe durata a 3 ore.

Inspectoratul Școlar Județean Constanța

Simulare județeană - Examenul de bacalaureat național, Ianuarie 2023

Proba E. d)

FIZICĂ

- Filiera tehnologică – profilul tehnic şi profilul resurse naturale şi protecţia mediului
- Sunt obligatorii toate subiectele din două arii tematice dintre cele patru prevăzute de programă, adică:

A. MECANICĂ, B. ELEMENTE DE TERMODINAMICĂ, C. PRODUCEREA ŞI UTILIZAREA CURENTULUI CONTINUU, D. OPTICĂ

- Se acordă zece puncte din oficiu.
- Timpul de lucru efectiv este de trei ore.

D. OPTICĂ **Varianta 2**

Se consideră: viteza luminii în vid $c=3\cdot10^{8}$m/s, constanta lui Planck $h=6,6\cdot10^{-34}$J·s

I. Pentru itemii 1-5 scrieţi pe foaia de răspuns litera corespunzătoare răspunsului corect. (15 puncte)

1. Imaginea unui obiect real formată de o lentilă divergentă este: **(3p)**

a. reală și mărită **b.** reală și micșorată **c.** virtuală și mărită **d.** virtuală și micșorată

2. Convergența unui sistem alipit format din trei lentile sferice subțiri, având distanțele focale: - 10 cm, 20 cm și respectiv 40 cm este: **(3p)**

a. $-2,5m^{-1}$ **b.** $-0,5m^{-1}$ **c.** $0,5m^{-1}$ **d.** $2,5m^{-1}$

3. Unitatea de măsură a frecvenței fotonului în S.I. este: **(3p)**

a. Hz **b.** m^{-1} **c.**s **d.** m

4. O lentilă convergentă formează pe un ecran o imagine de patru ori mai mică decât obiectul așezat perpendicular pe axa optică principală a lentilei. Mărirea liniară transversală este:

a. $\beta = -4$ **b.** $\beta = -\frac{1}{4}$ **c.** $\beta = \frac{1}{4}$ **d.** $\beta = 4$ **(3p)**

5. În efectul fotoelectric extern, valoarea lucrului mecanic de extracție depinde de: **(3p)**

a. numărul de fotoni incidenți pe catod;
b. frecvența fotonilor incidenți pe catod;
c. tensiunea de stopare;
d. natura substanței din care este confecționat catodul.

II. Rezolvaţi următoarea problemă: **(15 puncte)**

Pe un banc optic se află un obiect luminos liniar, un ecran și o lentilă sferică subțire, convergentă, cu convergența 5 m^{-1}. Notăm cu d_1 distanța dintre obiect și focarul principal obiect al lentilei și cu d_2 distanța dintre focarul principal imagine al lentilei și ecranul poziționat astfel încât să obținem imaginea clară a obiectului.

a. Calculați distanța focală a lentilei.

b. Determinați distanța dintre ecran și obiect pentru care obiectul și imaginea sa reală au aceeași dimensiune transversală.

c. Demonstrați faptul că distanța focală a lentilei poate fi calculată extrăgând rădăcina pătrată din produsul distanțelor d_1 și d_2.

d. Determinați distanța dintre ecran și lentilă dacă $d_1 = 25$cm.

III. Rezolvaţi următoarea problemă: **(15 puncte)**

Energia unui foton al unei radiații este $4\cdot10^{-19}$J și produce efect fotoelectric când acționează asupra unei plăci metalice. Energia cinetică maximă a unui fotoelectron emis este $9\cdot10^{-20}$J.

a. Determinați frecvența radiației incidente pe placă;

b. Determinați numărul de fotoelectroni emiși de placă în intervalul de 2s, știind că intensitatea curentului generat este de 0,002A.

c. Determinați lucrul mecanic de extracție al electronilor din metal.

d. Determinați lungimea de undă de prag a metalului.

Sarcina electrică elementară $e=1,6\cdot10^{-19}$C.

Simulare județeană - Examenul de bacalaureat național, Ianuarie 2023
Proba E. d)
FIZICĂ **Varianta 2**
BAREM DE EVALUARE ȘI NOTARE

- **Se punctează orice modalitate de rezolvare corectă a cerinţelor.**
- **Nu se acordă fracţiuni de punct. Se acordă zece puncte din oficiu. Nota finală se calculează prin împărţirea punctajului total acordat pentru lucrare la zece.**

A. MECANICĂ(45 de puncte)

Subiectul I

Nr. item	Soluție, rezolvare	punctaj
1	b	3 p
2	b	3 p
3	b	3 p
4	d	3 p
5	c	3 p
Total subiectul I		15 p

E. Subiectul al II – lea

Nr. item	Solutie, rezolvare	punctaj
II.a.	Pentru: Reprezentarea corectă a greutății, tensiunii din fir, reacțiunii normale din partea planului, reacțiunii din partea corpului 2 și a forței de frecare.	4p
b.	Pentru: $m_1a = T_1 - F_{2,1} - m_1g(\sin\alpha + \mu cos\alpha)$ 1p $m_2a = F_{1,2} - m_2g(\sin\alpha + \mu cos\alpha)$ 1p $m_3a = m_3g - T_3$; $T_1 = T_3$ 1p Rezultat final a=1m/s^2 1p	4p
c.	$F_{1,2} = F_{2,1} = \frac{m_2m_3[1+(sin\alpha+\mu cos\alpha)]}{m_1+m_2+m_3}g$ 1p Rezultat final $F_{1,2} = F_{2,1} = 18N$ 2p	3p
d.	Pentru: $\vec{R} = \vec{T_1} + \vec{T_3}$ 1p $T_1 = T_3 = T = 45N$ 1p $R = \sqrt{2T^2[1 + cos(90° - \alpha)} = T\sqrt{2(1 + sin\alpha)}$ 1p rezultat final: R $= 36\sqrt{5}N \cong 80{,}5N$ 1p	4p
Total subiectul al II – lea		15 p

A.Subiectul al III – lea

Nr. Item	Solutie, rezolvare	punctaj
III. a.	$E_c = \frac{mv^2}{2}$ 1p $v_{max} = v$ 1p rezultat final: $E_{c_{max}} = 2500J = 2{,}5kJ$ 1p	3p
b.	$\Delta E = L_{Ff}$ 1p $E_{inivial} = mgh$ 1p $E_{final} = \frac{mv^2}{2}$ 1p $L_{Ff} = \frac{mv^2}{2} - mgh = -5kJ$ 1p	4p
c.	$L_{Ff} = -F_f \cdot d$ 1p $d = \frac{h}{sin\alpha}$ $F_f = \mu mgcos\alpha$ 1p $tg\alpha = \frac{-\mu mgh}{L_{F_f}}$ 1p rezultat final: $tg\alpha = \frac{3}{20} = 0{,}15$ 1p	4p
d.	$\Delta E_c = L_{total}$ 1 p $\Delta E_c = -\frac{mv^2}{2}$ $L_{total} = L_{Ff} = -\mu mgl$ 1p $l = \frac{v^2}{2\mu g}$ 1p rezultat final: $l = 50m$ 1p	4p
Total subiectul al III – lea		15 p

B. ELEMENTE DE TERMODINAMICĂ(45puncte)

Subiectul I

Nr. item	Soluție	punctaj
1	b	3 p
2	d	3 p
3	a	3 p
4	d	3 p
5	c	3 p
Total subiectul I		15p

B. Subiectul al II – lea

Nr. item	Solutie, rezolvare		Punctaj
II.a	$p_1=p_0+G/S$ $p_1=p_0+mg/S$ $p_1=1,25p_o=125KPa$	1p 1p 1p	3 p
b	$h_1=V_1/S$ $V_1=\nu RT_1/p_1$ $h_1=\nu RT_1/p_1S$ $h_1=0,09972m$	1p 1p 1p 1p	4 p
c	$p_1=p_2$ $V_2=V_1T_2/T_1$ $h_2=V_2/S=2\ h_1$ $h_2=1,99$ m	1p 1p 1p 1p	4 p
d	$V'_2=V_1$ $p'_2=2\ p_1$ $p'_2=2\cdot 1,25p_o$ rezultat $p'_2=250kPa$	1p 1p 1p 1p	4 p
Total subiectul al II – lea			15 p

B.Subiectul al III – lea

Nr. Item	Solutie, rezolvare		Punctaj
III. a	$T_2=L_{23}/\nu R\ln(V_3/V_2)$ $p_2=2p_1$ $V_3=p_2\ V_2/\ p_3=2V_1$ $T_2=300K$	1p 1p 1p 1p	4p
b	$V_1=\nu R\ T_1/\ p_1$ $p_2=p_1\ T_2/T_1$ $T_1=T_2/2$ $V_1=14,99\ dm^3$	1p 1p 1p 1p	4p
c	$Q_{123}=Q_{12}+Q_{23}$ $Q_{12}=\nu C_v(T_2-T_1)$ $Q_{23}=L_{23}$ $Q_{123}=5839,5J$	1p 1p 1p 1p	4p
d	$\Delta U_{31}=Q-L=U_3-U_1$ $\Delta U_{23}=0;\ \Delta U_{12}=Q_{12}=\nu C_v(T_2-T_1)$ Rezultat final $\Delta U_{31}=2,5\nu RT_1=3739,5J$	1p 1p 1p	3p
Total subiectul al III – lea			15 p

C. PRODUCEREA ŞI UTILIZAREA CURENTULUI CONTINUU (45puncte)

Subiectul I

Nr. item	Soluție, rezolvare	punctaj
I.1	c	3 p
2	d	3 p
3	c	3 p
4	c	3 p
5	a	3 p
Total subiectul I		15 p

C.Subiectul al II – lea

	Soluție, rezolvare	punctaj
II. a	$E=U_1+U_2+Ir$ 1p $U_1-R_1 I$ $U_2=R_2I$ 1p $I= E/(R_1+R_2+r)$ 1p $E= U_2U_3/(U_3-U_1)$ 1p E=27V 1p	5p
b	$r= R_1(E-U_1-U_2)/ U_1$ 3p r= 0,5 Ω 1p	4p
c	$R_2= R_1U_2/U_1$ 2p rezultat final R_2=0,75 Ω 1p	3p
d	$I= (E- U_1 – U_2)/ r$ 2p rezultat final I=12 A 1p	3p
Total subiectul al II – lea		15 p

C.Subiectul al III – lea

	Soluție, rezolvare	punctaj
III. a	U=E-Ir=RE/(R+r) 1p U=E/5 1p R=r/4 1p rezultat final R=1,25 Ω 1p	4p
b	$u=E-U_b$ 1p u=E-E/5=4E/5 1p rezultat final u=8V 2p	4p
c	$\eta = P_u/P_c =R/(R+r)$ 2p rezultat final η =20% 1p	3p
d	$W = RI^2 t$ 2p I= E/(R+r) 1p rezultat final W= 40,5 kJ 1p	4p
Total subiectul al III – lea		15 p

D. OPTICĂ(45 puncte)

Subiectul I

Nr. item	Soluție, rezolvare	punctaj
1	d	3 p
2	a	3 p
3	a	3 p
4	b	3 p
5	d	3 p
Total subiectul I		15 p

D. Subiectul al II – lea

Nr. item	Soluție, rezolvare	punctaj
II.a	$C = \frac{1}{f}$ 1p $f = \frac{1}{C}$ 1p $f = 20cm$ 1p	3p
b	$\frac{1}{x_2} - \frac{1}{x_1} = \frac{1}{f}$ 1p $\frac{y_2}{y_1} = \frac{x_2}{x_1} = -1$ 1p $D = -x_1 + x_2$ 1p $D = 80\ cm$ 1p	4p
c	Din asemănarea triunghiurilor: $\frac{y_2}{y_1} = \frac{f}{d_1}$ 1p $\frac{y_2}{y_1} = \frac{d_2}{f}$ 1p $\frac{f}{d_1} = \frac{d_2}{f}$ 1p $f^2 = d_1 \cdot d_2$ 1p	4p
d	$f^2 = d_1 \cdot d_2$ 1p $d_2 = \frac{f^2}{d_1}$ 1p $D = 2f + d_1 + d_2$ 1p $D = 81cm$ 1p	4p
Total subiectul al II – lea		15 p

D.Subiectul al III – lea

	Soluție, rezolvare	punctaj
III.a	ν= ε/ h 1p rezultat final $\nu = 0{,}60 \cdot 10^{15}\ Hz$ 1p	2p
b	I= N· e / t 2p N = I· t / e 1p N= 2,5 10^{16} 1p	4p
c	h ν =L +E_c 2p L= h ν - E_c 2p L=3,1 10^{-19} J 1p	5p
d	L= hc / λ_0 2p λ_0 = h c / L 1p λ_0 =638nm 1p	4p
Total subiectul al III – lea		15 p

Propunători **VARIANTA 2** Filiera tehnologică – profilul tehnic şi profilul resurse naturale şi protecţia mediului

A. MECANICĂ - prof. **Nasurla Ilhan**
B. ELEMENTE DE TERMODINAMICĂ - prof. **Țipău Elena**
C. PRODUCEREA ŞI UTILIZAREA CURENTULUI CONTINUU - I, II, prof. **Vasile Iuliana**, III - prof. **Nasurla Ilhan**
D. OPTICĂ- prof. **Nasurla Ilhan**

Inspectoratul Școlar Județean Constanța

Simulare județeană - Examenul de bacalaureat național, Ianuarie 2023

Proba E. d)

FIZICĂ

Filiera teoretică – Profilul real, Filiera vocaţională – Profilul militar

- Sunt obligatorii toate subiectele din două arii tematice dintre cele patru prevăzute de programă, adică: A. MECANICĂ, B. ELEMENTE DE TERMODINAMICĂ, C. PRODUCEREA ŞI UTILIZAREA CURENTULUI CONTINUU, D. OPTICĂ
- Se acordă zece puncte din oficiu. Timpul de lucru efectiv este de trei ore.

A. MECANICĂ — Varianta 3

Se consideră acceleraţia gravitaţională $g = 10 m/s^2$.

I. Pentru itemii 1-5 scrieţi pe foaia de răspuns litera corespunzătoare răspunsului corect. (15 puncte)

1. Mărimea fizică a cărei unitate de măsură în S.I. poate fi scrisă sub forma $kg \cdot m^2 \cdot s^{-3}$ este: **(3p)**

a. viteza **b.** puterea **c.** impulsul **d.** forţa.

2

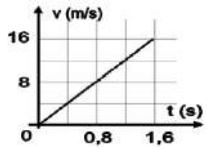

Randamentul planului înclinat depinde: **(3p)**

a. de energia cinetică inițială a corpului și de lungimea planului înclinat

b. de coeficientul de frecare la alunecare și de unghiul format de plan cu orizontala

c. numai de lungimea planului înclinat

d. numai de forța de tracțiune ce acționează asupra corpului.

3. O piatră cade liber, fără frecare, de la etajul unui bloc. Dependența de timp a vitezei pietrei până la atingerea solului este redată în figura alăturată. Înălțimea de la care cade piatra este egală cu: **(3p)**

a. 6,4 m **b.** 12,8 m **c.** 16 m **d.** 32 m

4. Doi patinatori ($m_1 = 50kg$ și $m_2 = 70$ kg) sunt în repaus pe un patinoar. Ei țin în mâini capetele unui fir inextensibil. La un moment dat, cel cu masă mai mică începe să tragă de fir și, astfel, el capătă o accelerație $a_1 = 0,35 m/s^2$, orientată spre celălalt patinator. Se neglijează frecările dintre patinatori și mediul înconjurător. Accelerația patinatorului cu masă mai mare este: **(3p)**

a. $0,70 m/s^2$ **b.** $0,30 m/s^2$ **c.** $0,50 m/s^2$ **d.** $0,25 m/s^2$

5. Un muncitor ridică uniform, pe verticală, de la nivelul solului până la înălțimea h = 14m un sac cu masa m = 30 kg în intervalul de timp $\Delta t = 1$ min. Puterea dezvoltată de muncitor este egală cu: **(3p)**

a. 700W **b.** 7W **c.** 0,07kW **d.** 7kW

II.

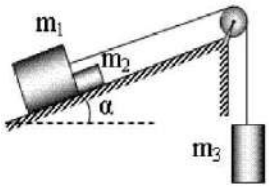

Rezolvaţi următoarea problemă: (15 puncte)

În sistemul de corpuri reprezentat schematic în figura alăturată, masele corpurilor sunt $m_1 = 3kg$, $m_2 = 2kg$, respectiv $m_3 = 5kg$. Unghiul format de planul înclinat cu orizontala este $\alpha \cong 37°$ ($\sin \alpha = 0,6$). Sistemul este lăsat liber din repaus, iar corpurile de mase m_1 şi m_2 se deplasează cu frecare, coeficientul de frecare la alunecare dintre acestea şi planul înclinat fiind $\mu = 0,25$. Firul este inextensibil și de masă neglijabilă, iar scripetele este lipsit de frecare și de inerție.

a. Reprezentaţi forţele care acţionează asupra corpului de masă m_1 în timpul urcării acestuia.

b. Calculaţi valoarea forţei cu care corpul de masă m_1 împinge corpul de masă m_2.

c. Determinaţi valoarea forţei de apăsare pe scripete.

d. Se dezleagă corpul de masă m_3 şi se trage de fir, vertical în jos, cu o forţă F egală cu greutatea G_3. Care e accelerația corpului de masa m_1?

III. Rezolvaţi următoarea problemă: (15 puncte)

Un copil aflat pe o săniuță alunecă la vale, pornind din repaus, pe un traseu ce poate fi considerat ca fiind format dintr-un plan înclinat de înălțime h = 15 m continuat cu o porțiune orizontală. Masa copilului și a săniuței este m = 50 kg. Se consideră că viteza inițială pe porțiunea orizontală are aceeași valoare cu viteza finală pe planul înclinat, v = 10 m/s, iar coeficientul de frecare dintre săniuță și zăpadă este același pe tot traseul, având valoarea $\mu = 0,1$. Determinați:

a. energia cinetică maximă a sistemului format din copil și săniuță;

b. lucrul mecanic efectuat de forța de frecare ce acționează asupra săniuței, în timpul coborârii pe planul înclinat;

c. tangenta unghiului format de planul înclinat cu orizontala;

d. distanța parcursă de săniuță, pe suprafața orizontală, până la oprire.

Simulare județeană - Examenul de bacalaureat național, Ianuarie 2023
Proba E. d)
FIZICĂ

Filiera teoretică – Profilul real, Filiera vocaţională – Profilul militar

- Sunt obligatorii toate subiectele din două arii tematice dintre cele patru prevăzute de programă, adică:

A. MECANICĂ, B. ELEMENTE DE TERMODINAMICĂ, C. PRODUCEREA ŞI UTILIZAREA CURENTULUI CONTINUU, D. OPTICĂ

- Se acordă zece puncte din oficiu.
- Timpul de lucru efectiv este de trei ore.

B. ELEMENTE DE TERMODINAMICĂ **Varianta 3**

Numărul lui Avogadro: $N_A = 6{,}02 \cdot 10^{23} mol^{-1}$, constanta universală a gazelor $R = 8{,}31\, J/(mol \cdot K)$.
Între parametrii de stare ai gazului ideal într-o stare dată există relația: $p \cdot V = \nu \cdot R \cdot T$

I. Pentru itemii 1-5 scrieţi pe foaia de răspuns litera corespunzătoare răspunsului corect. (15 puncte)

1. Masa moleculară relativă se măsoară în: **(3p)**
a. g **b.** kg **c.** este adimensională **d.** kg^{-1}

2. Unitatea de măsură în S.I. pentru căldura specifică a unei substanțe este: **(3p)**
a. $J \cdot kg^{-1} \cdot K^{-1}$ **b.** $N \cdot m^2 \cdot K^{-1}$ **c.** $J \cdot mol^{-1} \cdot K^{-1}$ **d.** $J \cdot K^{-1}$

3. Un gaz este comprimat izoterm, volumul său variind de la 6l la 3l, iar presiunea crescând cu $4 \cdot 10^3 N/m^2$. Presiunea inițială a fost:
a. $4 \cdot 10^3 N/m^2$ **b.** $2 \cdot 10^3 N/m^2$ **c.** $8 \cdot 10^3 N/m^2$ **d.** $6 \cdot 10^3 N/m^2$ **(3p)**

4. În transformare izocoră expresia $\frac{Q}{\Delta U} - L$ are valoarea:
a. 1,5 **b.** 2 **c.** 0,5 **d.** 1 **(3p)**

5. O cantitate de 1 mol de gaz ideal monoatomic (i=3) la temperatura inițială de 27^0C este comprimată adiabatic astfel încât presiunea sa crește de 8 ori. Căldura schimbată de gaz este:
a. 0 J **b.** 100 J **c.** 200J **d.** 150J **(3p)**

II. Rezolvaţi următoarea problemă: **(15 puncte)**

Într-un cilindru vertical, închis cu un piston cu secțiunea $S=1cm^2$ și cu masa de 3kg care se mișcă fără frecare, se află un gaz ideal a cărui temperatură inițiala este de 27^0C. Răsturnăm, încet, nisip pe piston astfel încât masa de nisip adăugată are valoarea de 2 kg. După așezarea întregii mase de nisip pe piston, gazul se răceste cu 50K. Presiunea atmosferică normală este $p_0 = 10^5 N/m$.
a. Aflați valoarea presiunii gazului din cilindrul cu piston, înainte de turnarea nisipului;
b. Aflați presiunea gazului din cilindru, după turnarea nisipului;
c. Reprezentați succesiunea de procese prin care trece gazul în coordonate (p, V);
d. Determinați scăderea relativă a volumului gazului, între starea finală și starea inițială.

III. Rezolvaţi următoarea problemă: **(15 puncte)**

Un gaz ideal cu exponentul adiabatic γ, la presiunea p_1 și care ocupă volumul V_1, parcurge următoarea succesiune de transformări: 1-2 destindere izobară astfel că $V_2 = 4 \cdot V_1$, 2-3 răcire izocoră și 3-1 comprimare izotermă până revine în starea inițială. Se cunoaște că ln2=0,7.
a. Reprezentaţi diagrama proceselor descrise în coordonate (p V) .
b. Determinați diferența dintre căldura primită și modulul căldurii cedate în cursul transformarii ciclice în funcție de parametrii stării 1.
c. Calculați randamentul ciclului.
d. Calculați randamentul unui ciclu Carnot care ar funcționa între temperaturile extreme la care se găsește gazul pe parcursul transformării ciclice.

Inspectoratul Școlar Județean Constanța

Simulare județeană - Examenul de bacalaureat național, Ianuarie 2023

Proba E. d)

FIZICĂ

Filiera teoretică – Profilul real, Filiera vocaţională – Profilul militar

- Sunt obligatorii toate subiectele din două arii tematice dintre cele patru prevăzute de programă, adică: A. MECANICĂ, B. ELEMENTE DE TERMODINAMICĂ, C. PRODUCEREA ŞI UTILIZAREA CURENTULUI CONTINUU, D. OPTICĂ
- Se acordă zece puncte din oficiu. Timpul de lucru efectiv este de trei ore.

C. PRODUCEREA ŞI UTILIZAREA CURENTULUI CONTINUU **Varianta 3**

Sarcina electrică elementară $e=1,6\cdot10^{-19}C$

I. Pentru itemii 1-5 scrieţi pe foaia de răspuns litera corespunzătoare răspunsului corect. (15puncte)

1. Simbolurile mărimilor fizice și ale unităților de măsură fiind cele utilizate în manualele de fizică, unitatea de măsură în S.I. a mărimii exprimate prin produsul $U \cdot I$ este:

a. J **b.** Ω **c.** A **d.** W **(3p)**

2. Un voltmetru ideal ($R_V \to \infty$) este conectat la bornele unei baterii care alimentează un bec prin conductoare cu rezistența electrică neglijabilă. Indicația voltmetrului reprezintă: **(3p)**

a. căderea de tensiune pe rezistența internă a baterie.

b. tensiunea electromotoare a baterie.

c. suma dintre tensiunea electromotoare şi căderea interioară de tensiune.

d. tensiunea la bornele becului.

3.

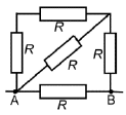

Rezistența electrică echivalentă între punctele A şi B ale montajului din figura alăturată este: **(3p)**

a. R/3 **b.** R/2 **c.** 5R/8 **d.** 2R/3

4.

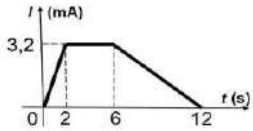

Un conductor metalic este străbătut de un curent electric a cărui intensitate variază în timp ca în graficul alăturat. Numărul de electroni ce străbat secțiunea transversală a conductorului în intervalul de timp [1s ; 9s] este egal cu: **(3p)**

d. $18\cdot10^{16}$ **b.** $12\cdot10^{16}$ **c.** $16\cdot10^{16}$ **d.** $14\cdot10^{16}$

5. O sursă având rezistența internă r disipează puterea P pe un rezistor de rezistență electrică R_1 conectat la bornele sale. Se înlocuiește rezistorul cu un altul, având rezistența electrică R_2. Sursa disipează aceeași putere P și pe acest rezistor. Rezistență electrică R_2 poate fi calculată cu ajutorul expresiei:

a. $R_2 = R_1^2 \cdot r^{-1}$ **b.** $R_2 = R_1 \cdot r$ **c.** $R_2 = r \cdot R_1^{-1}$ **d.** $R_2 = r^2 \cdot R_1^{-1}$ **(3p)**

II.

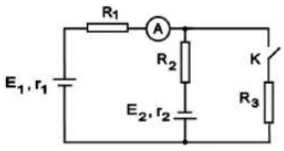

Rezolvaţi următoarea problemă: **(15 puncte)**

Se realizează montajul a cărui schemă este redată în figura alăturată. Se cunosc: E_1= 9 V şi E_2 = 6 V, $r_1 = r_2 = 1\Omega$, $R_1 = 19\ \Omega$ şi $R_2 = 9\ \Omega$. Întrerupătorul K este închis. În aceste condiţii intensitatea curentului indicat de ampermetrul ideal ($R_A \cong 0$) este I_1 = 0,48 A.

a. Determinaţi tensiunea la bornele generatorului având t.e.m. E1.

b. Determinaţi tensiunea la bornele rezistorului R2.

c. Calculaţi rezistenţa electrică a rezistorului R3 .

d. Se deschide întrerupătorul K . Determinaţi valoarea pe care ar trebui să o aibă rezistenţa electrică a ampermetrului (R_A), pentru ca intensitatea curentului măsurat de ampermetru, în aceste condiţii, să fie egală cu I_A = 0,3 A.

III.

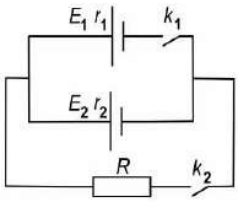

Rezolvaţi următoarea problemă: **(15 puncte)**

În figura alăturată este reprezentată schema unui circuit electric pentru care se cunosc: E_1 = 9V, E_2 = 4,5V, R = 3Ω , r_1= r_2 = 1Ω. De la momentul t_0 = 0 până la momentul t_1 = 15 min, comutatorul k_1 este deschis, iar comutatorul k_2 este închis. De la momentul t_1 = 15 min până la momentul t_2 = 30 min, ambele comutatoare sunt închise. La momentul t_2 = 30 min, comutatorul k_2 se deschide.

a. Determinați valoarea energiei electrice consumate de rezistor în intervalul de timp [t_0;t_1].

b. Calculați randamentul circuitului în intervalul de timp [t_0;t_1].

c. Reprezentați grafic dependența intensității curentului electric care străbate rezistorul R în funcție de timp pe intervalul [0 min; 45 min]

d. Determinați valoarea puterii maxime pe care o poate furniza sursa cu tensiunea electromotoare E_2 unui consumator cu rezistența convenabil aleasă

Inspectoratul Școlar Județean Constanța

Simulare județeană - Examenul de bacalaureat național, Ianuarie 2023

Proba E. d)

FIZICĂ

Filiera teoretică – Profilul real, Filiera vocaţională – Profilul militar

- Sunt obligatorii toate subiectele din două arii tematice dintre cele patru prevăzute de programă, adică:

A. MECANICĂ, B. ELEMENTE DE TERMODINAMICĂ, C. PRODUCEREA ŞI UTILIZAREA CURENTULUI CONTINUU, D. OPTICĂ

- Se acordă zece puncte din oficiu.
- Timpul de lucru efectiv este de trei ore.

D. OPTICĂ **Varianta 3**

Se consideră: viteza luminii în vid $c=3\cdot10^8$m/s, constanta lui Planck $h=6,6\cdot10^{-34}$J·s

I. Pentru itemii 1-5 scrieţi pe foaia de răspuns litera corespunzătoare răspunsului corect. (15 puncte)

1. Indicele de refracţie absolut al unui mediu este: **(3p)**

a. egal cu raportul dintre viteza luminii în vid şi viteza luminii în acel mediu.

b. egal cu indicele de refracţie relativ al vidului în raport cu cel al mediului.

c. o mărime fizică subunitară.

d. egal cu indicele de refracţie relativ al mediului faţă de vid.

2. Distanţa focală a unei lentile care are convergenţa C = 10 dioptrii este: (**3p)**

a. f = 10cm **b.** f = -80cm **c.** f = -10cm **d.** f = 80cm

3. Un sistem optic centrat este alcătuit din două lentile alipite cu distanțele focale f_1 = 20cm, respectiv f_2 = −40cm. Convergența sistemului de lentile este egală cu:

a. - 6m^{-1} **b.** -2,5m^{-1} **c.** 2,5m^{-1} **d.** 6m^{-1} **(3p)**

4. Mărirea liniară transversală β dată de sistemul de lentile și măririle liniare transversale β_1 , β_2 și β_3 date de fiecare dintre cele trei lentile este: **(3p)**

a. $\beta=\beta_1+\beta_2+\beta_3$ **b.** $\beta=\beta_1\cdot\beta_2\cdot\beta_3$ **c.** $\beta=\beta_1^2\cdot\beta_2^2\cdot\beta_3^2$ **d.** $\beta=(\beta_1+\beta_2+\beta_3)/3$

5. Imaginea unui obiect real situat în fața unei lentile convergente este dreaptă și mai mare decât obiectul. Coordonata poziției obiectului este cuprinsă în intervalul: **(3p)**

a. $x_1\in(-\infty;-2f)$ **b.** $x_1\in(-2f;-f)$ **c.** $x_1\in(0;;\infty)$ **d.** $x_1\in(-f;0)$

II. Rezolvaţi următoarea problemă: **(15 puncte)**

În fața unei lentile subțiri biconvexe simetrice, cu razele de curbură R_1= 40cm, R_2=-40cm, se așază, perpendicular pe axa optică principală, un mic obiect luminos, de înălțime y_1=6 cm. Distanța focală a lentilei este f=40 cm. Pe un ecran se formează imaginea obiectului luminos, de două ori mai mare decât acesta. Lentila se află în aer.

a. Determinați convergența lentilei.

b. Determinați distanța la care se află obiectul față de lentilă.

c. Construiți grafic mersul razelor de lumina prin lentilă pentru formarea imaginii descrise în enunț.

d. Calculați indicele de refracție al materialului din care este confecționată lentila.

III. Rezolvaţi următoarea problemă: **(15 puncte)**

Un dispozitiv Young, aflat în aer, cu distanța dintre fante 2l=1mm produce un sistem de franje de interferență pe un ecran situat la distanța D=2m față de planul fantelor. Dispozitivul este iluminat cu o radiație coerentă, monocromatică, având lungimea de undă λ=480nm. Determinați:

a. valoarea frecvenței radiației utilizate;

b. distanța față de maximul central la care se formează franja luminoasă de ordinal 4;

c. grosimea unei lame transparente cu indicele de refracție n=1,5 care, așezată perpendicular pe direcția unuia dintre fascicule, face ca franja centrală să se formeze în locul franjei luminoase de ordin 3;

d. variația relativă a interfranjei, dacă întreg dispozitivul se introduce într-un mediu transparent cu indicele de refracție n=1,4.

Inspectoratul Școlar Județean Constanța

Simulare județeană - Examenul de bacalaureat național, Ianuarie 2023

Proba E. d)

FIZICĂ

BAREM DE EVALUARE ȘI NOTARE

Varianta 3

Se punctează orice modalitate de rezolvare corectă a cerinţelor. Nu se acordă fracţiuni de punct. Se acordă zece puncte din oficiu. Nota finală se calculează prin împărţirea punctajului total acordat pentru lucrare la zece.

A. MECANICĂ(45 de puncte)

Subiectul I

Nr. item	Soluție, rezolvare	punctaj
1	b	3 p
2	b	3 p
3	b	3 p
4	d	3 p
5	c	3 p
Total subiectul I		15

A. Subiectul al II – lea

Nr. item	Soluție, rezolvare	punctaj
II.a.	Pentru: Reprezentarea corectă a greutății, tensiunii din fir, reacțiunii normale din partea planului, reacțiunii din partea corpului 2 și a forței de frecare.	3p
b.	Pentru: $m_1a = T_1 - F_{2,1} - m_1g(\sin\alpha + \mu cos\alpha)$ 1p $m_2a = F_{1,2} - m_2g(\sin\alpha + \mu cos\alpha)$ 1p $m_3a = m_3g - T$ 1p $F_{1,2} = F_{2,1} = \frac{m_2m_3[1+(sin\alpha+\mu cos\alpha)]}{m_1+m_2+m_3}g = 18N$ 1p	4p
c.	Pentru: $\vec{R} = \vec{T_1} + \vec{T_3}$ 1p $T_1 = T_3 = T = 45N$ 1p $R = \sqrt{2T^2[1 + cos(90° - \alpha)} = T\sqrt{2(1 + sin\alpha)}$ 1p rezultat final: $R = 36\sqrt{5}N \cong 80{,}5N$ 1p	4p
d.	Pentru: $T_d = F = m_3g$ 1p $(m_1 + m_2)a_d = T_d - (m_1 + m_2)g(sin\alpha + \mu cos\alpha)$ 1p $a_d = g\frac{m_3 - (m_1+m_2)(sin\alpha+\mu cos\alpha)}{m_1+m_2}$ 1p rezultat final: $a_d = 2\frac{m}{s^2}$ 1p	4p
Total subiectul al II – lea		15 p

A.Subiectul al III – lea

Nr. Item	Soluție, rezolvare	punctaj
III. a.	$E_c = \frac{mv^2}{2}$ 1p $v_{max} = v$ 1p rezultat final: $E_{c_{max}} = 2500J = 2{,}5kJ$ 1p	3p
b.	$\Delta E = L_{Ff}$ 1p $E_{inivial} = mgh$ 1p $E_{final} = \frac{mv^2}{2}$ 1p $L_{Ff} = \frac{mv^2}{2} - mgh = -5kJ$ 1p	4p
c.	$L_{Ff} = -F_f \cdot d$ 1p $d = \frac{h}{sin\alpha}$ $F_f = \mu mgcos\alpha$ 1p $tg\alpha = \frac{-\mu mgh}{L_{F_f}}$ 1p rezultat final: $tg\alpha = \frac{3}{20} = 0{,}15$ 1p	4p

d.	$\Delta E_c = L_{total}$ 1 p $\Delta E_c = -\frac{mv^2}{2}$ $L_{total} = L_{Ff} = -\mu mgl$ 1p $l = \frac{v^2}{2\mu g}$ 1p rezultat final: $l = 50m$ 1p	**4p**
Total subiectul al III – lea		**15 p**

B. ELEMENTE DE TERMODINAMICĂ(45puncte)

Subiectul I

Nr. item	Soluție	punctaj
1	**c**	**3 p**
2	**a**	**3 p**
3	**a**	**3 p**
4	**d**	**3 p**
5	**a**	**3 p**
Total subiectul I		**15p**

B.Subiectul al II – lea

Nr. item	Soluție, rezolvare	punctaj
II. a	$F_{p1}=F_{p0}+G$ 1p $p_1=p_0+mg/S$ 1p $p_1= 4\cdot10^5$ N/m 1p	**3p**
b	$F_{p2}= F_{p0} +G+G_1$ 1p $p_2S=p_0S+ mg+m_1g$ 2p $p_2= 6\ 10^5$ Pa 1p	**4p**
c	Reprezentare grafică corectă.	**4p**
d	$\frac{V_3 - V_1}{V_1} = \frac{V_3}{V_1} - 1$ 1p $p_1V_1=p_2V_2$ 1p $\frac{V_2}{T_2} = \frac{V_3}{T_3}$ 1p $\frac{\Delta V}{V_1} = -\frac{4}{9}$ 1p	**4p**
Total subiectul al II – lea		**15 p**

B.Subiectul al III – lea

Nr. Item	Soluție, rezolvare	Punctaj
III. a	Reprezentare grafică corectă. 3p	**3p**
b	$Q_{12} = \nu C_p(T_2 - T_1)$ 1p $Q_{23} = \nu C_V(T_3 - T_2)$ 1p $Q_{31} = \nu R C_p ln\frac{V_1}{V_3})$ 1p $Q = Q_{primit} - \lceil Q_{cedat} \rceil = p_1V_1(3- \ln 2)$ 1p	**4p**
c	$\eta= 1- \frac{\lceil Q_{cedat} \rceil}{Q_{primit}}$ 2p $\eta = \frac{1,6\ (\gamma-1)}{3\gamma}$ 2p	**4p**
d	$\eta_c = 1- T_{MIN}/ T_{MAX}$ 1p $T_{MIN}= T1$ 1p $T_{MAX}=T_2$ 1p $T_1/T_2=V_1/V_2 =1/4$ 1p $\eta_c = 75\%$ 1p	**4p**
Total subiectul al III – lea		**15 p**

C. PRODUCEREA ŞI UTILIZAREA CURENTULUI CONTINUU (45puncte)

Subiectul I

Nr. item	Soluție, rezolvare	punctaj
1	d	3 p
2	d	3 p
3	c	3 p
4	d	3 p
5	d	3 p
Total subiectul I		15

C.Subiectul al II – lea

Nr. item	Solutie, rezolvare	punctaj
a	$U_{b1} = E_1 - I_1 \cdot r_1$ 2p $U_{b1} = 8{,}52V$ 1p	3p
b	$U_2 = R_2 \cdot I_2$ 1p $E_1 = I_1 \cdot (R_1 + r_1) - I_3 \cdot R_3$ 1p $E_2 = I_2 \cdot (R_2 + r_2) + I_3 \cdot R_3$ 1p $I_1 + I_3 = I_2$ 1p $U_2 = 4{,}86V$ 1p	5p
c	$I_3 = 0{,}06\ A$ 1p $I_2 = 0{,}54\ A$ 1p $R_3 = 10\Omega$ 1p	3p
d	$E_1 + E_2 = I_A \cdot (R_1 + r_1 + R_A + R_2 + r_2)$ 2p $R_A = \frac{E_1+E_2}{I_A} - (R_1 + r_1 + R_2 + r_2)$ 1p $R_A = 20\Omega$ 1p	4p
Total subiectul al II – lea		15 p

C.Subiectul al III – lea

Nr. Item	Soluție, rezolvare	punctaj
a	$W = RI_1^2 t_1$ 1p $I_1 = \frac{E_2}{R+r_2}$ 1p $W = \frac{RE_2^2}{(R+r_2)} t_1 = \quad 3417{,}18J$ 1p	3p
b	$\eta = \frac{R}{R+r_2}$ 2p $\eta = \frac{3}{4} = 75\%$ 1p	3p
c	$E_P = \frac{\frac{E_1}{r_1}+\frac{E_2}{r_2}}{\frac{1}{r_1}+\frac{1}{r_2}}$ 1p $I_2 = \frac{E_P}{R} = \frac{27}{14}$ A 1p Reprezentare grafică corectă. 3p	5p
d	$P_{max} = \frac{E_2^2}{4r_2}$ 3p $P_{max} = 5{,}06W$ 1p	4p
Total subiectul al III – lea		15

C. **OPTICĂ(45 puncte)**

Subiectul I

Nr. item	Soluție, rezolvare	punctaj
1	a	3 p
2	a	3 p
3	c	3 p
4	b	3 p
5	d	3 p
Total subiectul I		15p

D. Subiectul al II – lea

Nr. item	Soluție, rezolvare	Punctaj
II.a	$C=1/f$ 2p $C=2{,}5m^{-1}$ 1p	3p
b	$1/f=1/x_2-1/x_1$ 1p $x_2/x_1=-2$ 1p $x_1=-60cm$ 1p	3p
c	Pentru:Reprezentare grafică corectă a mersului razelor de lumină 4p	4p
d	$C=(n-1)(1/R_1-1/R_2)$ 2p $n=1+C/(1/R_1-1/R_2)$ 2p $n=1{,}5$ 1p	5p
Total subiectul al II – lea		15

D.Subiectul al III – lea

Nr. Item	Soluție, rezolvare	Punctaj
III. a	$\nu=c/\lambda$ 2p $\nu=6{,}25\cdot10^{14}Hz$ 2p	4p
b	$X_k=k\lambda D/2l$ 2p $X_4=4\lambda D/2l$ 1p $X_4=3{,}84mm$ 1p	4p
c	$\Delta x=eD(n-1)/2l$ 1p $\Delta x=3i_{aer}$ 1p $e=3\lambda/(n-1)$ 1p $e=2{,}88\mu m$ 1p	4p
d	$\Delta i/i_{aer}=(i_{mediu}-i_{aer})/i_{aer}$ 1p $i_{mediu}=i_{er/n}$ 1p $\Delta i/i_{aer}=-28{,}6\%$ 1p	3p
Total subiectul al III – lea		15 p

Propunători:

VARIANTA 3, Filiera teoretică – Profilul real, Filiera vocaţională – Profilul militar
A. MECANICĂ- prof. **Nasurla Ilhan**
B. ELEMENTE DE TERMODINAMICĂ- prof. **Vasile Iuliana**
C. PRODUCEREA ŞI UTILIZAREA CURENTULUI CONTINUU- prof. **Nasurla Ilhan**
D. OPTICĂ- prof. **Țipău Elena**

Inspectoratul Școlar Județean Constanța

Simulare județeană - Examenul de bacalaureat național, Ianuarie 2023

Proba E. d) FIZICĂ

- Filiera tehnologică – profilul tehnic şi profilul resurse naturale şi protecţia mediului
- Sunt obligatorii toate subiectele din două arii tematice dintre cele patru prevăzute de programă, adică: A. MECANICĂ,B. ELEMENTE DE TERMODINAMICĂ, C. PRODUCEREA ŞI UTILIZAREA CURENTULUI CONTINUU, D. OPTICĂ
- Se acordă zece puncte din oficiu. Timpul de lucru efectiv este de trei ore.

A. MECANICĂ — Varianta 3

Se consideră acceleraţia gravitaţională $g = 10 m/s^2$.

I. Pentru itemii 1-5 scrieţi pe foaia de răspuns litera corespunzătoare răspunsului corect. (15 puncte)

1. Mărimea fizică a cărei unitate de măsură în S.I. poate fi scrisă sub forma $kg \cdot m^2 \cdot s^{-3}$ este: **(3p)**

a. viteza **b.** puterea **c.** energia **d.** forţa.

2 Randamentul planului înclinat depinde: **(3p)**

a. de energia cinetică inițială a corpului și de lungimea planului înclinat

b. de coeficientul de frecare la alunecare și de unghiul format de plan cu orizontala

c. numai de lungimea planului înclinat

d. numai de forța de tracțiune ce acționează asupra corpului.

3.

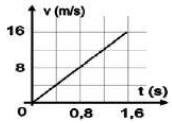

O piatră cade liber, fără frecare, de la etajul unui bloc. Dependența de timpa vitezei pietrei până la atingerea solului este redată în figura alăturată. Înălțimea de la care cade piatra este egală cu: **(3p)**

a. 6,4 m **b.** 12,8 m **c.** 16 m **d.** 32 m

4. Doi patinatori ($m_1 = 50kg$ și $m_2 = 70$ kg) sunt în repaus pe un patinoar. Ei țin în mâini capetele unui fir inextensibil. La un moment dat, cel cu masă mai mică începe să tragă de fir și, astfel, el capătă o accelerație $a_1 = 0,35\ m/s^2$, orientată spre celălalt patinator. Se neglijează frecările dintre patinatori și mediul înconjurător. Accelerația patinatorului cu masă mai mare este: **(3p)**

a. $0,70\ m/s^2$ **b.** $0,30\ m/s^2$ **c.** $0,50\ m/s^2$ **d.** $0,25\ m/s^2$

5. Un muncitor ridică uniform, pe verticală, de la nivelul solului până la înălțimea h = 14m un sac cu masa m = 30 kg în intervalul de timp $\Delta t = 1$ min. Puterea dezvoltată de muncitor este egală cu: **(3p)**

a. 700W **b.** 7W **c.** 0,07kW **d.** 7kW

II.

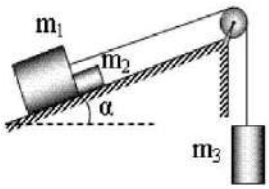

Rezolvaţi următoarea problemă: **(15 puncte)**

În sistemul de corpuri reprezentat schematic în figura alăturată, masele corpurilor sunt $m_1 = 3kg$, $m_2 = 2kg$, respectiv $m_3 = 5kg$. Unghiul format de planul înclinat cu orizontala este $\alpha \cong 37°$ ($\sin \alpha = 0,6$). Sistemul este lăsat liber din repaus, iar corpurile de mase m_1 şi m_2 se deplasează cu frecare, coeficientul de frecare la alunecare dintre acestea şi planul înclinat fiind $\mu = 0,25$. Firul este inextensibil și de masă neglijabilă, iar scripetele este lipsit de frecare și de inerție.

a. Reprezentaţi forţele care acţionează asupra corpului de masă m_1 în urcării acestuia.

b. Calculaţi valoarea forţei cu care corpul de masă m_1 împinge corpul de masă m_2.

c. Determinaţi valoarea forţei de apăsare pe scripete.

d. Se dezleagă corpul de masă m_3 şi se trage de fir, vertical în jos, cu o forţă F egală cu greutatea G_3. În această situație care este accelerația corpului de masa m_1?

III. Rezolvaţi următoarea problemă: **(15 puncte)**

Un copil aflat pe o săniuță alunecă la vale, pornind din repaus, pe un traseu ce poate fi considerat ca fiind format dintr-un plan înclinat de înălțime h = 15 m continuat cu o porțiune orizontală. Masa copilului și a săniuței este m = 50 kg. Se consideră că viteza inițială pe porțiunea orizontală are aceeași valoare cu viteza finală pe planul înclinat, v = 10 m/s, iar coeficientul de frecare dintre săniuță și zăpadă este același pe tot traseul, având valoarea $\mu = 0,1$. Determinați:

a. energia cinetică maximă a sistemului format din copil și săniuță;

b. lucrul mecanic efectuat de forța de frecare ce acționează asupra săniuței, în timpul coborârii pe planul înclinat;

c. tangenta unghiului format de planul înclinat cu orizontala;

d. distanța parcursă de săniuță, pe suprafața orizontală, până la oprire.

Inspectoratul Școlar Județean Constanța

Simulare județeană - Examenul de bacalaureat național, Ianuarie 2023

Proba E. d)

FIZICĂ

Filiera teoretică – Profilul real, Filiera vocaţională – Profilul militar

- Sunt obligatorii toate subiectele din două arii tematice dintre cele patru prevăzute de programă, adică:

A. MECANICĂ, B. ELEMENTE DE TERMODINAMICĂ, C. PRODUCEREA ŞI UTILIZAREA CURENTULUI CONTINUU, D. OPTICĂ

- Se acordă zece puncte din oficiu.
- Timpul de lucru efectiv este de trei ore.

B. ELEMENTE DE TERMODINAMICĂ **Varianta 3**

Numărul lui Avogadro: $N_A = 6{,}02 \cdot 10^{23} mol^{-1}$, constanta universală a gazelor $R = 8{,}31\, J/(mol \cdot K)$.

Între parametrii de stare ai gazului ideal într-o stare dată există relația: $p \cdot V = \nu \cdot R \cdot T$

I. Pentru itemii 1-5 scrieţi pe foaia de răspuns litera corespunzătoare răspunsului corect. (15 puncte)

1. Masa moleculară relativă se măsoară în: **(3p)**

a. g **b.** kg **c.** este adimensională **d.** kg^{-1}

2. Unitatea de măsură în S.I. pentru căldura specifică a unei substanțe este: **(3p)**

a. $J \cdot kg^{-1} \cdot K^{-1}$ **b.** $N \cdot m^2 \cdot K^{-1}$ **c.** $J \cdot mol^{-1} \cdot K^{-1}$ **d.** $J \cdot K^{-1}$

3. Un gaz este comprimat izoterm, volumul său variind de la 6l la 3l, iar presiunea crescând cu $4 \cdot 10^3 N/m^2$. Presiunea inițială a fost:

a. $4 \cdot 10^3 N/m^2$ **b.** $2 \cdot 10^3 N/m^2$ **c.** $8 \cdot 10^3 N/m^2$ **d.** $6 \cdot 10^3 N/m^2$ **(3p)**

4. În transformare izocoră expresia $\frac{Q}{\Delta U} - L$ are valoarea:

a. 1,5 **b.** 2 **c.** 0,5 **d.** 1 **(3p)**

5. O cantitate de 1 mol de gaz ideal monoatomic (i=3) la temperatura inițială de 27^0C este comprimată adiabatic astfel încât presiunea sa crește de 8 ori. Căldura schimbată de gaz este:

a. 0 J **b.** 100 J **c.** 200J **d.** 150J **(3p)**

II. Rezolvaţi următoarea problemă: **(15 puncte)**

Într-un cilindru vertical, închis cu un piston cu secțiunea $S=1cm^2$ și cu masa de 3kg care se mișcă fără frecare, se află un gaz ideal a cărui temperatură inițiala este de 27^0C. Răsturnăm, încet, nisip pe piston astfel încât masa de nisip adăugată are valoarea de 2 kg. După așezarea întregii mase de nisip pe piston, gazul se răceste cu 50K. Presiunea atmosferică normală este $p_0 = 10^5 N/m$.

a. Aflați valoarea presiunii gazului din cilindrul cu piston, înainte de turnarea nisipului;

b. Aflați presiunea gazului din cilindru, după turnarea nisipului;

c. Reprezentați succesiunea de procese prin care trece gazul în coordonate (p, V);

d. Determinați scăderea relativă a volumului gazului, între starea finală și starea inițială.

III. Rezolvaţi următoarea problemă: **(15 puncte)**

Un gaz ideal cu exponentul adiabatic γ, la presiunea p_1 și care ocupă volumul V_1, parcurge următoarea succesiune de transformări: 1-2 destindere izobară astfel că $V_2 = 4 \cdot V_1$, 2-3 răcire izocoră și 3-1 comprimare izotermă până revine în starea inițială. Se cunoaște că ln2=0,7.

a. Reprezentaţi diagrama proceselor descrise în coordonate (p V) .

b. Determinați diferența dintre căldura primită și modulul căldurii cedate în cursul transformarii ciclice în funcție de parametrii stării 1.

c. Calculați randamentul ciclului.

d. Calculați randamentul unui ciclu Carnot care ar funcționa între temperaturile extreme la care se găsește gazul pe parcursul transformării ciclice.

Inspectoratul Școlar Județean Constanța

Simulare județeană - Examenul de bacalaureat național, Ianuarie 2023

Proba E. d)

FIZICĂ

- Filiera tehnologică – profilul tehnic şi profilul resurse naturale şi protecţia mediului
- Sunt obligatorii toate subiectele din două arii tematice dintre cele patru prevăzute de programă, adică: A. MECANICĂ, B. ELEMENTE DE TERMODINAMICĂ, C. PRODUCEREA ŞI UTILIZAREA CURENTULUI CONTINUU, D. OPTICĂ
- Se acordă zece puncte din oficiu. Timpul de lucru efectiv este de trei ore.

C. PRODUCEREA ŞI UTILIZAREA CURENTULUI CONTINUU **Varianta 3**

Sarcina electrică elementară $e=1,6\cdot10^{-19}C$

I. Pentru itemii 1-5 scrieţi pe foaia de răspuns litera corespunzătoare răspunsului corect. (15puncte)

1. Simbolurile mărimilor fizice și ale unităților de măsură fiind cele utilizate în manualele de fizică, unitatea de măsură în S.I. a mărimii exprimate prin produsul $U \cdot I$ este:

a. J **b.** Ω **c.**A **d.**W **(3p)**

2. Un voltmetru ideal ($R_V \to \infty$) este conectat la bornele unei baterii care alimentează un bec prin conductoare cu rezistența electrică neglijabilă. Indicația voltmetrului reprezintă: **(3p)**

a. căderea de tensiune pe rezistența internă a baterie.

b.tensiunea electromotoare a baterie.

c.suma dintre tensiunea electromotoare şi căderea interioară de tensiune.

d.tensiunea la bornele becului.

3.

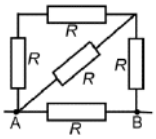

Rezistența electrică echivalentă între punctele A şi B ale montajului din figura alăturată este:

a. R/3 **b.** R/2 **c.** 5R/8 **d.** 2R/3 **(3p)**

4.

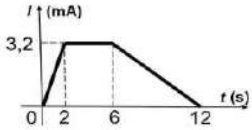

Un conductor metalic este străbătut de un curent a cărui intensitate variază în timp ca în graficul alăturat. Numărul de electroni ce străbat secțiunea transversală a conductorului în intervalul de timp [1s ; 9s] este egal cu: **(3p)**

e. $18\cdot10^{16}$ **b.**$12\cdot10^{16}$ **c.**$16\cdot10^{16}$ **d.**$14\cdot10^{16}$

5.O sursă având rezistența internă r disipează puterea P pe un rezistor de rezistență electrică R_1 conectat la bornele sale. Se înlocuiește rezistorul cu un altul, având rezistența electrică R_2. Sursa disipează aceeași putere P și pe acest rezistor. Rezistență electrică R_2 poate fi calculată cu ajutorul expresiei:

a.$R_2 = R_1^2 \cdot r^{-1}$ **b.**$R_2 = R_1 \cdot r$ **c.**$R_2 = r \cdot R_1^{-1}$ **d.**$R_2 = r^2 \cdot R_1^{-1}$ **(3p)**

II.

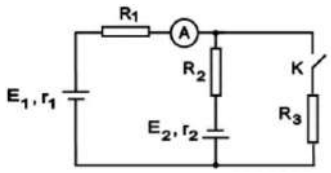

Rezolvaţi următoarea problemă: **(15 puncte)**

Se realizează montajul a cărui schemă este redată în figura alăturată. Se cunosc: E_1= 9 V şi E_2 = 6 V, $r_1 = r_2 = 1\Omega$, R_1 = 19 Ω şi R_2 = 9 Ω . Întrerupătorul K este închis. În aceste condiţii intensitatea curentului indicat de ampermetrul ideal ($R_A \cong 0$) este I_1 = 0,48 A.

a. Determinaţi tensiunea la bornele generatorului având t.e.m. E1.

b. Determinaţi tensiunea la bornele rezistorului R2.

c. Calculaţi rezistenţa electrică a rezistorului R3 .

d. Se deschide întrerupătorul K . Determinaţi valoarea pe care ar trebui să o aibă rezistenţa electrică a ampermetrului (R_A), pentru ca intensitatea curentului măsurat de ampermetru, în aceste condiţii, să fie egală cu I_A = 0,3 A.

III.

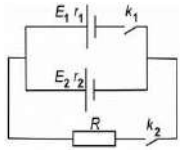

Rezolvaţi următoarea problemă: **(15 puncte)**

În figura alăturată este reprezentată schema unui circuit electric pentru care se cunosc: E_1 = 9V, E_2 = 4,5V, R = 3Ω , $r_1 = r_2$ = 1Ω. De la momentul t_0 = 0 până la momentul t_1 = 15 min, comutatorul k_1 este deschis, iar comutatorul k_2 este închis. De la momentul t_1 = 15 min până la momentul t_2 = 30 min, ambele comutatoare sunt închise. La momentul t_2 = 30 min, comutatorul k_2 se deschide.

a. Determinați valoarea energiei electrice consumate de rezistor în intervalul de timp [t_0;t_1].

b. Calculați randamentul circuitului în intervalul de timp [t_0;t_1].

c. Reprezentați grafic dependența intensității curentului electric care străbate rezistorul R în funcție de timp pe intervalul [0 min; 45 min]

d. Determinați valoarea puterii maxime pe care o poate furniza sursa cu tensiunea electromotoare E_2 unui consumator cu rezistența convenabil aleasă.

Simulare județeană - Examenul de bacalaureat național, Ianuarie 2023
Proba E. d)
FIZICĂ

- Filiera tehnologică – profilul tehnic şi profilul resurse naturale şi protecţia mediului
- Sunt obligatorii toate subiectele din două arii tematice dintre cele patru prevăzute de programă, adică:

A. MECANICĂ, B. ELEMENTE DE TERMODINAMICĂ, C. PRODUCEREA ŞI UTILIZAREA CURENTULUI CONTINUU, D. OPTICĂ

- Se acordă zece puncte din oficiu.
- Timpul de lucru efectiv este de trei ore.

D. OPTICĂ **Varianta 3**

Se consideră: viteza luminii în vid $c=3\cdot10^8$m/s, constanta lui Planck $h=6,6\cdot10^{-34}$J·s

I. Pentru itemii 1-5 scrieţi pe foaia de răspuns litera corespunzătoare răspunsului corect. (15 puncte)

1.Indicele de refracţie absolut al unui mediu este: **(3p)**
a. egal cu raportul dintre viteza luminii în vid şi viteza luminii în acel mediu.
b. egal cu indicele de refracţie relativ al vidului în raport cu cel al mediului.
c. o mărime fizică subunitară.
d. egal cu indicele de refracţie relativ al mediului faţă de vid.

2.Distanţa focală a unei lentile care are convergenţa C = 10 dioptri este: **(3p)**
a.f = 10cm **b.**f = -80cm **c.**f = -10cm **d.**f = 80cm

3.Un sistem optic centrat este alcătuit din două lentile alipite cu distanțele focale f_1 = 20cm, respectiv f_2 = −40cm. Convergența sistemului de lentile este egală cu:
a. - 6m^{-1} **b.**-2,5m^{-1} **c.**2,5m^{-1} **d.**6m^{-1} **(3p)**

4. Mărirea liniară transversală β dată de sistemul de lentile și măririle liniare transversale β_1 , β_2 și β_3 date de fiecare dintre cele trei lentile este: **(3p)**
a. $\beta=\beta_1+\beta_2+\beta_3$ **b.**$\beta=\beta_1\cdot\beta_2\cdot\beta_3$ **c.**$\beta=\beta_1^2\cdot\beta_2^2\cdot\beta_3^2$ **d.**$\beta=(\beta_1+\beta_2+\beta_3)/3$

5.Imaginea unui obiect real situat în fața unei lentile convergente este dreaptă și mai mare decât obiectul. Coordonata poziției obiectului este cuprinsă în intervalul: **(3p)**
a. $x_1\in(-\infty;-2f)$ **b.**$x_1\in(-2f;-f)$ **c.**$x_1\in(0;;\infty)$ **d.**$x_1\in(-f;0)$

II. Rezolvaţi următoarea problemă: (15 puncte)

În fața unei lentile subțiri biconvexe simetrice, cu razele de curbură R_1= 40cm, R_2=-40cm, se așază, perpendicular pe axa optică principală, un mic obiect luminos, de înălțime y_1=6 cm. Distanța focală a lentilei este f=40 cm. Pe un ecran se formează imaginea obiectului luminos, de două ori mai mare decât acesta. Lentila se află în aer.
a.Determinați convergența lentilei.
b.Determinați distanța la care se află obiectul față de lentilă.
c.Construiți grafic mersul razelor de lumina prin lentilă pentru formarea imaginii descrise în enunț.
d.Calculați indicele de refracție al materialului din care este confecționată lentila.

III. Rezolvaţi următoarea problemă: (15 puncte)

Pe un banc optic se află un obiect luminos liniar, un ecran și o lentilă sferică subțire, convergentă, cu convergența 5m^{-1}. Notăm cu d_1 distanța dintre obiect și focarul principal obiect al lentilei și cu d_2 distanța dintre focarul principal imagine al lentilei și ecranul poziționat astfel încât să obținem imaginea clară a obiectului.
a. Calculați distanța focală a lentilei.
b. Determinați distanța dintre ecran și obiect pentru care obiectul și imaginea sa reală au aceeași dimensiune transversală.
c. Demonstrați faptul că distanța focală a lentilei poate fi calculate extrăgând rădăcina pătrată din produsul distanțelor d_1 și d_2.
d. Determinați distanța dintre ecran și lentilă dacă d_1 = 25cm.

Inspectoratul Școlar Județean Constanța

Simulare județeană - Examenul de bacalaureat național, Ianuarie 2023

Proba E. d)

FIZICĂ

BAREM DE EVALUARE ȘI NOTARE

Varianta 3

- **Se punctează orice modalitate de rezolvare corectă a cerinţelor.**
- **Nu se acordă fracţiuni de punct.**
- **Se acordă zece puncte din oficiu. Nota finală se calculează prin împărţirea punctajului total acordat pentru lucrare la zece.**

A. MECANICĂ(45 de puncte)

Subiectul I

Nr. item	Soluție, rezolvare	punctaj
1	b	3 p
2	b	3 p
3	b	3 p
4	d	3 p
5	c	3 p
Total subiectul I		15

A.Subiectul al II – lea

Nr. item	Solutie, rezolvare	punctaj
II.a.	Pentru: Reprezentarea corectă a greutății, tensiunii din fir, reacțiunii normale din partea planului, reacțiunii din partea corpului 2 și a forței de frecare.	3p
b.	Pentru: $m_1a = T_1 - F_{2,1} - m_1g(\sin\alpha + \mu cos\alpha)$ 1p $m_2a = F_{1,2} - m_2g(\sin\alpha + \mu cos\alpha)$ 1p $m_3a = m_3g - T$ 1p $F_{1,2} = F_{2,1} = \frac{m_2m_3[1+(sin\alpha+\mu cos\alpha)]}{m_1+m_2+m_3}g = 18N$ 1p	4p
c.	Pentru: $\vec{R} = \vec{T_1} + \vec{T_3}$ 1p $T_1 = T_3 = T = 45N$ 1p $R = \sqrt{2T^2[1 + cos(90° - \alpha)} = T\sqrt{2(1 + sin\alpha)}$ 1p rezultat final: $R = 36\sqrt{5}N \cong 80{,}5N$ 1p	4p
d.	Pentru: $T_d = F = m_3g$ 1p $(m_1 + m_2)a_d = T_d - (m_1 + m_2)g(sin\alpha + \mu cos\alpha)$ 1p $a_d = g\frac{m_3 - (m_1+m_2)(sin\alpha+\mu cos\alpha)}{m_1+m_2}$ 1p rezultat final: $a_d = 2\frac{m}{s^2}$ 1p	4p
Total subiectul al II – lea		15 p

A.Subiectul al III – lea

Nr. Item	Solutie, rezolvare	punctaj
III. a.	$E_c = \frac{mv^2}{2}$ 1p $v_{max} = v$ 1p rezultat final: $E_{c_{max}} = 2500J = 2{,}5kJ$ 1p	3p
b.	$\Delta E = L_{Ff}$ 1p $E_{inirial} = mgh$ 1p $E_{final} = \frac{mv^2}{2}$ 1p $L_{Ff} = \frac{mv^2}{2} - mgh = -5kJ$ 1p	4p
c.	$L_{Ff} = -F_f \cdot d$ 1p $d = \frac{h}{sin\alpha}$ $F_f = \mu mgcos\alpha$ 1p $tg\alpha = \frac{-\mu mgh}{L_{F_f}}$ 1p rezultat final: $tg\alpha = \frac{3}{20} = 0{,}15$ 1p	4p
d.	$\Delta E_c = L_{total}$ 1 p $\Delta E_c = -\frac{mv^2}{2}$ $L_{total} = L_{Ff} = -\mu mgl$ 1p $l = \frac{v^2}{2\mu g}$ 1p rezultat final: $l = 50m$ 1p	4p
Total subiectul al III – lea		15 p

B. ELEMENTE DE TERMODINAMICĂ(45puncte)

Subiectul I

Nr. item	Soluție	punctaj
1	c	3 p
2	a	3 p
3	a	3 p
4	d	3 p
5	a	3 p
Total subiectul I		15p

B.Subiectul al II – lea

Nr. item	Soluție, rezolvare	punctaj
II. a	$F_{p1}=F_{p0}+G$ 1p $p_1=p_0+mg/S$ 1p $p_1= 4\cdot10^5$ N/m 1p	3p
b	$F_{p2}= F_{p0} +G+G_1$ 1p $p_2S=p_0S+ mg+m_1g$ 2p $p_2= 6\ 10^5$ Pa 1p	4p
c	Reprezentare grafică corectă.	4p
d	$\frac{V_3 - V_1}{V_1} = \frac{V_3}{V_1} - 1$ 1p $p_1v_1=p_2v_2$ 1p $\frac{V_2}{T_2} = \frac{V_3}{T_3}$ 1p $\frac{\Delta V}{V_1} = -\frac{4}{9}$ 1p	4p
Total subiectul al II – lea		15 p

B.Subiectul al III – lea

Nr. Item	Soluție, rezolvare	Punctaj
III. a	Reprezentare grafică corectă. 3p	3p
b	$Q_{12} = \nu C_p(T_2 - T_1)$ 1p $Q_{23} = \nu C_V(T_3 - T_2)$ 1p $Q_{31} = \nu R C_p ln\frac{V_1}{V_3})$ 1p $Q = Q_{primit} - [Q_{cedat}] = p_1V_1(3- \ln 2)$ 1p	4p
c	$\eta= 1- \frac{[Q_{cedat}]}{Q_{primit}}$ 2p $\eta = \frac{1,6\ (\gamma-1)}{3\gamma}$ 2p	4p
d	$\eta_c = 1- T_{MIN}/ T_{MAX}$ 1p $T_{MIN}= T1$ 1p $T_{MAX}=T_2$ 1p $T_1/T_2=V_1/V_2 =1/4$ 1p $\eta_c = 75\%$ 1p	4p
Total subiectul al III – lea		15 p

C. PRODUCEREA ŞI UTILIZAREA CURENTULUI CONTINUU (45puncte)

Subiectul I

Nr. item	Soluție, rezolvare	punctaj
1	d	3 p
2	d	3 p
3	c	3 p
4	d	3 p
5	d	3 p
Total subiectul I		15

C.Subiectul al II – lea

Nr. item	Solutie, rezolvare		punctaj
a	$U_{b1} = E_1 - I_1 \cdot r_1$ $U_{b1} = 8{,}52V$	2p 1p	3p
b	$U_2 = R_2 \cdot I_2$ $E_1 = I_1 \cdot (R_1 + r_1) - I_3 \cdot R_3$ $E_2 = I_2 \cdot (R_2 + r_2) + I_3 \cdot R_3$ $I_1 + I_3 = I_2$ $U_2 = 4{,}86V$	1p 1p 1p 1p 1p	5p
c	$I_3 = 0{,}06\ A$ $I_2 = 0{,}54\ A$ $R_3 = 9\Omega$	1p 1p 1p	3p
d	$E_1 + E_2 = I_A \cdot (R_1 + r_1 + R_A + R_2 + r_2)$ $R_A = \frac{E_1+E_2}{I_A} - (R_1 + r_1 + R_2 + r_2)$ $R_A = 20\Omega$	2p 1p 1p	4p
Total subiectul al II – lea			15 p

C.Subiectul al III – lea

Nr. Item	Soluție, rezolvare		punctaj
a	$W = RI_1^2 t_1$ $I_1 = \frac{E_2}{R+r_2}$ $W = \frac{RE_2^2}{(R+r_2)} t_1 = \quad 3417{,}18J$	1p 1p 1p	3p
b	$\eta = \frac{R}{R+r_2}$ $\eta = \frac{3}{4} = 75\%$	2p 1p	3p
c	$E_P = \frac{\frac{E_1}{r_1}+\frac{E_2}{r_2}}{\frac{1}{r_1}+\frac{1}{r_2}}$ $I_2 = \frac{E_P}{R} = \frac{27}{14}$ A Reprezentare grafică corectă.	1p 1p 3p	5p
d	$P_{max} = \frac{E_2^2}{4r_2}$ $P_{max} = 5{,}06W$	3p 1p	4p
Total subiectul al III – lea			15 p

D. OPTICĂ(45 puncte)

Subiectul I

Nr. item	Soluție, rezolvare	punctaj
1	a	3 p
2	a	3 p
3	c	3 p
4	b	3 p
5	d	3 p
Total subiectul I		15p

D. Subiectul al II – lea

Nr. item	Soluție, rezolvare	punctaj
II.a	$C=1/f$ 2p $C=2{,}5m^{-1}$ 1p	**3p**
b	$1/f=1/x_2-1/x_1$ 1p $x_2/x_1=-2$ 1p $x_1=-60cm$ 1p	**3p**
c	Pentru:Reprezentare grafică corectă a mersului razelor de lumină 4p	**4p**
d	$C=(n-1)(1/R_1-1/R_2)$ 2p $n=1+C/(1/R_1-1/R_2)$ 2p $n=1{,}5$ 1p	**5p**
Total subiectul al II – lea		**15**

D.Subiectul al III – lea

Nr. item	Solutie, rezolvare	punctaj
III. a	$C=\frac{1}{f}$ 1p $f=\frac{1}{C}$ 1p $f=20cm$ 1p	**3p**
b	$\frac{1}{x_2}-\frac{1}{x_1}=\frac{1}{f}$ 1p $\frac{y_2}{y_1}=\frac{x_2}{x_1}=-1$ 1p $D=-x_1+x_2$ 1p $D=80\ cm$ 1p	**4p**
c	$\frac{y_2}{y_1}=\frac{f}{d_1}$ 1p $\frac{y_2}{y_1}=\frac{d_2}{f}$ 1p $\frac{f}{d_1}=\frac{d_2}{f}$ 1p $f^2=d_1\cdot d_2$ 1p	**4p**
d	$f^2=d_1\cdot d_2$ 1p $d_2=\frac{f^2}{d_1}$ 1p $D=2f+d_1+d_2$ 1p $D=81cm$ 1p	**4p**
	Total subiectul al III – lea	**15p**

Propunători:

VARIANTA 3, Filiera tehnologică – profilul tehnic şi profilul resurse naturale şi protecţia mediului

A. MECANICĂ- prof. **Nasurla Ilhan**
B. ELEMENTE DE TERMODINAMICĂ- prof. **Vasile Iuliana**
C. PRODUCEREA ŞI UTILIZAREA CURENTULUI CONTINUU- prof. **Nasurla Ilhan**
D. OPTICĂ- I, II prof. **Țipău Elena,** III**-** prof. **Nasurla Ilhan**

Profesori propunători:

Nasurla Ilhan - Colegiul Național "Mircea cel Bătrân" Constanța
Topor Narciza Paraschiva - Inspectoratul Școlar Județean Constanța-coordonator
Țipău Elena - Colegiul Național Militar "Alexandru Ioan Cuza" Constanța
Vasile Iuliana - Liceul Teoretic ”Nicolae Bălcescu” Medgidia

Profesorii care formează grupul de propunători s-au inspirat din literatura de specialitate studiată de-a lungul carierei didactice și au realizat/selectat/prelucrat diferite tipuri de itemi pe care i-au propus pentru evaluarea elevilor de clasa a XII-a la simularea examenului de bacalaureat, venind în sprijinul acestora pentru pregătirea examenului.

SUCCES!

Simulare Județeană-Examenul de bacalaureat, ianuarie 2023
Proba E. d)
Biologie vegetală şi animală

Varianta 1

Filiera teoretică – profilul real;
Filiera tehnologică – profilurile: tehnic, resurse naturale şi protecţia mediului;
Filiera vocaţională – profilul militar.

- **Toate subiectele sunt obligatorii. Se acordă 10 puncte din oficiu.**
- **Timpul de lucru efectiv este de 3 ore.**

SUBIECTUL (30 de puncte)

A **4 puncte**

Scrieţi, pe foaia de examen, noţiunile cu care trebuie să completaţi spaţiile libere din afirmaţia următoare, astfel încât aceasta să fie corectă.

Frunza este un organ vegetativ implicat în realizarea unor procese importante cum ar fi: ..... şi ..... .

B **6 puncte**

Dați exemplu de două tipuri fermentaţii; scrieţi în dreptul fiecărui tip de fermentaţie câte o caracteristică.

C **10 puncte**

Scrieţi, pe foaia de examen, litera corespunzătoare răspunsului corect. Este corectă o singură variantă de răspuns.

1. Organitele citoplasmatice se caracterizează prin:
a) mitocontriile prezintă o foiţă membranară internă prevăzută cu lamele stromatice
b) ribozomii sunt granule lipidice cu rol în producerea de energie
c) reticulul endoplasmatic este un sistem de canaliculi cu rol în transportul de substanţe
d) lizozomii sunt vezicule care conţin enzime oxidoreducătoare

2. Meioza este diviziunea prin care o celulă 2n=8 formează celule fiice:
a) 2n=8
b) 2n=16
c) n=4
d) n=8

3. Fenomenul de crossing-over:
a) se realizează în profaza meiozei
b) este un schimb între cromozomii neomologi
c) este o cauză a mutaţiilor şi a maladiilor genetice
d) contribuie la formarea gameţilor

4. Nefronul este o unitate structurală şi funcţională a:
a) rinichiului
b) plămânului
c) stomacului
d) ficatului

5. Stomacul mamiferelor:
a) este glandă anexă a sistemului digestiv
b) este localizat în cavitatea toracică
c) face legătura între esofag și intestinul subțire
d) secretă un suc bogat în enzime amilolitice

D **10 puncte**

Citiţi, cu atenţie, afirmaţiile următoare. Dacă apreciaţi că afirmaţia este adevărată, scrieţi, pe foaia de examen, în dreptul cifrei corespunzătoare afirmaţiei, litera A. Dacă apreciaţi că afirmaţia este falsă, scrieţi, pe foaia de examen, în dreptul cifrei corespunzătoare afirmaţiei, litera F şi modificaţi parţial afirmaţia pentru ca aceasta să devină adevărată. Folosiţi, în acest scop, informaţia ştiinţifică adecvată. Nu se acceptă folosirea negaţiei.

1. Traheea se ramifică în cele două bronhii principale.

2. Daltonismul este o maladie genetică autozomală.

3. Fotosinteza este procesul de oxidare completă a glucozei.

SUBIECTUL al II-lea (30 de puncte)

A **18 puncte**

Sângele, limfa şi lichidul interstiţial sunt pricipalele lichide ale mediului intern al organismului.

a) Caracterizaţi componentele sângelui: denumirea a două vase de sânge care comunică cu inima şi precizaţi denumirea camerei inimii cu care comunică.

b) Scrieţi un argument în favoarea afirmaţiei următoare: „Sângele este un lichid esenţial al organismului".

c) Sângele este un lichid de culoare roşie care conţine plasma, o soluţie lichidă şi elementele figurate. Calculaţi masa apei din plasma sângelui unui tânăr, ştiind următoarele:
- sângele reprezintă 7% din masa corpului;
- plasma sangvină reprezintă 55% din masa sângelui;
- apa reprezintă 90% din masa plasmei sangvine;
- masa corpului adultului este de 70 Kg.

Scrieţi toate etapele parcurse pentru rezolvarea cerinţei.

d) Completaţi problema de la punctul c) cu o altă cerinţă pe care o formulaţi voi, folosind informaţii ştiinţifice specifice biologiei; rezolvaţi cerinţa pe care aţi propus-o.

A. **12 puncte**

Hibridarea soiurilor de plante este o metodă des practicată în agricultura tradiţională. De exemplu, prin încrucişarea a două soiuri de pere, homozigote, care se deosebesc prin două perechi de caractere, în F2 se obţin 16 combinaţii genotipice. La aceste soiuri de pere fructele mari (M) şi galbene (G) sunt caractere dominante, iar fructele mici (m) şi verzi (g) sunt caractere recesive. Un părinte are fructe mari şi verzi şi este homozigot pentru mărimea fructelor, iar celălalt părinte are fructe mici şi galbene şi este heterozigot pentru culoarea fructelor. În F_1 se obțin mai multe combinații de factori ereditari. Stabiliţi următoarele:

a) genotipurile părinților;

b) tipurile de gameţi produşi de cei doi părinți;

c) procentul combinațiilor din F_1 cu fructe mari; genotipul indivizilor din F_1 cu fructe mari şi roșii.

d) Completaţi această problemă cu o altă cerinţă pe care o formulaţi voi, folosind informaţii ştiinţifice specifice biologiei; rezolvaţi cerinţa pe care aţi propus-o.

Scrieţi toate etapele rezolvării problemei

SUBIECTUL al III-lea(30 de puncte)

1. **14 puncte**

Fotosinteza este procesul fiziologic prin care plantele transformă substanţele anorganice în substanţe organice.

a) Precizaţi o asemănare şi o deosebire între fotosinteză şi respiraţie.

b) Explicaţi importanţa pigmenţilor clorofilieni pentru realizarea procesului de fotosinteză.

c) Construiţi patru enunţuri afirmative, câte două pentru fiecare conţinut, utilizând limbajul ştiinţific adecvat.

Folosiţi, în acest scop, informaţii referitoare la următoarele conţinuturi:
- Cloroplastul
- Fotosinteza - importanţă

2. **16 puncte**

Sistemul digestiv, circulator, respirator şi excretor contribuie la realizarea funcţiei de nutriţie la mamifere.

a) Precizaţi trei caracteristici ale plămânilor.

b) Scrieți un argument în favoarea afirmaţiei următoare:,,Intestinul subţire este adaptat funcţiei de absorbţie a nutrimentelor".

c) Alcătuiţi un minieseu intitulat „Afecţiuni ale sistemului excretor", folosind informaţia ştiinţifică adecvată.

În acest scop, respectaţi următoarele etape:
- enumerarea a şase noţiuni specifice acestei teme;
- construirea, cu ajutorul acestora, a unui text coerent, format din maximum trei-patru fraze, folosind corect şi în corelaţie noţiunile enumerate.

Simulare Județeană-Examenul de bacalaureat, ianuarie 2023
Proba E. d)

BAREM DE EVALUARE ŞI DE NOTARE

Varianta 1

Filiera teoretică – profilul real;
Filiera tehnologică – profilurile: tehnic, resurse naturale şi protecţia mediului;
Filiera vocaţională – profilul militar.

- **Se punctează oricare altă modalitate de rezolvare corectă a cerinţelor.**
- **Nu se acordă punctaje intermediare, altele decât cele precizate explicit prin barem. Nu se acordă fracţiuni de punct.**
- **Se acordă 10 puncte din oficiu. Nota finală se calculează prin împărţirea la 10 a punctajului total acordat pentru lucrare.**

SUBIECTUL I **(30 de puncte)**

A	**4 puncte**
Se acordă câte 2p. pentru fiecare noţiune corectă.	2 x 2p. = 4 puncte
B	**6 puncte**
- două exemple de fermentaţie;	2 x 1p. = 2 puncte
- precizarea unei caracteristici pentru fiecare tip de fermentaţie	. 2 x 2p. = 4 puncte
C	**10 puncte**
Se acordă câte 2p. pentru fiecare răspuns corect: 1c; 2d; 3a; 4a; 5c.	5 x 2p. = 10 puncte
D	**10 puncte**
Se acordă câte 2p. pentru fiecare răspuns corect: 1A; 2F; 3.F	3 x 2p. = 6 puncte
Se acordă câte 2p. pentru modificarea corectă a fiecărei afirmaţii false.	2 x 2p. = 4 puncte

SUBIECTUL al II-lea **(30 de puncte)**

A	**18 puncte**
a) caracterizarea venelor cave, precizând:	
- denumirea a două elemente figurate ale sângelui	2x1p.= 2 puncte
- câte o caracteristică pentru fiecare element figurat	2x1p.= 2 puncte
b) explicația corectă	4 puncte
c)	
- volumul sângelui:	
- 7% x 70 =4,9 l	2 puncte
- volumul plasmei;	
- 4,9 x 55% = 2,695 l;	2 puncte
- volumul apei:	
- 1,3475 x 90%= 2,4255 l	2 puncte
d) formularea cerinței	2 puncte
- rezolvarea cerinței	2 puncte

Notă
Se punctează oricare altă modalitate de rezolvare a problemei.
Pentru raţionamentul corect, neînsoţit de calcule, se acordă jumătate din punctajul repartizat rezolvării problemei.

B **12 puncte**

a) genotipurile părinţilor:
MMgg şi mmGg 2x1p.= 2 puncte
b) tipurile de gameţi: **Mg, mG, mg** 3x1p.= 3 puncte
c) procentul combinațiilor din F_1 cu fructe mari:100% 1punct
genotipul indivizilor din F_1 cu fructe mari şi galbene:MmGG, MmGg 2x1p.=2puncte
d) formularea cerinței**;** 2 puncte
rezolvarea cerinței. 2 puncte

SUBIECTUL al III-lea **(30 de puncte)**

1. **14 puncte**

a) o asemănare 2 puncte
b) o deosebire 2 puncte

c) explicaţia corectă 2 puncte
d) construirea a patru enunțuri afirmative folosind, în acest scop, informații referitore la conținuturile indicate 4x2p.= 8 puncte

2. **16 puncte**

a) precizarea celor trei caracteristici ale plămânilor 3x1p.= 3 puncte
b) Argumentul corect 3 puncte
c) alcătuirea minieseului, folosindu-se informația științifică adecvată, respectându-se cerințele:
- pentru fiecare noțiune enumerată, specifică temei, se acordă câte 1p. 6x1p.= 6 puncte
- pentru coerența textului de maximum trei- patru fraze, în alcătuirea căruia fiecare noțiune este folosită corect, în corelație cu celelalte noțiuni, se acordă 4p. 4 puncte

Propunători:
- Popa Laura – ISJ Constanța
- Popescu Adriana – Colegiul Național ”Mircea cel Batrân”, Constanţa
- Bucovală Carmen – Liceul Teoretic ”Ovidius”, Constanţa
- Croitoru Marilena – Liceul Teoretic ”Decebal”, Constanța
- Cucoară Laura – Liceul cu Program Sportiv “Nicolae Rotaru”, Constanţa
- Luca Mihaela – Liceul cu Program Sportiv “Nicolae Rotaru”, Constanţa
- Acreței Virginia – Colegiul Național Pedagogic ”C-tin Brătescu”, Constanța
- Deancu Mihaela - Colegiul National Militar Alexandru Ioan Cuza, Constanța
- Sarchizian Iris - Școala Gimnazială nr. 38 ”D. Cantemir”, Constanța
- Neacșu Mariana - Colegiul Național ”Mihai Eminescu”, Constanța
- Gafar Sibel - Liceul Tehnologic, Topraisar

Simulare Județeană- Examenul de bacalaureat, ianuarie 2023
Proba E. d)
Biologie vegetală şi animală

Varianta 2

Filiera teoretică – profilul real;
Filiera tehnologică – profilurile: tehnic, resurse natural şi protecţia mediului;
Filiera vocaţională – profilul militar.

- **Toate subiectele sunt obligatorii. Se acordă 10 puncte din oficiu.**
- **Timpul de lucru efectiv este de 3 ore.**

SUBIECTUL I (30 de puncte)

A **4 puncte**

Scrieţi, pe foaia de examen, noţiunile cu care trebuie să completaţi spaţiile libere din afirmaţia următoare, astfel încât aceasta să fie corectă.

În funcție de prezența sau absența unui nucleu propriu-zis există două tipuri fundamentale de celule:…….. și ……

B **6 puncte**

Numiți două categorii de factori mutageni și pentru fiecare categorie numită scrieți un exemplu.

C **10 puncte**

Scrieţi, pe foaia de examen, litera corespunzătoare răspunsului corect. Este corectă o singură variantă de răspuns.

1. Digestia glucidelor începe în:
a) cavitatea bucală;
b) stomac;
c) intestinul subțire;
d) intestinul gros;

2. Mitocondriile:
a) au membrană simplă;
b) sintetizează substanțe anorganice ;
c) produc mari cantități de energie;
d) există la toate organismele anaerobe;

3. Hemofilia este o boală ereditară:
a) autozomală;
b) recesivă;
c) Y-linkată;
d) semidominantă;

4. Sindromul Turner se caracterizează prin:
a) celulele gametice au 2n= 45 cromozomi ;
b) afectează doar bărbații ;
c) celulele somatice au 2n= 47 cromozomi ;
d) prezența unui singur cromozom X ;

5. Anafaza I se caracterizează prin:
a) este o fază a mitozei;
b) prezintă cromozomi bicromatidici;
c) cromozomii sunt așezați în planul ecuatorial al celulei;
d) în nucleu este prezentă cromatina;

D **10 puncte**

Citiţi, cu atenţie, afirmaţiile următoare. Dacă apreciaţi că afirmaţia este adevărată, scrieţi, pe foaia de examen, în dreptul cifrei corespunzătoare afirmaţiei, litera A. Dacă apreciaţi că afirmaţia este falsă, scrieţi, pe foaia de examen, în dreptul cifrei corespunzătoare afirmaţiei, litera F şi modificaţi parţial afirmaţia pentru ca aceasta să devină adevărată. Folosiţi, în acest scop, informaţia ştiinţifică adecvată. Nu se acceptă folosirea negaţiei.

1. Ereditatea și variabilitatea sunt însușiri ale lumii vii.

2. Forța de sucțiune a frunzelor contribuie la ascensiunea sevei elaborate prin corpul plantei.

3. Lizozomii au rol în sinteza proteinelor.

SUBIECTUL al II-lea (30 de puncte)

A **18 puncte**

La mamifere, sistemul circulator este alcătuit din inimă și vase de sânge.

a) Enumerați straturile care intră în alcătuirea peretelui inimii mamiferelor.

b) Numiţi o boală a sistemului circulator la om și precizați pentru aceasta o cauză, o manifestare și două modalități de prevenire.

c) Calculaţi masa apei din plasma sângelui unei persoane, ştiind următoarele:

- sângele reprezintă 8% din masa corpului;
- plasma sangvină reprezintă 55% din masa sângelui;
- apa reprezintă 90% din masa plasmei sangvine;
- masa corpului persoanei este de 62 Kg.

Scrieţi toate etapele parcurse pentru rezolvarea cerinţei.

d) Completaţi problema de la punctul c) cu o altă cerinţă pe care o formulaţi voi, folosind informaţii ştiinţifice specifice biologiei; rezolvaţi cerinţa pe care aţi propus-o.

B **12 puncte**

Se încrucişează două soiuri de piersic care se deosebesc prin două perechi de caractere: culoarea și forma fructelor. Fructele de culoare galbenă (G) și ovale (E) sunt caractere dominante, iar fructele de culoare verde (g) și rotunde (e), sunt caractere recesive. O plantă are fructe galbene și rotunde, iar cealaltă plantă are fructe verzi și ovale, ambele plante fiind homozigote pentru culoare și formă. Prin încrucișarea între ei a indivizilor din F1, se obțin, în F2, 16 combinații de factori ereditari. Stabiliţi următoarele:

a) genotipul organismelor parentale;

b) numărul organismelor dublu heterozigote din F2;

c) numărul indivizilor din F2 cu fructe galbene și un exemplu de asemenea genotip.

d) Completaţi această problemă cu o altă cerinţă pe care o formulaţi voi, folosind informaţii ştiinţifice specifice biologiei; rezolvaţi cerinţa pe care aţi propus-o.

Scrieţi toate etapele rezolvării problemei.

SUBIECTUL al III-lea (30 de puncte)

1. **14 puncte**

Respirația este un proces fiziologic esențial, desfășurat în lumea vie.

a) Precizaţi două deosebiri între respiraţie aerobă și anaerobă.

b) Explicaţi rolul pleurei în realizarea respirației la mamifere.

c) Construiţi patru enunţuri afirmative, câte două pentru fiecare conţinut, utilizând limbajul ştiinţific adecvat.

Folosiţi, în acest scop, informaţii referitoare la următoarele conţinuturi:

-Mecanismul ventilației pulmonare la om

- Patologii respiratorii la om

2. **16 puncte**

Excreția este o funcție caracteristică organismelor vii.

a) Numiți procesul prin care se face excreția la plantele superioare, numiți un organ vegetativ care îndeplinește acest rol și o structură de la nivelul acestui organ implicată în acest proces.

b) Scrieţi o cauză, o manifestare și o modalitate de prevenire pentru litiaza urinară.

c) Alcătuiţi un minieseu intitulat „**Sistemul excretor la mamifere**”, folosind informaţia ştiinţifică adecvată.

În acest scop, respectaţi următoarele etape:

- enumerarea a şase noţiuni specifice acestei teme;
- construirea, cu ajutorul acestora, a unui text coerent, format din maximum trei-patru fraze, folosind corect şi în corelaţie noţiunile enumerate.

Simulare Județeană- Examenul de bacalaureat, ianuarie 2023
Proba E. d)

Biologie vegetală și animală

BAREM DE EVALUARE ŞI DE NOTARE

Varianta 2

Filiera teoretică – profilul real;
Filiera tehnologică – profilurile: tehnic, resurse naturale şi protecţia mediului;
Filiera vocaţională – profilul militar.

- **Se punctează oricare altă modalitate de rezolvare corectă acerinţelor.**
- **Nu se acordă punctaje intermediare, altele decât cele precizate explicit prin barem. Nu se acordă fracţiuni de punct.**
- **Se acordă 10 puncte din oficiu. Nota finală se calculează prin împărţirea la 10 a punctajului total acordat pentrulucrare.**

SUBIECTULI **(30 depuncte)**

A **4 puncte**
Se acordă câte 2p. pentru fiecare noţiune corectă. 2 x 2p. = 4puncte

B **6 puncte**
- două categorii de factori mutageni; 2 x 1p. = 2puncte
- precizarea câte unui exemplu pentru fiecare categorie de factor mutagen 2 x 2p. = 4puncte
-

C **10 puncte**
Se acordă câte 2p. pentru fiecare răspuns corect: 1a; 2c; 3b; 4d; 5b 5 x 2p. = 10puncte

D **10 puncte**
Se acordă câte 2p. pentru fiecare răspuns corect: 1A; 2F; 3F 3 x 2p. = 6 puncte
Se acordă câte 2p. pentru modificarea corectă a fiecărei afirmaţii false. 2 x 2p. = 4puncte

SUBIECTULaIII-lea **(30 depuncte)**

A **18 puncte**
a) -enumerarea celor trei straturi din structura peretelui inimii 3x1p.= 3 puncte
b) – numirea unei boli 1 punct
- precizarea cauzei bolii 1 punct
- precizarea unei manifestări a bolii 1 punct
-precizarea a două modalități de prevenire a bolii 2x1p.= 2 puncte
c)
- calcularea masei sângelui persoanei; 2 puncte
62 x 8 : 100 = 4,96 kg;
- calcularea masei plasmei sangvine; 2 puncte
4,96 x 55 : 100 = 2,728 kg;
- calcularea masei apei din plasma sangvină; 2 puncte
2,728 x 90 : 100 = 2,4552 kg;
d) - formularea cerinței 2 puncte

- rezolvarea cerinței 2 puncte

Notă

Se punctează oricare altă modalitate de rezolvare a problemei.

Pentru raţionamentul corect, neînsoţit de calcule, se acordă jumătate din punctajul repartizat rezolvării problemei.

B **12 puncte**

a) genotipul părinților: GGee; ggEE 2x1p.= 2 puncte

b) numărul de organisme dublu heterozigote din F2:4 2 puncte

c) numărul plantelor cu fructe galbene: 12 2 puncte

un exemplu de genotip al unei plante cu fructe galbene: GGEE/ GGEe/ GgEE/ GgEe/ GGee/ Ggee 2 puncte

d) formularea cerinței; 2 puncte

rezolvarea cerinței. 2 puncte

SUBIECTULaIIII-lea (30 depuncte)

1. **14 puncte**

a) Precizarea a 2 deosebiri 4 puncte

b) Explicația corectă și completă 2 puncte

c) Construirea a patru enunțuri afirmative folosind, în acest scop, informații referitoare la conținuturile indicate 4x2p.= 8 puncte

2. **16 puncte**

a) Numirea procesului de excreție prezent la plantele superioare (transpirație) 1 punct

Numirea organului la nivelul căruia se face excreția (frunză) 1 punct

Structurile din frunză implicate în excreție (stomatele) 1 punct

b) Precizarea cauzei, unei manifestări și a unei modalități de prevenire 3 x 1p = 3 puncte

3x1p.=3puncte

c) alcătuirea minieseului, folosindu-se informația științifică adecvată, respectându-se cerințele:

- pentru fiecare noțiune enumerată, specifică temei, se acordă câte 1p. 6x1p.= 6 puncte
- pentru coerența textului 2 puncte
- pentru construirea minieseului de maximum trei- patru fraze și utilizarea corectă a noțiunilor enumerate, în corelație cu celelalte noțiuni 2 puncte

Propunători:

- Popa Laura – ISJ Constanța
- Popescu Adriana – Colegiul Național ”Mircea cel Batrân”, Constanţa
- Bucovală Carmen – Liceul Teoretic ”Ovidius”, Constanţa
- Croitoru Marilena – Liceul Teoretic ”Decebal”, Constanța
- Cucoară Laura – Liceul cu Program Sportiv “Nicolae Rotaru”, Constanţa
- Luca Mihaela – Liceul cu Program Sportiv “Nicolae Rotaru”, Constanţa
- Acreței Virginia – Colegiul Național Pedagogic ”C-tin Brătescu”, Constanța
- Deancu Mihaela - Colegiul National Militar Alexandru Ioan Cuza, Constanța
- Sarchizian Iris - Școala Gimnazială nr. 38 ”D. Cantemir”, Constanța
- Neacșu Mariana - Colegiul Național ”Mihai Eminescu”, Constanța
- Gafar Sibel - Liceul Tehnologic, Topraisar

Simulare Județeană-Examenul de bacalaureat, ianuarie 2023
Proba E. d)
Biologie vegetală şi animală

Varianta 3

Filiera teoretică – profilul real;
Filiera tehnologică – profilurile: tehnic, resurse naturale şi protecţia mediului;
Filiera vocaţională – profilul militar.

- **Toate subiectele sunt obligatorii. Se acordă 10 puncte din oficiu.**
- **Timpul de lucru efectiv este de 3 ore.**

SUBIECTUL I (30 de puncte)

A **4 puncte**

Scrieţi, pe foaia de examen, noţiunile cu care trebuie să completaţi spaţiile libere din afirmaţia următoare, astfel încât aceasta să fie corectă.

Mutațiile genomice prin care se multiplică numărul de cromozomi se numesc ……., iar cele prin care se modifică doar numărul de cromozomi se numesc ……

B **6 puncte**

Dați 2 exemple de organite celulare care au membrană dublă; scrieți în dreptul fiecăruia rolul îndeplinit.

C **10 puncte**

Scrieţi, pe foaia de examen, litera corespunzătoare răspunsului corect. Este corectă o singură variantă de răspuns.

1. Meristemele:
   a) sunt țesuturi embrionare;
   b) au celule care nu se mai divid;
   c) sunt țesuturi fundamentale;
   d) sunt țesuturi animale.
2. Stomatele sunt structuri specializate pentru:
   a) transpirație;
   b) gutație;
   c) transportul sevelor;
   d) absorbția apei și a sărurilor minerale.
3. Hemofilia este o boală genetică:
   a) autozomală;
   b) genomică;
   c) heterozomală;
   d) neerediatară.
4. Respirația aerobă:
   a) duce la formarea unui produs intermediar;
   b) presupune arderea substanțelor anorganice;
   c) duce la formarea de CO_2 și H_2O;
   d) este realizată de către bacteriile lactice.
5. În urma diviziunii meiotice a unei celule 2n=20 se obțin:
   a) 2 celule 2n=20;
   b) 4 celule 2n=20;
   c) 2 celule n=10;
   d) 4 celule n=10.

D **10 puncte**

Citiţi, cu atenţie, afirmaţiile următoare. Dacă apreciaţi că afirmaţia este adevărată, scrieţi, pe foaia de examen, în dreptul cifrei corespunzătoare afirmaţiei, litera A. Dacă apreciaţi că afirmaţia este falsă, scrieţi, pe foaia de examen, în dreptul cifrei corespunzătoare afirmaţiei, litera F

şi modificaţi parţial afirmaţia pentru ca aceasta să devină adevărată. Folosiţi, în acest scop, informaţia ştiinţifică adecvată. Nu se acceptă folosirea negaţiei.

1. Lizozomii au rol în formarea produșilor de secreție ai celulei.
2. Recombinarea genetică se realizează prin crossing-over.
3. Capilarele sangvine sunt vase cu diametrul mare.

SUBIECTUL al II-lea (30 de puncte)

A **18 puncte**

Sistemul excretor la mamifere este format din doi rinichi și căi urinare.

a) Descrieți structura unui rinichi.

b) Precizați componentele nefronilor; corelați elementele anatomice ale nefronilor cu procesele specifice formării urinei.

c) Calculați timpul necesar filtrării sângelui unui bărbat de 82,5 kg, considerând că un rinichi filtrează 110ml de sânge pe minut. Sângele reprezintă 8% din greutatea corpului.

Scrieţi toate etapele parcurse pentru rezolvarea cerinţei.

d) Completaţi problema de la punctul c) cu o altă cerinţă pe care o formulaţi voi, folosind informaţii ştiinţifice specifice biologiei; rezolvaţi cerinţa pe care aţi propus-o.

B. **12 puncte**

Un bărbat bolnav de TBC se prezintă la medic pentru investigațiile necesare stabilirii diagnosticului și tratamentului. Stabiliţi următoarele:

a) două simptome resimțite de către bărbatul bolnav de TBC;

b) două caracteristici ale plămânilor.

c) O persoană bolnavă de TBC, într-un stadiu avansat, prezintă doar trei lobi pulmonari funcționali, la nivelul celor doi plămâni. Calculați numărul de alveole pulmonare care rămân funcționale, precum și capacitatea vitală a plămânilor acestei persoane, știind următoarele:

- numărul total de alveole din cei doi plămâni ai unei persoane sănătoase este de 300 de milioane; se consideră că alveolele sunt răspândite uniform la nivelul plămânilor;
- capacitatea pulmonară totală este de 3000 ml aer, iar volumul rezidual este de 3 ori mai miic.

d) Completaţi această problemă cu o altă cerinţă pe care o formulaţi voi, folosind informaţii ştiinţifice specifice biologiei; rezolvaţi cerinţa pe care aţi propus-o.

Scrieţi toate etapele rezolvării problemei.

SUBIECTUL al III-lea (30 de puncte)

1. **14 puncte**

Fotosinteza și respirația sunt două procese esențiale întâlnite în lumea vie.

a) Precizați care sunt gazelle implicate în ambele procese.

b) Numiți organitele citoplasmatice care constituie locul desfășurării celor două procese.

c) Evidențiați legătura dintre fotosinteză și respirație.

d) Construiţi patru enunţuri afirmative, câte două pentru fiecare conţinut, utilizând limbajul ştiinţific adecvat.

Folosiţi, în acest scop, informaţii referitoare la următoarele conţinuturi:

- Boli ale sistemului respirator
- Influența factorilor de mediu asupra fotosintezei.

2. **16 puncte**

Corpul animalelor este format din mai multe tipuri de țesuturi.

a) Enumerați tipurile de țesut conjunctiv semidur 3 puncte

b) Precizați alcătuirea structurii prin care țesutul nervos realizează conducerea informațiilor. 4 puncte

c) Alcătuiți un minieseu intitulat ***Țesuturi epiteliale***, folosind informația științifică adecvată. În acest scop, respectaţi următoarele etape:

- enumerarea a şase noţiuni specifice acestei teme;
- construirea, cu ajutorul acestora, a unui text coerent, format din maximum trei-patru fraze, folosind corect şi în corelaţie noţiunile enumerate.

Simulare Județeană-Examenul de bacalaureat, ianuarie 2023
Proba E. d)

BAREM DE EVALUARE ŞI DE NOTARE

Varianta 3

Filiera teoretică – profilul real;
Filiera tehnologică – profilurile: tehnic, resurse naturale şi protecţia mediului;
Filiera vocaţională – profilul militar.

- **Se punctează oricare altă modalitate de rezolvare corectă a cerinţelor.**
- **Nu se acordă punctaje intermediare, altele decât cele precizate explicit prin barem. Nu se acordă fracţiuni de punct.**
- **Se acordă 10 puncte din oficiu. Nota finală se calculează prin împărţirea la 10 a punctajului total acordat pentru lucrare.**

SUBIECTUL I **(30 de puncte)**

A **4 puncte**
Se acordă câte 2p. pentru fiecare noţiune corectă. 2 x 2p. = 4 puncte

B **6 puncte**
- două exemple de organite celulare cu membrană dublă; 2 x 1p. = 2 puncte
- câte un rol pentru fiecare organit celular 2 x 2p. = 4 puncte

C **10 puncte**
Se acordă câte 2p. pentru fiecare răspuns corect: 1a; 2a; 3c; 4c; 5d. 5 x 2p. = 10 puncte

D **10 puncte**
Se acordă câte 2p. pentru fiecare răspuns corect: 1F; 2A; 3F. 3 x 2p. = 6 puncte
Se acordă câte 2p. pentru modificarea corectă a fiecărei afirmaţii false. 2 x 2p. = 4 puncte

SUBIECTUL al II-lea **(30 de puncte)**

A **18 puncte**
a) Structura unui rinichi două caracteristici ale sângelui 2 x 1p. = 2 puncte
b) Componentele nefronilor
Corelarea elementelor anatomice ale nefronilor cu procesele specifice formării urinei 6 puncte
c)
- Calcularea cantității de sânge: 82,5 kg x 8% = 6,6 l sânge = 6600 ml sânge; 2 puncte
- 2 rinichi filtrează 110 x 2 = 220 ml/min; 2 puncte
- timpul necesar filtrării sângelui: 6600 ml x 220 = 30 min. 2 puncte

d) - formularea cerinței; 2 puncte
- rezolvarea cerinței 2 puncte

Notă
Se punctează oricare altă modalitate de rezolvare a problemei.
Pentru raţionamentul corect, neînsoţit de calcule, se acordă jumătate din punctajul repartizat rezolvării problemei.

B **12 puncte**

a) două simptome; 2 puncte
b) două caracteristici ale plămânilor; 2 puncte
c) Cei doi plămâni conțin 5 lobi.
X = 3 x 300/5 = 180 milioane alveole
VR = 3000/3 = 1000 ml aer
CPT = CV + VR
CV = CPT – VR = 3000 – 1000 = 2000 ml aer 4 x 1 = 4 puncte
d) formularea cerinței; 2 puncte
rezolvarea cerinței; 2 puncte

SUBIECTUL al III-lea (30 de puncte)

1. **14 puncte**

a) Cele două tipuri de gaze; 1 punct
b) Organitele citoplasmatice care constituie locul desfășurării celor două procese 1 punct
c) Evidențierea legăturii dintre fotosinteză și respirație. 4 puncte
d) construirea a patru enunțuri afirmative folosind, în acest scop, informații referitore la conținuturile indicate 4x2p.= 8 puncte

2. **16 puncte**

a) Enumerarea tipurilor de țesut conjunctiv semidur 3x1p.= 3 puncte
b) Precizarea structurii prin care țesutul nervos realizează conducerea informațiilor. 3 puncte
c) alcătuirea minieseului, folosindu-se informația științifică adecvată, respectându-se cerințele:
- pentru fiecare noțiune enumerată, specifică temei, se acordă câte 1p. 6x1p.= 6 puncte
- pentru coerența textului de maximum trei- patru fraze, în alcătuirea căruia fiecare noțiune este folosită corect, în corelație cu celelalte noțiuni, se acordă 4p. 4 puncte

Propunători:
- Popa Laura – ISJ Constanța
- Popescu Adriana – Colegiul Național ”Mircea cel Batrân”, Constanţa
- Bucovală Carmen – Liceul Teoretic ”Ovidius”, Constanţa
- Croitoru Marilena – Liceul Teoretic ”Decebal”, Constanța
- Cucoară Laura – Liceul cu Program Sportiv “Nicolae Rotaru”, Constanţa
- Luca Mihaela – Liceul cu Program Sportiv “Nicolae Rotaru”, Constanţa
- Acreței Virginia – Colegiul Național Pedagogic ”C-tin Brătescu”, Constanța
- Deancu Mihaela - Colegiul National Militar Alexandru Ioan Cuza, Constanța
- Sarchizian Iris - Școala Gimnazială nr. 38 ”D. Cantemir”, Constanța
- Neacșu Mariana - Colegiul Național ”Mihai Eminescu”, Constanța
- Gafar Sibel - Liceul Tehnologic, Topraisar

Simulare Județeană - Examenul de bacalaureat, ianuarie 2022
Proba E. d)
Anatomie şi fiziologie umană, genetică şi ecologie umană

Varianta 1

Filiera teoretică – profilul real;
Filiera tehnologică – profilurile: tehnic, resurse naturale şi protecţia mediului;
Filiera vocaţională – profilul militar.

- **Toate subiectele sunt obligatorii. Se acordă 10 puncte din oficiu.**
- **Timpul de lucru efectiv este de 3 ore.**

SUBIECTUL I (30 de puncte)

A **4 puncte**
Scrieţi, pe foaia de examen, noţiunile cu care trebuie să completaţi spaţiile libere din afirmaţia următoare, astfel încât aceasta să fie corectă.

Mixedemul, ... şi ..... sunt determinate de hiposecreția hormonală.

B **6 puncte**
Numiţi două tipuri de transformări ale alimentelor în tubul digestiv; asociaţi fiecare transformare cu segmentul tubului digestiv în care aceasta se poate realiza.

C **10 puncte**
Scrieţi, pe foaia de examen, litera corespunzătoare răspunsului corect. Este corectă o singură variantă de răspuns.

1. Tiroida este localizată în:
a) cavitatea abdominală
b) cutia craniană
c) regiunea pelviană
d) regiunea gâtului

2. ARN-ul mesager:
a) este format din două catene polinucleotidice
b) are aspectul unei frunze de trifoi
c) copiază informaţia genetică dintr-o catenă de ADN
d) se replică după modelul semiconservativ

3. Este rol al sistemului osos:
a) de contracție izotonică
b) de pârghie
c) de contracție izometrică
d) de creștere în grosime

4. Produsii finali ai digestiei proteinelor sunt:
a) acizii grași
b) aminoacizii
c) glicerina
d) monozaharidele

5. Artera pulmonară:
a) aprovizionează plămânii cu sânge oxigenat
b) primeşte sânge oxigenat din ventriculul stâng al inimii
c) se deschide în atriul drept al inimii
d) transportă sânge cu dioxid de carbon

D **10 puncte**
Citiţi, cu atenţie, afirmaţiile următoare. Dacă apreciaţi că afirmaţia este adevărată, scrieţi, pe foaia de examen, în dreptul cifrei corespunzătoare afirmaţiei, litera A. Dacă apreciaţi că afirmaţia este falsă, scrieţi, pe foaia de examen, în dreptul cifrei corespunzătoare afirmaţiei, litera F şi modificaţi parţial afirmaţia pentru ca aceasta să devină adevărată. Nu se acceptă folosirea negaţiei.

1.Analizatorul acustico-vestibular informează creierul despre poziţia corpului în spaţiu.
2. Enzimele glicolitice ale sucului intestinal descompun glicerolul.
3. Denaturarea reprezintă capacitatea catenelor complementare ale ADN de a reface dublul helix.

SUBIECTUL al II-lea (30 de puncte)

A 18 puncte

Sinteza proteinelor reprezintă una din cele mai importante funcții ale materialului genetic al organismelor.

a) Precizați o asemănare și o deosebire între cele două etape ale sintezei proteice.

b) Sinteza unei proteine osoase se realizează pe baza informaţiei unui fragment de ADN bicatenar alcătuit din 2274 nucleotide, dintre care 316 conţin citozină. Stabiliţi următoarele:

- numărul nucleotidelor cu adenină conţinute de fragmentul de ADN bicatenar (scrieţi toate etapele necesare rezolvării acestei cerinţe);
- numărul legăturilor duble şi al legăturilor triple din fragmentul macromoleculei de ADN bicatenar;
- secvenţa de nucleotide din catena de ADN 5'-3' complementară, ştiind că, pe catena 3'-5', secvenţa de nucleotide este următoarea: CATCAGACG.

c) Completaţi problema de la punctul b) cu o altă cerinţă pe care o formulaţi voi, folosind informaţii ştiinţifice specifice biologiei; rezolvaţi cerinţa pe care aţi propus-o.

B 12 puncte

În secţia de transplant hepatic a unui spital, trei pacienţi sunt supuşi unor intervenţii chirurgicale. Aceşti pacienţi au nevoie de transfuzie cu o cantitate mică de sânge. Grupele sanguine ale celor trei pacienţi sunt: AB, O, B. La spital s-au prezentat rude ale celor trei pacienţi, în vederea donării de sânge. Grupele sanguine ale acestora sunt: O, A, B, AB.

Precizaţi următoarele:

a) grupa/grupele sanguine ale donatorilor comuni pentru cei trei pacienţi; motivaţi răspunsul dat;

b) aglutinogenul/antigenul şi aglutinina/anticorpul caracteristice grupei sanguine B;

c) consecinţa în cazul transfuziei cu sânge provenit de la un donator incompatibil din punctul de vedere al sistemului AOB.

d) Completaţi această problemă cu o altă cerinţă pe care o formulaţi voi; rezolvaţi cerinţa pe care aţi propus-o.

SUBIECTUL al III-lea (30 de puncte)

1. 14 puncte

Diabetul insipid este o boală endocrină.

a) Prezentaţi trei manifestări caracteristice bolii.

b) Scrieţi un argument în favoarea afirmaţiei următoare: "Hipotalamusul este responsabil pentru declanșarea diabetului insipid".

c) Construiţi patru enunţuri afirmative, câte două pentru fiecare conţinut, utilizând limbajul ştiinţific adecvat. Folosiţi, în acest scop, informaţii referitoare la următoarele conţinuturi:

- Diabet
- Hormoni nonglandulotropi

2. 16 puncte

Transcripția și translația sunt etape ale sintezei proteice.

a) Definiți transcripția și translația.

b) Scrieţi un argument în favoarea afirmaţiei următoare: "La eucariote, între transcripție și translație există o relație de interdependență".

c) Alcătuiţi un minieseu intitulat „Codul genetic", folosind informaţia ştiinţifică adecvată.

În acest scop, respectaţi următoarele etape:

- enumerarea a şase noţiuni specifice acestei teme;
- construirea, cu ajutorul acestora, a unui text coerent, format din maximum trei-patru fraze, folosind corect şi în corelaţie noţiunile enumerate.

Simulare Județeană - Examenul de bacalaureat, ianuarie 2023
Proba E. d)

Anatomie şi fiziologie umană, genetică şi ecologie umană

BAREM DE EVALUARE ŞI DE NOTARE

Varianta 1

Filiera teoretică – profilul real;
Filiera tehnologică – profilurile: tehnic, resurse naturale şi protecţia mediului;
Filiera vocaţională – profilul militar.

• Se punctează oricare alte modalităţi de rezolvare corectă a cerinţelor.
• Nu se acordă punctaje intermediare, altele decât cele precizate explicit prin barem. Nu se acordă fracţiuni de punct.
• Se acordă 10 puncte din oficiu. Nota finală se calculează prin împărţirea la 10 a punctajului total acordat pentru lucrare.

SUBIECTUL I (30 de puncte)

A **4 puncte**

Se acordă câte 2p. pentru fiecare noţiune corectă: nanism hipofizar, mixedem, nanism tiroidian, diabet zaharat. 2 x 2p.= 4 puncte

B **6 puncte**

- numirea a două tipuri de transformări; 2 x 1p.= 2 puncte
- asocierea fiecărei transformări cu segmentul tubului digestiv în care se poate realiza. 2 x 2p.= 4 puncte

C **10 puncte**

Se acordă câte 2p. pentru fiecare răspuns corect: 1d; 2c; 3b; 4b; 5d. 5 x 2p.= 10 puncte

D **10 puncte**

Se acordă câte 2p. pentru fiecare răspuns corect: 1A; 2F; 3F. 3 x 2p.= 6 puncte
Se acordă câte 2p. pentru modificarea corectă a fiecărei afirmaţii false. 2 x 2p.= 4 puncte

SUBIECTUL al II -lea (30 de puncte)

A **18 puncte**

a) numirea unei asemănări și unei deosebiri; 2 x 2p.= 4 puncte

b) numărul de nucleotide cu adenină conţinute de fragmentul de ADN bicatenar - etapele rezolvării

stabilirea numărului de nucleotide care conţin guanină (316); 1 punct
- stabilirea numărului de nucleotide care conţin citozină + guanină (632); 1 punct
- stabilirea numărului de nucleotide care conţin adenină + timină (1642); 1 punct
- stabilirea numărului de nucleotide care conţin adenină (821); 1 punct
- numărul legăturilor duble din fragmentul de ADN bicatenar (821); 2 puncte

- numărul legăturilor triple din fragmentul de ADN bicatenar (316); 2 puncte
- secvenţa de nucleotide din catena de ADN 5'-3' complementară: GTAGTCTGC. 2 puncte

Notă: Pentru raţionamentul corect, neînsoţit de calcule, se acordă jumătate din punctajul repartizat etapelor calculării numărului de nucleotide cu adenină.

c) - formularea cerinţei; 2 puncte
- rezolvarea cerinţei. 2 puncte

B **12 puncte**

a) grupa de sânge a donatorului comun pentru cei trei pacienți (O); 2 puncte
- motivarea răspunsului dat; 2 puncte

b) antigenul/aglutinogenul și anticorpul/aglutinina din sângele pacienților cu grupa de sânge B; 2 x 1p.= 2 puncte

c) consecinţa în cazul transfuziei cu sânge provenit de la un donator incompatibil din punctul de vedere al sistemului AOB; 2 puncte

d) formularea cerinţei; 2 puncte
- rezolvarea cerinţei. 2 puncte

SUBIECTUL al III-lea (30 de puncte)

1. **14 puncte**

a) precizarea a trei manifestări caracteristice bolii; 3 x 1p.= 3 puncte

b) explicarea corectă; 3 puncte

c) construirea a patru enunţuri afirmative, utilizând limbajul ştiinţific adecvat, folosind, în acest scop, informaţii referitoare la conţinuturile indicate. 4 x 2p. = 8 puncte

2. **16 puncte**

a) definirea corectă a noțiunilor; 4x1p.=4 puncte

b) scrierea unui argument; 2 puncte

c) alcătuirea minieseului, folosindu-se informaţia ştiinţifică adecvată, respectându-se cerinţele:
- pentru fiecare noţiune enumerată, specifică temei, se acordă câte 1p 6 x 1p.= 6 puncte
- pentru coerenţa textului, în alcătuirea căruia fiecare noţiune este folosită corect, în corelaţie cu celelalte noţiuni, se acordă 2 p. 2 puncte
- pentru respectarea lungimii textului - maxim trei-patru fraze - se acordă 2 p. 2 puncte

Propunători:

- Popa Laura – ISJ Constanța
- Popescu Adriana – Colegiul Național "Mircea cel Batrân", Constanţa
- Bucovală Carmen – Liceul Teoretic "Ovidius", Constanţa
- Croitoru Marilena– Liceul Teoretic "Decebal", Constanța
- Neacșu Mariana - Colegiul Național "Mihai Eminescu", Constanța
- Dicianu Daniela - Liceul Teoretic "G.Calinescu", Constanța
- Cucoară Laura – Liceul cu Program Sportiv "Nicolae Rotaru", Constanţa
- Luca Mihaela – Liceul cu Program Sportiv "Nicolae Rotaru", Constanţa
- Giurcă Adina – Liceul Teoretic "Callatis", Mangalia
- Deancu Mihaela - Colegiul National Militar Alexandru Ioan Cuza, Constanța
- Gafar Sibel - Liceul Tehnologic, Topraisar

Simulare Județeană-Examenul de bacalaureat, ianuarie 2023
Proba E. d)
Anatomie şi fiziologie umană, genetică şi ecologie umană

Varianta 2

Filiera teoretică – profilul real;
Filiera tehnologică – profilurile: tehnic, resurse naturale şi protecţia mediului;
Filiera vocaţională – profilul militar.

- **Toate subiectele sunt obligatorii. Se acordă 10 puncte din oficiu.**
- **Timpul de lucru efectiv este de 3 ore.**

SUBIECTUL I (30 de puncte)

A **4 puncte**

Scrieţi, pe foaia de examen, noţiunile cu care trebuie să completaţi spaţiile libere din afirmaţia următoare, astfel încât aceasta să fie corectă.

Digestia intestinală are loc sub acțiunea substanțelor din: bilă, sucul..... și sucul..... .

B **6 puncte**

Numiţi două cavități ale inimii și asociați-le cu tipul de sânge pe care-l conține fiecare.

C **10 puncte**

Scrieţi, pe foaia de examen, litera corespunzătoare răspunsului corect. Este corectă o singură variantă de răspuns.

1. Ficatul și pancreasul se aseamănă prin următoarea caracteristică:
a) sunt organe localizate în cavitatea toracică;
b) secretă sucuri digestive care conțin enzime;
c) sunt componente ale tubului digestiv;
d) participă la digestia intestinală a alimentelor .

2. Dereglarea activității secretorii a tiroidei poate determina:
a) acromegalia;
b) gigantismul;
c) boala Basedow-Graves;;
d) nefrita.

3. Sternocleidomastoidienii sunt mușchi scheletici care aparțin:
a) capului;
b) gâtului;
c) toracelui;
d) abdomenului.

4. Miopia:
a) este un defect de vedere caracteristic doar vârstnicilor
b) se corectează purtând lentile divergente
c) presupune formarea imaginilor în spatele retinei
d) se corectează îndepărtând obiectele de ochi

5. Creșterea un lungime a oaselor:
a) se realizează prin periost
b) este redusă in gigantism
c) se realizează prin cartilajul de creștere diafizo-epifizar
d) este excesivă în nanism

D **10 puncte**

Citiţi, cu atenţie, afirmaţiile următoare. Dacă apreciaţi că afirmaţia este adevărată, scrieţi, pe foaia de examen, în dreptul cifrei corespunzătoare afirmaţiei, litera A. Dacă apreciaţi că afirmaţia este falsă, scrieţi, pe foaia de examen, în dreptul cifrei corespunzătoare afirmaţiei, litera F

şi modificaţi parţial afirmaţia pentru ca aceasta să devină adevărată. Nu se acceptă folosirea negaţiei.
1. Amilaza salivară descompune proteinele până la aminoacizi.
2. Contracția izometrică se caracterizează prin modificarea lungimii mușchiului.
3. Din punct de vedere funcțional sistemul nervos se împarte în sistem nervos vegetativ și sistem nervos somatic.

SUBIECTUL al II-lea (30 de puncte)

A 18 puncte

Nucleotidele sunt complexe chimice care constituie acizii nucleici: ADN şi tipurile de ARN.
a) Precizați o asemănare şi o deosebire între modul de organizare a materialului genetic la procariote comparativ cu eucariotele.
b) Un fragment de ADN bicatenar, alcătuit din 6000 nucleotide, dintre care 200 conţin adenină, stochează informaţia genetică necesară pentru sinteza unei proteine musculare.
- calculaţi numărul nucleotidelor cu citozină conţinute de fragmentul de ADN bicatenar (scrieţi toate etapele necesare rezolvării acestei cerinţe).
- scrieţi, pe foaia de examen, numărul legăturilor duble şi al legăturilor triple din fragmentul macromoleculei de ADN bicatenar;
- scrieţi, pe foaia de examen, secvenţa de nucleotide din catena de ARNm care transcrie o catenă de ADN cu următoarea secvenţa de nucleotide: AGACGT.
c) Folosind informaţii ştiinţifice specifice biologiei formulaţi o cerinţă cu care să completaţi problema de la punctul b); rezolvaţi, pe foaia de examen, cerinţa pe care aţi propus-o.

B 12 puncte

Doi pacienți cu sânge Rh negativ, au nevoie de transfuzii cu o cantitate mică de sânge. Știind că pe suprafața hematiilor unuia dintre pacienți se află antigenul B și că în plasma sanguină a celuilalt pacient se află aglutininele alfa și beta, stabiliți următoarele:
a) Grupele de sânge ale celor doi pacienți;
b) Posibilii donatori pentru fiecare dintre cei doi pacienți, luând în considerare sistemele AB0 și Rh;
c) Consecința transfuziei cu sânge incompatibil în sistemul Rh.
d) Completaţi această problemă cu o altă cerinţă pe care o formulaţi voi; rezolvaţi cerinţa pe care aţi propus-o.

SUBIECTUL al III-lea (30 de puncte)

1. 14 puncte

Sistemul circulator asigură realizarea mai multor roluri ale organismului.
a) Enumerați trei tipuri de vase de sânge;
b) Scrieţi un argument în favoarea afirmaţiei următoare: „În timpul efortului fizic se produc modificări funcționale la nivel cardio-vascular”
c) Construiţi patru enunţuri afirmative, câte două pentru fiecare conţinut, utilizând limbajul ştiinţific adecvat. Folosiţi, în acest scop, informaţii referitoare la următoarele conţinuturi:
- Proprietățile miocardului
- Patologii cardio-vasculare.

2. 16 puncte

Funcțiile de nutriție sunt implicate în creșterea și dezvoltarea organismului.
a) Precizaţi trei enzime ale sucului pancreatic;
b) Explicați afirmaţia următoare: ”*Absorbția este favorizată la nivelul intestinului subțire*”.
c) Alcătuiţi un minieseu intitulat „Digestia gastrică”, folosind informaţia ştiinţifică adecvată.
În acest scop, respectaţi următoarele etape:
- enumerarea a şase noţiuni specifice acestei teme;
- construirea, cu ajutorul acestora, a unui text coerent, format din maximum trei-patru fraze, folosind corect şi în corelaţie noţiunile enumerate.

Simulare Județeană-Examenul de bacalaureat, ianuarie 2023
Proba E. d)

Anatomie şi fiziologie umană, genetică şi ecologie umană

BAREM DE EVALUARE ŞI DE NOTARE

Varianta 2

Filiera teoretică – profilul real;
Filiera tehnologică – profilurile: tehnic, resurse naturale şi protecţia mediului;
Filiera vocaţională – profilul militar.

• Se punctează oricare alte modalităţi de rezolvare corectă a cerinţelor.
• Nu se acordă punctaje intermediare, altele decât cele precizate explicit prin barem. Nu se acordă fracţiuni de punct.
• Se acordă 10 puncte din oficiu. Nota finală se calculează prin împărţirea la 10 a punctajului total acordat pentru lucrare.

SUBIECTUL I (30 de puncte)

A
4 puncte
Se acordă câte 2p. pentru fiecare noţiune corectă. 2 x 2p.= 4 puncte

B
6 puncte
- numirea a două cavități ale inimii; 2 x 1p.= 2 puncte
- un tip de sânge asociat fiecărei cavități; 2 x 2p.= 4 puncte

C
10 puncte
Se acordă câte 2p. pentru fiecare răspuns corect: 1d; 2c; 3b; 4b; 5c. 5 x 2p.= 10puncte

D
10 puncte
Se acordă câte 2p. pentru fiecare răspuns corect: 1F; 2F; 3A. 3 x 2p.= 6 puncte
Se acordă câte 2p. pentru modificarea corectă a fiecărei afirmaţii false. 2 x 2p.= 4 puncte

SUBIECTUL al II -lea (30 de puncte)

A
18 puncte
a) numirea unei asemănări și a unei deosebiri;
2 x 2p.= 4 puncte
b) numărul de nucleotide cu citozină conţinute de fragmentul de ADN bicatenar - etapele rezolvării
stabilirea numărului de nucleotide care conţin timină (200); 1 punct
- stabilirea numărului de nucleotide care conţin adenină + timină (400); 1 punct
- stabilirea numărului de nucleotide care conţin citozină + guanină (5600); 1 punct
- stabilirea numărului de nucleotide care conţin citozină (2800); 1 punct
- numărul legăturilor duble din fragmentul de ADN bicatenar (200); 2 puncte
- numărul legăturilor triple din fragmentul de ADN bicatenar (2800); 2 puncte
- secvenţa de nucleotide din catena de ADN 5'-3' complementară: UCUGCA. 2 puncte

Notă: Pentru raţionamentul corect, neînsoţit de calcule, se acordă jumătate din punctajul repartizat etapelor calculării numărului de nucleotide cu citozină.

c) - formularea cerinţei; 2 puncte

- rezolvarea cerinţei. 2 puncte

B **12 puncte**

a) grupele de sânge ale pacienților B și 0; 2 x 1p.= 2 puncte

b) pentru pacientul cu grupa B -donatori posibili 0 Rh negativ și B Rh negativ;
pentru pacientul cu grupa 0 - donator posibil 0 Rh negativ:
3 x 1p = 3 puncte

c) explicația corectă; 3 puncte

d) formularea cerinţei; 2 puncte

- rezolvarea cerinţei. 2 puncte

SUBIECTUL al III-lea (30 de puncte)

1. **14 puncte**

a) precizarea a trei tipuri de vase; 3 x 1p.= 3 puncte

b) argument corect; 3 puncte

c) construirea a patru enunţuri afirmative, utilizând limbajul ştiinţific adecvat, folosind, în acest scop, informaţii referitoare la conţinuturile indicate. 4 x 2p. = 8 puncte

2. **16 puncte**

a) numirea celor trei enzime ale sucului pancreatic 3x 1p.= 3 puncte

b) explicația corectă; 3 puncte

c) alcătuirea minieseului, folosindu-se informaţia ştiinţifică adecvată, respectându-se cerinţele:

- pentru fiecare noţiune enumerată, specifică temei, se acordă câte 1p 6 x 1p.= 6 puncte
- pentru coerenţa textului, pentru alcătuirea textului din maximum trei-patru fraze, folosind corect și în corelaţie noţiunile enumerate, se acordă: 2 x 2p.= 4 puncte

Propunători:

- Popa Laura – ISJ Constanța
- Popescu Adriana – Colegiul Național ”Mircea cel Batrân”, Constanţa
- Bucovală Carmen – Liceul Teoretic ”Ovidius”, Constanţa
- Croitoru Marilena– Liceul Teoretic ”Decebal”, Constanța
- Neacșu Mariana - Colegiul Național ”Mihai Eminescu”, Constanța
- Dicianu Daniela - Liceul Teoretic ”G.Calinescu”, Constanța
- Cucoară Laura – Liceul cu Program Sportiv “Nicolae Rotaru”, Constanţa
- Luca Mihaela – Liceul cu Program Sportiv “Nicolae Rotaru”, Constanţa
- Giurcă Adina – Liceul Teoretic ”Callatis”, Mangalia
- Deancu Mihaela - Colegiul National Militar Alexandru Ioan Cuza, Constanța
- Gafar Sibel - Liceul Tehnologic, Topraisar

Simulare Județeană-Examenul de bacalaureat, ianuarie 2023
Proba E. d)
Anatomie şi fiziologie umană, genetică şi ecologie umană

Varianta 3

Filiera teoretică – profilul real;
Filiera tehnologică – profilurile: tehnic, resurse naturale şi protecţia mediului;
Filiera vocaţională – profilul militar.

- **Toate subiectele sunt obligatorii. Se acordă 10 puncte din oficiu.**
- **Timpul de lucru efectiv este de 3 ore.**

SUBIECTUL I (30 de puncte)

A **4 puncte**

Scrieţi, pe foaia de examen, noţiunile cu care trebuie să completaţi spaţiile libere din afirmaţia următoare, astfel încât aceasta să fie corectă.

Frontalul și..... sunt oase ale ..... .

B **6 puncte**

Numiţi două vase de sânge care aparţin circulaţiei mici a sângelui. Asociaţi fiecare vas de sânge numit cu tipul de sânge transportat**.**

C **10 puncte**

Scrieţi, pe foaia de examen, litera corespunzătoare răspunsului corect. Este corectă o singură variantă de răspuns.

1. Receptorii vestibulari sunt localizați în:
a) urechea medie
b) urechea internă
c) urechea externă
d) segmentul central al analizatorului

2. Reprezină componentă a sistemului nervos periferic:
a) măduva spinării
b) cerebelul
c) nervii cranieni
d) bulbul rahidian

3. Este o afecțiune determinată de hiposecreție:
a) gigantismul
b) mixedemul
c) acromegalia
d) gușa exoftalmică

4. Secreția digestivă din a cărei compoziție chimică lipsesc enzimele este:
a) bila
b) saliva
c) sucul gastric
d) sucul pancreatic

5. Sângele oxigenat din ventriculul stâng al inimii este pompat în:
a) artera aortă
b) artera pulmonară

c) venele cave
d) venele pulmonare

D **10 puncte**

Citiţi, cu atenţie, afirmaţiile următoare. Dacă apreciaţi că afirmaţia este adevărată, scrieţi, pe foaia de examen, în dreptul cifrei corespunzătoare afirmaţiei, litera A. Dacă apreciaţi că afirmaţia este falsă, scrieţi, pe foaia de examen, în dreptul cifrei corespunzătoare afirmaţiei, litera F şi modificaţi parţial afirmaţia pentru ca aceasta să devină adevărată. Nu se acceptă folosirea negaţiei.

1. Pepsina face parte din compoziția chimică a sucului pancreatic.

2. Senzația vizuală se formează la nivelul segmentului intermediar al analizatorului vizual.

3. ARN-ul mesager precursor conţine atât exoni, cât şi introni.

SUBIECTUL al II-lea **(30 de puncte)**

A **18 puncte**

ADN-ul şi ARN-ul sunt substanțe polinucleotidice.

a) Precizaţi o asemănare și o deosebire în ceea ce privește organizarea materialului genetic la procariote și respectiv, eucariote.

b) Sinteza unei proteine se realizează pe baza informaţiei unui fragment de ADN bicatenar alcătuit din 830 nucleotide, dintre care 243 conţin timină. Stabiliţi următoarele:

- numărul nucleotidelor cu guanină conţinute de fragmentul de ADN bicatenar (scrieţi toate etapele necesare rezolvării acestei cerinţe);
- numărul legăturilor duble şi al legăturilor triple din fragmentul de ADN bicatenar.
- secvenţa de nucleotide din catena de ADN 5'-3' complementară, ştiind că, pe catena 3'-5', secvenţa de nucleotide este următoarea: CTACAG;

c) Completaţi problema de la punctul b) cu o altă cerinţă pe care o formulaţi voi, folosind informaţii ştiinţifice specifice biologiei; rezolvaţi cerinţa pe care aţi propus-o.

B **12 puncte**

În sala de operații a unui spital, doi pacienți sunt supuși unei intervenţii chirurgicale. Aceștia au nevoie de transfuzie cu o cantitate mică de sânge. Ţinând cont de faptul că un pacient are în plasma sanguină doar aglutinina/anticorpul β, iar celălalt pacient are în plasma sanguină doar aglutinina/anticorpul α precizaţi următoarele:

a) grupa de sânge a fiecărui pacient;

b) un exemplu de grupă de sânge a unui potenţial donator, comun pentru cei doi pacienți; motivaţi răspunsul dat;

c) consecinţa în cazul transfuziei cu sânge provenit de la un donator incompatibil din punctul de vedere al sistemului AOB.

d) Completaţi această problemă cu o altă cerinţă pe care o formulaţi voi, folosind informaţii ştiinţifice specifice biologiei; rezolvaţi cerinţa pe care aţi propus-o.

SUBIECTUL al III-lea (30 de puncte)

1. 14 puncte

Absorbția intestinală asigură necesarul de nutrimente pentru organism.

a) Enumerați două mecanisme ale absorbției intestinale.

b) Caracterizaţi o afecţiune a sistemului digestiv, precizând: denumirea bolii, o cauză, o manifestare, un mod de prevenire sau de combatere.

c) Construiţi patru enunţuri afirmative, câte două pentru fiecare conţinut, utilizând limbajul ştiinţific adecvat.

Folosiţi, în acest scop, informaţii referitoare la următoarele conţinuturi:

- Vilozități intestinale.
- Absorbția vitaminelor

2. 16 puncte

Activitatea cardiacă asigură circulația sângelui în organism.

a) Precizați o asemănare și deosebire între artera aortă și artera pulmonară

b) Explicați afirmația următoare: "Sângele circulă în inimă într-un singur sens".

c) Alcătuiţi un minieseu intitulat “Circulația sistemică”, folosind informaţia ştiinţifică adecvată.

În acest scop, respectaţi următoarele etape:

- enumerarea a şase noţiuni specifice acestei teme;
- construirea cu ajutorul acestora, a unui text coerent, format din maximum trei-patru fraze, folosind corect şi în corelaţie noţiunile enumerate.

Simulare Județeană-Examenul de bacalaureat, ianuarie 2023
Proba E. d)

Anatomie şi fiziologie umană, genetică şi ecologie umană

BAREM DE EVALUARE ŞI DE NOTARE

Varianta 3

Filiera teoretică – profilul real;
Filiera tehnologică – profilurile: tehnic, resurse naturale şi protecţia mediului;
Filiera vocaţională – profilul militar.

• Se punctează oricare alte modalităţi de rezolvare corectă a cerinţelor.
• Nu se acordă punctaje intermediare, altele decât cele precizate explicit prin barem. Nu se acordă fracţiuni de punct.
• Se acordă 10 puncte din oficiu. Nota finală se calculează prin împărţirea la 10 a punctajului total acordat pentru lucrare.

SUBIECTUL I (30 de puncte)

A **4 puncte**
Se acordă câte 2p. pentru fiecare noţiune corectă. 2 x 2p.= 4 puncte

B **6 puncte**
- numirea a două vase se sânge ce aparțin circulației mici; 2 x 1p.= 2 puncte
- numirea tipului de sânge transportat de către fiecare vas. 2 x 2p.= 4 puncte

C **10 puncte**
Se acordă câte 2p. pentru fiecare răspuns corect: 1b; 2c; 3b; 4a; 5a. 5 x 2p.= 10 puncte

D **10 puncte**
Se acordă câte 2p. pentru fiecare răspuns corect: 1F; 2F; 3A. 3 x 2p.= 6 puncte
Se acordă câte 2p. pentru modificarea corectă a fiecărei afirmaţii false. 2 x 2p.= 4 puncte

SUBIECTUL al II -lea (30 de puncte)

A **18 puncte**
a) precizarea unei asemănări; 2 puncte
precizarea unei deosebiri; 2 puncte
b) numărul de nucleotide cu guanină conţinute de fragmentul de ADN bicatenar - etapele rezolvării:
- stabilirea numărului de nucleotide care conţin adenină (243); 1 punct
- stabilirea numărului de nucleotide care conţin adenină + timină (486); 1 punct
- stabilirea numărului de nucleotide care conţin citozină + guanină (344); 1 punct
- stabilirea numărului de nucleotide care conţin guanină (172); 1 punct
- numărul legăturilor duble din fragmentul de ADN bicatenar (243); 2 puncte
- numărul legăturilor triple din fragmentul de ADN bicatenar (172); 2 puncte
- secvenţa de nucleotide din catena de ADN 5'-3' complementară: GATGTC. 2 puncte

Notă: Pentru raţionamentul corect, neînsoţit de calcule, se acordă jumătate din punctajul repartizat etapelor calculării numărului de nucleotide cu guanină.

c) - formularea cerinţei; 2 puncte
- rezolvarea cerinţei. 2 puncte

B **12 puncte**

a) grupa de sânge a pacientului cu aglutinina β - A; 1 punct
grupa de sânge a pacientului cu aglutinina α - B; 1 punct
b) grupa sanguină a unui potențial donator - (O); 1 punct
- motivarea răspunsului dat; 2 puncte
c) consecinţa în cazul transfuziei cu sânge provenit de la un donator incompatibil din punctul de vedere al sistemului AOB; 3 puncte
d) formularea cerinţei; 2 puncte
- rezolvarea cerinţei. 2 puncte

SUBIECTUL al III-lea (30 de puncte)

1. **14 puncte**

a) enumerarea a două mecanisme; 2 x 1p = 2 puncte
b) precizarea - denumirea bolii; 1 punct
- cauza bolii 1 punct
- manifestare a bolii 1 punct
- mod de prevenire/combatere a bolii 1 punct
c) construirea a patru enunţuri afirmative, utilizând limbajul ştiinţific adecvat, folosind, în acest scop, informaţii referitoare la conţinuturile indicate. 4 x 2p. = 8 puncte

2. **16 puncte**

a) precizarea unei asemănări; 2 puncte
precizarea unei deosebiri; 2 puncte
b) explicația corectă; 2 puncte
c) alcătuirea minieseului, folosindu-se informaţia ştiinţifică adecvată, respectându-se cerinţele:
- pentru fiecare noţiune enumerată, specifică temei, se acordă câte 1p 6 x 1p.= 6 puncte
- pentru coerenţa textului, în alcătuirea căruia fiecare noțiune este folosită corect, în corelație cu celelalte noțiuni, se acordă 2p 2 puncte
- pentru respectarea lungimii textului - maximum trei-patru fraze - se acordă 2p 2 puncte

Propunători:

- Popa Laura – ISJ Constanța
- Popescu Adriana – Colegiul Național ”Mircea cel Batrân”, Constanţa
- Bucovală Carmen – Liceul Teoretic ”Ovidius”, Constanţa
- Croitoru Marilena– Liceul Teoretic ”Decebal”, Constanța
- Neacșu Mariana - Colegiul Național ”Mihai Eminescu”, Constanța
- Dicianu Daniela - Liceul Teoretic ”G.Calinescu”, Constanța
- Cucoară Laura – Liceul cu Program Sportiv “Nicolae Rotaru”, Constanţa
- Luca Mihaela – Liceul cu Program Sportiv “Nicolae Rotaru”, Constanţa
- Giurcă Adina – Liceul Teoretic ”Callatis”, Mangalia
- Deancu Mihaela - Colegiul National Militar Alexandru Ioan Cuza, Constanța
- Gafar Sibel - Liceul Tehnologic, Topraisar

Inspectoratul Școlar Județean Constanța
Simulare județeană - Examenul de bacalaureat național, Ianuarie 2023
Proba E. d)
Chimie anorganică

Varianta 1

•Toate subiectele sunt obligatorii. Se acordă zece puncte din oficiu.
•Timpul de lucru efectiv este de trei ore.

SUBIECTUL I (40 de puncte)

Subiectul A.

Itemii de la 1 la 10 se referă la specii chimice, ale căror formule chimice notate cu litere de la (A) la (F), sunt prezentate mai jos:

(A) H_2O **(B) Cl_2** **(C) NH_3**
(D) NaOH **(E) O_2** **(F) KF**

Pentru fiecare item, notaţi pe foaia de examen numărul de ordine al itemului însoţit de litera corespunzătoare răspunsului corect. Fiecare item are un singur răspuns corect.

1.Substanţa (B) reacţionează cu Fe rezultând:
a.$FeCl_2$; c.$FeCl_3$;
b.nu reacţionează; d.Fe_2Cl.

2.În 3,4 grame din substanţa (C) se găsesc :
a.$2N_A$ molecule; c.$0,1N_A$ molecule;
b.$0,6N_A$ molecule; d.$0,6N_A$ atomi H.

3.Substanţa (A) are punctul de fierbere ridicat datorită:
a.forţelor de dispersie; c.legăturilor covalente;
b.legăturilor de hidrogen; d.alte cauze.

4.Soluţia substanţei (D), în prezenţa fenolftaleinei, se colorează în:
a.galben; c.violet;
b.incolor; d.roşu-carmin.

5.Substanţa (F) se dizolvă în:
a.solvenţi polari; c.în tetraclorură decarbon;
b.solvenţi nepolari; d.nu se dizolvă în niciun solvent.

6. Acidul conjugat al substanţei (C) este:
a.ionul hidroxid; c.ionul hidroniu;
b.ionul de amoniu; d.hidroxid de amoniu.

7.Soluţia substanţei (D) de concentraţie 10^{-2} are pH-ul egal cu:
a.2; c.12;
b.7; d.10^{-2}.

8.Temperatura la care se găsesc 20 de moli din substanţa (E) închişi într-o butelie cu volumul de 164 litri, la presiunea de 1,5atm este:
a.400K; c.423K;
b.150K; d.700K.

9.Elementul cu caracter metalic care intră în compoziţia substanţei (D) se găseşte în Tabelul periodic în:
a.grupa 1(I A), perioada 3; c.grupa 16(VI a), perioada 2;
b.grupa 13(III A),, perioada 3; d.grupa 1(I A),, perioada 2.

10. Substanţa (F) este o substanţă care:
a.nu este casantă; c.nu conduce curentul electric în stare solidă;
b.nu conduce curentul electric în soluţie; d.nu conduce curentul electric în topitură.

30 de puncte

Subiectul B

Citiţi următoarele enunţuri. Dacă apreciaţi că enunţul este adevărat scrieţi, pe foaia de examen, numărul de ordine al enunţului şi litera A. Dacă apreciaţi că enunţul este fals scrieţi, pe foaia de examen, numărul de ordine al enunţului şi litera F.

1.Energia straturilor este cu atât mai mică cu cât acestea sunt mai apropiate de nucleu.
2.În soluţii acide, pH-ul are valoarea numerică mai mare decât 7.
3.Un mol de hidrogen conţine 6,022 10^{23} molecule.
4.Elementelor din grupa 2(II A), a Tabelului periodic le este caracteristic caracterul nemetalic.
5.Într-un element galvanic, anodul este electrodul unde are loc oxidarea. ***10 puncte***

SUBIECTUL al II-lea (25 de puncte)

Subiectul C

1.a. Scrieţi configuraţia electronică a atomului elementului E care are în învelişul electronic 9 electroni situaţi în orbitali de tip p şi precizaţi numărul atomic.
b.Notaţi poziţia în tabelul periodic(grupa şi perioada) a elementului E. ***4 puncte***
2. Atomii unui element chimic formeză anioni divalenţi care au 36 de electroni în învelişul electronic. Nucleul acestui atom conţine 45 de neutroni. Să se determine numărul de masă al elementului chimic respectiv.
2 puncte
3.a.Modelaţi formarea legăturii chimice în molecula de azot, utilizând simbolul elementului chimic şi punctele pentru reprezentarea electronilor.
b.Notaţi numărul electronilor de valenţă ai atomului de azot. ***3 puncte***
4.a. Modelaţi procesul de ionizare al elementului chimic care are numărul atomic egal cu 12.
b.Notaţi caracterul electrochimic al acestui element. ***3 puncte***
5.Se diluează cu apă un volum de 200ml soluţie de hidroxid de potasiu de concentraţie 1M şi se obţin 400g soluţie. Calculaţi concentraţia procentuală masică a soluţiei rezultate. ***3 puncte***

Subiectul D

1.Cuprul reacţionează cu o soluţie de acid azotic.Ecuaţia reacţiei chimice care are loc este:

$$...Cu + ...HNO_3 \rightarrow ...Cu(NO_3)_2 + ...NO + ...H_2O$$

a.Scrieţi ecuaţia procesului de oxidare, respectiv de reducere,care au loc în această reacţie.
b.Notaţi rolul acidului azotic(agent oxidant/agent reducător). ***3 puncte***
2.Notaţi coeficienţii stoechiometrici ai ecuaţiei reacţiei de la punctul 1. ***1 punct***
3. Notaţi două metode de protecţie anticorosivă a Fe. ***2 puncte***
4. Se realizează electroliza topiturii de clorură de sodiu. Calculaţi masa de sodiu care se obţine din 130 g de clorură de sodiu de puritate 90%, la un randament al reacţiei de 80%. ***4puncte***

SUBIECTUL al III-lea (25 de puncte)

Subiectul E

1. Propanul, C_3H_8, este un gaz combustibil. Ecuaţia termochimică a reacţiei de ardere este:

$$C_3H_{8(g)} + 5O_{2(g)} \rightarrow 4H_2O(g) + 3CO_{2(g)} + 2042{,}34KJ.$$

Calculaţi entalpia molară de formare standard a propanului, exprimată în kilojouli pe mol, utilizând ecuaţia termochimică a reacţiei de ardere şi entalpiile molare standard:
$\Delta_f H^0_{H2O(g)}$= -241,60kJ/mol şi $\Delta_f H^0$ $co_{2(g)}$= -393,20kJ/mol. ***3 puncte***
2. Utilizând informaţiile de la punctul anterior, calculaţi căldura exprimată, în kilojouli, degajată prin arderea a 4 litri de propan măsuraţi la presiunea de 3 atm şi temperatura de 27^0C. ***3 puncte***

3.Se încălzesc 150g de apă de la temperatura de 20^0C la temperatura de 90^0C. Determinaţi căldura, exprimată în kJ, necesară încălzirii apei. Se consideră că nu au loc pierderi de căldură. ***3 puncte***

4.Acidul cianhidric poate fi preparat prin reacţia reprezentată de ecuaţia:

$$CH_{4(g)} + NH_{3(g)} \rightarrow HCN(g) + 3H_{2(g)} \qquad \Delta rH^0$$

Determinaţi entalpia reacţiei de obţinere a acidului cianhidric în condiţii standard, utilizând ecuaţiile termochimice:

(1) $N_{2(g)} + 3H_2 \rightarrow 2NH_{3(g)}$ $\qquad \Delta rH_1^0$

(2) $C_{(s,grafit)} + 2H_2 \rightarrow CH_{4(g)}$ $\qquad \Delta rH_2^0$

(3) $H_{2(g)} + 2C_{(s,grafit)} + N_{2(g)} \rightarrow 2HCN$ $\qquad \Delta rH_3^0$ ***4 puncte***

5. Ordonaţi următoarele formule ale unor substanţe chimice în sensul descreşterii stabilităţii moleculelor: $H_2O(g)$, $CO_2(g)$, $NO(g)$**.** Se cunosc următoarele constante termochimice:

$\Delta_f H^0_{H2O(g)} = -241,6$ kj/ mol, $\Delta_f H^0c_{O2(g)} = -393,2$ kj/ mol, $\Delta_f H^0_{NO(g)} = 90,26$ kj/ mol ***2 puncte***

Subiectul F

1.a.Într-o reacţie chimică de forma A→produşi, unei creşteri de 3 ori a concentraţiei reactantului îi corespunde o creştere de acelaşi număr de ori a vitezei de reacţie. Calculaţi ordinul parţial de reacţie.

b**.** Scrieţi expresia matematică a legii de viteză. ***3 puncte***

2. Soluţia unui şampon are pH=5,5, iar soluţia de desfundat instalaţii sanitare are pH=13. Notaţi caracterul acido-bazic al acestor produse. ***2 puncte***

3. Notaţi formula chimică şi denumirea ştiinţifică a reactivului Tollens. 2 ***puncte***

4.O cantitate de 4 moli de monoxid de carbon se transformă prin ardere în dioxid de carbon. Calculaţi presiunea dioxidului de carbon în butelia în care a fost introdus după obţinere, ştiind că aceasta are volumul de 16 litri, temperatura fiind de 127^0C. ***3 puncte***

Numere atomice: H-1; C-6; N-7; O-8; Na-11; Mg-12; S-16;Ar-18; Cl-17.
Mase atomice: H-1; C-12; N-14; O-16; Na-23; S-32; Cl-35,5; Mg-24; K-39.
Constanta molară a gazelor: $R = 0,082\ L \cdot atm\ mol^{-1} \cdot K^{-1}$
Numărul lui Avogadro: $N_A = 6,022 \cdot 10^{23}\ mol^{-1}$
Volumul molar (condiții normale): $V = 22,4\ L \cdot mol^{-1}$
Căldura specifică a apei: $c_{apă} = 4,18$ kJ/kg grad

Inspectoratul Școlar Județean Constanța

Simulare județeană -Examenul de bacalaureat național, Ianuarie 2023
Proba E. d)
Chimie anorganică
BAREM DE EVALUARE ŞI DE NOTARE

Varianta 1

• Se punctează orice modalitate de rezolvare corectă a cerinţelor.
• Nu se acordă fracţiuni de punct, dar se pot acorda punctaje intermediare pentru rezolvări parţiale, în limitele punctajului indicat în barem.
• Se acordă zece puncte din oficiu. Nota finală se calculează prin împărţirea la zece a punctajului total acordat pentru lucrare.

SUBIECTUL I **(40 de puncte)**

Pentru itemii acestui subiect, în situația în care, candidatul scrie numărul itemului însoțit de mai multe litere și nu de o singură literă, așa cum prevede cerința, se acordă 0 puncte.

Subiectul A **30 de puncte**
1.c; 2. d; 3. b; 4. d; 5.a; 6. b; 7. c; 8. b; 9. a; 10. c. (10x3p)

Subiectul B **10 puncte**
1. A; 2. F; 3. A; 4.F; 5. A. (5x2p)

SUBIECTUL al II-lea **(25 de puncte)**

Subiectul C **15 puncte**
1. a. scrierea configuraţiei electronice (1p) şi deteminarea numărul atomic Z= 15 (1p) **2p**
b.stabilirea grupei 15(VA)(1p)şi a perioadei (3)(1p) **2p**
2. Z=34(1p) şi A=79(1p) **2p**
3. a. modelarea procesului de formare a legăturii chimice utilizând simbolul elementului chimice și puncte pentru reprezentarea electronilor (2p)
b. 5 electroni de valență(1p) **3p**
4. a. modelarea procesului de ionizare a atomului de magneziu, utilizând simbolul elementului chimic și puncte pentru reprezentarea electronilor (2 p)
b. caracter electropozitiv(metalic)(1 p) **3p**
5. raționament corect (2p), calcule (1p),c%=2,8% **3p**

Subiectul D **10 puncte**
1.a. scrierea ecuațiilor proceselor de oxidare a cuprului(1p) și de reducere a azotului(1 p)
b. notarea rolului acidului azotic: agent oxidant(1p) **3p**
2. notarea coeficienților stoechiometrici ai ecuației reacției: **1p**

$$3Cu + 8HNO_3 \rightarrow 3Cu(NO_3)_2 + 2NO + 4H_2O$$

3. notarea a două metode anticorosive **2p**
4.raţionament corect (3p), calcule (1p), m_{Na} = 36,8 g **4p**

SUBIECTUL al III-lea **(25 de puncte)**

Subiectul E **15 puncte**
1.raţionament corect (2p), calcule (1p), $\Delta_f H^0_{C_3H_8(g)}$=-103,66kJ/mol **3p**
2. raţionament corect (2p), calcule (1p), Q=10211,7kJ **3p**
3. raţionament corect (2p), calcule (1p), Q=43,89kJ **3p**
4. raţionament corect (3p), expresia entalpiei reacţiei (1p), **4p**

$\Delta H = 1/2\ \Delta H_3 - 1/2 \Delta H_1 - \Delta H_2$ sau

$$\Delta H = \frac{\Delta H3 - 2\,\Delta H2 - \Delta H1}{2}$$

5. ordonareaîn sensul descreşterii stabilităţii moleculelor **2 p**
$CO_2(g)$, $H_2O(g)$, $NO(g)$

Subiectul F	**10 puncte**
1. a. calcularea ordinului parţial de reacţie: raţionament corect (1p) şi calcule (1p)	
b. expresia matematică a vitezei(1p)	**3p**
2. soluţia de şampon are caracter foarte slab acid(1p).	
soluţia de desfundat are caracter puternic bazic(1p).	**2p**
3. notarea formulei chimice a reactivului Tollens(1p): $[Ag(NH_3)_2]OH$	
denumirea ştiinţifică (1p): hidroxid de diaminoargint	**2p**
4. raționament corect (2p), calcule (1p), p = 8,2 atm	**3p**

Subiect selectat și prelucrat de :
Prof. Maeschi Gabriela- **Colegiul Național *Mircea Cel Bătrân* Constanța**

Bibliografie:

Examenul național de bacalaureat 2009_Proba E. d) Chimie anorganică – Model-100 variante
Examenul național de bacalaureat 2021_Proba E. d) Chimie anorganică (Simulare)
Examenul național de bacalaureat 2022_Proba E. d) Chimie anorganică -Model
Alexandrescu E. – Chimie C1-C2 clasa a XII-a, Editura LVS Crepuscul, Ploiești 2007
Tănăsescu G.,Negoiu M. – Chimie C1 manual pentru clasa a XII-a, Editura Corint, București 2007
Elena Alexandrescu, Viorica Zaharia- Chimie manual clasa a IX-a, Editura Crepuscul 2004
Sanda Fătu, Cornelia Grecescu, Veronica David- Chimie manual clasa a IX-a, Editura All

Inspectoratul ȘcolarJudețean Constanța

Simulare județeană – Examenul de bacalaureat național, Ianuarie 2023
Proba E. d) Chimie anorganică

Varianta 2

- **Toate subiectele sunt obligatorii. Se acordă zece puncte din oficiu.**
- **Timpul de lucru efectiv este de trei ore.**

SUBIECTUL I (40 de puncte)

Subiectul A.

Itemii de la 1 la 10 se referă la substanțe, ale căror formule chimice notate cu litere de la (A) la (F),sunt prezentate mai jos:

(A) NaOH **(B) NH_3** **(C) Zn** **(D) H_2** **(E) KCl** **(F) HCN**

Pentru fiecare item, notați pe foaia de examen numărul de ordine al itemului însoțit de litera corespunzătoare răspunsului corect.Fiecare item are un singur răspuns corect.

1. La adăugarea a 2-3 picături de turnesol în soluția apoasă a substanței(A), aceasta se colorează în:

a. albastru; **c.** roșu carmin;
b. galben; **d.** violet intens.

2. Substanța chimică (B):

a. este o bază tare; **c.** este o bază mai tare decât (A);
b.este o bază slabă; **d.** ionizează total în soluție apoasă.

3. Este adevărat că:

a. (F) este un acid mai slab decât acidul clorhidric; **c.** (E) reacționează cu bromul;
b. (D) are în moleculă doi electroni neparticipanți; **d.** (A) nu reacționează cu clorul.

4. Substanța chimică(C):

a. se formează în timpul funcționării pilei Daniell; **c.** este anodul acumulatorului cu plumb;
b. este anodul pilei Daniell; **d.** se consumă în timpul funcționării acumulatorului cu plumb.

5. Atomul elementului chimic, cu caracter nemetalic, din compoziția substanței(E), are:

a. 3 electroni în orbitali s; **c.** 3 orbitali de tip s, complet ocupați;
b. 3 straturi electronice complet ocupate; **d.** 3 electroni în stratul de valență.

6. Substanța formată din molecule în care atomii sunt legați printr-o legătură covalentă simplă, este:

a. (A); **c.** (C);
b. (B); **d.** (D).

7. Substanța chimică (B):

a. este insolubilă în apă; **c.** reacționează cu acidul clorhidric;
b. formează un amestec eterogen cu apa; **d.** poate fi obținută din reacția azotului cu apa.

8. O probă de 130 g de substanță (C), de puritate 90%, procentaj masic, conține:

a. 90 g de impurități; **c.** 1,8 mol de Zn;
b. 2,4 mmol de Zn; **d.** 9 g de impurități

9. Există 2 g de hidrogen în:

a. 1 mol de substanță (B); **c.** 2 moli de substanță (B);
b. 1 mol de substanță (F); **d.** 2 moli de substanță (F).

10. O soluție apoasă a substanței(B), cu pH=11, are:

a. $[H_3O^+]=10^{-3}$ mol·L^{-1}; **c.** caracter acid;
b. $[HO^-] = 10^{-3}$ mol·L^{-1}; **d.** $p_{OH}=11$. ***30 puncte***

Subiectul B.

Citiţi următoarele enunţuri. Dacă apreciaţi că enunţul este adevărat scrieţi, pe foaia de examen, numărul de ordine al enunţului şi litera A. Dacă apreciaţi că enunţul este fals, scrieţi pe foaia de examen, numărul de ordine al enunţului şi litera F.

1. Clorura de sodiu NaCl este o moleculă covalentă polară.

2. Suma algebrică a numerelor de oxidare ale tuturor atomilor dintr-o moleculă neutră este întotdeauna egală cu zero.

3. În timpul funcţionării unei pile galvanice Daniell, la electrodul negativ se consumă cuprul.

4. Atomul de oxigen, în stare fundamentală are doi electroni necuplaţi.

5. Arderea magneziului este o reacţie exotermă. ***10 puncte***

SUBIECTUL al II-lea (25 de puncte)

Subiectul C.

1. Atomii unui element chimic formează ioni pozitivi divalenţi, izoelectronici cu atomul de neon. Ştiind că un atom al acestui element chimic are în nucleu 12 neutroni, determinaţi numărul de masă al atomului elementului chimic.

3 puncte

2. a. Scrieţi configuraţia electronică a atomului elementului (E) care are în învelişul electronic 5 electroni în substratul 3p;

b. Notaţi poziţia elementului chimic (E) în Tabelul periodic (grupa, perioada).

4 puncte

3. Modelaţi procesul de ionizare a atomului de sodiu, utilizând simbolul elementului chimic şi puncte pentru reprezentarea electronilor.

2 puncte

4. Modelaţi formarea legăturii chimice din molecula azotului, utilizând simbolul elementului chimic şi puncte pentru reprezentarea electronilor.

2 puncte

5. Determinaţi masa soluţiei de acid clorhidric, de concentraţie procentuală masică 20%, exprimată în grame, care conţine aceeaşi cantitate de substanţă dizolvată ca aceea din 200 mL soluţie de acid clorhidric de concentraţie 0,5 M.

4 puncte

Subiectul D.

1. Se consideră reacţia redox :

$$....KMnO_4 + ... H_2O_2 + ...H_2SO_4 \rightarrow .... K_2SO_4 + ...MnSO_4 + ... H_2O + ... O_2\uparrow$$

a. Scrieţi ecuaţiile proceselor de oxidare, respectiv de reducere, care au loc în această reacţie.

b. Notaţi formula chimică a substanţei cu rol de agent oxidant . ***3 puncte***

2. Notaţi coeficienţii stoechiometrici ai ecuaţiei reacţiei de la ***punctul 1.*** ***1 punct***

3. Oxigenul rezultat în urma reacţiei de la punctul 1 , reacţionează cu monoxidul de carbon formând dioxidul de carbon.

a. Scrieţi ecuaţia reacţiei chimice dintre oxigen şi monoxidul de carbon .

b. Calculaţi volumul de oxigen , expimat în litri, măsurat în condiţii normale de temperatură şi presiune, consumat în reacţia de formare a dioxidului de carbon, ştiind că s-au obţinut 211,2 g dioxid de carbon cu un randament de 80%. ***6 puncte***

SUBIECTUL al III-lea (25 de puncte)

Subiectul E

1. Scrieţi formulele chimice ale hidrocarburilor $C_2H_2(g)$ şi $C_2H_4(g)$, în sensul descreşterii stabilităţii acestora, utilizând entalpiile molare de formare standard:

acetilena ($C_2H_{2(g)}, \Delta H_f^0 = +227\,kJ/mol$), etena ($C_2H_{4(g)}, \Delta H_f^0 = +52{,}25\,kJ/mol$) ***2 puncte***

2. Aplicați legea lui Hess pentru a determina variația de entalpie $\Delta_r H^0$, a reacției :

$S_{(s)} \rightarrow S_{(g)}$, $\Delta_r H^0$

în funcție de valorile variațiilor de entalpie ale reacțiilor descrise de următoarele ecuaţii termochimice:

$S_{(g)} + O_{2(g)} \rightarrow SO_{2(g)}$ $\Delta_r H_1^0$

$S_{(s)} + O_{2(g)} \rightarrow SO_{2(g)}$ $\Delta_r H_2^0$ ***3 puncte***

3. Calculați cantitatea de căldură care se degajă la arderea a 6,75 g pulbere de aluminiu în oxigen, exprimată în kilojouli, cunoscând ecuația termochimică:

$4Al_{(s)} + 3O_{2(g)} \rightarrow 2Al_2O_{3(s)} + 3344\,kJ/mol$ ***4 puncte***

4. Calculați cantitatea de căldură necesară pentru a aduce la fierbere 10 kg apă de la temperatura $t_1 = 50^0C$ la temperatura $t_2 = 100^0C$, exprimată în kilojouli. Se consideră că nu au loc pierderi de căldură.

2 puncte

5. Determinați, pe baza calculelor termochimice, dacă reacția etenei cu apa , este endotermă sau exotermă, utilizând următoarele informații:

$H_2C = CH_{2(g)} + H_2O_{(l)} \rightarrow CH_3 - CH_2 - OH_{(l)}$,

$\Delta H_f^0 C_2H_{4(g)} = +52\,kJ/mol)$, $\Delta H_f^0 H_2O_{(l)} = -285{,}8\,kJ/mol)$, $\Delta H_f^0 C_2H_5OH_{(l)} = -277\,kJ/mol)$ ***4 puncte***

Subiectul F

1. Scrieți ecuația reacției de ionizare a soluției de acid cianhidric HCN, în soluție apoasă.

1 punct.

2. Calculaţi constanta de viteză a unei reacţii de ordinul I de tipul A→B , ştiind concentraţia molară a reactantului (A) 2 mol/L(2M) şi viteza reacţiei $4 \cdot 10^{-3} mol \cdot L^{-1} \cdot s^{-1}$.

3 puncte

3.a. Se dizolvă NaOH în apă şi se obţine o soluţie cu volumul de 10L şi pH=12. Determinaţi masa de hidroxid de sodiu, exprimată în grame, dizolvată din soluţia considerată. ***3 puncte***

b. Calculați masa de acid sulfuric , exprimată în grame, care conține $24{,}088 \cdot 10^{24}$ atomi de oxigen. ***3 puncte***

Numere atomice: H – 1; N – 7; Ne – 10; Mg – 12; Cl – 17; O – 8; Na – 11; K- 19; Zn- 30

Mase atomice: H– 1; C – 12, N– 14; O– 16; Cl– 35,5; Na – 23, S – 32, Zn – 65;Al –27

Numărul lui Avogadro: $N_A = 6{,}022 \cdot 10^{23}\ mol^{-1}$

Volumul molar (condiții normale): $V = 22{,}4\ L \cdot mol^{-1}$

Căldura specifică a apei: $c = 4{,}18\ kJ \cdot kg^{-1} \cdot K^{-1}$

Constanta molară a gazelor: $R = 0{,}082\ L \cdot atm \cdot mol^{-1} \cdot K^{-1}$

Inspectoratul Școlar Județean Constanța
Simulare județeană – Examenul de bacalaureat național, Ianuarie 2023
Proba E. d) Chimie anorganică
BAREM DE EVALUARE ŞI DE NOTARE

Varianta 2

• Se punctează orice modalitate de rezolvare corectă a cerinţelor.
• Nu se acordă fracţiuni de punct, dar se pot acorda punctaje intermediare pentru rezolvări parţiale, în limitele punctajului indicat în barem.
• Se acordă zece puncte din oficiu. Nota finală se calculează prin împărţirea la zece a punctajului total acordat pentru lucrare.

SUBIECTUL I **(40 de puncte)**

Pentru itemii acestui subiect, în situația în care candidatul scrie numărul itemului însoțit de mai multe litere și nu de o singură literă, așa cum prevede cerința, se acordă 0 puncte.

Subiectul A **30 de puncte**
1.a; **2.**b; **3.** a; **4.**b; **5.**c; **6.**d; **7.**c; **8.** c; **9.**d; **10.** b. (10x3p)

Subiectul B **10 puncte**
1. F; **2.** A; **3.** F; **4.** A; **5.** A. (5x2p)

SUBIECTUL al II-lea **(25 de puncte)**

Subiectul C **15 puncte**
1. numărul electronilor: 12(1p), numărul protonilor: 12(1p), numărul de masă: 24 (1p) **3 p**
2. a. scrierea configurației electronice a atomului elementului (E): $1s^2 2s^2 2p^6 3s^2 3p^5$ **2 p**
b. notarea poziției elementului (E) în Tabelul periodic: grupa 17 (VII A)(1p), perioada 3 (1p) **2 p**
3. modelarea formării ionului de sodiu, utilizând simbolul elementului chimic și puncte pentru reprezentarea electronilor **2 p**
4. modelarea formării legăturii chimice din molecula azotului(2p) **2 p**
5. raţionament corect (3p), calcule (1p), m_s = 18,25 g soluţie HCl **4 p**

Subiectul D **10 puncte**
1. a. scrierea ecuațiilor proceselor de oxidare (1p) și de reducere (1p)
b. formula chimică a substanței cu rol de agent oxidant : $KMnO_4$ (1p) **3 p**
2. notarea coeficienților stoechiometrici ai ecuației reacției:
$2KMnO_4 + 5H_2O_2 + 3H_2SO_4 \rightarrow K_2SO_4 + 2MnSO_4 + 8H_2O + 5O_2\uparrow$ **1 p**
3. a. scrierea ecuației reacției $2CO + O_2 \rightarrow 2CO_2$
Pentru scrierea corectă a formulelor chimice ale reactanților și ale produșilor de reacție (1p), pentru notarea coeficienților stoechiometrici (1p)
b. raţionament corect (3p), calcule (1p), V_{O_2} = 67,2L **6 p**

SUBIECTUL al III-lea **(25 de puncte)**

Subiectul E **15 puncte**
1. scrierea formulelor chimice în sensul descreșterii stabilității hidrocarburilor $C_2H_4(g)$, $C_2H_2(g)$ **2 p**
2. raţionament corect (3p) :$\Delta_rH^0 = \Delta_rH_2^0 - \Delta_rH_1^0$ **3 p**
3. raționament corect (2p), calcule (2p), $n_{Al} = 0{,}25$ moli, Q = 209 kJ **4 p**
4. raționament corect (1p), calcule (1p) Q= 2090 kJ **2 p**
5. raţionament corect (2p), calcul (1p), $\Delta_r H = -43{,}2$ kJ/mol, reacție exotermă(1p) **4 p**

Subiectul F **10 puncte**
1. scrierea ecuației reacției de ionizare a soluției de acid cianhidric **1 p**
2. raţionament corect (2p), calcule (1p): $k = 2 \cdot 10^{-3} \cdot s^{-1}$. **3 p**
3. a. raţionament corect (2p), calcule (1p): m=4g NaOH **3 p**
b. raţionament corect (2p), calcule (1p): m=980g H_2SO_4 **3 p**

Subiect selectat și prelucrat de :
Prof. Mînea Carmen- Liceul Tehnologic *C.A Rosetti* Constanța
Prof. Borandă Janeta- Scoala Gimnazială Nr 24 *Ion Jalea* Constanța
Prof. Marin Gina- Colegiul Național *Mircea Cel Bătrân* Constanța

Bibliografie

1. Marius Andruh, Liana Avram, Daniela Bogdan. Chimie. Manual pentru clasa a IX-a, Editura Bic All, 2004, ISBN 973-571-490-6
2. E. Alexandrescu, Manual pentru clasa a XII-a, C3, Editura Crepuscul, 2012, ISBN 978-973-7680-36-5
3. Șt. Ilie, M. Ionică, Culegere de chimie pentru clasele a IX-a și a X-a, Editura Didactică și Pedagogică, București, 1981
4. Ion Ionescu, Lia Cojocaru, Șt. Ilie, Theodor Nedelea, Aplicații și probleme de chimie, Editura Didactică și Pedagogică, București, 1983

Inspectoratul Școlar Județean Constanța

Simulare județeană-Examenul de bacalaureat național, Ianuarie 2023
Proba E. d)
Chimie anorganică

Varianta 3

- **Toate subiectele sunt obligatorii. Se acordă zece puncte din oficiu.**
- **Timpul de lucru efectiv este de trei ore.**

SUBIECTUL I (40 de puncte)

Subiectul A

Itemii de la 1 la 10 se referă la specii chimice ale căror formule chimice notate cu litere de la (A) la (E), sunt prezentate mai jos:

(A) N_2 **(B)** $CaCl_2$ **(C)** Mg^{2+} **(D)** H_2S **(E)** KOH **(F)** HCl

Pentru fiecare item, notaţi pe foaia de examen numărul de ordine al itemului însoţit de litera corespunzătoare răspunsului corect. Fiecare item are un singur răspuns corect.

1. Elementul chimic ai cărui atomi formează specia chimică (C):
a. are caracter electropozitiv; **c.** face parte din blocul "p" de elemente;
b. este un nemetal; **d**. face parte din blocul "d" de elemente.

2. Atomii speciei chimice care prezintă în moleculă legătură covalentă nepolară:
a. se află în perioada a 2-a; **c**. au 5 substraturi ocupate cu electroni;
b. au 3 electroni pe ultimul strat; **d**. au în înveliș 9 orbitali ocupați cu electroni.

3. Elementul chimic din compoziția speciei (E), cu caracter metalic, se află în Tabelul periodic în:
a. grupa 13 (a III-a A) **c**. perioada a 3-a;
b. grupa 1 (I A) **d**. perioada a 2-a.

4. Există doar legături covalente polare în compușii:
a. (A) și (F); **c.**(D) și (F);
b. (B) și (E); **d**. (A) și (B).

5. La adăugarea a 2-3 picături de fenolftaleină în soluția apoasă a speciei (E), aceasta se colorează în:
a. albastru; **c**. portocaliu;
b. galben; **d**. roșu.

6. Reacția dintre speciile chimice (F) și (E) este o reacție:
a. cu transfer de electroni; **c.** de neutralizare;
b. de precipitare; **d**. lentă.

7. Specia chimică (D):
a. are caracter acid; **c**. conține un ion pozitiv;
b. conține un ion negativ; **d**. are caracter neutru.

8. O soluție de compus (E), de concentrație 0,1 M are:
a. $[H_3O^+] = [HO^-]$; **c**. pOH = 13;
b. $[H_3O^+] > [HO^-]$; **d**. pH = 13.

9. Raportul masic Ca:Cl în specia chimică (B) este:
a. Ca : Cl= 20 : 17; **c**.Ca : Cl= 40 : 71;
b. Ca : Cl= 40 : 35,5; **d**. Ca : Cl= 20 : 71.

10. În 5,6 g de compus (E) există aceeași masă de oxigen ca cea din:
a. 1,6 g apă; **c.** 18 g apă;
b. 1,2 mol de NaOH; **d**. 0,1 mol apă. ***30 de puncte***

Subiectul B

Citiţi următoarele enunţuri. Dacă apreciaţi că enunţul este adevărat scrieţi, pe foaia de examen, numărul de ordine al enunţuluişi litera A. Dacă apreciaţi că enunţul este fals scrieţi, pe foaia de examen, numărul de ordine al enunţuluişi litera F.

1. Izotopii reprezintă atomi ai aceluiași element chimic, care se deosebesc prin numărul de protoni.

2. În reacția de ionizare în soluții apoase a acizilor tari se formează ionul hidroxid.

3. Un element al acumulatorului cu plumb are electrodul pozitiv format dintr-un grătar de plumb, cu ochiurile umplute cu plumb spongios.

4. Catalizatorii reprezintă substanțe care măresc viteza de reacție și se regăsesc cantitativ la sfârșitul reacției.

5. Acidul clorhidric se dizolvă în apă, deoarece ambele substanțe au molecule polare.

10 puncte

SUBIECTUL al II-lea (25 de puncte)

Subiectul C

1. Atomii unui element chimic formează cationi trivalenți, cationi care au 10 electroni în învelișul electronic, iar în nucleu au 14 neutroni. Determinați numărul de masă A al elementului chimic respectiv. ***2 puncte***

2. a. Scrieţiconfiguraţia electronică a atomului elementului (E), care are învelișul electronic format din 3 orbitali "s", din care doi complet ocupați și unu semiocupat cu electroni.

b. Notaţipoziţia în Tabelul periodic (grupa, perioada) a elementului (E). ***4 puncte***

3. a. Modelați procesul de ionizare a atomului de sulf, utilizând simbolul elementului chimic și puncte pentru reprezentarea electronilor.

b. Notați caracterul electrochimic al sulfului. ***3 puncte***

4. a. Notați numărul electronilor de valență ai atomului de azot.

b. Modelaţi formarea legăturii chimice din molecula de azot, utilizând simbolul elementului chimic și puncte pentru reprezentarea electronilor. ***3 puncte***

5. Reacționează stoechiometric 100mL de soluție de acid sulfuric de concentrație 1M cu 50 mL soluție hidroxid de sodiu. Calculați concentrația molară a soluției de hidroxid de sodiu.

3 puncte

Subiectul D

1. Având în vedere următoarea ecuație redox:

$K_2Cr_2O_7(aq)+...FeSO_4(aq)+\ldots H_2SO_4(aq)\rightarrow K_2SO_4(aq)+\ldots Cr_2(SO_4)_3(aq)+\ldots Fe_2(SO_4)_3(aq)+\ldots H_2O$

a. Scrieţiecuaţiile proceselor de oxidare, respectiv de reducere, care au loc în această reacţie.

b. Notaţi rolul bicromatului de potasiu (agent oxidant/agent reducător). ***3 puncte***

2. Notaţicoeficienţii stoechiometrici ai ecuaţieireacţiei de la punctul 1. ***1 punct***

3. Clorul și sodiul metalic se obțin industrial prin descompunerea clorurii de sodiu topite, în prezența curentului electric continuu, conform ecuației chimice:$NaCl\rightarrow Na + \frac{1}{2} Cl_2$ .Calculaţi masa de sare gemă (clorură de sodiu de puritate 75%), exprimată în kilograme, necesară pentru obținerea a 4,1 m^3 de clor gazos, măsurat la 27 ^0C și 1,5 atm, la un randament al reacției de 80%.

6 puncte

SUBIECTUL al III-lea (25 de puncte)

Subiectul E

1. Arderea cărbunilor este reprezentată de urmatoarea ecuație termochimică:

$$C(s) + O_2(g) \rightarrow CO_2(g) + 393{,}52\ kJ$$

a. Notaţi valoarea variației de entalpie a reacţiei;

b. Precizați tipul reacției, având în vedere schimbul de căldură cu mediul exterior;

c. Calculaţi entalpia molară de formare standard a dioxidului de carbon. ***3 puncte***

2. Determinați căldura, exprimată în kj, degajată în urma arderii a 11,2 L de butan (C_4H_{10}),măsurați în condiții normale de temperatură și de presiune. Reacția de ardere a butanului este următoarea: $C_4H_{10}(g) + 13/2O_2(g) \rightarrow 4CO_2(g) + 5H_2O(l)$

Se cunosc următoarele date termochimice:

$H_f^0{}_{C4H10(g)}$ = - 124,78 kJ / mol; $H_f^0{}_{CO2(g)}$ = - 393,52 kJ / mol; $H_f^0{}_{H2O(l)}$ = - 285,1 kJ / mol.

4 puncte

3. Într-un calorimetru ce conține 50g de apă distilată la temperatura de 20^0C se adaugă 2,8g de KOH, iar temperatura crește la 23^0C. Calculați căldura molară de dizolvare a KOH (kJ/mol). Căldura specifică a soluției este 4,184J/g.grad. Se neglijează capacitatea calorică a calorimetrului.

4 ***puncte***

4. Aplicați legea lui Hess pentru a determina variația de entalpie a reacției:

$$CS_2(l) + 3O_2(g) \rightarrow CO_2(g) + 2SO_2(g) \qquad \Delta H$$

în funcție de variațiile de entalpie ale reacțiilor descrise de următoarele ecuaţii termochimice:

$$C(s) + O_2(g) \rightarrow CO_2(g) \qquad \Delta H_1$$

$$S(s) + O_2(g) \rightarrow SO_2(g) \qquad \Delta H_2$$

$$C(s) + 2S(s) \rightarrow CS_2(l) \qquad \Delta H_3$$

3 puncte

5.Se dau substanțele NaCl și KCl.Indicați compusul cu stabilitatea cea mai mare. Entalpiile molare de formare standard: $\Delta_f H^0{}_{KCl(s)}$= -435,86 kJ j/mol și $\Delta_f H^0{}_{NaCl(s)}$ = -410,48 kJ /mol.

1 punct

Subiectul F

1. a. Pentru o reacție de tipul A → Produși de reacție, dublarea concentrației reactantului conduce la o creștere de 8 ori a vitezei de reacție. Aflați ordinul acestei reacții.

b. Scrieți expresia matematică a legii de viteză pentru o reacție de ordinul I. 3 ***puncte***

2. Calculaţi numărul moleculelor de oxigen (O_2) care se găsesc într-un recipient cu volumul de 2 litri, la presiunea 4,1 atmşi temperatura 127^0C. ***3 puncte***

3.Într-o eprubetă, în care se află o soluție de sulfat de cupru (II), se adaugă câteva picături de soluție de hidroxid de sodiu. Peste precipitatul format se adaugă o soluție de amoniac până la dispariția acestuia.Scrieți ecuațiile reacțiilor chimice care au loc în acest experiment.

4 puncte

Numere atomice: Mg-12; N-7; S-16; Ca- 20; C - 6; K- 19; Na- 11; Cl-17, Al-13.

Mase atomice: Ca-40; Na-23; C-12; H-1; N-14; O-16; S-32; Cl-35,5; K-39; Mg-24; Al-27.

Constanta molară a gazelor: $R = 0{,}082\ L \cdot atm \cdot mol^{-1} \cdot K^{-1}$

Numărul lui Avogadro: $N = 6{,}022 \cdot 10^{23}\ mol^{-1}$

Volumul molar (condiții normale): $V = 22{,}4\ L \cdot mol^{-1}$

Simulare județeană- Examenul de bacalaureat național, Ianuarie 2023
Proba E. d)
Chimie anorganică
BAREM DE EVALUARE ŞI DE NOTARE

Varianta 3

- **Se punctează orice modalitate de rezolvare corectă a cerinţelor.**
- **Nu se acordă fracţiuni de punct, dar se pot acorda punctaje intermediare pentru rezolvări parţiale, în limitele punctajului indicat în barem.**
- **Se acordă zece puncte din oficiu. Nota finală se calculează prin împărţirea la zece a punctajului total acordat pentru lucrare.**

SUBIECTUL I **(40 de puncte)**

Pentru itemii acestui subiect, în situația în care, candidatul scrie numărul itemului însoțit de mai multe litere și nu de o singură literă, așa cum prevede cerința, se acordă 0 puncte.

Subiectul A **30 de puncte**

1. a; 2.a; 3. b; 4. c; 5. d; 6. c; 7. a; 8. d; 9. c; 10. d. ***(10x3p)***

Subiectul B **10 puncte**

1. F; 2. F; 3. F; 4. A; 5. A. ***(5x2p)***

SUBIECTUL al II-lea **(25 de puncte)**

Subiectul C **15 puncte**

1. nr. p^+ = nr. e^- = 10+3=13 (1p), numărul de masă A = 13+14=27 (1p) **2p**

2.a. scrierea configurației electronice: $1s^2,2s^2,2p^6,3s^1$ (2p)

b. poziția elementului în Tabelul periodic: grupa I,(1p), perioada a3-a(1p) **4p**

3.a. modelarea procesului de ionizare al atomului de sulf (2p)

b. notarea caracterului electrochimic al sulfului: electronegativ / nemetalic (1p) **3p**

4. a. notarea electronilor de valență ai atomului de azot(1p)

b. modelarea formării legăturii chimice a moleculei de azot (2p) **3p**

5. raționament corect (2p), calcule (1p), C_M=4mol/L **3p**

Subiectul D **10 puncte**

1. a. scrierea ecuațiilor proceselor de oxidare a fierului (1p) și de reducere a cromului (1p)

b. notarea rolului bicromatului de potasiu: agent oxidant (1p) **3p**

2. notarea coeficienților stoechiometrici ai ecuației reacției:

$K_2Cr_2O_7+6FeSO_4+7H_2SO_4 \rightarrow K_2SO_4+Cr_2(SO_4)_3+3Fe_2(SO_4)_3+7H_2O$ **1p**

3. raţionament corect (4p), calcule (2p), $m_{sare\ gemă}$= 48,75 kg **6p**

SUBIECTUL al III – lea **(25 de puncte)**

Subiectul E **15 puncte**

1. a. notarea entalpiei de reacție: ΔH^0 = - 393,52 kJ (1p)

b. precizarea tipului de reacție: reacție exotermă (1p)

c. $\Delta H_f CO_2(g)$ = - 393,52 kJ/mol (1p) **3p**

2.raţionament corect (3p), calcule (1p),Q=1437,4kJ **4p**

3. raţionament corect (3p), calcule (1p), Q= 13, 254 kJ / mol. **4p**

4. raţionament corect (2p), calcule (1p): $\Delta H = \Delta H_1 + 2\ \Delta H_2 - \Delta H_3$ **3p**

5.cea mai stabilă substanță: KCl **1p**

Subiectul F **10 puncte**

1. a. raționament corect (1p), calcule (1p), ordinul de reacție n=3.
b. expesia matematică pentru o reacție de ordinul I(1p) **3p**
2. raționament corect (2p), calcule (1p), 1,5055 10^{23} molecule O_2 **3p**
3. reacția 1: $CuSO_4+2NaOH \rightarrow Cu(OH)_2\downarrow+Na_2SO_4$
scrierea reacției(1p), egalarea reacției(1p)
reacția 2: $Cu(OH)_2+4NH_3 \rightarrow [Cu(NH_3)_4](OH)_2$
scrierea reacției(1p), egalarea reacției(1p) 4**p**

Subiect selectat și prelucrat de :
prof. Claudia Spălățelu, Liceul Energetic Constanța

Prof. Maeschi Gabriela- **Colegiul Național *Mircea Cel Bătrân* Constanța**

Bibliografie:
Examenul național de bacalaureat 2009_Proba E. d) Chimie anorganică – Model-100 variante
Examenul național de bacalaureat 2021_Proba E. d) Chimie anorganică (Simulare)
Examenul național de bacalaureat 2022_Proba E. d) Chimie anorganică -Model
Alexandrescu E. – Chimie C1-C2 clasa a XII-a, Editura LVS Crepuscul, Ploiești 2007
Tănăsescu G.,Negoiu M. – Chimie C1 manual pentru clasa a XII-a, Editura Corint, București 2007
Elena Alexandrescu, Viorica Zaharia- Chimie manual clasa a IX-a, Editura Crepuscul 2004
Sanda Fătu, Cornelia Grecescu, Veronica David- Chimie manual clasa a IX-a, Editura All

Inspectoratul Școlar Județean Constanța

Simulare județeană - Examenul de bacalaureat național, Ianuarie 2023

Proba E. d)

Chimie organică

Varianta 1

- **Toate subiectele sunt obligatorii. Se acordă zece puncte din oficiu.**
- **Timpul de lucru efectiv este de trei ore.**

SUBIECTUL I (40 de puncte)

Subiectul A

Itemii de la 1 la 10 se referă la formulele de structură ale unor compuși organici, notate cu literele de la (A) la (F), prezentate mai jos:

(A) 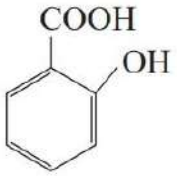

(B) $CH_3-CH(NH_2)-COOH$

(C) 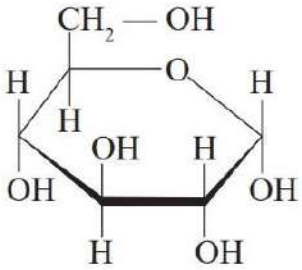

(D) 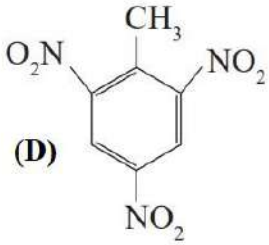

(E) $CH_2=C(CH_3)-CH_3$

(F) H_3C-CH_2-OH

Pentru fiecare item, notați pe foaia de examen numărul de ordine al itemului însoțit de litera corespunzătoare răspunsului corect.

1. În 8,9 g de compus (B) există:

a. 36 g de carbon;
b. 1,4 g de azot;
c. 0,07 g de hidrogen;
d. 0,032 g de oxigen.

2. Compusul (A) este utilizat ca materie primă pentru obținerea:

a. săpunului și a detergenților;
b. aspirinei;
c. fibrelor artificiale;
d. cauciucului sintetic.

3. Este adevărat că:

a. (C) este o substanță solidă, cristalizată, incoloră;
b. (B) este o substanță cristalizată insolubilă în apă;
c. (E) este o substanță lichidă, incoloră care la încălzire avansată se descompune în carbon și apă;
d. (F) este o substanță gazoasă colorată.

4. Substanța care are în moleculă cel mai mic număr de electroni neparticipanți la legături chimice este:

a. (A);
b. (B);
c. (D);
d. (E).

5. Prin oxidarea substanței (C) cu reactiv Tollens se obțin:

a. acid gluconic, oxid cupric, apă;
b. acid gluconic, argint, amoniac, apă;
c. acid glucuronic, oxid cupric, apă;
d. acid glucuronic, oxid cupros, apă.

6. Au în moleculă atomi de carbon asimetric:

a. (A) și (E);
b. (E) și (C);
c. (B) și (C);
d. (E) și (F).

7. Compusul (F) se obține din:

a. (B);
b. (D);
c. (C);
d. (A).

8. Compusul (D) este utilizat ca:

a. solvent și exploziv;
b. colorant și exploziv;
c. solvent și colorant;
d. obținerea maselor plastice.

9. Compusul (E) :

a. conține 12 legături sigma;
b. are raportul masic C:H = 1:6;
c. este izomer de poziție cu 1-butena;
d. prin adiția apei formează un alcool terțiar.

10. Prin oxidarea blândă a compusului (F) se obține un compus cu :

a. grupare funcțională divalentă;
b. grupare funcțională monovalentă;
c. grupare funcțională trivalentă;
d. funcțiune mixtă.

30 puncte

Subiectul B

Citiți următoarele enunțuri. Dacă apreciați că enunțul este adevărat scrieți, pe foaia de examen, numărul de ordine al enunțului și litera A. Dacă apreciați că enunțul este fals, scrieți pe foaia de examen, numărul de ordine al enunțului și litera F.

1. Proteinele globulare sunt solubile în apă și(sau) în soluții de electroliți.
2. Prin deshidraterea 2-butanolului se obține majoritar 2-butena.
3. Radicalul hidrocarbonat din structura unui săpun reprezintă partea hidrofilă a acestuia.
4. Prin adiția apei la acetilenă, în prezenă de $HgSO_4$ și H_2SO_4, se obține propanonă..
5. Numărul electronilor π din naftalină este 8.

10 puncte

SUBIECTUL al II-lea (25 de puncte)

Subiectul C

1. Se dă următoarea schemă de transformări:

$$A(\text{n-alcan}) \underset{}{\overset{Pt/Al2O3}{\rightleftharpoons}} B \xrightarrow{+Cl2} C + D + HCl$$

a. Știind că substanțele C și D sunt izomeri diclorurați cu 50,35% Cl, determinați formula moleculară a acestora. ***2 puncte***

b. Scrieți ecuațiile corespunzătoare transformărilor din schemă, știind că substanța B conține patru atomi de carbon primar. ***4 puncte***

2. Scrieți formula de structură și denumiți I.U.P.A.C hidrocarbura care are cifra octanică 100.

1 punct

3. Determinați căldura degajată la arderea a 5 mol de metan, exprimată în kilocalorii, știind că la arderea a 22,4 L se degajă 212 Kcal. ***1 punct***

4. a. Prin clorurarea fotochimică a toluenului se obține un amestec de reacție format din clorură de benzil, clorură de benziliden și triclorfenilmetan. Scrieți ecuațiile reacțiilor chimice. ***3 puncte***

b. Se clorurează fotochimic 18,4g toluen. Știind că în masa de reacție, după îndepărtarea acidului clorhidric se găsesc clorura de benzil, clorură de benziliden, triclorfenilmetan și toluen nereacționat în raport molar de 1:2:1:1. Calculați masa de clorură de benziliden obținută. ***3 puncte***

5. Notaţi un solvent pentru cauciucul natural brut. ***1 punct***

Subiectul D

1. **a**. Scrieţi ecuaţia reacției de polimerizare a propenei. ***1 punct***

b. Determinați gradul de polimerizare al polimerului obținut, știind că are masa moleculară medie 126000g/ mol. ***2 puncte***

c. Notați două utilizări ale polipropenei. ***2 puncte***

2. Un amestec de etenă, etină și hidrogen în raport molar de 1:1:2 este trecut peste un catalizator de Pd/Pb^{2+} la presiune si temperatură ridicate. Calculați raportul dintre numărul de moli din amestecul inițial și numărul de moli din amestecul final. ***2 puncte***

3. Calculați masa de acetilenă de puritate 90% care se poate obține din 100 Kg carbid de puritate 90%, la un randament al reacției de 80%. ***3 puncte***

SUBIECTUL al III-lea (25 de puncte)

Subiectul E.

1. Scrieți ecuația reacției chimice care stă la baza utilizării metanolului drept combustibil. ***1 punct***

2. Calculați volumul de aer, cu 20% oxigen, procentaj volumetric, măsurat în condiții normale de temperatură și presiune, exprimat în litri, necesar arderii unei probe de 640g de metanol. ***3 puncte***

3. Un alcool monohidroxilic secundar are raportul atomic C:H:O= 3:8:1, iar esterul său cu un acid monocarboxilic saturat are raportul de masă C:H:O= 30:5:16. Determinați formulele moleculare, structurale precum și denumirile alcoolului, acidului și esterului. ***5 puncte***

4. **a.** Scrieți ecuația reacției de obținere a trinitratului de glicerină, din glicerină și acid azotic. ***1 punct***

b. Calculați cantitatea de amestec nitrant format prin amestecarea unei soluții de HNO_3 63% și a unei soluții de H_2SO_4 98% necesară transformării a 184 g glicerină, dacă raportul molar dintre HNO_3 și H_2SO_4 este de 1:3. ***3 puncte***

c. Notați o utilizare a trinitratului de glicerină. ***1 punct***

5. Notați importanța biologică a acidului acetic. ***1 punct***

Subiectul F

1. O polipeptidă provenită numai de la valină contine 16,425% oxigen.

a. Determinaţi numărul de resturi de valină din polipeptidă. ***3 puncte***

b. Scrieți ecuația reacției de condensare a valinei pentru a obține polipeptida respectivă. ***1 punct***

c. Precizati o metodă de identificare a proteinelor. ***1 punct***

2. O cantitate de 18 g dintr-o aldoză, cu formula moleculară $C_nH_{2n}O_n$,formează cu reactivul Fehling 14,4 g de oxid cupros. Determinați formula moleculară a aldozei. ***3 puncte***

3. Notați două proprietăți fizice ale celulozei. ***2 puncte***

Se dau:

Mase atomice: H-1; C-12; N-14; O-16; Cl- 35,5; Ca-40; Cu-64, S-32.
Volumul molar: V = 22,4 $L \cdot mol^{-1}$.

Inspectoratul Școlar Județean Constanța

Simulare județeană- Examenul de bacalaureat național, Ianuarie 2023
Proba E. d)
Chimie organică
BAREM DE EVALUARE ŞI DE NOTARE

Varianta 1

• Se punctează orice modalitate de rezolvare corectă a cerinţelor.
• Nu se acordă fracţiuni de punct, dar se pot acorda punctaje intermediare pentru rezolvări parţiale, în limitele punctajului indicat în barem.
• Se acordă zece puncte din oficiu. Nota finală se calculează prin împărţirea la zece a punctajului total acordat pentru lucrare.

SUBIECTUL I (40 de puncte)

Pentru itemii acestui subiect, în situația în care, candidatul scrie numărul itemului însoțit de mai multe litere și nu de o singură literă, așa cum prevede cerința, se acordă 0 puncte.

Subiectul A **(30 de puncte)**

1. b; **2**. **b**; 3. a; **4**. d; **5**. b; **6**. c; **7**. c; **8**. b; **9.** d; **10**. a. (10x3p)

Subiectul B **10 puncte**

1. A; **2**. A; **3**. F; **4**. F; **5**. F. (5x2p)

SUBIECTUL al II-lea (25 de puncte)

Subiectul C **15 puncte**

1. a. raționament corect (1p), calcule (1p), $C_5H_{10}Cl_2$ **2p**
b. scrierea ecuațiilor reacțiilor corespunzătoare transformărilor **4p**

2. scrierea corectă a formulei de structură a hidrocarburii și denumirea IUPAC **1p**
3. Q = 1060 Kcal **1p**
4. a. scrierea ecuațiilor reacțiilor chimice **3p**
b. raționament corect (2p), calcule (1p), m $C_7H_6Cl_2$ = 12,88g **3p**
5. precizarea unui solvent **1p**

Subiectul D **10 puncte**

1.a. scrierea reacției chimice de polimerizare a propenei **1p**
b. raționament corect (1p), calcule (1p), n = 3000 **2p**
c. notarea utilizărilor polipropenei **2p**
2. raționament corect (1p), calcule (1p), raport molar =4:3 **2p**
3. raționament corect (1p), calcule (2p), m C_2H_2 =32,5Kg **3p**

SUBIECTUL al III – lea (25 de puncte)

Subiectul E **15 puncte**

1. scrierea ecuației reacției chimice de ardere a metanolului **1p**
2. raționament corect (2p), calcule (1p),Vaer = 3360 L **3p**
3. raționament corect (2p) identificarea substanțelor 2-propanol, acidul acetic, acetat de izopropil și scrierea corectă a formulelor de structură (3p) **5p**

4. a. scrierea ecuației reacției chimice de obținere a trinitratului de glicerină	**1p**
b.raționament corect (2p), calcule (1p), m(amestec nitrant)= 2400g	**3p**
c. notarea oricărei utilizări a trinitratului de glicerină	**1p**
5. notarea importanței biologice a acidului acetic	**1p**
Subiectul F	**10 puncte**
1. a. raționament corect (2p), calcule (1p), n=50	**3p**
b. scrierea ecuației reacției de condensare a valinei	**1p**
c. precizarea unei metode de identificare	**1p**
2. raționament corect (2p), calcule (1p), identificare aldoză $C_6H_{12}O_6$	**3p**
3. notarea a două proprietăți fizice ale celulozei	**2p**

Subiect selectat și prelucrat de :

Prof. Gabriela-Mihaela Micu - Colegiul Național Militar „Alexandru Ioan Cuza" Constanța

Bibliografie:

Chimie organică, Exerciții și probleme- liceu, editura Booklet, Loredana Neacșu

Simulare județeană - Examenul de bacalaureat național, Ianuarie 2023

Proba E. d)
Chimie organică

Varianta 2

- **Toate subiectele sunt obligatorii. Se acordă zece puncte din oficiu.**
- **Timpul de lucru efectiv este de trei ore.**

SUBIECTUL I **(40 de puncte)**

Subiectul A

Itemii de la 1 la 10 se referă la compuși organici ale căror formule de structură, notate cu litere de la (A) la (F), sunt prezentate mai jos:

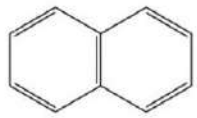

(A)

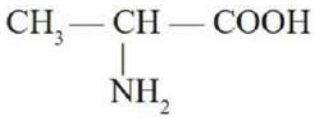

(B)

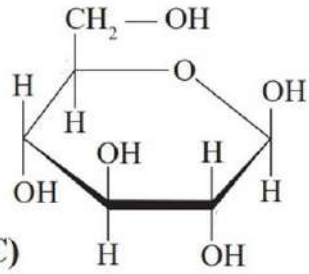

(C)

$CH_2{=}CH-CH_3$

(D)

CH_3-COOH

(E)

CH_3-CH_2-OH

(F)

Pentru fiecare item, notați pe foaia de examen numărul de ordine al itemului însoțit de litera corespunzătoare răspunsului corect. Fiecare item are un singur răspuns corect.

1. Este fals că:
a. (B) este α-alanina;
b. (E) formează amestec eterogen cu apa;
c. (B) are în moleculă 10 electroni neparticipanți;
d. (D) are în moleculă 8 legături sigma.

2. Conțin în molecula lor o grupă funcțională trivalentă compușii:
a. (C) și (E);
b. (C) și (F);
c. (B) și (E);
d. (B) și (F).

3. Sunt substanțe lichide în condiții standard de temperatură și presiune:
a. (B) și (D);
b. (C) și (D);
c. (A) și (C);
d. (E) și (F).

4. Au raportul atomic C : H = 1 : 2 compușii:
a. (C), (D) și (E);
b. (A), (D) și (F);
c. (B), (C) și (E);
d. (C), (E) și (F).

5. Substanța organică (C):
a. este α-D-glucopiranoza;
b. are raportul masic C : H : O = 1 :2 :1;
c. are caracter reducător;
d. are în moleculă patru atomi de carbon asimetric.

6. Referitor la compusul organic (B) este corectă afirmația:
a. are catenă ramificată;
b. prezintă caracter amfoter;
c. este un compus cu funcțiuni simple;
d. este insolubil în apă.

7. Prin adiția acidului clorhidric la compusul (D):
a. se obține un compus optic activ;
b. se obține 1-cloropropan;
c. se respectă regula lui Markovnikov;
d. se obține un compus nesaturat.

8. O soluție apoasă a compusului (E) cu volumul de 200 mL conține 12 g compus (E). Afirmația adevărată este:

a. soluția are concentrația molară 0,1 mol/L;
b. la adăugarea de turnesol, soluția devine albastră;
c. soluția conține 0,5 mol compus (E);
d. soluția are concentrația molară 1 mol/L.

9. Hidrocarbura (A):

a. conține zece atomi de carbon terțiar;
b. are proprietatea de a sublima;
c. este lichidă în condiții standard;
d. nu este solubilă în toluen.

10. Referitor la compusul organic (F) este falsă afirmația:

a. are raportul masic C : O = 2 : 3;
b. este un lichid incolor, miscibil cu apa;
c. este antidot în cazul intoxicării cu metanol;
d. este solvent pentru lacuri și vopsele.

30 puncte

SUBIECTUL B.

Citiți următoarele enunțuri. Dacă apreciați că enunțul este adevărat scrieți, pe foaia de examen, numărul de ordine al enunțului și litera A. Dacă apreciați că enunțul este fals scrieți, pe foaia de examen, numărul de ordine al enunțului și litera F.

1. Al doilea termen din seria omoloagă a alchinelor este propina.
2. Prin dehidrohalogenarea 2-bromobutanului se formează majoritar 1-butena.
3. Celuloza este solubilă în reactiv Schweitzer.
4. 2,2,4-trimetilpentanul are cifra octanică C.O. = 100.
5. Peptidele sunt produși de hidroliză totală a proteinelor.

10 puncte

SUBIECTUL al II-lea **(25 de puncte)**

SUBIECTUL C.

1. Un alcan (A) are în moleculă 13 legături covalente sigma.

a. Determinaţi formula moleculară a alcanului (A) și formula de structură, dacă are în moleculă doar atomi de carbon primar și terţiar.

b. Scrieți ecuația reacției chimice care stă la baza utilizării alcanului (A) drept combustibil.

5 puncte

2. O hidrocarbură (H) are denumirea științifică (I.U.P.A.C.) 3-etil-1-pentenă.

a. Scrieți formula de structură a hidrocarburii (H).

b. Scrieți formula de structură a unui izomer cu catenă aciclică al hidrocarburii (H), care conține în moleculă numărul maxim posibil de atomi de carbon secundar. ***2 puncte***

3. Prin adiția acidului clorhidric la acetilenă se obține un monomer (M) utilizat la fabricarea maselor plastice.

a. Scrieți ecuația reacției de obținere a monomerului (M), precizând condițiile de reacție.

b. Calculați randamentul reacției de adiție, dacă din 8,96 L de acetilenă, măsurați în condiții normale de temperatură și presiune, s-au obținut 20 g de monomer (M). ***5 puncte***

4. Notați o utilizare a etenei. ***1 punct***

5. Notați două proprietăți fizice ale metanului, în condiții standard de temperatură și presiune.

2 puncte

Subiectul D.

1. **a.** Scrieți ecuația reacției chimice de obținere a izopropilbenzenului prin alchilarea benzenului cu propenă. Utilizați formule de structură pentru compușii organici.

b. Notați catalizatorul reacției de alchilare a benzenului cu propenă. ***3 puncte***

2. Se alchilează 156 kg benzen pentru obținerea izopropilbenzenului, cu un randament de 75%. Calculați masa de izopropilbenzen obținută, exprimată în kilograme și volumul de propenă necesar alchilării, exprimat în metri cubi, măsurat în condiții normale de temperatură și presiune.

5 puncte

3. Notați două proprietăți fizice ale benzenului, în condiții standard de temperatură și presiune.

2 puncte

SUBIECTUL al III-lea **(25 de puncte)**

Subiectul E.

1. Scrieți ecuația reacției chimice de fermentație alcoolică a glucozei, utilizând formulele moleculare ale compușilor organici. ***2 puncte***

2. Determinați masa soluției de etanol de concentrație procentuală masică 92% care se poate obține prin fermentația alcoolică a 54 kg glucoză. ***3 puncte***

3. a. Uleiul de migdale conține 80% trioleină. Scrieți formula de structură plană a trioleinei.

b. Precizați importanța practică a reacției de hidrogenare a grăsimilor lichide. ***3 puncte***

4. **a.** Scrieți ecuația reacției dintre acidul acetic și carbonatul de calciu.

b. Calculați masa de calcar care conține 80% carbonat de calciu, (procente masice) exprimată în grame, consumată la tratarea acestuia cu 400 mL soluție de acid acetic, de concentrație 0,1 M. Se consideră că impuritățile sunt inerte din punct de vedere chimic. ***5 puncte***

5. Aspirina conţine ca substanţă activă acidul acetilsalicilic. Scrieţi ecuaţia reacţiei de hidroliză a acidului acetilsalicilic, în mediu acid. ***2 puncte***

Subiectul F.

1. La hidroliza totală a 0,1 mol dintr-o peptidă s-au format 17,8 g α-alanină și 11,7 g de valină.

a. Determinați raportul molar α-alanină : valină din amestecul obținut la hidroliză.

b. Scrieți formula de structură plană a izomerului peptidei în care valina este aminoacidul C-terminal. ***5 puncte***

2. a. Scrieți ecuația reacției de condensare a α-D-glucopiranozei cu β-D-fructofuranoza, pentru obținerea zaharozei. Utilizați formule de structură Haworth.

b. Notați o proprietate fizică a zaharozei, în condiții standard. ***4 puncte***

3.

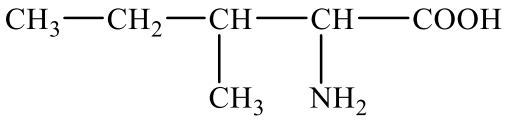

Notați numărul de izomeri optici ai compusului organic cu formula de structură:

1 punct

Numere atomice:O-6;N-7.

Mase atomice: H-1; C-12; N-14; O-16; Cl-35,5; Ca-40.

Volumul molar (condiții normale): $V = 22,4\ L \cdot mol^{-1}$

Simulare județeană- Examenul de bacalaureat național, Ianuarie 2023
Proba E. d)
Chimie organică
BAREM DE EVALUARE ȘI DE NOTARE

Varianta 2

• Se punctează orice modalitate de rezolvare corectă a cerințelor.
• Nu se acordă fracțiuni de punct, dar se pot acorda punctaje intermediare pentru rezolvări parțiale, în limitele punctajului indicat în barem.
• Se acordă zece puncte din oficiu. Nota finală se calculează prin împărțirea la zece a punctajului total acordat pentru lucrare.

SUBIECTUL I **(40 puncte)**

Subiectul A **30 puncte**

1. b; **2.** c; **3.** d; **4.** a; **5.** c; **6**. b; **7**. c; **8.** d; **9.** b; **10.** a. (10x3p)

Subiectul B **10 puncte**

1. A; **2.** F; **3.** A; **4.** A; **5.** F. (5x2p)

SUBIECTUL al II-lea **(25 puncte)**

Subiectul C **15 puncte**

1. **a**. raționament corect (1p), calcule (1p), (A): C_4H_{10} **2 p**
scrierea formulei de structură a alcanului 2-metilpropan **1 p**
b. scrierea ecuației reacției de ardere a alcanului **2 p**
2. **a.** scrierea formulei de structură a 3-etil-1-pentenei **1 p**
b. scrierea formulei de structură a unui izomer **1 p**
3. a. scrierea ecuației reacției de adiție a HCl la acetilenă(2p); condițiile de reacție (1p) **3 p**
b. raționament corect (1p), calcule (1p), randamentul η=80% **2 p**
4. notarea unei utilizări a etenei **1 p**
5. notarea oricăror două proprietăți fizice ale metanului, în condiții standard **2 p**

Subiectul D **10 puncte**

1. a. scrierea ecuației reacției de alchilare a benzenului cu propena **2 p**
b. notarea catalizatorului reacției de alchilare a benzenului cu propena **1 p**
2. raționament corect (3p), calcule (2p), $m_{C_9H_{12}}$ =180 kg , $V_{C_3H_6}$=44,8 m^3 **5 p**
3. notarea oricăror două proprietăți fizice ale benzenului, în condiții standard **2 p**

SUBIECTUL al III-lea **(25 puncte)**

Subiectul E **15 puncte**

1. scrierea ecuației reacției de fermentație alcoolică a glucozei -pentru scrierea corectă a formulelor chimice ale reactanților și ale produșilor de reacție (1p), pentru notarea coeficienților stoechiometrici ai ecuației reacției (1p) **2 p**
2. raționament corect (2p), calcule (1p), m_s = 30 kg soluție **3 p**
3. a. scrierea formulei de structură a trioleinei **2 p**
b. precizarea importanței practice a hidrogenării grăsimilor lichide **1 p**
4. a. scrierea ecuației reacției dintre acidul acetic și carbonatul de calciu- pentru scrierea corectă a formulelor chimice ale reactanților și ale produșilor de reacție (1p), pentru notarea coeficienților stoechiometrici ai ecuației reacției (1p) **2 p**
b. raționament corect (2p), calcule (1p), m = 2,5 g calcar **3 p**
5. scrierea ecuației reacției de hidroliză a acidului acetilsalicilic ,în mediu acid **2 p**

Subiectul F	**10 puncte**
1. a. raționament corect (2p), calcule (1p), raportul molar α-alanină : valină = 2: 1	**3 p**
b. scrierea formulei de structură plană a izomerului ala-ala-val	**2 p**
2. a. scrierea ecuației reacției de condensare a α-D-glucopiranozei cu β-D-fructofuranoza	**3 p**
b. notarea oricărei proprietăți fizice a zaharozei	**1 p**
3. notarea numărului de izomeri optici din molecula compusului organic: 4	**1 p**

Subiect e selectat și prelucrat de :

Prof.Manole Liliana, Liceul Teoretic "Anghel Saligny" Cernavoda

Prof.Gina Marin , Colegiul Național Mircea cel Bătrân Constanța

Bibliografie:

1. Alexandrescu Elena , Zaharia Viorica, Nedelcu Mariana – Manual Chimie clasa a X-a, Editura LVS Crepuscul, Ploiești 2005
2. Alexandrescu Elena , Zaharia Viorica, Nedelcu Mariana –Manual Chimie clasa a XI-a, Editura LVS Crepuscul, Ploiești 2006
3. Chimie organică, Exerciții și probleme- liceu, editura Booklet, Loredana Neacșu
4. https://rocnee.eu/testeantrenament/

Inspectoratul Școlar Județean Constanța

Simulare județeană - Examenul de bacalaureat naţional, Ianuarie 2023

Proba E. d)
Chimie organică

Varianta 3

- **Toatesubiectelesuntobligatorii. Se acordăzecepuncte din oficiu.**
- **Timpul de lucruefectiveste de trei ore.**

SUBIECTUL I (40 de puncte)

Subiectul A

Itemii de la 1 la 10 se referă la compuși organici ale căror formule de structură, notate cu litere de la (A) la (F), sunt prezentate mai jos:

(A) 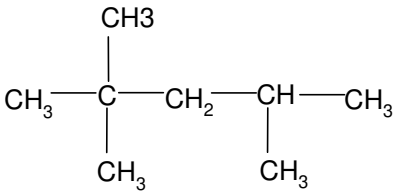

(B) 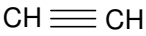

(C) 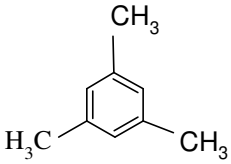

(D) 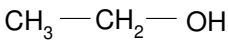

(E) 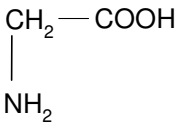

(F) 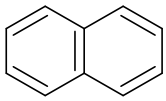

Pentrufiecare item, notațipefoaia de examennumărul de ordine al itemuluiînsoțit de literacorespunzătoarerăspunsuluicorect.Fiecare item are unsingurrăspunscorect.

1.Sunthidrocarburiaromatice:

a. (A) și (C);
b. (D) și (F);
c. (C) și (F);
d. (E) și (F).

2. Numărulcompușilor care conțincelpuținun atom de carbon terțiareste:

a. 1;
b. 4;
c.3;
d. 6.

3. Compusul organic (A):

a. se numeșteizooctan;
b. arerezistențămică la detonație;
c. arecifraoctanică 0;
d. are 26 de legături σ înmoleculă.

4. Este adevărat că:

a. (B) este insolubil în apă;
b. (D) este lichid în condiții normale;
c. (A) participă la reacții de adiție;
d. (F) este solubil în apă.

5. Compusul organic (C):

a. este un compus nesaturat;
b. conține 9 legături C-C în moleculă;
c. conține 9 atomi în moleculă;
d. este un compus organic cu funcțiuni.

6. Compusul organic (E):

a. este solid în condiții normale;
b. prezintă un atom de carbon asimetric;
c. se numește α-alanină;
d. este insolubil în apă.

7. Este fals că:

a. (A) este un izoalcan;
b. reacția lui (B) cu oxigenul este endotermă;
c. (D) este utilizat ca dezinfectant;
d. (F) este o hidrocarbură dinucleară.

8. Hidrogenarea compusului (B) cu formare de etenă se realizează în prezență de:

a. Ni;
b. $HgSO_4$;
c. H_2SO_4;
d. Pd/Pb^{2+}.

9. Conțin aceeași masă de hidrogen ca în 3 mol de (D):

a. 11,4 g (A);
b. 0,1 mol (A);
c. 15 mol (C);
d. 180 g (C).

10. În 1,5 g (E) se găsesc:

a. 6,40 g O;
b. 0,14 g N;
c. 0,48 g C;
d. 0,20 g H.

30 puncte

Subiectul B

Citiți următoarele enunțuri. Dacă apreciați că enunțul este adevărat scrieți, pe foaia de examen, numărul de ordine al enunțului și litera A. Dacă apreciați că enunțul este fals scrieți, pe foaia de examen, numărul de ordine al enunțului și litera F.

1. În molecula acidului salicilic se găsesc doi atomi de oxigen.
2. Alcanii cu aceeași formulă moleculară sunt omologi.
3. Deshidratarea etanolului este o reacție de adiție.
4. α-alanil-glicina conține un atom de carbon asimetric în moleculă.
5. Celuloza este insolubilă în apă.

10 puncte

SUBIECTUL al II-lea **(25 de puncte)**

Subiectul C

1. În molecula unui izoalcan (A), raportul de masă C:H este de 36:7. Știind că izoalcanul conține în moleculă un atom de carbon cuaternar:

a. Determinați formula moleculară a izoalcanului.
b. Scrieți formula de structură și denumirea IUPAC a acestuia.
c.Scrieți formula de structură a unui izomer de catenă al compusului (A). **4 puncte**

2. O hidrocarbură (B) are denumirea IUPAC 3-etil-2-pentenă.

a. Scrieți formula de structură a hidrocarburii (B).
b. Scrieți formula de structură a unui izomer cu catenă aciclică al hidrocarburii (B), care conține în moleculă 2 atomi de carbon cuaternar. **2 puncte**

3. Metanul și propanul sunt utilizați drept combustibili. Scrie ecuațiile reacțiilor de ardere a unui amestec de metan și propan. **4 puncte**

4. Un amestec format din metan și propan, aflate în raport molar3:1, este supus arderii. Știind că s-au degajat 67,2 L CO_2, măsurați în condiții normale de temperatură și presiune, determinați cantitatea de metan din amestec, exprimată în moli. **3 puncte**

5. Notați două proprietăți fizice ale n-butanului, în condiții standard de temperatură și presiune.

2 puncte

Subiectul D

1. Scrieți ecuațiile reacțiilor de mononitrare și dinitrare a naftalinei, cu formare de 1-nitronaftalină, respectiv 1,5-dinitronaftalină.

4 puncte

2. Se supun reacției de nitrare 102,4 g naftalină. Se obține un amestec de reacție care conține mono și dinitronaftalină în raport molar de 1:2, alături de 25,6 g naftalină nereacționată. Determinați masa de masa de amestec nitrant consumat, exprimată în grame, știind că amestecul nitrant conține 63% acid azotic, procente de masă. **4 puncte**

3. Notați două utilizări ale benzenului. **2 puncte**

SUBIECTUL al III-lea (25 de puncte)

Subiectul E

1. Se consideră schema de transformări:

(I) $A + O_2 \xrightarrow{\text{Mycoderma aceti}} CH_3COOH + H_2O$

(II) $CH_3COOH + NaHCO_3 \longrightarrow B + D + E$

(III) $CH_3COOH + F \longrightarrow B + E$

Scrieți ecuațiile reacțiilor din schema de transformări. **6 puncte**

2. Scrieți ecuația reacției de ardere a etanolului. **2 puncte**

3. O probă de etanol, cu masa de x g, a fost arsă în aer. Știind că s-au consumat 672 L aer (cu 20% O_2, procente de volum) măsurați în condiții normale de temperatură și presiune, determinați valoarea lui x. **3 puncte**

4. Un mol detergent neionic, cu formula de structură

$$CH_3 -(CH_2)_x\text{-}O\text{-}(CH_2\text{-}CH_2\text{-}O)_y\text{-}H,$$

conține 96 g de atomi de carbon secundar, iar raportul dintre masa atomilor de oxigen și masa atomilor de carbon este de 8:15. Determinați numărul atomilor de carbon din moleculă.

3 puncte

5. Notați o proprietate fizică a etanolului, în condiții standard de temperatură și presiune.

1 punct

Subiectul F

1. La hidroliza parțială a unei pentapeptide(P) se obține un amestec format din patru dipeptide: glicil-serină, seril-valină, valil-lisină, lisil-glicină. Scrieți o formulă de structură pentru pentapeptida (P). **3 puncte**

2. a. Scrieți ecuația reacției dintre glucoză și reactivul Tollens. Utilizați formule de structură pentru compușii organici.

b. O probă de soluție de glucoză, cu masa de 9 g, este tratată cu reactiv Tollens. În urma reacției s-au depus 5,4 g argint. Calculați concentrația procentuală de masă a soluției de glucoză.

5 puncte

3. Scrieți formulele de structură plane corespunzătoare celor doi enantiomeri ai 2-bromobutanului.

2 puncte

Mase atomice: H-1; C-12; N-14; O-16; Ag-108.

Volum molar (condiții normale): $V_M = 22,4\ L \cdot mol^{-1}$

Simulare județeană- Examenul de bacalaureat național, Ianuarie 2023
Proba E. d)
Chimie organică
BAREM DE EVALUARE ŞI DE NOTARE

Varianta 3

• Se punctează orice modalitate de rezolvare corectă a cerinţelor.
• Nu se acordă fracţiuni de punct, dar se pot acorda punctaje intermediare pentru rezolvări parţiale, în limitele punctajului indicat în barem.
• Se acordă zece puncte din oficiu. Nota finală se calculează prin împărţirea la zece a punctajului total acordat pentru lucrare.

SUBIECTUL I (40 de puncte)

Pentru itemii acestui subiect, în situația în care, candidatul scrie numărul itemului însoțit de mai multe litere și nu de o singură literă, așa cum prevede cerința, se acordă 0 puncte.

Subiectul A	**30 de puncte**
1-c; 2-b; 3-a; 4-b; 5-b; 6-a; 7-b; 8-d; 9-d; 10-c.	(10x3p)
Subiectul B	**10 puncte**
1-F; 2-F; 3-F; 4-A; 5-A.	(5x2p)

SUBIECTUL al II-lea (25 de puncte)

Subiectul C	**15 puncte**
1. a. raționament corect, formula moleculară a lui (A): C_6H_{14}	1 p
b. scrierea corectă a formulei de structură și a denumirii: 2,2-dimetil-butan	2 p
c. scrierea corectă a formulei de structură pentru un izomer al lui (A)	1 p
2. a. scrierea corectă a formulei de structură a hidrocarburii (B)	1 p
b. scrierea corectă a formulei de structură pentru izomerul lui (B)	1 p
3. scriere corectă a ecuațiilor reacțiilor de ardere pentru metan și propan:	
-pentru scrierea corectă a reactanților și produșilor de reacție (2x1p)	2 p
-pentru notarea coeficienților stoechiometrici (2x1p)	2 p
4. -raționament corect	2 p
-calcule: 1,5 mol CH_4	1 p
5. notarea oricăror două proprietăți fizice pentru n-butan.	2 p
Subiectul D	**10 puncte**
1. scrierea corectă a ecuațiilor reacțiilor de mononitrare și dinitrare a naftalinei:	
-pentru scrierea corectă a formulelor reactanților și produșilor de reacție (2x1 p)	2 p
-pentru notarea coeficienților stoechiometrici (2x1 p)	2 p
2. -raționament corect	3 p
-calcule: m=100 g amestec nitrant	1 p
3. notarea oricăror două utilizări ale benzenului	2 p

SUBIECTUL al III - lea **(25 de puncte)**

Subiectul E **15 puncte**

1. scrierea ecuațiilor reacțiilor din schema de transformări:

(I) $CH_3\text{-}CH_2\text{-}OH + O_2 \xrightarrow{\text{Mycoderma aceti}} CH_3COOH + H_2O$ 2 p

(II) $CH_3COOH + NaHCO_3 \longrightarrow CH_3COONa + CO_2 + H_2O$ 2 p

(III) $CH_3COOH + NaOH \longrightarrow CH_3COONa + H_2O$ 2 p

2. scrierea ecuației reacției de ardere a etanolului:

pentru scrierea formulelor chimice ale reactanților și produșilor de reacție 1 p

pentru notarea coeficienților stoechiometrici 1 p

3. raționament corect 2 p

calcule, x = 92 g 1 p

4. raționament corect 2 p

calcule, 40 atomi de carbon 1 p

5. scrierea oricărei proprietăți fizice a etanolului 1 p

Subiectul F **10 puncte**

1. scrierea unei formule de structură pentru pentapeptidul (P) 3 p

2. a. scrierea ecuației reacției glucozei cu reactiv Tollens:

pentru scrierea formulelor reactanților și produșilor de reacție 1 p

pentru notarea coeficienților stoechiometrici 1 p

b. raționament corect 2 p

calcule, c = 50% 1 p

3. scrierea formulelor de structură pentru enantiomerii 2-bromobutanului 2 p

Subiect selectat și prelucrat de:

Prof. Bouariu Teodor-Cătălin – Liceul Tehnologic "Dragomir Hurmuzescu" Medgidia

Bibliografie:

1. L. Vlădescu, C.T. Mihăilă, L.I. Doicin – Manual de CHIMIE pentru clasa a 10-a, Grup Editorial ART, București, 2005
2. E. Alexandrescu, V. Zaharia, M. Nedelcu – Manual de CHIMIE pentru clasa a XI-a, Editura LVS Crepuscul, Ploiești, 2006
3. Model de variantă pentru Examenul național de bacalaureat 2023, Proba E. d) Chimie organică, Ministerul Educației – Centrul Național de Politici și Evaluare în Educație

Simularea examenului de bacalaureat naţional, ianuarie 2023
Proba E. d)
Geografie

Profilul umanist din filiera teoretică, profilul servicii din filiera tehnologică și toate profilurile și specializările din filiera vocaţională, cu excepția profilului militar

- **Toate subiectele sunt obligatorii. Se acordă 10 puncte din oficiu.**
- **Timpul efectiv de lucru este de 3 ore.**

Varianta 1

SUBIECTUL I **(30 de puncte)**

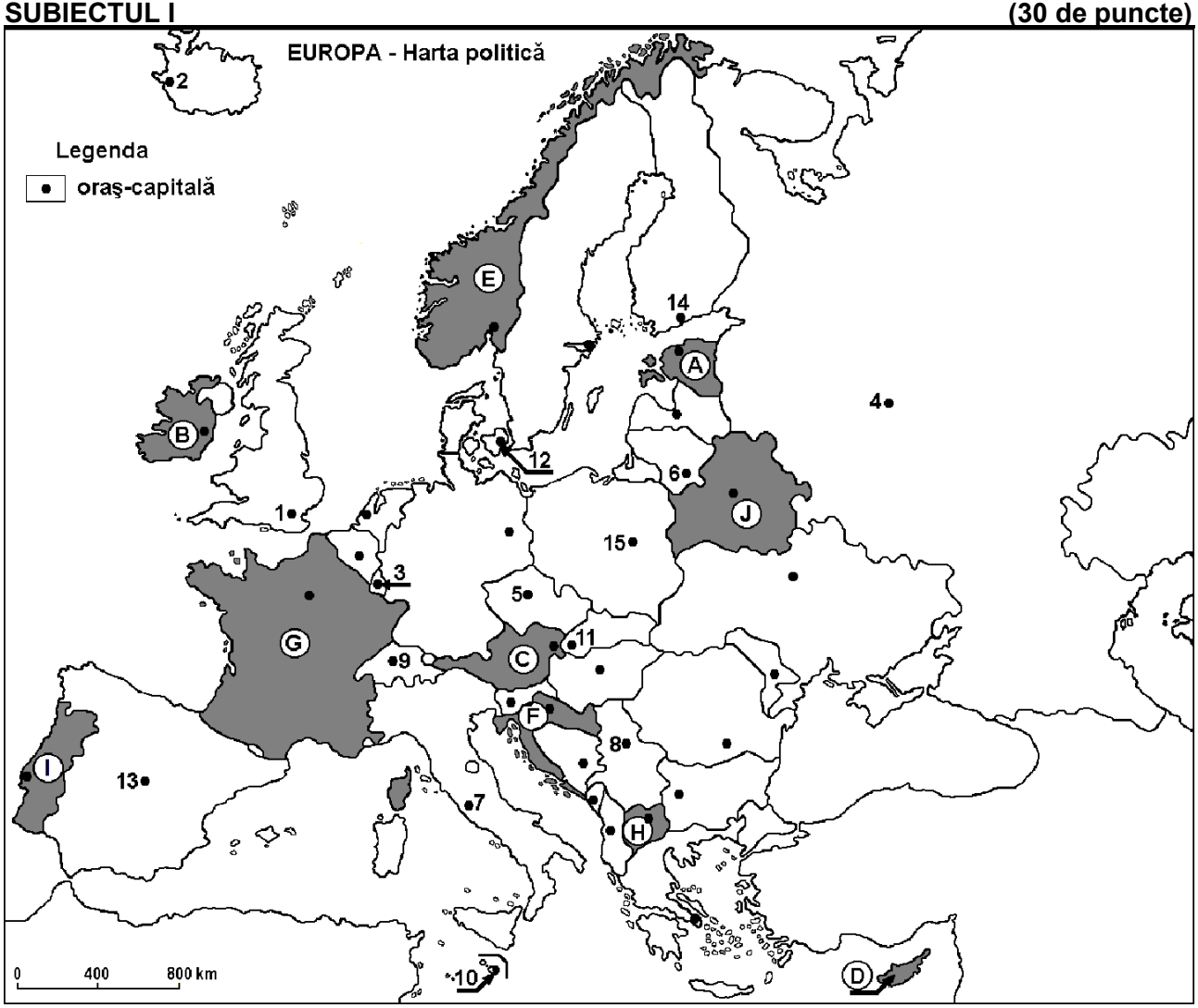

Harta de mai sus se referă la subiectul I A – D. Pe hartă sunt marcate state cu litere și orașe - capitală cu numere.

A. Precizaţi:
1. numele statului marcat, pe hartă, cu litera **I**;
2. numele orașului-capitală marcat, pe hartă, cu numărul **5**. **4 puncte**

B. Scrieţi, pe foaia de examen, răspunsurile corecte care completează afirmaţiile de mai jos:
1. Orașul-capitală Valetta este marcat, pe hartă, cu numărul ...
2. Fluviul Pad străbate teritoriul statului a cărui capitală este orașul marcat, pe hartă, cu numărul ...
3. Statul marcat, pe hartă, cu litera **J** se numește ... **6 puncte**

C. Scrieţi, pe foaia de examen, litera corespunzătoare răspunsului corect pentru fiecare dintre afirmaţiile de mai jos:
1. Munții Alpii Dinarici se desfășoară pe teritoriul statului marcat, pe hartă, cu litera:
a. C **b.** E **c.** F **d.** G **2 puncte**

2. Influențe climatice de ariditate se manifestă în orașul-capitală marcat, pe hartă, cu numărul:

a. 1 **b.** 4 **c.** 9 **d.** 10 **2 puncte**

3. Vegetație de tip maquis se găsește pe teritoriul statului marcat, pe hartă, cu litera:

a. B **b.** E **c.** G **d.** J **2 puncte**

4. Râul Vistula străbate orașul-capitală marcat, pe hartă, cu numărul:

a. 3 **b.** 4 **c.** 11 **d.** 15 **2 puncte**

5. Capitala statului marcat, pe hartă, cu litera **H** se numește:

a. Ljubljana **b.** Podgorica **c.** Sarajevo **d.** Skopje **2 puncte**

D. Precizaţi trei deosebiri între **clima** statului marcat, pe hartă, cu litera **B** și **clima** statului marcat, pe hartă, cu litera **D**.

Nota 1: Deosebirile se pot referi la oricare dintre următoarele elemente de climă: factori genetici, tip de climă, temperaturi medii anuale/vara/iarna, amplitudine termică, precipitații medii anuale/vara/iarna, vânturi cu frecvență ridicată, alte aspecte climatice.

Nota 2: Punctajul complet va fi acordat numai dacă deosebirile vor fi prezentate comparativ şi nu separat.

Nota 3: Nu este necesară precizarea numelor statelor, se poate face referire la statele respective cu literele cu care sunt marcate pe hartă.

6 puncte

E. Prezentați doi factori care explică diversitatea învelișului biopedogeografic din Europa.

4 puncte

SUBIECTUL al II-lea **(30 de puncte)**

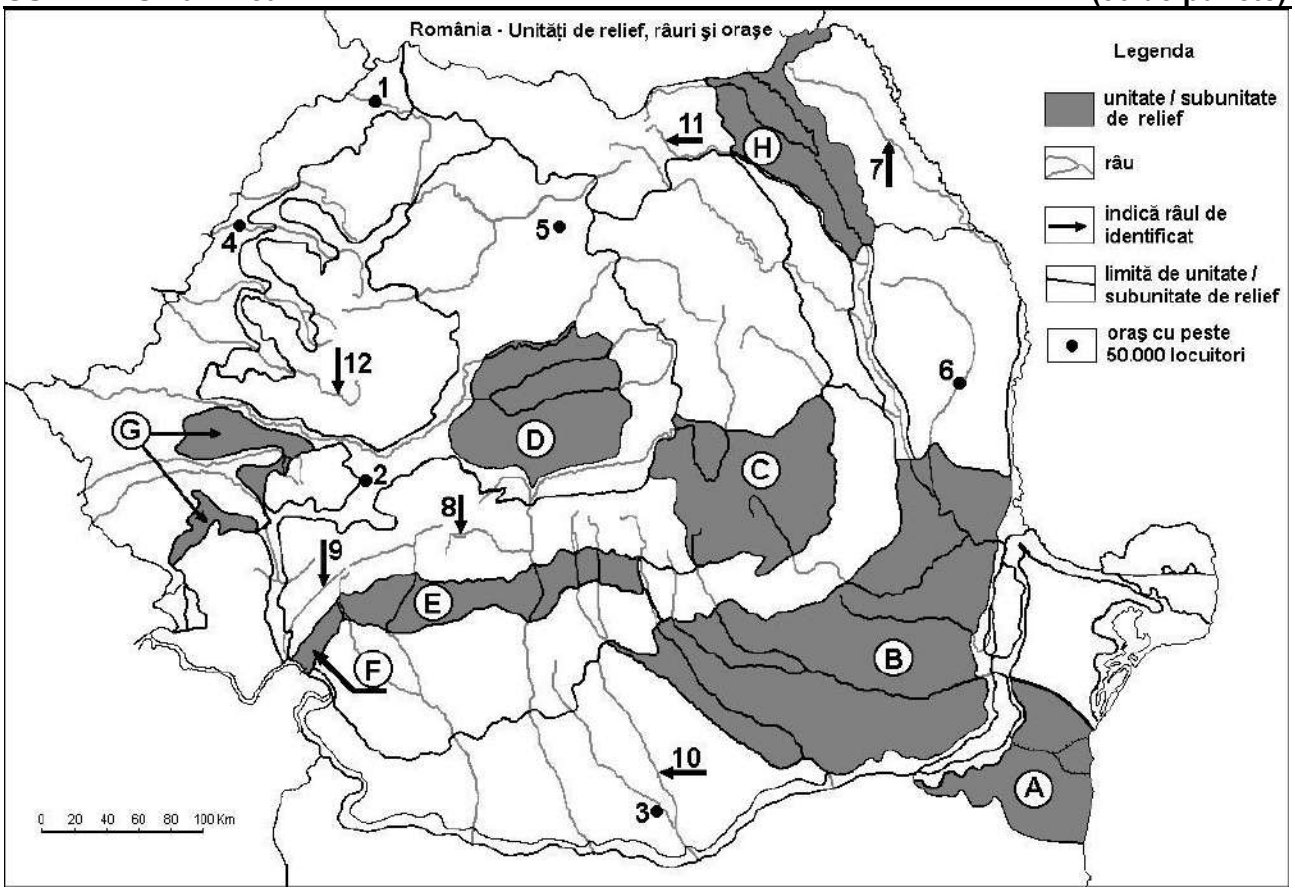

Harta de mai sus se referă la subiectul II A – D. Pe hartă sunt marcate unităţi de relief cu litere, orașe cu numere de la 1 la 6 și râuri cu numere de la 7 la 12.

A. Precizaţi:

1. numele orașului marcat, pe hartă, cu numărul **3**;

2. numele râului marcat, pe hartă, cu numărul **10**. **4 puncte**

B. Scrieţi, pe foaia de examen, răspunsurile corecte care completează afirmaţiile de mai jos:

1. Râul marcat, pe hartă, cu numărul **9** se numește...

2. Este traversat de râul Bârlad orașul marcat, pe hartă, cu numărul ...
3. Orașul Mediaș este situat în unitatea de relief marcată, pe hartă, cu litera ... **6 puncte**

C. Scrieţi, pe foaia de examen, litera corespunzătoare răspunsului corect pentru fiecare dintre afirmaţiile de mai jos:

1. Vegetație de stepă se dezvoltă în unitatea de relief marcată, pe hartă, cu litera:
a. B **b.** D **c.** E **d.** F **2 puncte**

2. Canalul Dunăre-Marea Neagră se găsește în unitatea de relief marcată, pe hartă, cu litera:
a. A **b.** B **c.** C **d.** D **2 puncte**

3. Râul marcat, pe hartă, cu numărul **8** se numește:
a. Cibin **b.** Jiu **c.** Lotru **d.** Motru **2 puncte**

4. Influențe climatice scandinavo-baltice se resimt în unitatea de relief, marcată de hartă, cu litera:
a. B **b.** D **c.** G **d.** H **2 puncte**

5. Soluri din clasa spodosoluri (tip brune acide) se găsesc în unitatea de relief marcată, pe hartă, cu litera:
a. A **b.** B **c.** C **d.** G **2 puncte**

D. Precizaţi trei deosebiri între **relieful** unităţii marcate, pe hartă, cu litera **A** și **relieful** unităţii marcate, pe hartă, cu litera **C**.

Nota 1: Deosebirile se pot referi la oricare dintre următoarele aspecte ale reliefului: mod de formare, categorii/tipuri de roci pe care s-a format relieful, altitudini, grad de fragmentare, trepte de relief, tipuri genetice de relief, orientarea culmilor și a văilor principale, dispunerea depresiunilor, alte aspecte specifice ale reliefului.
Nota 2: Punctajul complet va fi acordat numai dacă deosebirile vor fi prezentate comparativ și nu separat.
Nota 3: Nu este necesară precizarea numelor unităților de relief, se poate face referire la unitățile de relief respective cu literele cu care sunt marcate pe hartă. **6 puncte**

E. Referitor la Delta Dunării, prezentați:
1. o caracteristică a reliefului;
2. o influență climatică;
3. un tip de lac;
4. o caracteristică a vegetației.

4 puncte

SUBIECTUL al III-lea **(30 de puncte)**

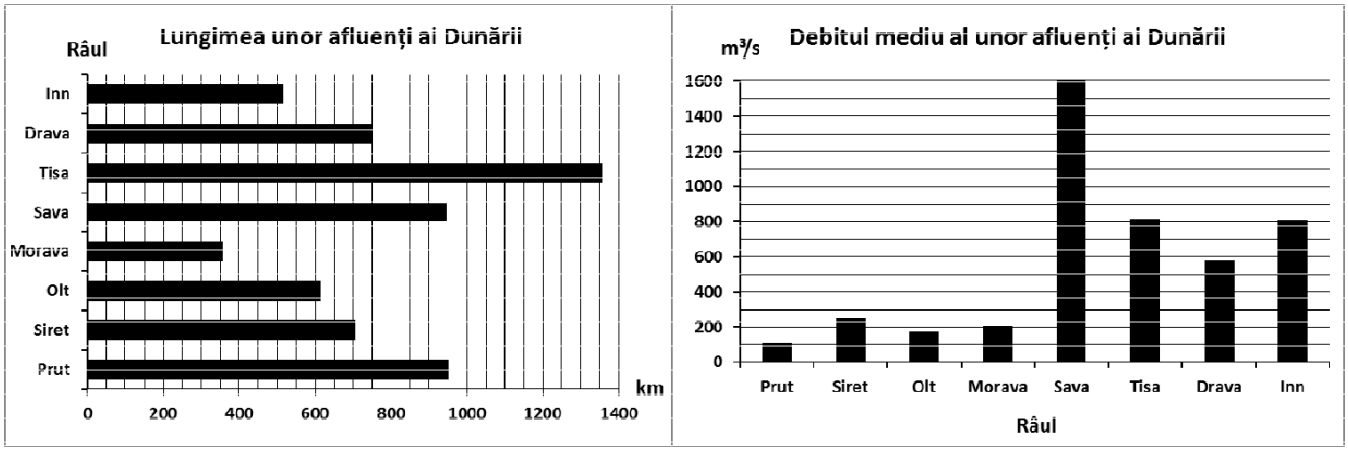

Reprezentările grafice de mai jos se referă la subiectul **III A-B** și prezintă lungimea și debitul mediu anual ale unor afluenți ai Dunării.

A. Precizaţi:
1. numele celui mai lung afluent al Dunării și lungimea acestuia;
2. numele afluentului Dunării cu cel mai mare debit mediu anual și valoarea debitului. **4 puncte**

B. 1. Prezentați o cauză a diferenţei de debit dintre râurile Sava și Prut, deși acestea au lungimi aproximativ egale.
2. Prezentați o cauză a debitelor aproximativ egale ale râurilor Inn și Tisa, deși râul Tisa are o lungime mult mai mare decât de râul Inn.
3. Precizați numele a doi afluenți ai Dunării care străbat Austria. **6 puncte**

C. Pentru **Italia**, precizaţi:
1. două unităţi de relief;
2. două tipuri de climă;
3. două cursuri de apă;
4. două state vecine;
5. două orașe.

10 puncte

D. Tabelul de mai jos reprezintă lungimea a două râuri ale României.

Râul	**Lungimea pe teritoriul României (Km)**	**Lungimea totală (Km)**
Mureș	718	766
Siret	559	647

Precizați:

1. lungimea râului Mureș în afara granițelor României
2. lungimea râului Siret în afara granițelor României
3. numele râului în care se varsă râul Mureș
4. o unitate de relief traversată de Mureș
5. numele statului de unde izvorăște râul Siret
6. un afluent al râului Mureș

6 puncte

E. Explicați:
1. lipsa viețuitoarelor din Marea Neagră, la peste 200 m adâncime.
2. faptul că în Islanda pădurile ocupă suprafețe reduse.

4 puncte

Inspectoratul Școlar Județean Constanța

Simulare județeană - Examenul național de bacalaureat, ianuarie 2023
Proba E. d) Geografie
Europa – România – Uniunea Europeană
BAREM DE EVALUARE ŞI DE NOTARE

Profilul umanist din filiera teoretică, profilul servicii din filiera tehnologică și toate profilurile și specializările din filiera vocaţională, cu excepția profilului militar

- **Se punctează orice modalitate de rezolvare corectă a cerinţelor.**
- **Nu se acordă fracţiuni de punct. Nu se acordă punctaje intermediare, altele decât cele precizate explicit prin barem.**
- **Se acordă 10 puncte din oficiu. Nota finală se calculează prin împărţirea la 10 a punctajului total obținut pentru lucrare.**

SUBIECTUL I **(30 de puncte)**

A. Se acordă câte 2p pentru fiecare răspuns corect:
1. **I** – Portugalia; 2. **5** – Praga. **Total (1+2) = 4 puncte**

B. Se acordă câte 2p pentru fiecare răspuns corect:
1. 10; 2. 7; 3. Belarus. **Total (1+2+3) = 6 puncte**

C. Se acordă câte 2p pentru fiecare răspuns corect:
1. **c**; 2. **b**; 3. **c**; 4. **d**; 5. **d**. **Total (1+2+3+4+5) = 10 puncte**

D. Se acordă câte 2p pentru fiecare deosebire corect formulată între clima Irlandei și clima Ciprului. Pentru răspunsuri parţial corecte se acordă câte 1p.
Nota 1: *Deosebirile se pot referi la oricare dintre următoarele elemente de* ***climă****: factori genetici, tip de climă, temperaturi medii anuale/vara/iarna, amplitudine termică, precipitaţii medii anuale/vara/iarna, vânturi cu frecvenţă ridicată, alte aspecte climatice.*
Nota 2: *Punctajul complet va fi acordat numai dacă deosebirile vor fi prezentate comparativ şi nu separat. Pentru prezentarea separată a celor două state se acordă jumătate din punctaj.*
Nota 3*:* ***Nu*** *este necesară precizarea numelor statelor, se poate face referire la statele respective cu literele cu care sunt marcate pe hartă.*
Pentru fiecare răspuns parţial corect/incomplet se acordă **1p**. *De exemplu, în situația în care candidatul precizează, „În statul marcat, pe hartă, cu litera E se înregistrează temperaturi mai scăzute comparativ cu statul marcat, pe hartă, cu litera I, unde temperaturile sunt mai ridicate”, dar nu precizează concret valoarea temperaturilor, se acordă 1p.* **Total 6 puncte**

E. Se acordă câte **2 puncte** pentru fiecare răspuns corect prezentat. Pentru răspuns parţial corect/incomplet se acordă 1p. **Total 4 puncte**

SUBIECTUL al II-lea **(30 de puncte)**

A. Se acordă câte 2p pentru fiecare răspuns corect:
1. **3** – Alexandria; 2. **10** – Teleorman. **Total (1+2) = 4 puncte**

B. Se acordă câte 2p pentru fiecare răspuns corect:
1. Cerna; 2. 6; 3. D. **Total (1+2+3) = 6 puncte**

C. Se acordă câte 2p pentru fiecare răspuns corect:
1. **a**; 2. **a**; 3. **c**; 4. **b**; 5. **c**. **Total (1+2+3+4+5) = 10 puncte**

D. Se acordă câte **2 puncte** pentru fiecare deosebire corect formulată între **relieful** Podișului Dobrogei de Sud **(A)** şi Carpaților Curburii **(C).**
Nota 1: *Deosebirile se pot referi la oricare dintre următoarele aspecte ale* ***reliefului****: mod de formare, categorii/tipuri de roci, altitudini, grad de fragmentare, trepte de relief, tipuri genetice de relief, orientarea culmilor şi a văilor principale, dispunerea depresiunilor, alte aspecte specifice ale reliefului.*
Nota 2: *Punctajul complet va fi acordat numai dacă deosebirile vor fi prezentate comparativ şi nu separat. Pentru tratarea separată a celor două unităţi de relief se acordă jumătate din punctaj.*
Nota 3*:* ***Nu*** *este necesară precizarea numelor unităților de relief. Se poate face referire la unităţile de relief respective cu literele cu care sunt marcate pe hartă.*
Pentru fiecare răspuns parțial corect/incomplet se acordă 1p. *În situația în care candidatul precizează, de exemplu, „Unitatea de relief marcată, pe hartă, cu litera C înregistrează altitudini mai mari comparativ cu unitatea de relief marcată, pe hartă, cu litera G, unde altitudinile sunt mai mici", dar nu precizează concret valoarea altitudinilor, se acordă 1p.*

E. Se acordă câte 1p pentru fiecare caracteristică prezentată corect (4x1p).

SUBIECTUL al III-lea (30 de puncte)

A. Se acordă 4p astfel:
1. Tisa – **1p**; se acceptă orice valoare cuprinsă între 1350 și 1360 km – **1p**;
2. Sava – **1p**; 1600 m^3/s – **1p**.

Total (1+2) = 4 puncte

B. Se acordă câte 2p pentru fiecare răspuns corect:
1. Se acordă 2p pentru o cauză corect prezentată. Pentru răspuns parţial corect se poate acorda punctaj intermediar (1p).
2. Se acordă 2p pentru o cauză corect prezentată. Pentru răspuns parţial corect se poate acorda punctaj intermediar (1p).
3. Inn – **1p**; Drava – **1p**. **Total (1+2+3) = 6 puncte**

C. Se acordă câte **1 punct** pentru fiecare element:
1. 2 unităţi de relief – **2p** (câte 1p pentru fiecare);
2. 2 tipuri de climă – **2p**
3. 2 cursuri de apă – **2p**;
4. 2 state vecine – **2p**;
5. 2 orașe – **2p**; **Total (1+2+3+4+5) = 10 puncte**

D. Se acordă câte **1 punct** pentru fiecare răspuns corect:
1. 48 km – **1p**
2. 88 km – **1p**
3. Tisa – **1p**
4. Carpații Moldo-Transilvani, Depresiunea Colinară a Transilvaniei, Câmpia de Vest, etc. – **1p**
5. Ucraina – **1p**
6. Târnava Mare, Strei, Arieș, etc. – **1p** **Total (1+2+3+4+5+6)= 6 puncte**

E. 1. Se acordă **2 puncte** pentru răspunsul corect prezentat. Pentru răspuns parţial corect/incomplet se acordă 1p.
2. Se acordă **2 puncte** pentru răspunsul corect prezentat. Pentru răspuns parţial corect/incomplet se acordă 1p. **Total (1+2) = 4 puncte**

Propunător:

Prof. Ceti Teodora – Colegiul Național „Mihai Eminescu" Constanța

Inspectoratul Școlar Județean Constanța

Simulare județeană- Examenul de bacalaureat național, Ianuarie 2023
Proba E d)
Geografie
Europa – România – Uniunea Europeană

Varianta 2

Profilul umanist din filiera teoretică, profilul servicii din filiera tehnologică și toate profilurile și specializările din filiera vocațională, cu excepția profilului militar.

- **Toate subiectele sunt obligatorii. Se acordă 10 puncte din oficiu.**
- **Timpul de lucru efectiv este de 3 ore.**

SUBIECTUL I **(30 puncte)**

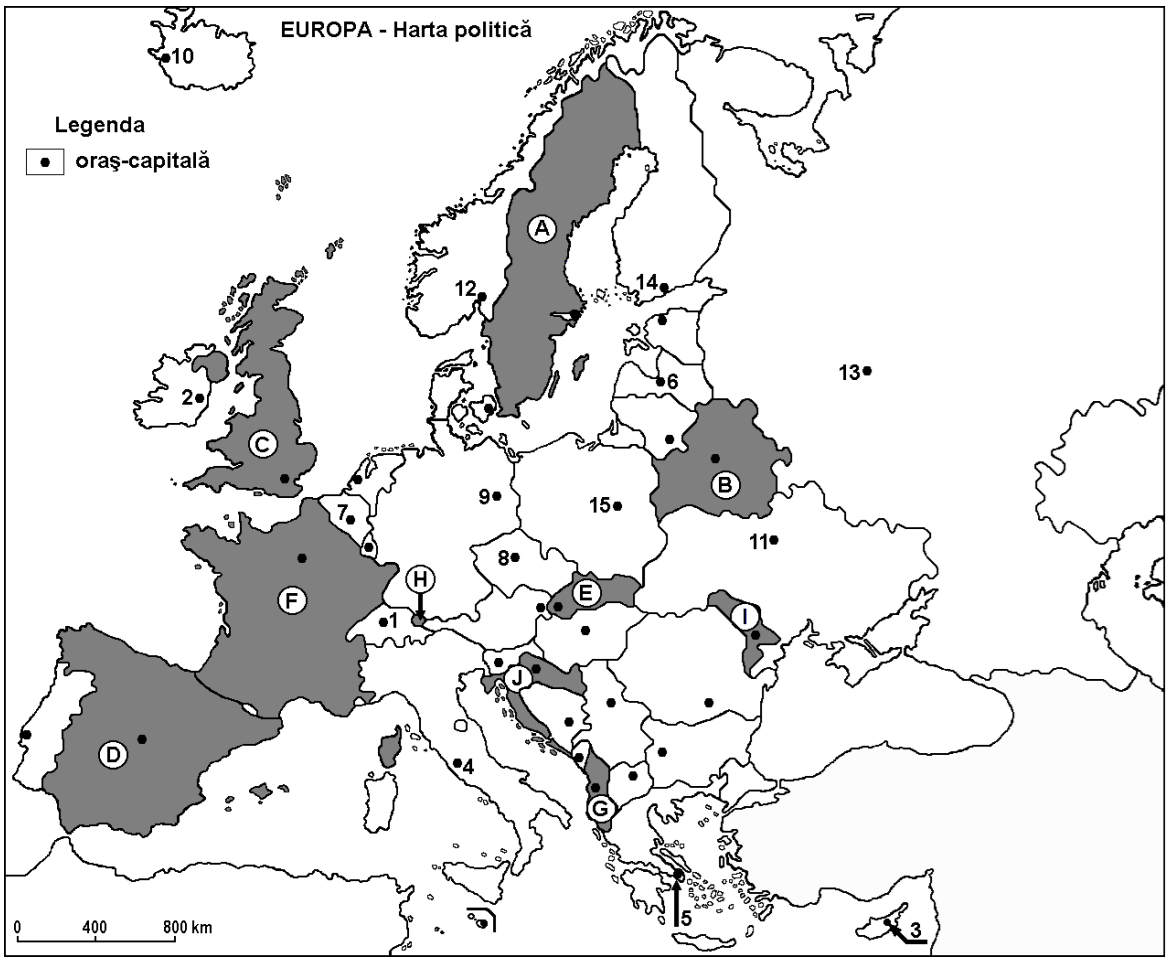

Harta de mai sus se referă la subiectul I A – E. Pe hartă sunt marcate state cu litere şi oraşe - capitală cu numere.

A. Precizaţi:

1. numele statului marcat, pe hartă, cu litera **H**;

2. numele oraşului-capitală marcat, pe hartă, cu numărul **3** **4 puncte**

B. Completați propozițiile de mai jos cu răspunsurile corecte:

1. Munții situați în statul marcat, pe harta de mai sus, cu litera C s-au format în timpul orogenezei .....
2. Capitala statului marcat, pe harta de mai sus, cu numărul 11 este străbătută de râul .....
3. În statul marcat, pe harta de mai sus, cu litera I predomină solurile din clasa .....

6 puncte

C. Alegeți răspunsul corect pentru fiecare dintre afirmațiile de mai jos:

1. Vulcanism activ se întâlnește în statul a cărei capitală este marcată, pe harta de mai sus cu numărul:
   a. 7 **b**. 8 **c**. 10 **d**. 11 **2 puncte**
2. Vegetaţia de tundră este specifică statului marcat pe hartă cu litera:
   a. A **b**. E **c**. F **d**. G **2 puncte**
3. Statul marcat, pe harta de mai sus cu litera J are ieșire la Marea:
   a. Adriatică **b**. Azov **c**. Egee **d**. Neagră **2 puncte**
4. Râul Vistula străbate capitala staului marcat pe harta de mai sus cu numărul:
   a. 4 **b**. 11 **c**. 13 **d**. 15 **2 puncte**
5. În sudul statului marcat, pe harta de mai sus cu litera F bate:
   a. austrul **b**. bora **c**. D **d**. I **2 puncte**

D. Precizaţi trei deosebiri între clima statului marcat pe harta de mai sus cu litera **F** şi și cea a statului marcat pe hartă cu litera **I**.

Nota 1: Deosebirile se pot referi la oricare dintre următoarele elemente de climă: factori genetici, tip de climă, temperaturi medii anuale/vara/iarna, amplitudine termică, precipitații medii anuale/vara/iarna, vânturi cu frecvență ridicată, alte aspecte climatice.

Nota 2: Punctajul complet va fi acordat numai dacă deosebirile vor fi prezentate comparativ şi nu separat.

Nota 3: Nu este necesară precizarea numelor statelor, se poate face referire la statele respective cu literele cu care sunt marcate pe hartă. **6 puncte**

E. Precizaţi:

1. cauza prezenţei lacurilor de origine glaciare din statul marcat pe harta de mai sus cu litera A.
2. doi factori naturali care contribuie la formarea zonelor de climă în Europa.

4 puncte

SUBIECTUL al II-lea **(30 puncte)**

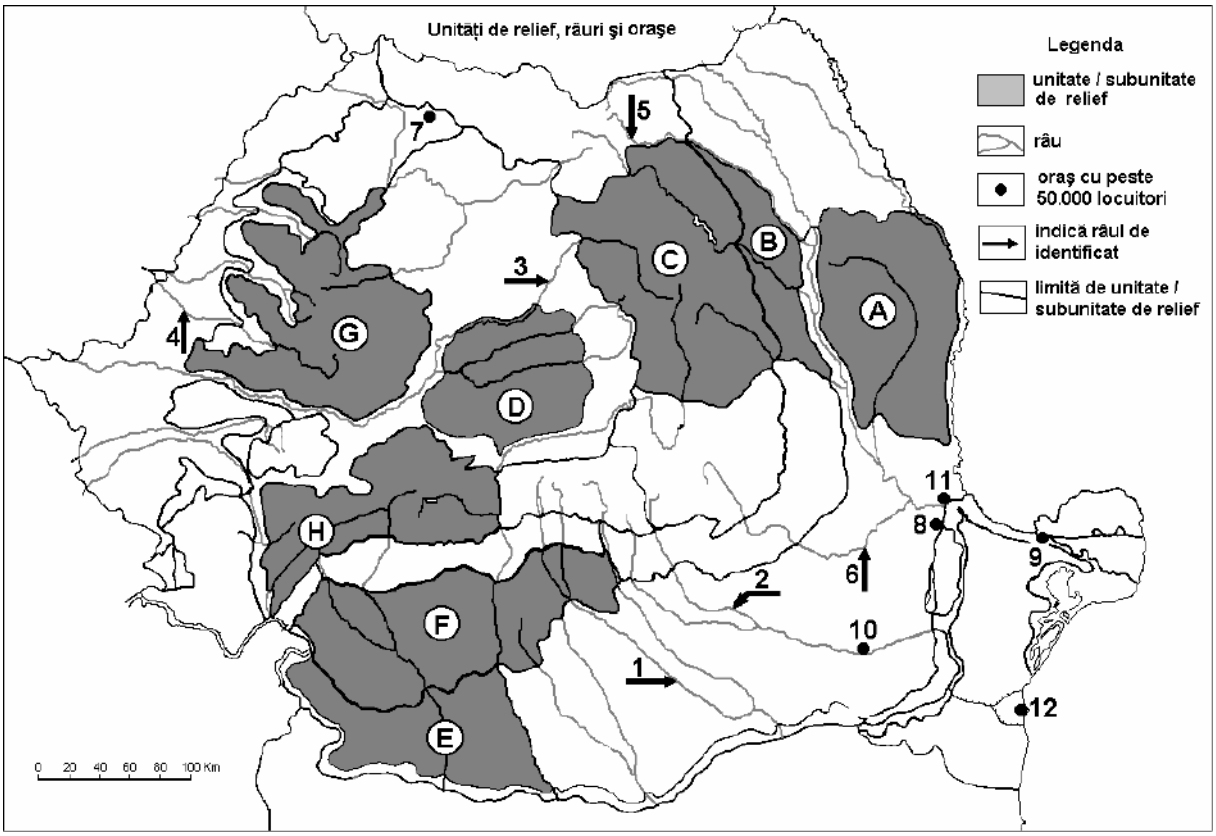

Harta de mai sus se referă la subiectele A-E. Pe hartă sunt marcate unităţi de relief (sau subunităţi ale acestora) cu litere, râuri cu numere de la 1 la 6 şi oraşe de la 7 la 12.

A. Precizați:

1. numele unităţii de relief marcate, pe harta de mai sus, cu litera H;
2. numele râului marcat, pe harta de mai sus, cu cifra 2;

4 puncte

B. Completați propozițiile de mai jos cu răspunsurile corecte:
1) Unitatea de relief marcată, pe harta de mai sus, cu litera A este străbătută de râul .....
2) Relief vulcanic se află în statul marcat, pe harta de mai sus, cu litera .....
3) În unitatea de relief marcată, pe harta de mai sus, cu litera A bate .....

6 puncte

C. Alegeți răspunsul corect pentru fiecare dintre afirmațiile de mai jos:
1. Prezintă mozaic petrografic unitatea de relief marcată, pe harta de mai sus, cu litera:
a. C **b.** F **c**. G **d**. H. **2 puncte**
2. Influenţe oceanice submediteraneene se află în unitatea de relief marcată pe harta de mai sus cu litera:
a. A **b.** B **c**. E **d**. G. **2 puncte**
3. Etaj climatic alpin se întâlnește în unitatea de relief marcată, pe harta de mai sus, cu litera:
a. B **b.** D **c**. G **d**. H.
4. Lacul Sfânta Ana, se află situat în unitatea de relief marcată pe harta, de mai sus, cu litera:
a. C **b.** F **c**. G **d**. H.
5. Soluri din clasa molisoluri de tip cernoziom, sunt specifice unităţii de relief marcate pe harta, de mai sus, cu litera:
a. B **b.** D **c**. E **d**. G.

10 puncte

D. Precizaţi două asemănări şi o deosebire între relieful unităţii marcate, pe hartă, cu litera **B** şi relieful unităţii marcate, pe hartă, cu litera **F**.
Nota 1: Deosebirile se pot referi la oricare dintre următoarele aspecte ale reliefului: mod de formare, categorii/tipuri de roci pe care s-a format relieful, altitudini, grad de fragmentare, trepte de relief, tipuri genetice de relief, orientarea culmilor și a văilor principale, dispunerea depresiunilor, alte aspecte specifice ale reliefului.
Nota 2: Punctajul complet va fi acordat numai dacă deosebirile vor fi prezentate comparativ și nu separat.
Nota 3: Nu este necesară precizarea numelor unităților de relief, se poate face referire la unitățile de relief respective cu literele cu care sunt marcate pe hartă *6* **puncte**

E. Precizaţi două influențe climatice care se resimt pe teritoriul României şi două unităţi de relief marcate, pe harta de mai sus, în care se resimt.

4 puncte

SUBIECTUL al III-lea **(30 puncte)**

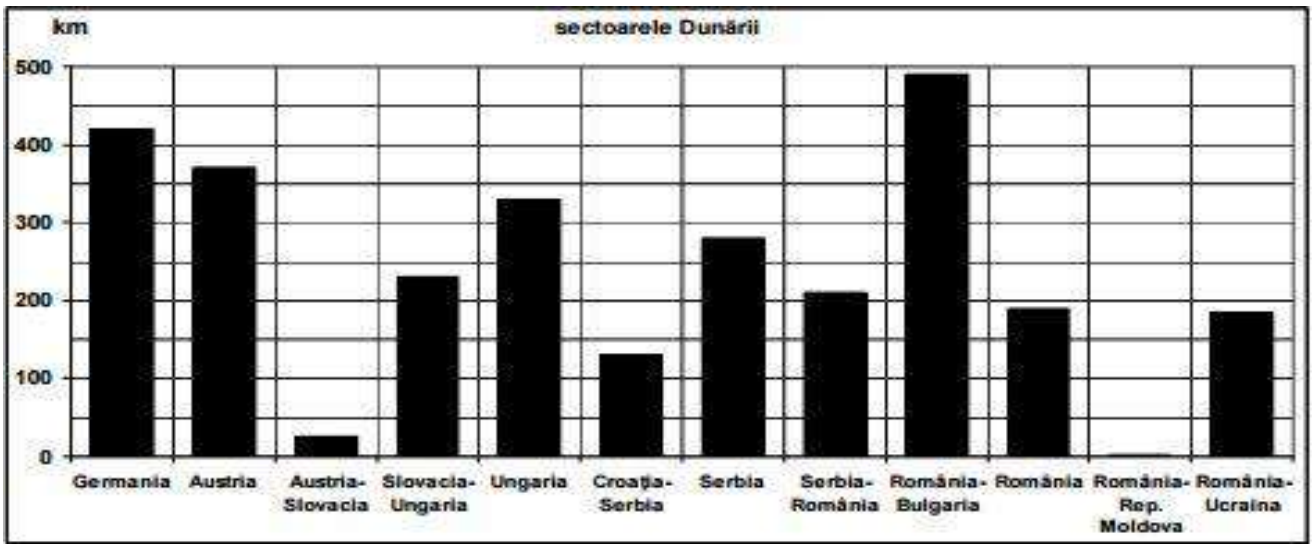

Reprezentarea grafică de mai jos se referă la subiectul III A – B şi prezintă lungimea Dunării pe sectoare.

A. Precizaţi:

1. Lungimea celui mai mare sector al Dunării;
2. Numele statului de pe teritoriul căruia izvorăşte Dunărea;
3. Lungimea sectorului pe care îl străbate Dunărea pe teritoriul Ungariei (exclusiv sectorul de graniță);
4. Lungimea totală pe care o parcurge Dunărea de la intrarea în ţara noastră până la vărsarea în Marea Neagră;

4 puncte

B. Precizaţi:
1. Numele a două unităţi de relief străbătute sau delimitate de Dunăre în cursul său;
2. Numele a doi afluenţi direcţi pe care Dunărea îi primeşte pe teritoriul României;
3. Numele a două oraşe-capitală străbătute de Dunăre în cursul său.

6 puncte

C. Pentru **Italia,** precizaţi:
1. numele unui stat enclavă;
2. numele unei insule care-i aparţine;
3. numele peninsulei pe care se află situate;
4. numele a două state vecine;
5. numele a două unităţi de relief;
6. un tip de climă specifică;
7. o zonă de vegetaţie specifică tipului de climă numit mai sus şi un tip de sol specific acesteia.

10 puncte

D. Tabelul de mai jos se referă la temperaturile medii lunare a lunilor ianuarie şi iulie şi la cantitatea medie de precipitaţii anuale din cele două state:

Ţara	**Temperatura aerului în ianuarie** (T° C)	**Temperatura aerului în iulie** (T° C)	**Precipitaţii medii** (mm/an)
Ucraina	- 7,1	23,8	520
Ungaria	-5,1	21,2	700

1. Calculaţi amplitudinile termice anuale pentru statele Ucraina şi Ungaria;
2. Precizaţi influenţele climatice pentru fiecare dintre cele două state din tabel;

6 puncte

E.
1. Prezentaţi două elemente de originalitate ale Mării Negre:
2. Explicaţi care este importanţa economică a Mării Negre în contextul European actual.

4 puncte

Inspectoratul Școlar Județean Constanța

Simulare județeană - Examenul național de bacalaureat, ianuarie 2023
Proba E. d)
Geografie
Europa – România – Uniunea Europeană
BAREM DE EVALUARE ŞI DE NOTARE

Varianta 2

Profilul umanist din filiera teoretică, profilul servicii din filiera tehnologică și toate profilurile și specializările din filiera vocaţională, cu excepția profilului militar

- **Se punctează orice modalitate de rezolvare corectă a cerinţelor.**
- **Nu se acordă punctaje intermediare, altele decât cele precizate explicit în barem. Nu se acordă fracţiuni de punct.**
- **Se acordă zece puncte din oficiu. Nota finală se calculează prin împărţirea la zece a punctajului total acordat pentru lucrare.**

SUBIECTUL I **(30 puncte)**

A. Se acordă câte **2 puncte** pentru fiecare răspuns corect:
1. **H** – Liechtenstein; **3**.- Nicosia **Total (1+2)= 4 puncte**

B. Se acordă câte **2 puncte** pentru fiecare răspuns corect:
1. caledoniene ; **2**.Nipru; **3**. molisoluri. **Total (1+2+3) = 6 puncte**

C. Se acordă câte **2 puncte** pentru fiecare răspuns corect:
1. c; 2. a; 3. a; 4. d; 5. c. **Total (1+2+3+4+5) = 10 puncte**

D. Se acordă câte 2 puncte pentru fiecare deosebire corect formulată între clima **Franţei (F)** şi clima **Republicii Moldova (I)**.
Nota 1: Deosebirile se pot referi la oricare dintre următoarele elemente de climă: factori genetici, tip de climă, temperaturi medii anuale/vara/iarna, amplitudine termică, precipitaţii medii anuale/vara/iarna, vânturi cu frecvenţă ridicată, alte aspecte climatice.
Nota 2: Punctajul complet va fi acordat numai dacă deosebirile vor fi prezentate comparativ şi nu separat. Pentru prezentarea separată a celor două state se acordă jumătate de punctaj.
Nota 3: Nu este necesară precizarea numelor statelor, se poate face referire la statele respective cu literele cu care sunt marcate pe hartă.
Pentru fiecare răspuns parţial corect/incomplet se acordă câte 1punct. De exemplu, în situația în care candidatul precizează, „În statul marcat, pe hartă, cu litera F se înregistrează temperaturi mai ridicate comparativ cu statul marcat, pe hartă, cu litera I, unde temperaturile sunt mai reduse”, dar nu precizează concret valoarea temperaturilor, se acordă 1punct. **Total 6 puncte**

E.
1. Se acordă **2 puncte** pentru prezentarea unei cauze corecte care precizează prezenţa lacurilor de origine glaciară din statul marcat pe hartă cu litera A. Pentru răspuns parţial corect/incomplet se acordă 1 punct.
2. Se acordă câte **1 punct** pentru fiecare factor natural care contribuie la formarea zonelor de climă în Europa. Pentru răspuns parţial corect/incomplet se acordă 1 punct.

SUBIECTUL II **(30 puncte)**

A. Se acordă câte **2 puncte** pentru fiecare răspuns corect:
1. **H** – Grupa Parâng și Grupa Retezat-Godeanu ; 2. **2** – Prahova **Total (1+2) = 4 puncte**

B. Se acordă câte **2 puncte** pentru fiecare răspuns corect:
1. Bârlad; **2**. C; **3**. Crivățul **Total (1+2+3) = 6 puncte**

C. Se acordă câte **2 puncte** pentru fiecare răspuns corect:
1. c; 2. c; 3. d; 4. a; 5. c. **Total (1+2+3+4+5) = 10 puncte**

D. Se acordă câte **2 puncte** pentru fiecare asemănare şi deosebire corect formulată între relieful **Subcarpaţilor Moldovei (B)** şi a relieful **Podişului Getic (F)**.
Nota1: Asemănările şi deosebirile se pot referi la oricare dintre următoarele aspecte ale reliefului: mod de formare, categorii/tipuri de roci, altitudini, gradul de fragmentare, trepte de relief, tipuri genetice de relief, orientarea culmilor şi a văilor principale, dispunerea depresiunilor, alte aspecte specifice reliefului.
Nota 2: Punctajul complet va fi acordat numai dacă deosebirile vor fi prezentate comparativ şi nu separat. Pentru tratarea separată a celor două unităţi de relief se acordă jumătate din punctaj.
Nota 3: Nu este necesară precizarea numelor unităților de relief. Se poate face referire la unităţile de relief respective cu literele cu care sunt marcate pe hartă. Pentru fiecare răspuns parţial corect/incomplet se acordă câte 1punct. În situația în care candidatul precizează, de exemplu, „În unitatea de relief marcată, pe hartă, cu litera B se înregistrează altitudini mai mari comparativ cu unitatea de relief marcată, pe hartă, cu litera F, unde altitudinile sunt mai reduse", dar nu precizează concret valoarea altitudinilor, se acordă 1punct. **Total 6 puncte**

E. Se acordă câte **1 punct** pentru fiecare influenţă climatică corect precizată şi câte **1 punct** pentru fiecare unitate de relief corect precizată.

SUBIECTUL III **(30 puncte)**

A. Se acordă 4 puncte astfel:
1. se acceptă orice valoare cuprinsă între 490-499 km – **1p**;
2. Germania – **1p**;
3. se acceptă orice valoare cuprinsă între 325-330 km – **1p**;
4. se acceptă orice valoare cuprinsă între 1070-1100 km – **1p**; **Total (1+2+3+4) = 4 puncte**

B. Se acordă 6 puncte astfel:
1. două unități de relief străbătute sau delimitate de Dunăre în cursul său – **2p**;
2. doi afluenți pe care Dunărea îi primește pe teritoriul României – **2p**;
3. două orașe-capitală străbătute de Dunăre în cursul său – **2p**. **Total (1+2+3) = 6 puncte**

C. Se acordă câte **1 punct** pentru fiecare element:
1. numele unui stat enclavă – **1p**;
2. numele unei insule care-i aparţine – **1p**;
3. numele peninsulei pe care se află situată – **1p**;
4. numele a două state vecine – **2p**;
5. numele a două unităţi de relief – **2p**;
6. un tip de climă specifică – **1p**;
7. o zonă de vegetaţie specifică tipului de climă numit mai sus şi un tip de sol specific acesteia – **1p** pentru o zonă de vegetaţie corect precizată tipului de climă, **1p** pentru un tip de sol specific zonei de vegetaţie precizate. **Total (1+2+3+4+5+6+7)=10 puncte**

D. Se acordă 6 puncte după cum urmează:
1. Ucraina – 30,9 ^{o}C – **1p**; Ungaria – 26,3 ^{o}C – **1p**;
2. Pentru fiecare influenţă climatică corect precizată se acordă **2p**. **Total 6 puncte**

E.
1. Se acordă **1p** pentru fiecare element corect precizat.
2. Se acordă câte **2p** pentru o explicaţie corect formulată. Pentru răspuns parţial corect/incomplet se acordă 1punct. **Total 4 puncte**

Propunător:
Prof. Culică Codruța – Liceul Tehnologic de Electrotehnică și telecomunicații

Inspectoratul Școlar Județean Constanța

Simulare județeană- Examenul de bacalaureat național, Ianuarie 2023
Proba E d)
Geografie
Europa – România – Uniunea Europeană

Varianta 3

Profilul umanist din filiera teoretică, profilul servicii din filiera tehnologică și toate profilurile și specializările din filiera vocațională, cu excepția profilului militar.

- **Toate subiectele sunt obligatorii. Se acordă 10 puncte din oficiu.**
- **Timpul de lucru efectiv este de 3 ore.**

SUBIECTUL I **(30 puncte)**

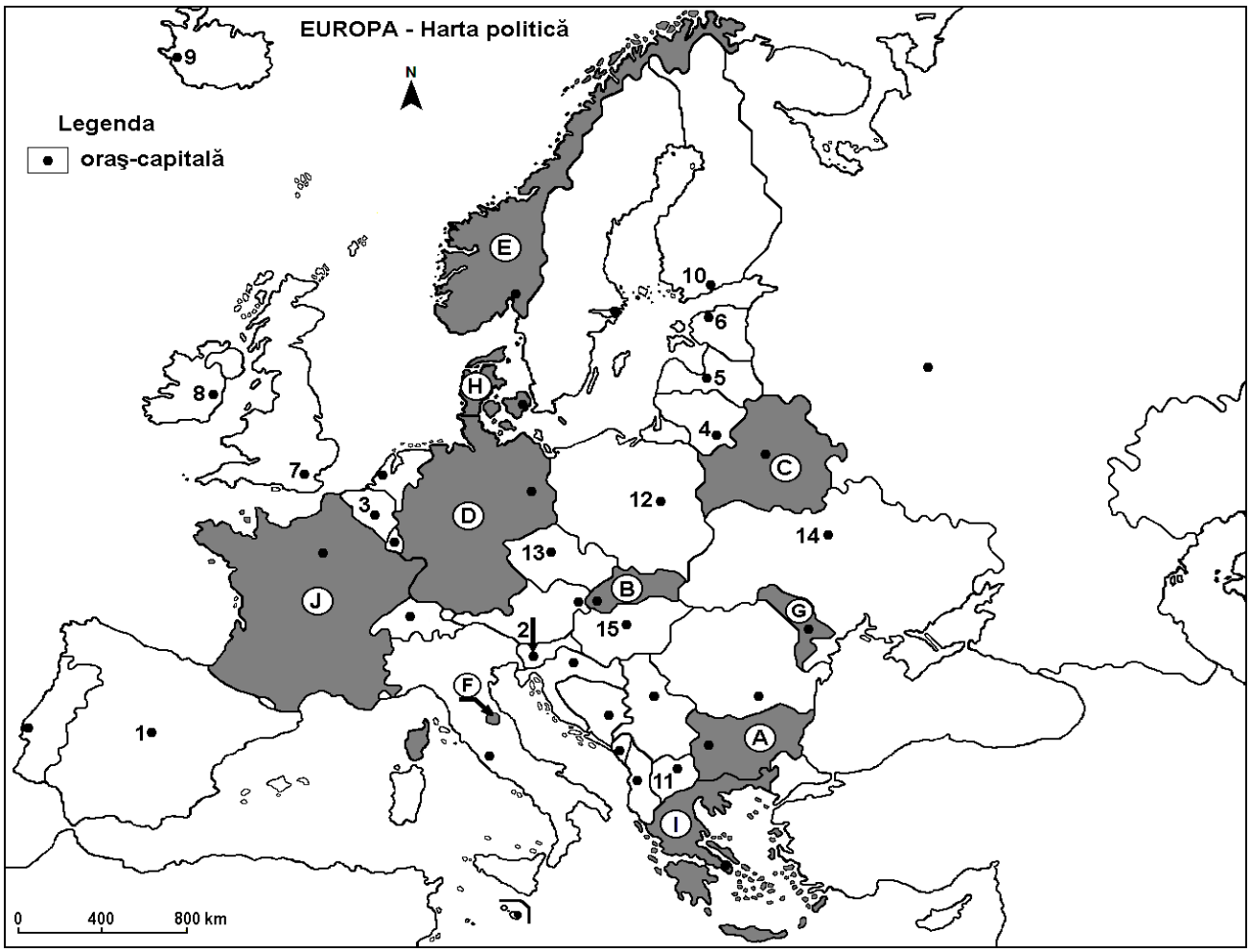

Harta de mai sus se referă la subiectul I A - E. Pe hartă sunt marcate state cu litere și orașe - capitală cu numere.

A. Precizați:
1. numele statului marcat, pe hartă, cu litera **G;**
2. numele orașului-capitală marcat, pe hartă, cu numărul **2.**

4 puncte

B. Scrieți, pe foaia de examen, răspunsurile corecte care completează propozițiile de mai jos:
1. Este situat în Peninsula Iutlanda statul marcat, pe hartă, cu litera …
2. Lacul Balaton se găsește în statul a cărui capitală este orașul marcat, pe hartă, cu numărul ...
3. Orașul- capitală marcat, pe hartă, cu numărul **3** se numește … **6 puncte**

C. Scrieți, pe foaia de examen, litera corespunzătoare răspunsului corect pentru fiecare dintre afirmațiile de mai jos:

1. Soluri roșii (terra rossa) ocupă suprafețe mari în statul marcat, pe hartă, cu litera:
a. B **b**. C **c**. D **d**. I **2 puncte**

2. Numeroase lacuri glaciare se găsesc în statul al cărui oraș-capitală este marcat, pe hartă, cu numărul: **a. 7** **b.**10 **c.** 13 **d.** 15 **2 puncte**

3. Câmpia Traciei Superioare traversată de Marița se găsește pe teritoriul statului marcat, pe hartă, cu litera:
a. A **b.** B **c.** G **d.** J **2 puncte**

4. Fluviul Vistula străbate orașul-capitală marcat, pe hartă, cu numărul:
a. 7 **b.** 12 **c.** 14 **d.** 15 **2 puncte**

5. Statul- enclavă marcat, pe hartă, cu litera **F** se numește:
a. Andorra **b.** Monaco **c.** San Marino **d.** Vatican **2 puncte**

D. Precizați trei deosebiri între clima statului marcat, pe hartă, cu litera **E** şi clima statului marcat, pe hartă, cu litera **I.**

Nota 1: Deosebirile se pot referi la oricare dintre următoarele elemente de climă: factori genetici, tip de climă, temperaturi medii anuale/vara/iarna, amplitudine termică, precipitații medii anuale/vara/iarna, vânturi cu frecvență ridicată, alte aspecte climatice.

Nota 2: Punctajul complet va fi acordat numai dacă deosebirile vor fi prezentate comparativ şi nu separat.

Nota 3: Nu este necesară precizarea numelor statelor, se poate face referire la statele respective cu literele cu care sunt marcate pe hartă. **6 puncte**

E. Prezentați :

1. cauză a existenței vegetației de tundră în nordul statului marcat, pe hartă, cu litera E.
2. un factor care a determinat formarea reliefului glaciar în Alpii Scandinaviei.

4puncte

SUBIECTUL al II-lea **(30 puncte)**

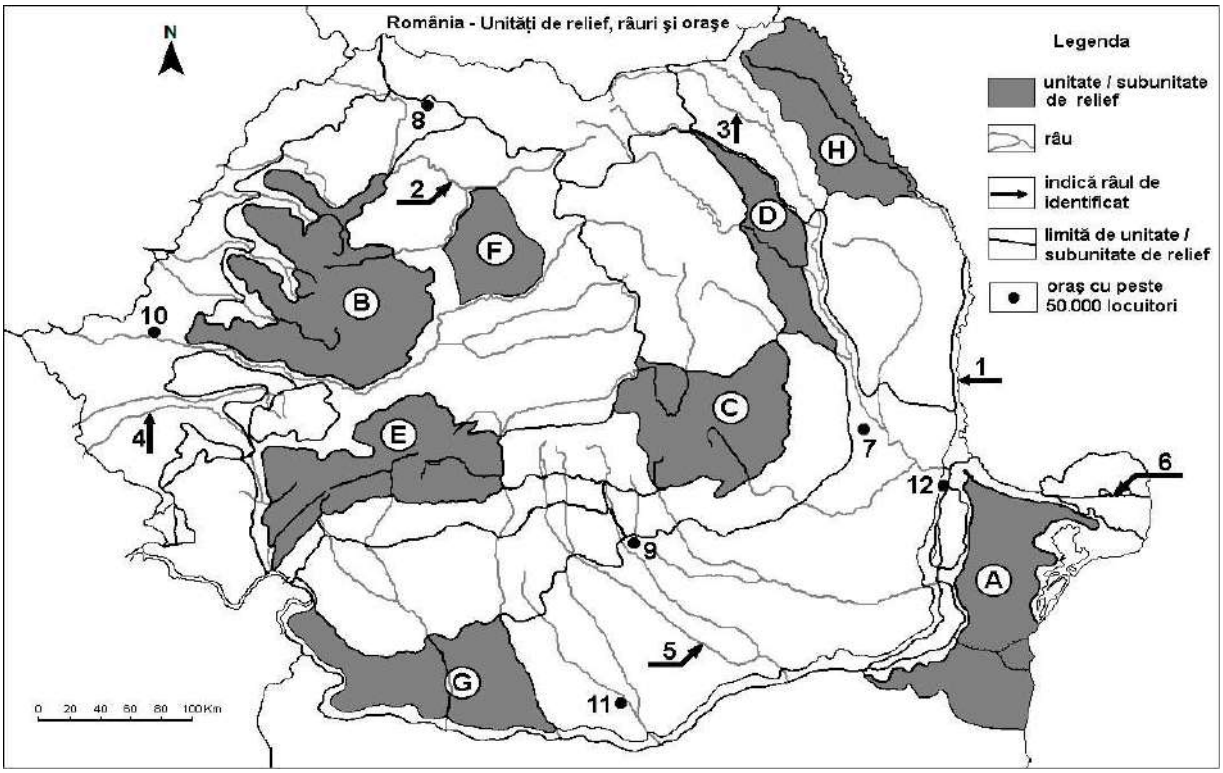

Harta de mai sus se referă la subiectul II A – D. Pe hartă sunt marcate unități de relief cu litere, râuri cu numere de la 1 la 6 şi orașe cu numere de la 7 la 12.

A. Precizați:

1. numele unității de relief marcată, pe hartă, cu literea **H .**

2. numele râului marcat, pe hartă, cu numărul **5 .** **4 puncte**

B. Scrieți, pe foaia de examen, răspunsurile corecte care completează propozițiile de mai jos:
1. Șisturi verzi se întâlnesc în unitatea de relief marcată, pe hartă, cu litera ... .
2. Domurile gazeifere sunt prezente în unitatea de relief marcată, pe hartă, cu litera ... .
3. Râul marcat, pe hartă, cu numărul **2** se numește ... . **6 puncte**

C. Scrieți, pe foaia de examen, litera corespunzătoare răspunsului corect pentru fiecare dintre afirmațiile de mai jos:
1. Brațul Dunării marcat, pe hartă, cu numărul **6** se numește :
a. Borcea **b.** Chila **c**. Sf. Gheorghe **d**. Sulina **2 puncte**
2. Influențe climatice oceanice se resimt în unitatea de relief marcată, pe hartă, cu litera:
a. B **b.** D **c.** G **d.** H **2 puncte**
3. Soluri din clasa spodosoluri (tip podzol) ocupă suprafețe întinse în unitatea de relief marcată, pe hartă, cu litera:
a. A **b.** B **c.** F **d**. H **2 puncte**
4. Relieful pe loess (crovuri) se întâlnește în unitatea de relief marcată, pe hartă, cu litera:
a. A **b.** E **c**. F **d**. H **2 puncte**
5. Râul marcat, pe hartă, cu numărul **4** se numește :
a. Bega **b.** Cerna **c.** Mureș **d.** Timiș **2 puncte**

D. Precizați trei deosebiri între relieful unității marcate, pe hartă, cu litera **C** şi relieful unității marcate, pe hartă, cu litera **G**.
Nota 1: Deosebirile se pot referi la oricare dintre următoarele aspecte ale reliefului: mod de formare, categorii/tipuri de roci pe care s-a format relieful, altitudini, grad de fragmentare, trepte de relief, tipuri genetice de relief, orientarea culmilor și a văilor principale, dispunerea depresiunilor, alte aspecte specifice ale reliefului.
Nota 2: Punctajul complet va fi acordat numai dacă deosebirile vor fi prezentate comparativ și nu separat.
Nota 3: Nu este necesară precizarea numelor unităților de relief, se poate face referire la unitățile de relief respective cu literele cu care sunt marcate pe hartă. **6 puncte**

E. Referitor la Marea Neagră:
1. precizați două tipuri de curenți;
2. prezentați o cauză a diferenței de salinitate între stratul de suprafață și cel de adâncime. **4 puncte**

SUBIECTUL al III-lea **(30 puncte)**

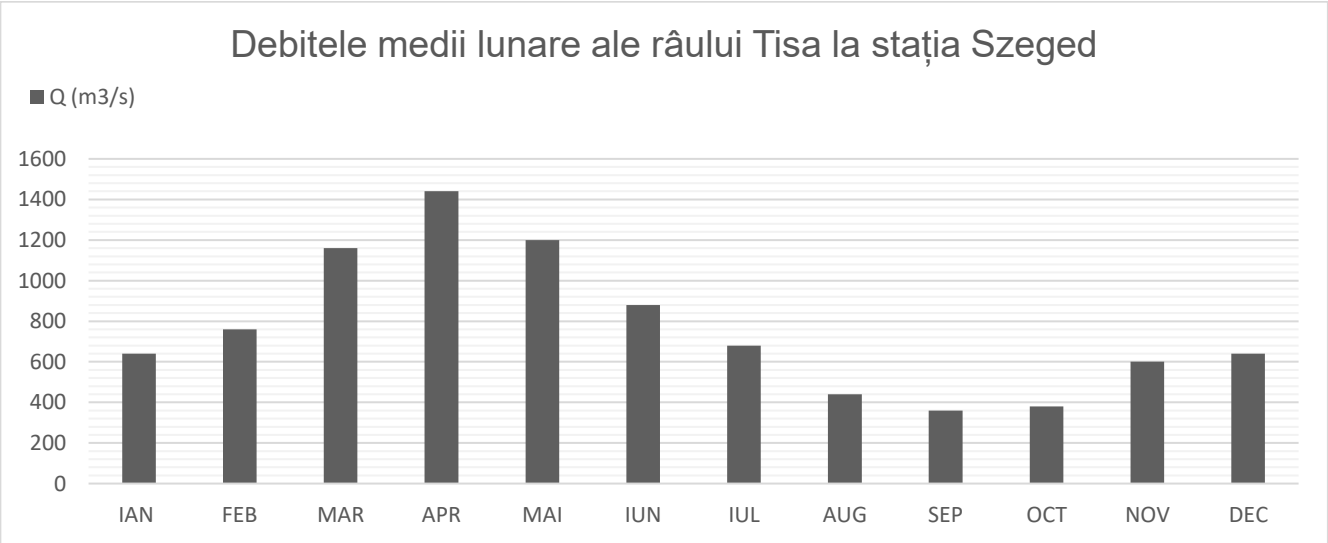

Reprezentarea grafică de mai sus se referă la subiectul **III A-B** și prezintă debitele medii lunare ale râului Tisa la stația Szeged.

A. Precizați:

1. valoarea maximă a debitului mediu lunar și luna în care se înregistrează;
2. valoarea minimă a debitului mediu lunar precum și luna în care se înregistrează.

4 puncte

B.1. Calculați diferența de debit mediu anual între luna februarie și luna august.
2. Precizați numele a doi afluenți ai Tisei ce izvorăsc de pe teritoriul României.
3. Prezentați un factor care influențează debitul râului Tisa.

6 puncte

C. Pentru **Germania**, precizaţi:
1. numele a două state vecine;
2. numele a două unități de relief;
3. o mare la care are ieșire;
4. un tip de climă;
5. numele a două fluvii;
6. o formațiune vegetală;
7. numele orașului-capitală.

10 puncte

D. Tabelul de mai jos prezintă temperaturile medii lunare și anuale și precipitațiile lunare și anuale înregistrate la stațiile meteorologice din cele două orașe-capitală europene.

Stația	Luna	Ian.	Feb.	Mar.	Apr.	Mai	Iun.	Iul.	Aug.	Sep.	Oct.	Noi.	Dec.	Media anuală
Minsk	**T (ºC)**	-4,3	-3,5	0,7	7,7	13,5	16,9	19,0	18,1	12,6	6,5	1,3	-2,8	7,1
	P (mm)	46,6	38,9	42,9	44,0	66,0	74,9	102,3	69,1	56,3	55,8	47,8	45,5	690,2
Bruxelles	**T (ºC)**	3,7	3,9	7,1	10,3	13,9	16,6	18,7	18,3	15,1	11,5	7,0	3,7	10,8
	P (mm)	76,7	67,0	56,6	48,4	60,8	72,5	76,9	90,1	64,0	67,9	77,7	90,9	849,6

1. Calculați valoarea amplitudinii termice medii anuale pentru fiecare dintre cele două orașe.
2. Explicați diferențele dintre cele două orașe din tabelul de mai sus, referitoare la valoarea amplitudinii termice medii anuale.
3. Explicați diferențele dintre cele două orașe din tabelul de mai sus, referitoare la valoarea cantității de precipitații anuale

6 puncte

E. Precizați două tipuri genetice de lacuri din Munții Carpați și dați câte un exemplu pentru fiecare tip genetic de lac . **4 puncte**

Inspectoratul Școlar Județean Constanța

Simulare județeană - Examenul național de bacalaureat, ianuarie 2023
Proba E. d)
Geografie
Europa – România – Uniunea Europeană
BAREM DE EVALUARE ŞI DE NOTARE

Varianta 3

Profilul umanist din filiera teoretică, profilul servicii din filiera tehnologică și toate profilurile și specializările din filiera vocaţională, cu excepția profilului militar

- **Se punctează orice modalitate de rezolvare corectă a cerinţelor.**
- **Nu se acordă punctaje intermediare, altele decât cele precizate explicit în barem. Nu se acordă fracţiuni de punct.**
- **Se acordă zece puncte din oficiu. Nota finală se calculează prin împărţirea la zece a punctajului total acordat pentru lucrare.**

SUBIECTUL I **(30 puncte)**

A. Se acordă câte **2 puncte** pentru fiecare răspuns corect:
1. **G** – Republica Moldova; **2**.- Ljubljana **Total (1+2)= 4 puncte**

B. Se acordă câte **2 puncte** pentru fiecare răspuns corect:
1. H ; **2**.15; **3**. Bruxelles. **Total (1+2+3) = 6 puncte**

C. Se acordă câte **2 puncte** pentru fiecare răspuns corect:
1. d; 2. b; 3. a; 4. b; 5. c. **Total (1+2+3+4+5) = 10 puncte**

D. Se acordă câte **2 puncte** pentru fiecare deosebire corect formulată între clima **clima** Norvegiei (**E**) și clima Greciei (**I**).
Nota 1: *Deosebirile se pot referi la oricare dintre următoarele elemente de* ***climă****: factori genetici, tip de climă, temperaturi medii anuale/vara/iarna, amplitudine termică, precipitaţii medii anuale/vara/iarna, vânturi cu frecvenţă ridicată, alte aspecte climatice.*
Nota 2: *Punctajul complet va fi acordat numai dacă deosebirile vor fi prezentate comparativ şi nu separat. Pentru prezentarea separată a celor două state se acordă jumătate din punctaj.*
Nota 3*:* ***Nu*** *este necesară precizarea numelor statelor, se poate face referire la statele respective cu literele cu care sunt marcate pe hartă.*
Pentru fiecare răspuns parţial corect/incomplet se acordă **1p**. *De exemplu, în situația în care candidatul precizează, „În statul marcat, pe hartă, cu litera E se înregistrează temperaturi mai scăzute comparativ cu statul marcat, pe hartă, cu litera I, unde temperaturile sunt mai ridicate", dar nu precizează concret valoarea temperaturilor, se acordă 1p.* **Total 6 puncte**

E. 1. Se acordă **2 puncte** pentru răspunsul corect prezentat. Pentru răspuns parţial corect/incomplet se acordă 1p.
2. Se acordă **2 puncte** pentru răspunsul corect prezentat. Pentru răspuns parţial corect/incomplet se acordă 1p. **Total 4 puncte**

SUBIECTUL al II-lea **(30 puncte)**

A. Se acordă câte **2 puncte** pentru fiecare răspuns corect:
1. **H** – Câmpia Moldovei (Jijiei) ; 2. **5** – Argeș **Total (1+2) = 4 puncte**

B. Se acordă câte **2 puncte** pentru fiecare răspuns corect:
1. A; **2**. F; **3**. Someș **Total (1+2+3) = 6 puncte**

C. Se acordă câte **2 puncte** pentru fiecare răspuns corect:
1. d; 2. a; 3. b; 4. a; 5. d. **Total (1+2+3+4+5) = 10 puncte**

D. Se acordă câte **2 puncte** pentru fiecare deosebire corect formulată între **relieful** Grupei de Sud a Carpaților Orientali **(C)** şi Câmpia Olteniei **(G).**
Nota 1: *Deosebirile se pot referi la oricare dintre următoarele aspecte ale* ***reliefului****: mod de formare, categorii/tipuri de roci, altitudini, grad de fragmentare, trepte de relief, tipuri genetice de relief, orientarea culmilor şi a văilor principale, dispunerea depresiunilor, alte aspecte specifice ale reliefului.*
Nota 2: *Punctajul complet va fi acordat numai dacă deosebirile vor fi prezentate comparativ şi nu separat. Pentru tratarea separată a celor două unităţi de relief se acordă jumătate din punctaj.*
Nota 3*:* ***Nu*** *este necesară precizarea numelor unităților de relief. Se poate face referire la unităţile de relief respective cu literele cu care sunt marcate pe hartă.*
Pentru fiecare răspuns parțial corect/incomplet se acordă 1p. *În situația în care candidatul precizează, de exemplu, „Unitatea de relief marcată, pe hartă, cu litera C înregistrează altitudini mai mari comparativ cu unitatea de relief marcată, pe hartă, cu litera G, unde altitudinile sunt mai mici", dar nu precizează concret valoarea altitudinilor, se acordă 1p.*

Total 6 puncte

E. 1. Se acordă **2 puncte** pentru răspunsul corect prezentat. Pentru răspuns parţial corect/incomplet se acordă 1p.
2. Se acordă **2 puncte** pentru răspunsul corect prezentat. Pentru răspuns parţial corect/incomplet se acordă 1p. **Total 4 (1+2) = puncte**

SUBIECTUL al III-lea **(30 puncte)**

A. Se acordă **4 puncte** astfel:
1. 1440 mc/s – **1p**; aprilie – **1p;**
2. 360 mc/s – **1p**; septembrie**– 1p.**

Total (1+2) = 4 puncte

B. 1. 320 m^3/s – **2p**;
2. doi afluenți ai Tisei cu izvor de pe teritoriul României – **2p;**
3. un factor care influențează debitul râului Tisa – **2p.**

Total (1+2+3) = 6 puncte

C. Se acordă câte **1 punct** pentru fiecare element:
1. numele a două state vecine – **2p** ;
2. numele a două unități de relief - **2p**;
3. numele unei mări la care are ieșire- **1p;**
4. un tip de climă - **1 p;**
5. numele a două fluvii - **2p;**
6. o formațiune vegetală - **1p;**
7. numele orașului-capitală **- 1p;**

Total 10 puncte

D. 1. orașul Minsk 23,3^{o}C – **1p**; orașul Bruxelles 15 ^{o}C – **1p**;
2. Se acordă **2 puncte** pentru o explicație corectă. Pentru răspuns parţial corect se poate acorda punctaj intermediar (1**p**).
3. Se acordă **2 puncte** pentru o explicație corectă. Pentru răspuns parţial corect se poate acordă punctaj intermediar (1**p**).

Total 6 puncte

E. Se acordă câte **1 punct** pentru fiecare tip de lac corect precizat și pentru fiecare expemplu de lac.
Total 4 puncte

Propunători:
Prof. Manole Andreea – Liceul Teoretic „Geeorge Călinescu" Constanța
Prof. Necula Liliana – Liceul Teoretic „Traian" Constanța

Inspectoratul Școlar Județean Constanța

Simulare județeană- Examenul de bacalaureat național, Ianuarie 2023
Proba E d)
Geografie
Europa – România – Uniunea Europeană

Varianta 4

Profilul umanist din filiera teoretică, profilul servicii din filiera tehnologică și toate profilurile și specializările din filiera vocațională, cu excepția profilului militar.

- **Toate subiectele sunt obligatorii. Se acordă 10 puncte din oficiu.**
- **Timpul de lucru efectiv este de 3 ore.**

SUBIECTUL I **(30 puncte)**

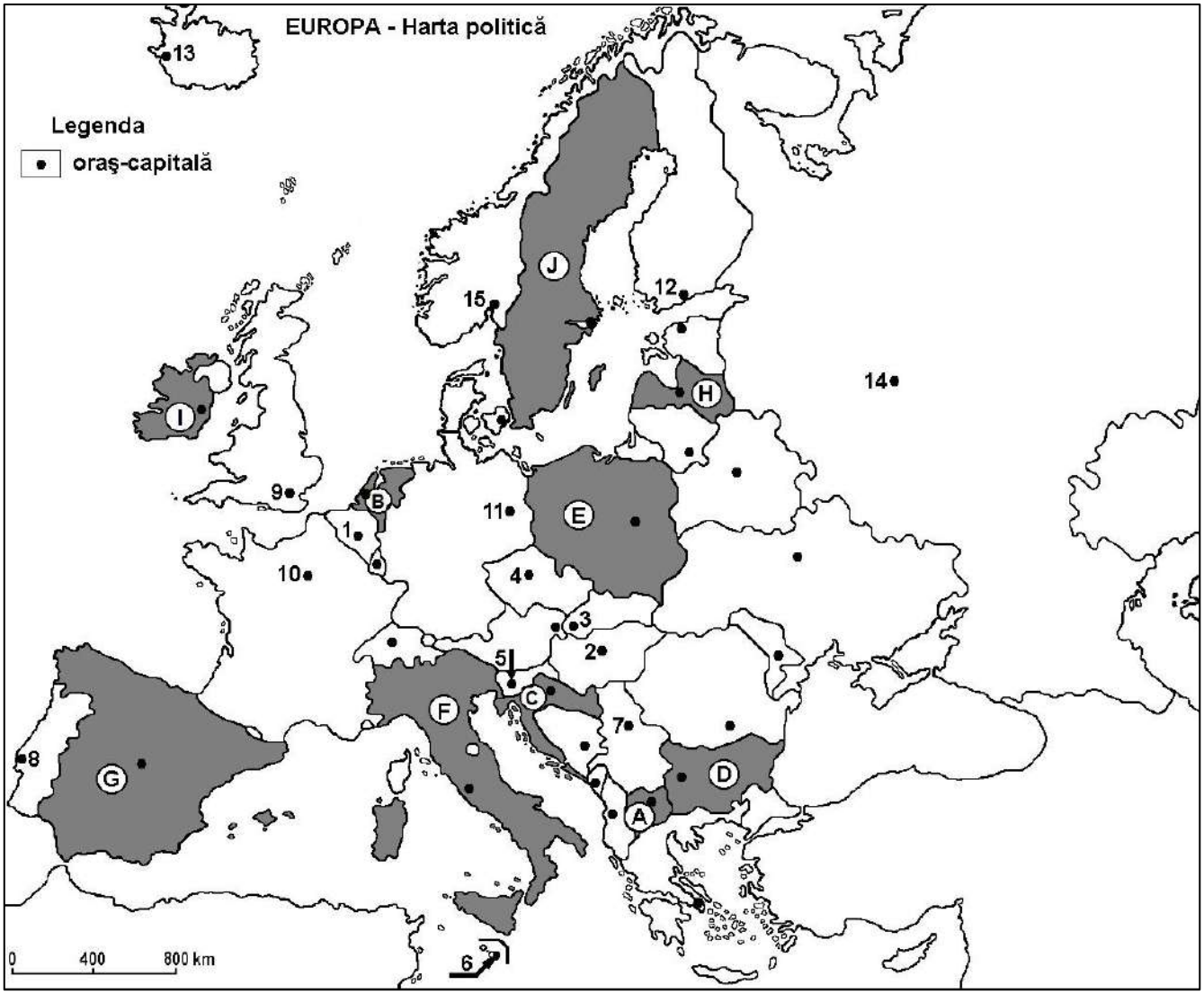

Harta de mai sus se referă la subiectul I A – D. Pe hartă sunt marcate state cu litere şi oraşe - capitală cu numere.

A. Precizaţi:
1. numele statului marcat, pe hartă, cu litera **A**;
2. numele oraşului-capitală marcat, pe hartă, cu numărul **6**. **4 puncte**

B. Scrieţi, pe foaia de examen, răspunsurile corecte care completează afirmaţiile de mai jos:
1. Bruxelles este orașul-capitală marcat, pe hartă, cu numărul ...
2. Riga este capitala statului marcat, pe hartă, cu litera ...
3. Capitala statului marcat, pe hartă, cu litera E este străbătută de fluviul ... **6 puncte**

C. Scrieţi, pe foaia de examen, litera corespunzătoare răspunsului corect pentru fiecare dintre afirmaţiile de mai jos:

1. Orașul-capitală marcat, pe hartă, cu numărul **10** este străbătut de fluviul:
a. Dunărea **b.** Elba **c**. Sena **d.** Tamisa **2 puncte**

2. Alpii Dinarici se desfășoară pe teritoriul statului marcat, pe hartă, cu litera:
a. B **b**. C **c.** E **d.** I **2 puncte**

3. Insulele Baleare aparțin statului marcat, pe hartă, cu litera:
a. A **b**. B **c.** G **d**. H **2 puncte**

4. Soluri de tip *terra rossa* sunt specifice statului marcat, pe hartă, cu litera:
a. B **b.** F **c.** I **d**. J **2 puncte**

5. Statului al cărui oraș-capitală este marcat, pe hartă, cu numărul **13** îi este specific mediul:
a. de stepă **b.** de tundră **c**. mediteranean **d.** pădurilor de foioase **2 puncte**

D. Precizaţi trei deosebiri între **clima** statului marcat, pe hartă, cu litera **F** şi **clima** statului marcat, pe hartă, cu litera **I**.

Nota 1*: Deosebirile se pot referi la oricare dintre următoarele elemente de climă: factori genetici, tip de climă, temperaturi medii anuale/vara/iarna, amplitudine termică, precipitaţii medii anuale/vara/iarna, vânturi cu frecvenţă ridicată, alte aspecte climatice.*

Nota 2*: Punctajul complet va fi acordat numai dacă deosebirile vor fi prezentate comparativ şi nu separat.*

Nota 3*: Nu este necesară precizarea numelor statelor, se poate face referire la statele respective cu literele cu care sunt marcate pe hartă.* **6 puncte**

E. 1. Prezentați o cauză care determină formarea estuarelor pe țărmul european al Oceanului Atlantic.
2. Precizați doi factori care determină diferențele de temperatură între sudul și nordul Europei.

SUBIECTUL al II – lea **(30 puncte)**

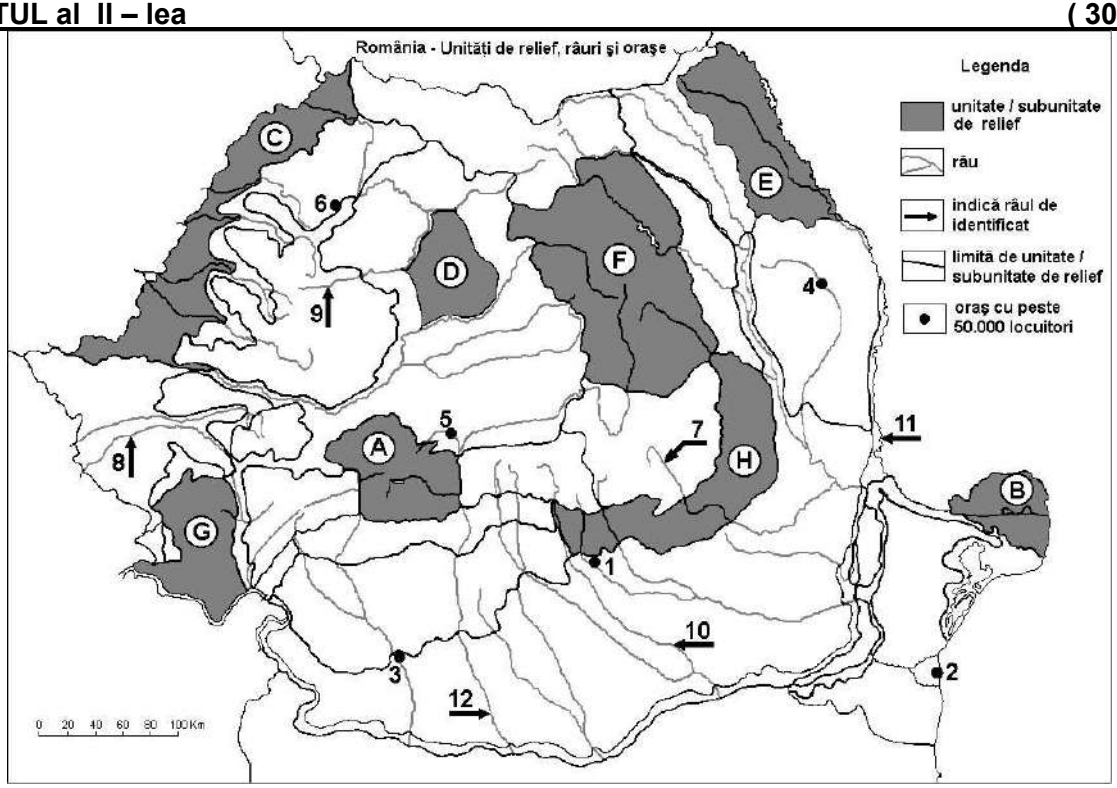

Harta de mai sus se referă la subiectul II A – E. Pe hartă sunt marcate unităţi de relief cu litere, orașe cu numere de la 1 la 6 şi râuri cu numere de la 7 la 12.

A. Precizaţi:
1. numele unității de relief marcate, pe hartă, cu litera **E**;
2. numele râului marcat, pe hartă, cu numărul **12**. **4 puncte**

B. Scrieţi, pe foaia de examen, răspunsurile corecte care completează afirmaţiile de mai jos:
1. Influențe climatice pontice pătrund în unitatea de relief marcată, pe hartă, cu litera ...
2. Relief vulcanic se întâlnește în unitatea de relief marcată, pe hartă, cu litera ...
3. Râul marcat, pe hartă, cu numărul 12 este afluent al..... **6 puncte**

C. Scrieţi, pe foaia de examen, litera corespunzătoare răspunsului corect pentru fiecare dintre afirmaţiile de mai jos:

1. Influențe climatice oceanice pătrund în unitatea de relief marcată, pe hartă, cu litera:
a. B **b**. C **c**. E **d**. H **2 puncte**

2. Pajiști alpine întâlnim în unitatea de relief marcată, pe hartă, cu litera:
a. A **b**. D **c**. G **d**. H **2 puncte**

3. Râul marcat. pe hartă, cu cifra **7** este afluent al:
a. Dunării **b.** Oltului **c.** Prutului **d.** Siretului **2 puncte**

4. Lacuri glaciare se întâlnesc în unitatea de relief marcată, pe hartă, cu litera:
a. A **b**. C **c**. G **d**. H **2 puncte**

5. Unitatea de relief, în care se întâlnesc grinduri, este marcată pe hartă cu litera:
a. B **b.** C **c**. D **d**. H **2 puncte**

D. Precizaţi trei deosebiri între **relieful** unităţii marcate, pe hartă, cu litera **C** şi relieful unităţii marcate, pe hartă, cu litera **G.**

***Nota 1**: Deosebirile se pot referi la oricare dintre următoarele aspecte ale reliefului: mod de formare, tipuri de roci pe care s-a format relieful, altitudini, fragmentare, tipuri de relief, orientarea culmilor şi a văilor principale, dispunerea depresiunilor, alte aspecte specifice ale reliefului.*

***Nota 2:** Punctajul complet va fi acordat numai dacă cele trei deosebiri vor fi prezentate comparativ şi nu separat.*

***Nota 3**: Nu este necesară precizarea numelor unităților de relief, se poate face referire la unităţile de relief respective cu literele cu care sunt marcate pe hartă.* **6 puncte**

E. 1. Explicați absența viețuitoarelor în apele Mării Negre la adâncimi mai mari de 180-200 m . **2 puncte**
2. Precizați doi factori care au contribuit la formarea Deltei Dunării. **2 puncte**

SUBIECTUL al III – lea **(30 puncte)**

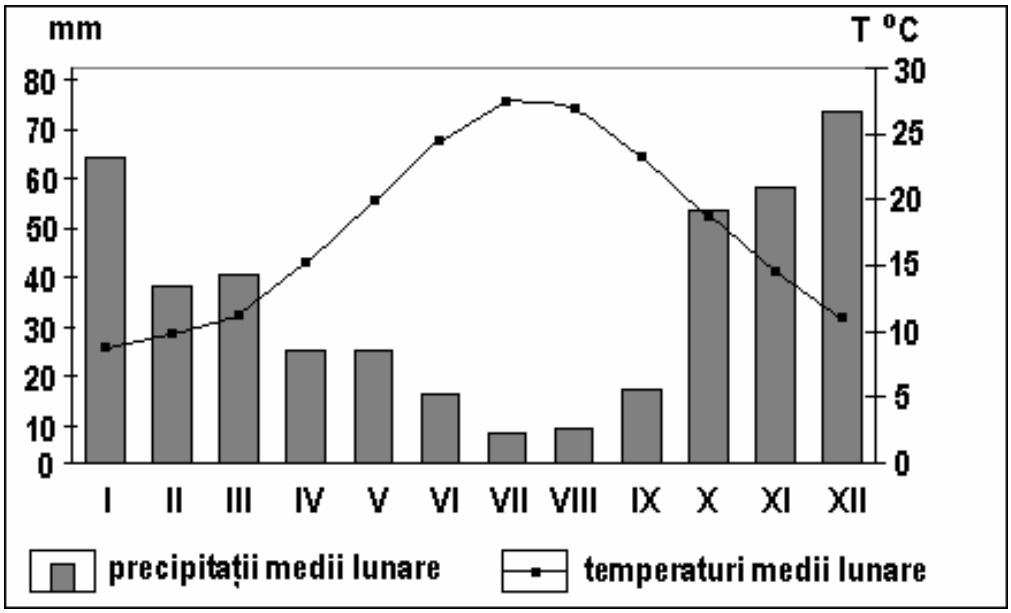

Reprezentarea grafică alăturată se referă la subiectul **III A - B** și prezintă evoluția temperaturilor și a precipitațiilor medii lunare la o stație meteorologică din Europa.

A. Precizați:
1. valoarea maximă a temperaturii medii lunare, precum și luna în care se înregistrează;
2. valoarea minimă a cantității de precipitații medii lunare, precum și luna în care se înregistrează.
4 puncte

B. Scrieți, pe foaia de examen, litera corespunzătoare răspunsului corect pentru fiecare dintre afirmațiile de mai jos:

1. Diagrama climatică de mai sus redă tipul de climă:
a. mediteraneeană (subtropicală) **b.** temperat continentală **c.** temperat-oceanică **d**. subpolară

2. Amplitudinea termică este de aproximativ:
a. 8-12°C **b.** 17-21°C **c.** 21-25°C **d**. 33-37°C

3. Temperaturile au valori ridicate în lunile de vară datorită pătrunderii maselor de aer:
a. ecuatorial **b**. polar continental **c**. polar maritim **d**. Tropical **6 puncte**

C. Pentru **Ungaria** precizați:

1. două state vecine;
2. două unități majore de relief;
3. numele celui mai mare lac;
4. două fluvii/râuri care traversează țara;
5. un tip de vegetație corelat cu o clasă/un tip de sol;
6. numele capitalei.

10 puncte

D. 1. Explicați caracterul continental al climei pe teritoriul Ucrainei.
2. Precizaţi un argument pentru a susţine afirmaţia: "Franţa dispune de o mare varietate a reliefului".
3. Precizați un argument pentru a susține afirmația: „Rusia dispune de o mare varietate a mediilor de viață".

6 puncte

E. Aveți în vedere următorul tabel:

Statul	**Suprafața (km^2)**	**Suprafața forestieră (km^2)**
Bulgaria	110.879	36.250
Islanda	103.000	1.030

Sursa: Eurostat Pocketbooks, Agriculture, forestry and fishery statistics, 2020 edition

Prezentați două cauze care explică ponderea mai redusă a suprafeței forestiere în Islanda, în condițiile în care cele două state au suprafeţe apropiate ca mărime. **4 puncte**

Inspectoratul Școlar Județean Constanța

Simulare județeană - Examenul național de bacalaureat, ianuarie 2023
Proba E. d)
Geografie
Europa – România – Uniunea Europeană
BAREM DE EVALUARE ŞI DE NOTARE

Varianta 4

Profilul umanist din filiera teoretică, profilul servicii din filiera tehnologică și toate profilurile și specializările din filiera vocaţională, cu excepția profilului militar

- **Se punctează orice modalitate de rezolvare corectă a cerinţelor.**
- **Nu se acordă punctaje intermediare, altele decât cele precizate explicit în barem. Nu se acordă fracţiuni de punct.**
- **Se acordă zece puncte din oficiu. Nota finală se calculează prin împărţirea la zece a punctajului total acordat pentru lucrare.**

SUBIECTUL I **(30puncte)**

A. Se acordă câte **2 puncte** pentru fiecare răspuns corect:
1. A – Macedonia de Nord/Macedonia; **2**. Valletta. **Total (1+2) = 4 puncte**

B. Se acordă câte **2 puncte** pentru fiecare răspuns corect:
1. 1; **2.** H; **3.** Vistula. **Total (1+2+3) = 6 puncte**

C. Se acordă câte **2 puncte** pentru fiecare răspuns corect:
1. c; **2**. b; **3**. c; **4**. b; **5**.b. **Total (1+2+3+4+5) = 10 puncte**

D. Se acordă câte **2 puncte** pentru fiecare deosebire corect formulată între **clima** statului marcat, pe hartă, cu litera **F (Italia)** şi clima statului marcat, pe hartă, cu litera **I (Irlanda)**.
Nota 1*: Deosebirile se pot referi la oricare dintre următoarele elemente de climă: factori genetici, tip de climă, temperaturi medii anuale/vara/iarna, amplitudine termică, precipitaţii medii anuale/vara/iarna, vânturi cu frecvenţă ridicată, alte aspecte climatice.*
Nota 2*: Punctajul complet va fi acordat numai dacă deosebirile vor fi prezentate comparativ şi nu separat.*
Nota 3*: Nu este necesară precizarea numelor statelor, se poate face referire la statele respective cu literele cu care sunt marcate pe hartă.*
Pentru fiecare răspuns parţial corect/incomplet se acordă **1p***. În situația în care candidatul precizează, de exemplu, „In Portugalia este mai cald decât în Finlanda”, dar nu precizează concret valoarea temperaturii medii lunare, se acordă* **1p** **Total 6 puncte**

E. 1. Se acordă **2 puncte** pentru prezentarea corectă a cauzei. Pentru răspuns parțial corect sau incomplet se poate acorda punctaj parțial (1p).
2. Se acordă câte **1 punct** pentru fiecare factor corect precizat.
Total (1+2) = 4 puncte

SUBIECTUL al II-lea **(30 de puncte)**

A. Se acordă câte **2 puncte** pentru fiecare răspuns corect:
1. **E** – Câmpia Moldovei/Jijiei; 2. **12** - Olt. **Total (1+2) = 4 puncte**

B. Se acordă **2 puncte** pentru fiecare răspuns precizat corect:
1. B; 2. F; 3. Dunării. **Total (1+2+3) = 6 puncte**

C. Se acordă câte **2 puncte** pentru fiecare răspuns corect:
1. **b**; 2. **a**; 3. d; 4. **a**; 5.**a**. **Total (1+2+3+4+5) = 10 puncte**

D. Se acordă câte **2 puncte** pentru fiecare deosebire corect formulată între **relieful Câmpiei Someșului și a Crișurilor (C)** şi **relieful Munților Banatului (G)**.
Nota 1: *Deosebirile se pot referi la oricare dintre următoarele aspecte ale* ***reliefului****: mod de formare, categorii/tipuri de roci, altitudini, gradul de fragmentare, trepte de relief, tipuri genetice de relief, orientarea culmilor şi a văilor principale, dispunerea depresiunilor, alte aspecte specifice ale reliefului.*
Nota 2: *Punctajul complet va fi acordat numai dacă deosebirile vor fi prezentate comparativ şi nu separat. Pentru tratarea separată a celor două unităţi de relief se acordă jumătate din punctaj.*
Nota 3*:* ***Nu*** *este necesară precizarea numelor unităților de relief. Se poate face referire la unităţile de relief respective cu literele cu care sunt marcate pe hartă.*
Pentru fiecare răspuns parţial corect/incomplet se acordă **1p**. *În situația în care candidatul precizează, de exemplu, „Unitatea de relief marcată, pe hartă, cu litera G înregistrează altitudini mai mari comparativ cu unitatea de relief marcată, pe hartă, cu litera A, unde altitudinile sunt mai mici", dar nu precizează concret valoarea altitudinilor, se acordă* ***1p****.* **Total 6 puncte**

E. 1. Se acordă **2 puncte** pentru răspunsul complet și corect formulat. Pentru răspuns parțial corect sau incomplet se poate acorda jumătate din punctaj. (**1p**).
2. Se acordă câte **1 punct** pentru fiecare factor corect precizat.

Total 4 puncte

SUBIECTUL al III-lea (30 de puncte)

A. Se acordă punctajul astfel:
1. se acceptă orice valoare cuprinsă între 26°C și 29°C – **1p**, iulie – **1p;**
2. se acceptă orice valoare cuprinsă între 9 mm/an și 10 mm/an – **1p**; iulie – **1p**.

Total (1+2) = 4 puncte

B. Se acordă câte **2 puncte** pentru fiecare răspuns corect:
1. a; **2**. b; **3.** d.

Total (1+2+3) = 6 puncte

C. Se acordă punctajul astfel:
1. două state vecine – **2p**;
2. două unități majore de relief – **2p**;
3. numele celui mai mare lac – **1p**;
4. două fluvii/râuri care traversează țara – **2p**;
5. un tip de vegetație corelat cu o clasă/un tip de sol – **2p**;
6. numele capitalei – **1p**.

. **Total (1+2+3+4+5+6) = 10 puncte**

D. 1. Se acordă **2 puncte** pentru o explicație corectă și completă**.**
2. Se acordă **2 puncte** pentru precizarea unui argument corect și complet.
3. Se acordă **2 puncte** pentru precizarea unui argument corect și complet.
Pentru răspunsuri parțial corecte sau incomplete, pentru subpunctele 1,2,3 se poate acorda jumătate din punctaj (**1p**).

Total (1+2+3) = 6 puncte

E. Se acordă **2p** pentru prezentarea corectă și completă a fiecărei cauze.
Pentru răspunsuri parțial corecte sau incomplete se poate acorda jumătate din punctaj (**1p**).

Total 4 puncte

Propunători:
Prof. Mihălțeanu Cristina – Inspectoratul Școlar Județean Constanța
Prof. Zamfira Florentina – Liceul Tehnologic „Gheorghe Miron Costin" Constanța

Bibliografie:

1. Cristina Moldovan, Geografie BACalaureat, 62 de teste complete, Editura Booklet, București, 2020
2. Silviu Neguț, Manual geografie clasa a XII-a, București, Editura Humanitas, 2007
3. Gheorghe Matei, Geografie Ghid de pregătire pentru bacalaureat, Editura Andreas Print, București, 2020;
4. Sursa: www.eurometeo.com/euroweather;
5. Sursa: http://www.forum.ebacalaureat.ro
6.Eurostat Pocketbooks, Agriculture, forestry and fishery statistics, 2020 edition

Simulare județeană - Examenul național de bacalaureat 2023, ianuarie 2023
Proba Ed)
Informatică
Limbajul C/C++

Varianta 1

Filieră teoretică, profil real, specializare matematică-informatică / matematică-informatică intensiv informatică
Filieră vocațională, profil militar, specializare matematică-informatică

- **Toate subiectele sunt obligatorii. Se acordă 10 puncte din oficiu.**
- **Timpul de lucru efectiv este de 3 ore.**
- **Identificatorii utilizați în rezolvări trebuie să respecte precizările din enunț (bold), iar în lipsa unor precizări explicite, notațiile trebuie să corespundă cu semnificațiile asociate acestora (eventual în formă prescurtată). Datele de intrare se consideră corecte, validarea lor nefiind necesară.**
- **În grafurile din cerințe oricare muchie are extremități distincte și oricare două muchii diferă prin cel puțin una dintre extremități.**

SUBIECTUL I (20 de puncte)

Pentru fiecare dintre itemii de la 1 la 5, scrieți pe foaia de examen litera corespunzătoare răspunsului corect. Fiecare răspuns corect se notează cu 4 puncte.

1. Variabilele x şi y sunt de tip întreg, x memorând valoarea 6, iar y valoarea 3. Care dintre expresiile C/C++ de mai jos are valoarea 1?

a. x-2*y!=0 **b. !(x==2*y)** **c. x-y==0** **d. x+y>x%y+x/y**

2. Se generează toate şirurile de 3 note muzicale din mulţimea {do, re, mi, fa, sol, la, si}. Primele trei soluţii generate sunt: (do, do, do), (do, do, re), (do, do, mi). Care este soluţia 50?

a. (re, si, si) **b. (re, do, do)** **c. (mi, do, re)** **d. (mi, do, mi)**

3. Variabila a este declarată astfel: char a[25];
Ce se afişează în urma executării secvenţei alăturate?

```
strcpy(a,"BAC2023");
cout<<strchr(a,'0')<<endl;
cout<<strcpy(a+3,"***");
```

a. 2023 BAC***	b. 023 BAC***	c. 023 BAC2023***	d. BAC2023***

4. Se consideră subprogramul alăturat:
Ce se va afișa pentru apelul f(10)?

```
void f(int i)
{ if(i>0)
    { cout<<i<<" " ;
      f(i/3);}
 cout<<i/3<< " ";}
```

a. 10 3 1 0 0 1 3 **b. 10 3 3 1 1 0 0** **c. 10 3 1 0 1 3** **d. 10 0 0 1 1 3 3**

5. Un graf neorientat cu **5** vârfuri este reprezentat prin matricea de adiacență alăturată. Indicați numărul minim de muchii ce trebuie adăugate astfel încât să devină eulerian.

0	1	1	0	0
1	0	0	0	0
1	0	0	0	0
0	0	0	0	1
0	0	0	1	0

a. 4 **b. 3** **c. 2** **d. 1**

SUBIECTUL II **(40 de puncte)**

1. Se consideră algoritmul alăturat, reprezentat în pseudocod.

S-a notat cu x%y restul împărţirii numărului natural x la numărul natural nenul y, iar cu [z] partea întreagă a numărului real z.

a) Scrieţi valorile care se afişează dacă se citeşte numărul x=3926. **(6p.)**

b) Scrieţi o valoare cu minimum 3 cifre ce poate fi citită pentru x, astfel încât toate numerele afişate să fie egale între ele. **(6p.)**

c) Scrieţi în pseudocod un algoritm echivalent cu cel dat în care structura cât timp...execută să fie înlocuită cu o structură repetitivă cu test final. **(6p.)**

d) Scrieţi programul C/C++ corespunzător algoritmului dat. **(10p.)**

```
citeşte x (număr natural)
aux←x
t←1
┌cât timp aux>9 execută
│ aux←aux/10
│ t←t*10
└■
aux←x
┌repetă
│ c←x%10
│ x← [x/10]
│ x←c*t+x
│ scrie x
└până când x=aux
```

2. Variabila **a** memorează datele angajaţilor unei firme pentru care se cunosc numele, prenumele şi vârsta. Scrieți definiția unei structuri cu eticheta **angajat** pentru memorarea datelor angajaților unei firme cu cel mult 20 angajați, știind că numele și prenumele pot memora cel mult 20 de caractere iar vârsta este un număr natural, și declarați corespunzător varibila **s**. **(6p.)**

3. Fie arborele cu **9** noduri, cu etichete de la **1** la **9**, și vectorul de tați (0, 3, 1, 5, 2, 5, 1, 5, 7). Scrieți etichetele tuturor nodurilor care pot fi alese drept rădăcină astfel încât, în fiecare dintre aceste cazuri, numărul de frunze ale arborelui să fie maxim. **(6p.)**

SUBIECTUL al III-lea **(30 de puncte)**

1. Se consideră subprogramul **numara**, cu parametrul **n**, prin care primeste o valoare naturală nenulă $\mathbf{n<10^9}$. Acesta numără cifrele prime din **n** și returnează valoarea calculată**.** Dacă **n** nu conține cifre prime va returna valoarea -1. Scrieți definiția completă a subprogramului.

Exemplu: dacă **n=70661903** subprogramul va returna **2.** **(10p.)**

2. Scrieți un program C/C++ care citește de la tastatură două numere **m** și **n**, apoi elementele ale unui tablou bidimensional **a** cu **m** linii și **n** coloane și **m** elemente ale unui tablou unidimensional **v**. Programul modifică în memorie tabloul bidimensional **a** prin adăugarea la sfârșit a unei coloane cu elementele tabloului unidimensional **v** apoi afișează tabloul bidimensional modificat. Afișarea se va face pe linii iar elementele de pe o linie vor fi separate printr-un spațiu. Toate valorile citite sunt naturale și ≤100.

Exemplu: dacă **m=3, n=2,** $\boldsymbol{a} = \begin{pmatrix} \mathbf{1} & \mathbf{4} \\ \mathbf{2} & \mathbf{5} \\ \mathbf{3} & \mathbf{6} \end{pmatrix}$**, v=(7, 8,9)** se va afișa $\begin{matrix} \mathbf{1} & \mathbf{4} & \mathbf{7} \\ \mathbf{2} & \mathbf{5} & \mathbf{8} \\ \mathbf{3} & \mathbf{6} & \mathbf{9} \end{matrix}$ **(10p.)**

3. Casele de pe o stradă sunt numerotate cu numere naturale nenule consecutive începând cu valoarea 1 (la începutul străzii). Fișierul **numere.in** memorează cel puțin 3 numere și cel mult **1000000** de numere naturale cu cel mult nouă cifre reprezentând numerele caselor dintr-o zonă a străzii. Se cere să se afișeze pe ecran câte cifre s-au folosit la scrierea acestor numere.

Pentru determinarea numărului cerut se utilizează un algoritm eficient din punctul de vedere al memoriei utilizate și al timpului de executare.

Exemplu: dacă fisierul **numere.in** conține numerele **9 10 11 12 ... 98 99 100 101 102**, se afișează pe ecran **190**.

a) Descrieţi în limbaj natural algoritmul utilizat, justificând eficienţa acestuia. **(2p.)**

b) Scrieţi programul **C/C++** corespunzător algoritmului descris. **(8p.)**

Inspectoratul Școlar Județean Constanța

Simulare județeană - Examenul național de bacalaureat, decembrie 2022

Proba E d)

Informatică

BAREM DE EVALUARE ȘI DE NOTARE

Varianta 1

Filieră teoretică, profil real, specializare matematică-informatică / matematică-informatică intensiv informatică
Filieră vocațională, profil militar, specializare matematică-informatică

- Se punctează oricare alte modalităţi de rezolvare corectă a cerinţelor.
- Nu se acordă punctaje intermediare, altele decât cele precizate explicit prin barem.
- Nu se acordă fracţiuni de punct.
- Se acordă 10 puncte din oficiu. Nota finală se calculează prin împărţirea punctajului total acordat pentru lucrare la 10.
- Utilizarea unui tip de date care depăseste domeniul de valori precizat în enunţ este acceptată dacă acest lucru nu afectează corectitudinea în funcţionarea programului.
- Se vor lua în considerare atât implementările concepute pentru compilatoare pe 16 biţi, cât si cele pentru compilatoare pe 32 de biţi.

Subiectul I 20p

Răspunsul aşteptat	**Punctajul**
1.d 2.b 3.b 4.a 5.c	**5x4p**

Subiectul II 40p

1	a) **6392 2639 9263 3926**	**6p**	Se acordă câte 1,5p pentru fiecare valoare scrisă corect
	b) orice număr cu minim 3 cifre identice	**6p**	
	c) Pentru algoritm pseudocod corect -echivalenţa prelucrării realizate, conform cerinţei(*) - corectitudinea globală a algoritmului	**6p** 5p 1p	(*) Se acordă numai 2p. dacă algoritmul are o structură repetitivă de tipul cerut, dar nu este echivalent cu cel dat. Se va puncta orice formă de structură repetitivă conform cerinței (repetă...până când, execută... cât timp, etc.).
	d) Pentru program corect -declarare corectă a tuturor variabilelor -citire corectă -afisare corectă -instrucţiune repetitivă corectă -atribuiri corecte -corectitudinea globală a programului[1)]	**10p** 1p 2p 2p 2p 2p 1p	
2	**Pentru rezolvare corectă** -definire a structurii/înregistrării (*) -declarare a variabilei conform cerinței -corectitudine globală a secvenței1)	**6p** 4p 1p 1p	(*) Se acordă câte 1p. pentru fiecare aspect (definire principial corectă a unei structuri/înregistrări, câmp de tip simplu de date, câmpuri de tip structurat de date, etichetă/nume) conform cerinței.
3	**1, 2, 3, 5, 7**	**6p**	Se acordă câte 1,2p pentru fiecare valoare scrisă corect.

Subiectul III 30p

1	**Pentru subprogram corect** -structură antet principial corectă -declararea corectă a parametrului -declararea tuturor variabilelor locale -numararea cifrelor prime* - returnarea numărului calcuat** -corectitudinea globală a subprogramului[1)]	**10p** 1p 1p 1p 4p 2p 1p	(*) Se acordă câte 1p. pentru fiecare aspect al cerinţei (prelucrare o cifră, prelucrare toate cifrele, cifră primă, numărare). (**)Se acordă numai 1p dacă nu s-a ținut cont de cazul -1.
2	**Pentru program corect** -declararea corectă a tuturor variabilelor (variabile simple + tablou bidimensional + tablou unidimensional) -citirea tablourilor(*) -modificarea tabloului conform cerinței(**) -afisarea datelor -corectitudinea globală a programului[1)]	**10p** 3x1p 2p 3p. 1p. 1p.	(*) Se acordă numai 1p dacă doar unul din tablouri este citit corect (**) Se acordă câte 1p pentru fiecare aspect al cerinței (adăugarea unei coloane, valori suport adăugate, modificare în memorie)
3	**a) Pentru răspuns corect** -coerenţa explicării metodei (*) -explicarea unor elemente de eficiență	**2p** 1p 1p	(*) Se acordă punctajul chiar dacă metoda aleasă nu este eficientă.
	b) Pentru program corect -operaţii cu fisiere: declarare, pregătire în vederea citirii, citire din fisier -determinarea valorilor cerute (*, **) -afisarea datelor în ordinea cerută -utilizarea unui algoritm eficient (***) - corectitudinea globală a programului	**8p** 1p 3p. 1p 2p 1p	(*) Se acordă punctajul chiar dacă soluţia propusă nu prezintă elemente de eficienţă. (**) Se acordă doar 2p dacă algoritmul este principial corect, dar nu oferă rezultatul cerut pentru toate seturile de date de intrare. (***) Se acordă punctajul numai pentru un algoritm liniar și care utilizează eficient memoria.

[1)] Corectitudinea globală vizează structura, sintaxa, alte greșeli neprecizate în barem.

Propunător:

Prof. Elena Dragomir – Liceul Teoretic „Decebal” Constanța

Simulare județeană - Examenul național de bacalaureat 2023, ianuarie 2023
Proba Ed)
Informatică
Limbajul C/C++

Varianta 2

Filieră teoretică, profil real, specializare matematică-informatică / matematică-informatică intensiv informatică
Filieră vocațională, profil militar, specializare matematică-informatică

- **Toate subiectele sunt obligatorii. Se acordă zece puncte din oficiu.**
- **Timpul de lucru efectiv este de trei ore.**

<u>SUBIECTUL I (20 de puncte)</u> Pentru fiecare dintre itemii de la 1 la 5, scrieți pe foaia de examen litera corespunzătoare răspunsului corect. Fiecare răspuns corect se notează cu 4 puncte.

1. Variabila **`x`** este de tip întreg. Indicați o expresie care are valoarea **`1`** dacă și numai dacă expresia C/C++ alăturată are valoarea **`1`**.

```
x==y
```

a. $x^2==y^2$ **b.** `x-3==y-3`

c. `x*x==y*y` **d.** `(x<y && y<x)`

2. Subprogramul recursiv este definit alăturat. Precizați care este valoarea lui b ce va fi afișată în urma apelului f(3,b) și a lui f(4,b) pentru b întreg.

```
void f (int x, int &y)
{
    if(x==0)
            y=1;
    else{
        f(x-1,y);
        y=y*x;
        }
}
```

a) 6,24 b) 8,20 c) 6,20 d) 10,24

3.

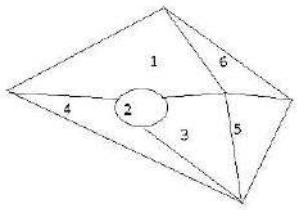

Utilizând metoda backtracking să se genereze toate posibilitățile de colorare a unei hărți cu 6 țări numerotate și reprezentate ca în figura alăturată. Folosind maxim 4 culori (se știe că sunt suficiente 4 culori) numerotate cu {1,2,3,4}. Care este a treia soluție?

a) (2,1,3,4,1,2) b) (1,2,3,4,1,3) c) (1,2,3,4,1,4) d) (1,2,3,4,1,5)

4. Ce afișează următoarea secvență de instrucțiuni:

```
char a[ ]="masca buna bine sta", *t;
t=strchr(a,'a');
while(t)
{
strcpy(t, t+1);
t=strchr(t, 'b');
}
cout<<a;
```

a) msc bun bine st b) msca una ine sta

c) msc un ine st d) misca

5. Fie un graf neorientat cu 6 noduri și 6 muchii. Care dintre variantele de mai jos poate reprezenta lista gradelor celor 6 noduri.

a. `(2,4,1,2,1,2)` **b.** `(1,1,2,2,1,1)` **c.** `(1,2,3,4,5,6)` **d.** `(2,0,0,5,5,0)`

SUBIECTUL al II-lea (40 de puncte)

1. **Algoritmul alăturat este reprezentat în pseudocod.** S-a notat cu **a%b** restul împărțirii numărului natural **a** la numărul natural nenul **b**.
   a. Scrieți ce se afișează în urma executării algoritmului dacă se citesc în această ordine valorile 345, 245 (**6p).**
   b. Rescrieți algoritmul pseudocod cu unul echivalent astfel încât să nu se folosească structuri repetitive (**6p),**
   c. Scrieți programul C/C++ corespunzator algoritmului dat **(10p).**
   d. Scrieți în pseudocod un algoritm echivalent cu cel dat înlocuind prima structură **cât timp**…**execută** cu o structura repetitivă de tip **execută…până <u>când</u>. (6p)**

```
citește a,b (numere naturale nenule)
x←a; y←b
┌cât timp a%10=b%10 execută
│ a← a/10
│ b← b/10
└■
┌dacă a=0 si b=0 atunci
│     afisam x
│altfel
│    afisam x,y
└■
```

2. Într-un arbore cu rădăcină un nod se află pe nivelul **x** dacă lanțul elementar care are o extremitate în nodul respectiv și cealaltă extremitate în rădăcina arborelui are lungimea **x**. Pe nivelul **0** se află un singur nod (rădăcina). Un arbore cu rădăcină are **12** noduri și este reprezentat prin vectorul de „tați” **(2,5,5,2,0,3,3,3,6,7,8,8)**. Enumerați trei dintre frunzele situate în arbore pe niveluri impare. **(6p.)**

3. Într-un magazin care vinde articole de îmbrăcăminte este nevoie să se gestioneze marfa aflată în interior astfel încât pentru fiecare obiect să se cunoască denumirea (maxim 13 caractere), numărul de bucăți pentru fiecare măsură în parte (S, M, L, XL), și prețul. Scrieți o structură de tip magazin care să memoreze o variabilă c cu caracteristicile cerute.**(6p.)**

<u>SUBIECTUL al III-lea (30 de puncte)</u>

1. Subprogramul **interschimb are 4 parametrii** :

- **x**,y prin care primește câte un număr natural din intervalul **[1,10⁶]** ce reprezintă colțul stânga sus a unei submatrici a unei matrici cu n linii și n coloane;
- a,b prin care primește câte un număr natural din intervalul **[1,10⁶]** ce reprezinta colțul dreapta jos a unei submatrici a unei matrici cu n linii și n coloane;

Scrieți definiția completă a subprogramului care verifică dacă pentru fiecare element toate elementele de pe linie, în submatrice, aflate în drepta lui sunt mai mari decat el și pentru fiecare element toate elementele de pe coloana, în submatrice, aflate sub el sunt mai mari decat el. Funcția afișează “DA” dacă este îndeplinită condiția descrisă anterior sau “NU” dacă nu îndeplinește condiția descrisă anterior.
(10p.)

Exemplu: x=2, y=2, a=4, b=5 și matricea:

$$\begin{pmatrix} 1 & 2 & 3 & 8 & 12 & 18 \\ 5 & \mathbf{7} & \mathbf{8} & \mathbf{11} & \mathbf{15} & 19 \\ 10 & \mathbf{17} & \mathbf{20} & \mathbf{21} & \mathbf{22} & 23 \\ 12 & \mathbf{19} & \mathbf{23} & \mathbf{28} & \mathbf{30} & 40 \\ 13 & 2 & 4 & 5 & 60 & 81 \\ 10 & 9 & 9 & 7 & 9 & 19 \end{pmatrix}$$ Afișează DA

2. Scrieți un program în C/C++ care citește de la tastatură un text de cel mult **250** de caractere care conține numele (de familie) ale elevilor dintr-o clasă separate printr-o virgulă urmată de spațiu. Să se afișeze numele cel mai lung din șir (dacă sunt mai multe cu aceiași lungime se afișează primul care apare) și câte nume care încep cu litera numelui cel mai lung există în șirul citit.

Exemplu: dacă șirul este: **Danilea, Borcea, Daniel, Surugiu, Borbel, Duta, Socrate**
Cuvântul cel mai lung care apare primul este Danilea si avem 3 nume care incep cu litera D. **(10p.)**

3. Se citește din fisierul bac.txt un număr n (mai mic decat 10^6) si un vector cu n numere naturale (mai mici decat 100) care este sortat descrescător până la elementul său minim și apoi crescător până la final. Se cere să se scrie un program în C/C++ eficient din punctul de vedere al timpului de execuție care să afișeze pe ecran elementul minim din vectorul citit.

Exemplu: n=12, v(87,56,54,43,**23**,30,35,38,38, 43,56,90) afișează 23

a)Descrieți în limbaj natural algoritmul proiectat, justificând eficiența acestuia. **(2p.)**

b)Scrieți programul C/C++ corespunzător algoritmului proiectat. **(8p.)**

Simulare județeană - Examenul național de bacalaureat 2023, ianuarie 2023
Proba Ed)
Informatică

BAREM DE EVALUARE ȘI DE NOTARE

Varianta 2

Filieră teoretică, profil real, specializare matematică-informatică / matematică-informatică intensiv informatică Filieră vocațională, profil militar, specializare matematică-informatică

- **Se punctează orice modalitate de rezolvare corectă a cerințelor.**
- **Nu se acordă punctaje intermediare, altele decât cele precizate explicit în barem. Nu se acordă fracțiuni de punct. Se acordă zece puncte din oficiu. Nota finală se calculează prin împărțirea la zece a punctajului total acordat pentru lucrare.**
- **Utilizarea unui tip de date care depășește domeniul de valori precizat în enunț (de exemplu tipuri întregi cu semn pentru memorarea numerelor naturale, dimensiune a tablourilor) este acceptată din punctul de vedere al corectitudinii programului, dacă acest lucru nu afectează corectitudinea în funcționarea programului.**

SUBIECTUL I **(20 de puncte)**

1b 2a 3c 4b 5a	**5x4p.**

SUBIECTUL al II - lea **(40 de puncte)**

1.	**a) Răspuns corect: 345,245**	**6p.**	
	b) Pentru răspuns corect	**6p.**	Algoritmul verifica daca doua numere citite sunt egale Se acordă câte 3p. pentru inlocuirea corecta a structurii repetitive cu structura daca si cate un punct pentru citire date, pentru afisare corecta, corectitudine globala
	c) Pentru program corect -declarare a variabilelor -citire a datelor -afișare a datelor -instrucțiune de decizie -instrucțiune repetitiva -atribuiri -corectitudine globală a programului	**10p.** 1p. 1p. 1p. 2p. 3p. 1p. 1p.	
	d) Pentru algoritm pseudocod corect -utilizare principial corectă a unei structuri repetitive de tip.executa..pana cand(*) -aspecte specifice ale secvenței obținute prin înlocuire, conform cerinței (**) -algoritm complet, corectitudine globală a algoritmului	**6p.** 2p. 3p. 1p.	(*) Se acordă punctajul chiar dacă algoritmul obținut nu este echivalent cu cel dat. (**) Se acordă câte 1p. pentru fiecare aspect (expresie conditie, atribuiri in interior, instrucțiune condițională corectă
2.	**Pentru răspuns corect**	**6p.**	Se acordă câte 2p. pentru fiecare dintre cele trei noduri conform cerinței (oricare dintre nodurile 9,10,11,12).

3.	**Pentru răspuns corect**
	-declarare denumire în structură
	-declarare/creare strucură pentru nr/buc pe măsuri(*)
	-declarare preț în structură
	-corectitudine globală a secvenței
		6p.
		1p.
		3p.
		1p.
			(*) se acorda cate un punct pentru declarare structura bucati, declarare var de tip structură bucăți, declarare măsuri S,M, L, XL; se punctează și o structură care nu este imbricată.
			O referință ar putea fi:
			struct magazine{
			char denumire[14];
			struct buc {
			int S,M,L,XL;
			} a;
			int pret;
			}c;

SUBIECTUL al III - lea (30 de puncte)

1.	**Pentru subprogram corect** -antet subprogram (*) -verificarea conditiilor cerute (**) -declarare a tuturor variabilelor locale, corectitudine globală a subprogramului	**10p.** 3p. 6p. 1p.	(*) Se acordă câte 1p. pentru structura antetului si 0,5 pentru fiecare parametru antetului (**) Se acordă câte 4p. pentru afisare corecta DA 2 p pentru afisare corecta NU
2.	**Pentru program corect** -declarare a unei variabile care să memoreze un șir de caractere -citire a datelor în ordinea indicată -determinare a cuvintelor/numelor cerute (*) -declarare a variabilelor simple - corectitudine globală a programului	**10p.** 1p. 1p. 6p. 1p. 1p.	(*) Se acordă câte 1p. pentru fiecare aspect specific (identificare cuvinte, identificare lungime maxima, identificarea cuvântului cerut, identificare nume care încep cu litera specificată, numărare cuvinte, afișare.
3.	**a) Pentru răspuns corect** -coerență a descrierii algoritmului (*) -justificare a elementelor de eficiență	**2p.** 1p. 1p.	(*) Se acordă punctajul chiar dacă algoritmul ales nu este eficient. (**) Se acordă numai 3p. dacă algoritmul este principial corect, dar nu oferă rezultatul cerut pentru toate seturile de date de intrare. (***) Se acordă punctajul numai pentru un algoritm cel mult liniar **Eficienta maxima**: folosim cautarea binară modificată față de metoda clasică astfel: ne oprim când el din stanga e mai mare și elementul din dreapta e mai mare decât elementul curent selectat de căutarea binară. Căutăm în dreapta elementului selectat dacă elementul din stânga e mai mare și elementul din dreapta e mai mic. Căutăm în stânga elementului selectat dacă elementul din stanga e mai mic și elementul din dreapta e mai mare. Ordin de complexitate n+ log n≈1000000+20 operații mult mai mic decât 2*n=2000000 operații.
	b) Pentru program corect -operații cu fișiere: declarare, pregătire în vederea scrierii, scriere în fișier -determinare a valorii cerute (*), (**) -utilizare a unui algoritm eficient (***) -declarare a variabilelor, citire a datelor, corectitudine globală a programului	**8p.** 1p. 5p. 1p. 1p.	

Propunător:
Prof. Elena Mihaela Pilat – Liceul Teoretic „Callatis” Mangalia

Inspectoratul Școlar Județean Constanța

Simulare județeană - Examenul național de bacalaureat 2023, ianuarie 2023
Proba Ed)
Informatică
Limbajul C/C++

Varianta 3

Filieră teoretică, profil real, specializare matematică-informatică / matematică-informatică intensiv informatică
Filieră vocațională, profil militar, specializare matematică-informatică

• Toate subiectele sunt obligatorii. Se acordă 10 puncte din oficiu.
• Timpul de lucru efectiv este de 3 ore.

SUBIECTUL I (20 de puncte)

Pentru fiecare dintre itemii de la 1 la 5, scrieţi pe foaia de examen litera corespunzătoare răspunsului corect. Fiecare răspuns corect se notează cu 4 puncte.

1.Indicați cea mai mare valoare a expresiei **x+x%10**, dacă **x** este o variabilă care memorează un număr natural format din exact două cifre distincte:
a. 108 b. 100 c. 106 d. 99

2. Subprogramul f este definit alăturat. Ce se afișează în urma apelului **f(4)**?

```
void f (int n)
{ while (n>1) { n=n-1; f(n);}
  cout<<n;}
```

a. 1234 b. 01234 c. 1111 d. 11111111

3.Utilizând metoda backtracking, se generează lexicografic șiruri formate din litere distincte din mulțimea { P,A,T}. Primele 4 soluții generate sunt: A, AP, APT, AT. Care sunt ultimele două soluții, în ordinea generării lor?
a. TAP, TPA b.TPA, TP c. TP, TPA d. TAP,TP

4. Se dă un graf neorientat cu 6 noduri și cu muchiile: (1,6), (1,4), (4,6), (2,4), (2,6), (3,5). Câte noduri conține cea mai mică componentă conexă a grafului?
a. 2 b. 6 c. 4 d. 1

5. Un graf orientat are 5 vârfuri și următoarele arce: (1,2), (2,5), (2,3), (3,2), (5,4), (4,1). Care este numărul minim de arce care trebuie adăugate astfel încât graful să devină complet?
a. 3 b. 5 c. 14 d. 25

SUBIECTUL al II-lea (40 de puncte)

1.Algoritmul alăturat este reprezentat în pseudocod. S-a notat cu a%b restul împărţirii numărului natural a la numărul natural nenul b şi cu [c] partea întreagă a numărului real c.

a. Scrieţi valoarea care se afişează în urma executării algoritmului dacă se citesc, în această ordine, numerele 30 și 7.
(6p.)
b. Dacă pentru c se citește numărul 5, dați exemplu de două valori care pot fi citite pentru n astfel încât, în urma executării algoritmului, să se afișeze valoarea 12.
(6p.) c. Scrieţi programul C/C++ corespunzător algoritmului dat.
(10p.)
d. Scrieţi în pseudocod un algoritm echivalent cu cel dat, care să înlocuiască structura **pentru** cu o structură **repetitivă cu test final**.
(6p.)

```
citeşte n (număr natural nenul)
citeşte c (cifră)
k←0;
pentru i←1, n  execută
    x← i
    cat timp  x≠0  execută
        dacă c= x%10  atunci k←k+1
        x←[x/10]
scrie k
```

2. . În secvenţa alăturată, variabilele a și b sunt șiruri de caractere de lungime maxima 50. Scrieți ce se afișează pe ecran în urma executării secvenţei. **(6p.)**

```
strcpy(a, "imprimanta");
strcpy(b,a+5);
strcat(b, " de ploaie");
b[3]='\0';
cout<<b;
```

3. În declarația de mai jos se definește un vector V care conține numele și rezultatele obținute de participanții la un concurs. Pentru fiecare participant se cunoaște numărul de probe susținute.

```
struct { char nume[50];
         int nr; //numărul probelor susținute <10
         int p[10]; //punctajele obtinute la probe
       } V[100];
```

Scrieți o secvență de instrucțiuni prin care se afișează numele celui de-al treilea concurent și punctajul total obținut de acesta. **(6p.)**

SUBIECTUL al III-lea **(30 de puncte)**

1.Subprogramul nr_maxim are doi parametri:

- n, prin care primește un număr natural din intervalul $[2,10^9]$;
- m, prin care subprogramul furnizează cel mai mare număr natural care se poate obține cu toate cifrele pare ale lui n. Dacă numărul natural n nu conține cifre pare, m va fi egal cu zero.

Scrieți definiția completă a subprogramului. **(10p.)**

2. Scrieţi un program C/C++ care citeşte de la tastatură un număr natural n<20 și elementele naturale ale unei matrice pătratice cu n linii și n coloane. Să se afișeze cel mai mic element din matrice care are proprietatea că are exact patru vecini de aceeași paritate. Dacă nu există un astfel de element, pe ecran se va afișa valoarea -1. **(10p.)**

Exemplu:

4
8 8 2 1
5 5 4 7
2 2 3 8
8 8 6 6

Elementele din matrice care verifică condițiile problemei sunt 5 și 3, iar valoarea afișată va fi 3**.**

3. Scrieți un program care citește cel mult 100000 de numere naturale distincte, cu maxim 9 cifre fiecare, din fisierul proba.in. Să se afișeze cele mai mici trei numere prime din șir, în ordine crescătoare. Dacă șirul nu conține trei numere prime, se va afișa pe ecran mesajul **Nu exista**. Proiectați un algoritm eficient din punctul de vedere al memoriei utilizate şi al timpului de executare.

Exemplu: dacă fișierul proba.in conține numerele : 4 56 **23** 30 20 **13** **29** 80 **3** 132 55 21 **11** 100 atunci se vor afișa valorile 3 11 13.

a. Scrieți programul C/C++ corespunzător algoritmului proiectat. **(8p.)**

b. Descrieți în limbaj natural algoritmul proiectat, justificând eficiența acestuia. **(2p.)**

Simulare județeană - Examenul național de bacalaureat, ianuarie 2023
Proba E d)
Informatică
BAREM DE EVALUARE ȘI DE NOTARE

Varianta 3

Filieră teoretică, profil real, specializare matematică-informatică / matematică-informatică intensiv informatică
Filieră vocațională, profil militar, specializare matematică-informatică

• Se punctează oricare alte modalități de rezolvare corectă a cerințelor.
• Nu se acordă punctaje intermediare, altele decât cele precizate explicit prin barem. Nu se acordă fracțiuni de punct. Se acordă 10 puncte din oficiu. Nota finală se calculează prin împărțirea punctajului total acordat pentru lucrare la 10.
• Utilizarea unui tip de date care depășește domeniul de valori precizat în enunț este acceptată dacă acest lucru nu afectează corectitudinea în funcționarea programului.

SUBIECTUL I (20 de puncte)

1c 2d 3c 4b 5b	**5x4p**

SUBIECTUL al II-lea (40 de puncte)

1.	**a) Răspuns corect:** 3	**6p.**	
	b) Pentru răspuns corect	**6p.**	Se acordă câte 3p. pentru fiecare dintre cele două numere 55 și 56.
	c) Pentru program corect -declarare variabile -citire date -afișare date -instrucțiune de decizie -instrucțiune repetitivă -atribuiri -corectitudine globală a programului	**10p.** **1p.** **1p.** **1p.** **2p.** **2p.** **2p.** **1p.**	
	d)Pentru algoritm pseudocod corect -echivalență a prelucrării realizate, conform cerinței (*) -corectitudine globală a algoritmului	**6p.** **5p.** **1p.**	(*) Se acordă numai 2p. dacă algoritmul are o structură repetitivă conform cerinței, principial corectă, dar nu este echivalent cu cel dat. Se va puncta orice formă corectă de structură repetitivă conform cerinței.
2.	**Pentru rezolvare corectă** -accesare element correct (*) -afișare nume corect -calcul corect pentru punctajul total -afișare suma	**6p.** **2p.** **1p.** **2p.** **1p.**	(*) Se acordă punctajul maxim dacă se accesează elementul V[2]. Dacă se accesează elementul V[3] se acordă numai 1 punct .
3.	**Răspuns corect:** man	**6p.**	Se acordă numai 2 puncte dacă șirul afișat conține și alte caractere, după cele trei corecte.

SUBIECTUL al III-lea **(30 de puncte)**

1.	**Pentru subprogram corect** -antet subprogram (*) -determinare a numerelor cerute (**) -declarare a tuturor variabilelor locale, corectitudine globală a subprogramului	**10p.** **3p.** **6p.** **1p.**	(*) Se acordă câte 1p. pentru fiecare aspect al antetului (structură, parametru de intrare, parametru de ieșire) conform cerinței. (**) Se acordă câte 2p. pentru fiecare aspect specific (identificarea cifrelor lui n, selectarea cifrelor pare, formarea celui mai mare număr) conform cerinței.
2.	**Pentru program corect** -declarare a unei variabile care să memoreze un tablou bidimensional -citirea datelor -prelucrarea elementelor matricei (*) -afișare rezultat -analizarea cazului în care se afișează valoarea -1 -declarare a variabilelor simple, citire a datelor simple, corectitudine globală a programului	**10p.** **1p.** **1p** **5p.** **1p.** **1p** **1p**	(*) Se acordă câte 1p. pentru fiecare aspect specific (inițializare minim,parcurgerea matricei, analizarea elementelor care au exact 4 vecini, verificarea parității celor patru vecini, actualizare minim) conform cerinței.
3.	**a) Pentru program corect** -operații cu fișiere: declarare, pregătire în vederea citirii, citire din fișier -determinarea valorilor cerute(*),(**) -utilizare a unui algoritm eficient (***) -declarare a variabilelor, afișare a datelor, corectitudine globală a programului -analiză caz particular	**8p.** **1p.** **4p.** **1p.** **1p.** **1p.**	(*) Se acordă punctajul chiar dacă algoritmul ales nu este eficient. (**) Se acordă numai 3p. dacă algoritmul este principial corect, dar nu oferă rezultatul cerut pentru toate seturile de date de intrare. (***) Se acordă punctajul numai pentru un algoritm liniar care utilizează eficient memoria.
	b) Pentru răspuns corect -coerență a descrierii algoritmului (*) -justificare a elementelor de eficiență	**2p.** **1p.** **1p.**	O soluție posibilă inițializează cele trei minime cerute și parcurge șirul citind din fișier fiecare termen. Numărul citit din fișier se verifică dacă este prim iar în caz afirmativ se testează dacă se modifică vreuna dintre cele trei valori minime, actualizându-se valorile acestora.

Propunător:

Prof. Laura Giuglea – Colegiul Național „Mircea cel Bătrân” Constanța

Inspectoratul Școlar Județean Constanța

Simulare județeană - Examenul național de bacalaureat 2023, ianuarie 2023

Proba Ed)

INFORMATICĂ

Limbajul C/C++

Varianta 1

Filieră teoretică, profil real, specializare științe ale naturii

- **Toate subiectele sunt obligatorii. Se acordă 10 puncte din oficiu.**
- **Timpul de lucru efectiv este de 3 ore.**
- **Identificatorii utilizați în rezolvări trebuie să respecte precizările din enunț (bold), iar în lipsa unor precizări explicite, notațiile trebuie să corespundă cu semnificațiile asociate acestora (eventual în formă prescurtată). Datele de intrare se consideră corecte, validarea lor nefiind necesară.**
- **În grafurile din cerințe oricare muchie are extremități distincte și oricare două muchii diferă prin cel puțin una dintre extremități.**

SUBIECTUL I (20 de puncte)

Pentru fiecare dintre itemii de la 1 la 5, scrieți pe foaia de examen litera corespunzătoare răspunsului corect. Fiecare răspuns corect se notează cu 4 puncte.

1. Stabiliți care dintre următoarele expresii este echivalentă cu expresia x∈[2,10) U [50,100]?

a) **x<=2 && x<10 || x>=50 && x<=100** **b)** **!(x<2 || x>=10)|| (x>=50 && x<=100)**

c) **x>=2 || x<10 || x<=50 ||x<=100** **d)** **x>=2 || x<10 && x<=50 || x<=100**

.

2. Variabila x este de tip real și are valoarea 1.75. Care este valoarea următoarei expresii ceil(x+0.5) – floor(x-0.5)

a) **2** **b)** **1** **c)** **3** **d)** **0**

3. Tablourile A și B au valorile A= {2, 3, 5, 7, 9}, B={6, 8, 12, 14}. Acestea se interclasează de la stânga la dreapta, crescător. Pentru a determina al cincilea element al interclasării se compară elementul x_a din A cu x_b din B. Indicați x_a și x_b.

a) **x_a =7 și x_b = 6** **b)** **x_a =9 și x_b = 8** **c)** **x_a =7 și x_b = 8** **d)** **x_a =8 și x_b = 9**

4. Pentru a verifica dacă într-un tablou unidimensional există elementul x=3 se aplică metoda căutării binare, iar succesiunea de elemente ale tabloului a căror valoare se compară cu x pe parcursul aplicării metodei sunt 5, 2, 3. Indicați succesiunea de valori care pot fi elemente ale tabloului.

a) **1 2 3 5 7 10 20** **b)** **1 2 3 7 9 10 12**

c) **2 3 4 5 6 7 8** **d)** **1 2 4 6 8 9 10**

5. Indicați expresia care poate înlocui punctele de suspensie astfel încât în urma secvenței variabila a să rețină valoarea celui mai mare divizor comun.

```
while (a!=b)
if (.......)
a=a-b;
else
b=b-a;
```

a) **a<b** **b)** **a<b/2** **c)** **a>b/2** **d)** **a>b**

SUBIECTUL II (40 de puncte)

1. Se consideră algoritmul alăturat, reprezentat în pseudocod.

S-a notat cu **a%b** restul împărțirii numărului natural **a** la numărul natural nenul **b** şi cu **[c]** partea întreagă a numărului real **c.**

a) Scrieți numărul afisat dacă pentru variabila n se citeste valoarea **12345**. **(6p.)**

b) Scrieți doua valori ce se pot citi pentru variabila **n** astfel încât, în urma executării algoritmului rezultatul afisat să fie **1357**. **(6p.)**

c) Scrieți în pseudocod un algoritm, echivalent cu cel dat, înlocuind structura **cât timp...execută** cu o structură repetitivă de alt tip. **(6p.)**

d) Scrieți programul **C/C++** corespunzător algoritmului dat. **(10p.)**

```
citeste n (număr natural)
a←0
p←1
┌cât timp n≠0  execută
│
│  dacă n%10%2=1 atunci
│  │  a←n%10*p+a
│  │ altfel
│  │  a←(n%10-1)*p+a
│  └■
│  p←p*10
│  n←[n/10]
└■
scrie a
```

2. Pentru un concurent se memorează punctajul obținut la un concurs și codul său, care este o valoare numerică. Variabilele **p1** și **c1** memorează punctajul și codul primului concurent. Variabilele **p2** și **c2** memorează punctajul și codul celuide al doilea concurent. Să se scrie secvența de instrucțiuni prin care se afișează codul conurentului cu cel mai mare punctaj sau egalitate în cazul în care acestea sunt egale. **(6p.)**

3. Ce se va afișa după execuția următoarei secvențe de program?

```
for(i=1;i<=5;i++)
{ for (j=1;j<=5;j++)
 if (i>j && i+j>6)
      cout<<"1"<<" ";   | printf ("%c ",'1');
 else cout<<"2"<<" ";   | printf ("%c ",'2');
cout<<endl;             | printf ("\n");
}
```

(6p.)

SUBIECTUL al III-lea (30 de puncte)

1. Se citește un număr natural nenul **n** cu cel mult 9 cifre. Să se scrie un algoritm în limbaj pseudocod, prin care să se înlocuiască fiecare cifră pară cu următoarea cifră consecutivă (de exemplu 0 cu 1, 2 cu 3, 4 cu 5, 6 cu 7, 8 cu 9).

Exemplu n=23456, se va afișa 33557 **(10p.)**

2. Scrieți un program C/C++ care citește de la tastatură un număr natural **n≤50** și două valori naturale **a** și **b** și construiește în memorie un tablou unidimensional **cu n** elemente care conține primele **n** valori, multipli ai celui mai mare divizor comun al valorilor **a și b,** iar în cazul în care **a și b** sunt prime între ele tabloul va conține primele **n** numere naturale.

Exemplu: dacă **n=5, a= 12, b=18** se va afișa **6 12 18 24 30** **(10p.)**

3. Fişierul **bac.txt** conţine pe prima linie un număr natural nenul de maxim două cifre, **x**, iar pe a doua linie un şir de cel puţin două şi cel mult **1000000** de numere naturale cu cel mult nouă cifre. Numerele din şir sunt separate prin câte un spaţiu. Se cere să se afişeze pe ecran cele mai mari două valori care au cea mai mica cifră egală cu **x**. Dacă în şir nu există două astfel de valori, pe ecran se afişează mesajul **Nu există**. Pentru determinarea valorilor cerute se utilizează un algoritm eficient din punctul de vedere al memoriei şi al timpului de executare.

Exemplu: dacă fişierul **bac.txt** conţine numerele

3

345 411 893 501 1245 51 67123 134 128 78500

atunci pe ecran se afişează **345 893**

a) Scrieţi programul **C/C++** corespunzător algoritmului descris. **(8p.)**

b) Descrieţi în limbaj natural algoritmul utilizat, justificând eficienţa acestuia. **(2p.)**

Simulare județeană - Examenul de bacalaureat național 2023, ianuarie 2023
Proba Ed)
Informatică
BAREM DE EVALUARE ȘI DE NOTARE

Varianta 1

Filieră teoretică, profil real, specializare științe ale naturii

- **Se punctează oricare alte modalități de rezolvare corectă a cerințelor.**
- **Nu se acordă punctaje intermediare, altele decât cele precizate explicit prin barem. Nu se acordă fracțiuni de punct. Se acordă 10 puncte din oficiu. Nota finală se calculează prin împărțirea punctajului total acordat pentru lucrare la 10.**
- **Utilizarea unui tip de date care depășește domeniul de valori precizat în enunț (de exemplu tipuri întregi cu semn pentru memorarea numerelor naturale, tablouri) este acceptată dacă acest lucru nu afectează corectitudinea în funcționarea programului.**

SUBIECTUL I **(20 puncte)**

1b 2a 3c 4a 5d	**5x4p**

SUBIECTUL al II- lea **(40 puncte)**

1.	**a.**	**11335**	**6p**	Pentru orice alt răspuns se acordă 0 puncte.
	b.	**Pentru un răspuns corect**	**6p**	Se acordă 3p dacă doar o valoare este corectă(de exemplu 1357, 2468, 2357, 2457, etc)
	c.	**Pentru algoritm corect** - algoritm echivalent, care utilizează un alt tip de structură repetitivă (repetă ...până când sau repetă ...cât timp) - corectitudine sintactică	**6p** 5p 1p	
	d.	**Pentru program corect** - declarare variabile - operații de citire/scriere corecte - structura "cât timp" corectă - structura "dacă" corectă - atribuiri corecte - corectitudinea globală a programului	**10** 1p 1p 3p 2p 2p 1p	
2.		**Pentru secvență de program corectă** - instrucțiunile if folosite corect (*) - corectitudine globală	**6p** 5p 1p	(*) Se acordă 3p dacă doar o instrucțiune if este corectă
3.		**Răspuns corect** **2 2 2 2 2** **2 2 1 2 2** **2 1 1 1 2** **1 1 1 1 1**	**6p**	Pentru orice alt răspuns se acordă 0 puncte.

SUBIECTUL al III - lea **(30 puncte)**

1.	**Pentru algoritm corect** - citirea datelor - determinarea cifrei pare - înlocuirea cifrei pare - actualizarea numărului - scrierea rezultatului - corectitudinea globală a algoritmului	**10p** 1p 2p 2p 3p 1p 1p	

2.	**Pentru program corect** - declararea unei variabile de tip vector - citirea datelor de intrare - determinarea celui mai mare divizor comun - crearea vectorului cu valorile cerute (*) - afișarea rezultatului, în formatul cerut - declararea altor variabile necesare, corectitudinea globală a programului	**10p** 1p 1p 2p 4p 1p 1p	(*) Se acordă numai 2p dacă vectorul este format din primele n valori naturale.
3.	**a) Pentru program corect** - operaţii cu fişiere: declarare, citire din fişier - determinarea corectă a celor două valori cerute, determinarea cifrei minime a unui număr (*, **) - tratarea cazului **Nu există** - utilizarea unui algoritm eficient (***)	**8p** 1p 4p 1p 2p	(*) Se acordă punctajul chiar dacă algoritmul ales nu este eficient. (**) Se acordă numai 2p dacă algoritmul este principial corect, dar nu oferă rezultatul cerut pentru toate seturile de date de intrare. (***) Se acordă punctajul numai pentru un algoritm eficient din punct de vedere al timpului de execuție și memoriei utilizate. Se folosesc două variabile pentru determinarea valorilor cerute, la fiecare număr citit se va compara fie cu cea mai mare valoare, fie cu următoarea.
	b) Pentru răspuns corect - coerenţa explicării metodei - explicarea elementelor de eficienţă	**2p** 1p 1p	

Propunător:

Prof. Geila Iancu – Școala Gimnazială nr. 39 „Nicolae Tonitza” Constanța

Inspectoratul Școlar Județean Constanța
Simulare județeană - Examenul național de bacalaureat, ianuarie 2023
Proba Ed)
INFORMATICĂ
Limbajul C/C++

Varianta 2

Filieră teoretică, profil real, specializarea științe ale naturii

- **Toate subiectele sunt obligatorii. Se acordă 10 puncte din oficiu.**
- **Timpul de lucru efectiv este de trei ore.**
- **Identificatorii utilizați în rezolvări trebuie să respecte precizările din enunț(bold), iar în lipsa unor precizări explicite, notațiile trebuie sa corespundă cu semnificațiile asociate acestora(eventual în forma prescurtă). Datele de intrare se consideră corecte, validarea lor nefiind necesară.**

SUBIECTUL I **(20 p)**

Pentru fiecare dintre itemi de la 1 la 5, scrieti pe foaia de examen litera corespunzătoare răspunsului corect. Fiecare răspuns corect se notează cu 4 puncte.

1. Stabiliți care dintre următoarele expresii logice are valoarea ADEVĂRAT/1 dacă și numai dacă valoarea variabilei reale x se găsește în afara intervalului [0,1] :
   a. x<0 && x>1
   b. x<0 || x>1
   c. x>=0 &&x<=1
   d. x<=0 || x>=1

2. Fie un numar întreg **q** care aparține intervalului [101,120]. Care este numărul minim de numere pe care trebuie să le testăm dacă sunt divizori ai lui **q** pentru a putea afirma cu sigutanță că **q** este număr prim?
   a. 4 numere
   b. [q/2]-1 numere(unde [q/2] este partea intreaga a lui q/2)
   c. 9 numere
   d. 10 numere

3. Pentru un vector a cu 100 componente reale se utilizează secvența pseudocod alăturată pentru a verifica dacă orice două elemente distincte egal depărtate de capetele vectorului au valori diferite. Cu ce expresie logică trebuie înlocuite punctele de suspensie?

```
i←1; j←100
cat timp ai != aj executa
    i←i+1;j←j-1
daca ……atunci
    scrie "Da"
altfel
    scrie "Nu"
```

   a. a_i != a_j **b. a_i = a_j** **c. i = j** **d. i != j**

4. Vectorul are elementele A=(1, 2, 2, 3, 3, 3, 4, 4, 4, 4, ...) iar primul indice este 1. Care este valoarea elementului cu indicele 25?
   a. 25 b. 7 c. 6 d. 12

5. Câte comparaţii se execută pentru sortarea unui vector cu n componente folosind metoda selectării directe?
   a)n comparaţii b) (n-1)*n/2 comparaţii c) n+i comparaţii

SUBIECTUL al-II-lea **(40p)**

1. **Se consideră algoritmul următor reprezentat în pseudocod:**

```
citeşte a,b (numere naturale nenule, a<b)
p←0
┌pentru i←a,b execută
│ j←1
│ ┌cât timp j*j<i execută
│ │ j←j+1
│ └■
│ ┌dacă j*j=i atunci
│ │ p←i
│ └■
└■
scrie p
```

S-a notat cu **x%y** restul împărţirii numerelor întregi **x** şi **y**.

a. Ce valoare va fi afişată dacă se citesc valorile **14** şi **20**? **(6p.)**

b. Pentru **a=30**, scrieţi toate valoarile care pot fi introduse pentru **b** astfel încât rezultatul afişat să fie **0**. **(6p.)**

c. Scrieţi în pseudocod un algoritm, echivalent cu cel dat, în care să înlocuți structura repetitivă cu număr cunoscut de pași cu una cu număr necunoscut de pași cu test inițial. **(6p.)**

d. Scrieţi programul Pascal/C/C++ corespunzător algoritmului dat. **(10p.)**

2. Un lift pentru copii acceptă o greutate **G** număr întreg citit de la tastatura(cu maxim 3 cifre). Cunoscând greutăţile a doi copii **G1** respectiv **G2** care sunt numere întregi citite de la tastatura. Scrieți un alogoritm în care să declarați variabilele **G**, **G1** si **G2** și care afişează un mesaj corespunzător, dacă **POT INTRA AMBII COPII** în lift sau **INTRA PE RÂND** fiecare copil în funcție de greutățile **G**, **G1** și **G2**. **(6p.)**

3. Se consideră un tablou unidimensional a în care elementele sunt, în ordine (1, 3, 5, 7, 10, 16, 21). Pentru a afla poziția pe care se află valoare y=10 se aplică metoda căutării binare. Care este succesiunea corectă de elemnte a căror valoare se compară cu valoarea lui y? **(6p.)**

   a. 21, 16, 10 b. 7, 16, 10 c. 1, 3, 5, 7, 10 d.5, 7, 10

SUBIECTUL al III-lea **30p**

1. Se citesc n numere natural(n<= **1000000)**de cel mult **5** cifre fiecare, separate prin câte un spaţiu, **ordonate strict crescător**. Scrieţi un pseudocod în care se citeşte de la tastatură un număr natural **a** (**0≤a≤10000**) şi, determină şi afişează pe ecran, pe o singură linie, separate prin câte un spaţiu, numerele din sirul dat care sunt puteri ale lui **a**. **(10p)**

Exemplu: pentru n=15 si se citesc numere:
1 2 3 4 6 7 8 9 11 15 16 21 22 128 129
se introduce **a=2**, atunci pseudocodul va afişa pe ecran:
1 2 4 8 16 128

2. Scrieți un program C/C++ care citeşte de la tastatură un număr natural n (2≤n≤20) şi un şir de n numere naturale, fiecare cu cel mult 4 cifre, dintre care cel puțin unul este număr par, şi construieşte în memorie un tablou unidimensional care să conțină termenii şirului citit şi apoi modifică tabloul, inserând înainte de fiecare termen par al şirului numărul obținut prin împărțirea la 2 a valorii acestuia. programul afişează pe ecran numărul de elemente ale tabloului şi, pe o linie nouă a ecranului, valorile memorate în tablou, separate prin câte un spațiu. **(10p)**

Exemplu: dacă **n=7**, iar şirul este **1,4,5,3,82,6,2** atunci pe ecran se afişează
11
1 2 4 5 3 41 82 3 6 1 2

3. Fişierul text **bac.in** conţine, pe prima linie, cel mult **1000000** de numere naturale nenule, fiecare fiind format din cel mult **9** cifre. Oricare două numere consecutive sunt despărțite printr-un spațiu.

a) Scrieţi un program care, folosind un algoritm eficient din punct de vedere al timpului de executare şi al spaţiului de memorie utilizat, determină şi scrie în fișierul **bac.out** cel mai mare număr natural care se poate obține din cifrele tuturor numerelor din fișierul **bac.in**. **(8p)**

Exemplu: dacă fişierul **bac.in** conţine numerele **2117 90 885 515 37,** atunci fișierul **bac.out** trebuie să conţină numărul **98877555321110.**

b) Descrieţi în limbaj natural metoda utilizată şi explicaţi în ce constă eficienţa ei. **(2p)**

Inspectoratul Școlar Județean Constanța
Simulare județeană-Examenul național de bacalaureat, ianuarie 2023
Proba E.d)
INFORMATICĂ
BAREM DE EVALUARE ȘI NOTARE
(comun pentru limbajele C/C++)

Filieră teoretică, profil real, specializarea științe ale naturii

-Se punctează orice alte modalități de rezolvare corecta a cerințelor.

-Nu se acorda punctaje intermediare, altele decat cele precizate explicit în barem. Nu se acordă fracțiuni de punct. Se acorda 10 puncte din oficiu. Nota finală se calculează prin împărțirea punctajului la 10.

-Utilizarea unui tip de date ce depășește domneniul de valori precizat în enunț(de exemplu tipuri întregi cu semn pentru memorarea numerelor natural, tablouri) este acceptaă dacă acest lucru nu afecteză corectitudinea în funcționarea programului.

SUBIECTUL I (20p)		**PUNCTAJUL**	
1. b 2.a 3. c 4. b 5.b		5X4p	
SUBIECUL al II-lea (40p)		**PUNCTAJUL**	
1	a)16	**6p**	
	b) **31**, **32**, **33,34,35** se acorda cate 1p pentru fiecare număr se acorda pentru indicarea tuturor numerelor	**6p** 5x1p 1p	
	c)**Pentru algoritm pseudocod corect** -utilizarea unei structure repetitive cu test initial -aspect specifice secvenței obținute prin înlocuire, conform cerinței -algoritm complet, corectitudine globală a algoritmului	**6p** 2p 3p 1p	
	d)**pentru program corect** -declararea variabilelor -citirea datelor -afișarea datelor -instructiuni repetitive -instructiune de decizie -atribuiri -corectitudine globală	**10p** 1p 1p 1p 2p 2p 2p 1p	
2	**Pentru rezolvare corectă** declararea variabilelor conform cerinței afișarea datelor conform cerinței(*) corectitudine globală a datelor	**6p** 1p 4p 1p	(*) se acorda cate 2p pentru fiecare mesaj afișat
3	Răspuns corect b)	**6p**	Se acordă 0 puncte pentru oricare alt răspuns
SUBIECTUL al III-lea (30p)		**PUNCTAJUL**	
1.	**Pentru algoritm corect** Citirea datelor Determinarea valorii cerute(*) Scrierea datelor Scrierea corecta a structurilor de control, corectitudinea global a algoritmului(**)	**10p** 1p 6p 1p 2p	(*) se acordă 2p. pentru un algoritm principial corect, încă 2p. pentru determinarea tuturor valorilor cerute şi 2p. pentru corectitudinea formală (declararea variabilelor, structura programului, sintaxa instrucţiunilor, etc.). Menţionăm că prin algoritm principial corect se înţelege un algoritm care, în intenţie, urmăreşte să rezolve corect problema, deşi poate să prezinte scăpări logice sau confuzii. (**) se va puncta orice forma corectă de structura repetitivă sau decizională

2.	Pentru program corect -declarare corectă a variabilelor (de tip simplu şi tablou) -citirea datelor -algoritm principial corect de adăugare a unei valori în tablou(*) -inserarea valorii indicate înaintea fiecărui număr par -afişarea datelor -corectitudinea globală a programului	10p. 2x1p. 1p. 2p. 2p. 2p. 1p.	(*) se acorda 1p daca se completeaza tabloul pe masura citirii datelor.
3	**a) Pentru program corect** declarare variabile operații cu fișiere, pregatire pentru citire /scriere determinarea numărului care trebuie afisat utilizarea unei metode eficiente(*) pentru corectitudinea formală (declararea variabilelor, structura programului, sintaxa instrucțiunilor, etc.)	**8p** 1p 2p 2p 1p 2p	(*) se acordă punctajul numai pentru algoritmul eficient O soluție posibilă este utiliza un vector de frecvențe cu 10 elemente **fc** pentru a contoriza aparițiile fiecărei cifre. Vom parcurge fișierul **bac.in** caracter cu caracter, folosind variabila **c** de tip **char**, și, în cazul în care variabila **c** conține o cifră, vom crește frecvența sa cu 1. Cel mai mare număr care se poate forma folosind cifrele tuturor numerelor din fișier se obține scriind în fișierul **bac.out** fiecare cifră **c**, de la **9** la**0,** de un număr de ori egal cu frecvența sa. Eficiența algoritmului din punct de vedere al timpului de executare constă în faptul că parcurgem o singură dată fișierul de intrare**bac.in**, obținând astfel un algoritm liniar în raport cu numărul de cifre din fișier**.** Eficiența algoritmului din punct de vedere al memoriei utilizate constă în faptul că se va folosi doar un vector de frecvențe cu 10 componente, evitând astfel memorarea tuturor celor maximum 9000000 de cifre din fișier într-un vector de caractere.
	b) descriere coerentă a metodei (**) justificarea eficienței algoritmului	**2p** 1p 1p	(**) se acordă punctajul chiar dacă metoda aleasă nu este eficientă

Propunător:

Prof. Domnica Mândescu – Colegiul Național „Mihai Eminescu” Constanța

Inspectoratul Școlar Județean Constanța

Simulare județeană- Examenul național de bacalaureat, ianuarie 2023
Proba Ed)
INFORMATICĂ
Limbajul C/C++

Varianta 3

Filieră teoretică, profil real, specializare științe ale naturii

- Toate subiectele sunt obligatorii. Se acordă zece puncte din oficiu.
- Timpul de lucru efectiv este de trei ore.
- Identificatorii utilizați în rezolvări trebuie să respecte precizările din enunț (bold), iar în lipsa unor precizări explicite, notațiile trebuie să corespundă cu semnificațiile asociate acestora (eventual în formă prescurtată). Datele de intrare se consideră corecte, validarea lor nefiind necesară.

SUBIECTUL I **(20 de puncte)**

Pentru fiecare dintre itemii de la 1 la 5, scrieți pe foaia de examen litera corespunzătoare răspunsului corect. Fiecare răspuns corect se notează cu 4 puncte.

1. Variabilele **x, y și z** au valori numere naturale de cel mult 4 cifre. Care dintre expresiile C/C++ următoare are valoarea 1 dacă și numai dacă exact una dintre valori este impară?
   a) **x%2 | | y%2 | | z%2**
   b) **(x+y)%2= =0 | | (x+z)%2= =0 | | (y+z)%2= =0**
   c) **(x%10+y%10+z%10)%2>0**
   d) **x%10%2+y%10%2+z%10%2 = =1**

2. Indicați cel mai mic și cel mai mare număr natural pe care îl poate memora variabila **a**, astfel încât expresia *int(sqrt(a+100)) = = 8+floor(a/10)* să aibă valoarea **1**.
   a) 40 și 49 **b) 40 și 68** **c)44 și 49** **d) 44 și 68**

3. Ce valori au variabilele **x** și **y**, astfel încât prin interclasarea tablourilor (2, 5, 6, x, 30) și (1, y, 7, 20) să se obțină tabloul (1, 2, 2, 5, 6, 7, 10, 20, 30)
   a) x=7, y=2 **b) x=10, y=7** **c) x=7, y=10** **d) x=10, y=2**

4. Se consideră un tablou x, format din 10 elemente, numere naturale și variabilele i și s, de tip întreg. Completați punctele de suspensie din secvența de program C++ următoare, astfel încât să se afișeze suma elementelor tabloului x, divizibile cu 3 și cu 7.

```
s=0
for(i=0;i<10;i++)
        if (…….)
                s=s+x[i];
        cout<<s;
```

   a) i%3= = 0 && i%7= = 0 **c) x[i]%3!=0 && x[i]%7!=0**
   b) x[i]%3= = 0 | | x[i]%7= = 0 **d) x[i]%3= = 0 && x[i]%7= =0**

5. Indicați ce valoare are expresia C++ următoare : **abs(x) / pow(y,2) – pow(y,3) * pow(x+y, 2)**, dacă toate variabilele din expresie sunt egale cu **-1**.
   a) -3 **b) 5** **c) 2** **d) -6**

SUBIECTUL II **(40 de puncte)**

1. Se consideră algoritmul de mai jos, reprezentat în pseudocod:
   citește **a** (număr natural, $a<10^9$)

```
┌ repetă
│       b←0
│  ┌cât timp a≠0 execută
│  │    b←b+a%10
│  │    a←[a/10]
│  └■
│ a←b
└■ până cand a< 10
```

scrie **b**

a. Scrieți valoarea care se va afișa în urma executării algoritmului dacă se citește numarul **199**. **(6p)**
b. Scrieți cel mai mic și cel mai mare număr , fiecare având exact 3 cifre, care pot fi citite astfel încât, în ambele cazuri , să se afiseze valoarea **7. (6p)**
c. Scrieți în pseudocod un algoritm, echivalent cu cel dat, care să utilizeze cel mult o singură structură repetitivă **(6p)**
d. Scrieți programul C/C++ corespunzător algoritmului dat **(10p)**

2. Înlocuiți punctele de suspensie, din secvența următoare , cu expresiile corespunzătoare astfel încât la finalul executării secvenței să se afișeze șirul de valori: 11 21 22 31 32 33 41 42 43 44 51 52 53 54 55. **(6p)**

```
for(i=1; i<=5; i++)
{ for (j=1;……..)
        cout<<……;
}
```

3. Se consideră un tablou unidimensional în care elementele sunt în această ordine 50, 49, 47, 23, 21, 17, 12, 10, 7, 5, 3. Pentru a afla indicele elementului din tablou cu valoarea x=49, se aplică metoda căutării binare. Scrieți succesiunea corectă de elemente a căror valoare se compară cu valoarea lui x pe parcursul metodei indicate. **(6p)**

SUBIECTUL III (30 de puncte)

1. Se citește de la tastatură un număr natural **n**, iar apoi se citesc **n** numere naturale. Să se afișeze pe ecran despărțite printr-un spațiu toate numerele rotunde. Un număr se numește rotund dacă în scrierea lui în baza 2, numărul de cifre de 1 si 0 este egal.
Exemplu pentru **n=5** și valorile **2, 7, 12, 5, 18**
Se afisează: **2, 12** **(10 puncte)**

2. Scrieți un program C++ care citește de la tastatură un număr natural **n** ($2 \le n \le 10^3$), afișează pe ecran un număr **k** ce reprezintă numărul de valori prime cu **n**, mai mici decât **n** și un tablou unidimensional **p** ce conține cele **k** valori prime cu **n**, în ordine crescătoare. Spunem că un număr **x** este prim cu **n** dacă nu au divizori comuni mai mari decat **1**.
Exemplu: Dacă **n=20** atunci **k=8**, iar **p=(1, 3, 7, 9, 11, 13, 17, 19)** **(10 puncte)**

3. Un număr este **palindrom** dacă citind cifrele numărului de la dreapta la stânga și de la stânga la dreapta se obține același număr.
Scrieți un program C++, eficient ca timp de execuție și spațiu de memorie utilizat, care afișează în fișierul bac.txt, în ordine strict crescătoare, pe câte o linie, toate palindroamele formate din 6 cifre impare. Primele 3 numere afișate în fișier sunt: 111111, 113311, 115511.

a) Descrieți în limbaj natural algoritmul proiectat și justificați eficiența acestuia. **(2 puncte)**
b) Scrieți programul C/C++ corespunzător algoritmului descris. **(8 puncte)**

Inspectoratul Școlar Județean Constanța

Simulare județeană - Examenul național de bacalaureat, ianuarie 2023
Proba Ed)
Informatică
BAREM DE EVALUARE ȘI DE NOTARE

Varianta 3

Filieră teoretică, profil real, specializare științe ale naturii
• Se punctează oricare alte modalităţi de rezolvare corectă a cerinţelor.
• Nu se acordă punctaje intermediare, altele decât cele precizate explicit prin barem. Nu se acordă fracţiuni de punct. Se acordă 10 puncte din oficiu. Nota finală se calculează prin împărţirea punctajului total acordat pentru lucrare la 10.
• Utilizarea unui tip de date care depăşeşte domeniul de valori precizat în enunţ este acceptată dacă acest lucru nu afectează corectitudinea în funcţionarea programului.

SUBIECTUL I (20 de puncte)

Răspunsul așteptat	**Punctajul**
1.d) 2.c) 3.d) 4.d) 5.b)	**5x4p**

SUBIECTUL al II-lea (40 de puncte)

1.	a)	Răspuns corect**:1**	**6p**	
	b)	Pentru răspuns corect: cel mai mic număr este **106,** iar cel mare este **997**	**6p**	Se acordă câte 3 puncte pentru fiecare număr corect
	c)	Pentru algoritm pseudocod corect -echivalența prelucrării realizate, conform cerinței	**6p**	Se va puncta orice formă corectă de structură repetitivă: execută...cât timp, cât timp.. ..execută, do...while etc.
	d)	Pentru program corect -declarare corectă a tuturor variabilelor -citire corectă -afișare corectă -instrucţiune repetitivă corectă -atribuiri corecte -corectitudinea globală a programului	**10p** 1p 1p 1p 4p 2p 1p	
2.		Pentru rezolvarea corectă	**6p**	Cele 2 puncte sunt pentru fiecare conditie: j<=i; j++, respectiv i*10+j
3.		Pentru răspuns corect	**6p**	Succesiunea corectă: 17, 47, 50, 49

SUBIECTUL al III-lea (30 de puncte)

1. Pentru algoritm corect -citire a datelor (de tip simplu și șir de numere) -determinare a valorii cerute (*) -scriere a datelor -scriere principial corectă a structurilor de control, corectitudine globală a algoritmului1) (**)	**10p** 1p 6p 1p 2p	(*) Se acordă câte 3p. pentru fiecare aspect specific (identificare a unui numar rotund, verificare condiție) conform cerinței. (**) Se va puncta orice formă corectă de structură repetitivă sau decizională.
2. Pentru program corect -declararea corectă a variabilelor -citirea datelor -identificarea elementelor care îndeplinesc condiţia din problemă -afişarea datelor (de tip simplu şi tablou) -corectitudinea globală a programului	**10p** 1p 2p 4p 2p 1p	
3.a)Pentru program corect -declarare variabile -operaţii cu fişiere, pregătirea în vederea afișării in fişier -determinarea numerelor care trebuie afişate -utilizarea unei metode eficiente(*) b) -coerenţa explicării metodei (**) -explicarea unor elemente de eficienţă	**8p** 1p 1p 5p 1p 2p 1p 1p	(*)Se acordă punctajul numai pentru algoritm eficient. O soluţie posibilă: gererează direct numerele care trebuie afișate, alegând în ordine crescătoare primele 3 cifre impare, $c_1c_2c_3$, iar palindromul afișat va fi $c_1c_2c_3c_3c_2c_1$. (**)Se acordă punctajul chiar dacă metoda aleasă nu este eficientă

Propunător:

Prof. Luminița Magiru – Colegiul Național „Mihai Eminescu” Constanța

Simulare județeană – Examenul național de bacalaureat, ianuarie 2023

Proba E. d)

Economie

Varianta 1

Profilul umanist din filiera teoretică, profilul servicii din filiera tehnologică şi toate profilurile şi specializările din filiera vocaţională, cu excepţia profilului militar

• Toate subiectele sunt obligatorii. Se acordă zece puncte din oficiu.

• Timpul de lucru efectiv este de trei ore.

SUBIECTUL I (30 de puncte)

A. Scrieţi pe foaia de examen litera corespunzătoare răspunsului corect, pentru fiecare dintre enunțurile de mai jos. Este corectă o singură variantă de răspuns. **18 puncte**

1. Sursa creditelor o formează:

a. impozitele și taxele plătite de către populație și firme

b. profiturile firmelor

c. disponibilitățile bănești ale agenților economici mobilizate prin sistemul financiar-bancar

d. subvențiile acordate agenților economici de la bugetul de stat

2. În cadrul costului variabil nu sunt incluse cheltuielile cu:

a. amortizarea

b. materia primă

c. salariile directe

d. energia electrică

3. Se apreciază că un consumator are un comportament economic rațional atunci când:

a. cumpără produse bio

b. cumpără numai de la producători locali

c. face alegeri fundamentate pe criterii de eficiență economică

d. alege produsele cele mai ieftine

4. Speculatorul *à la baisse* acţionează pe piața:

a. monetară

b. muncii

c. factorilor de producție

d. secundară a capitalurilor

5. Prin calcularea productivității medii a muncii se exprimă:

a. costul mediu realizat pentru obținerea unei unități de produs

b. nivelul cheltuielilor salariale pe unitatea de produs

c. producția medie obținută cu o unitate de cost

d. producția medie obținută pe fiecare salariat al întreprinderii

6. Capitalul fix consumat într-un ciclu de producție, de regulă, este egal cu:

a. amortizarea inclusă în costul producției

b. costurile fixe unitare

c. consumul specific

d. capitalul tehnic

B. Pentru fiecare enunţ scrieţi, pe foaia de examen, cifra corespunzătoare şi notaţi în dreptul ei litera A, dacă apreciaţi că enunţul este adevărat, sau F, dacă apreciaţi că enunţul este fals:

12 puncte

1. Este mai avantajos, din punct de vedere al dobânzii, să depui banii în regim de dobândă simplă.

2. Debitorul este persoana care oferă bani cu împrumut și încasează dobânda.

3. Cererea pentru bunurile alimentare este, ca regulă, inelastică în raport de preț.

4. Când pe piața secundară crește cursul unui titlu, firma emitentă obține un câștig.

5. După reținerea impozitului pe salariu și a altor contribuții legale, ceea ce rămâne este salariul real.

6. Principiul raționalității în economie presupune maximizarea rezultatelor la mijloacele folosite.

SUBIECTUL al II-lea **(40 de puncte)**

A. Transcrieți pe foaia de examen tabelul de mai jos:

Cantitatea (unități)	**1**	**2**	**3**	**4**	**5**	**6**
Utilitate marginală (bun X)	18	14	8	6	2	0
Utilitate totală (bun X)						
Utilitate marginală (bun Y)						
Utilitate totală (bun Y)	16	30	37	42	46	48

a) Completaţi rândurile tabelului dat, menționând totodată formula de calcul a utilității totale, respectiv, a utilității marginale.

b) Reprezentați, în același sistem de axe, utilitatea totală și utilitatea marginală pentru bunul X.

c) Stabiliți programul de achiziții al consumatorului rațional şi utilitatea totală a acestui program, știind că prețurile celor două bunuri X şi Y sunt egale cu 2 u.m, iar venitul consumatorului este de 10 u.m.

16 puncte

B. La finalul unui an, o bancă comercială a înregistrat un câștig bancar de 5 ori mai mare decât cheltuielile de funcționare, iar diferența dintre rata dobânzii active și rata dobânzii pasive era de 5 puncte procentuale. Depozitele primite și creditele acordate în acel an erau egale și reprezentau fiecare 200 milioane u.m. Precizați:

a) ponderea cheltuielilor de funcționare în câștigul bancar;

b) valoarea câștigului bancar;

6 puncte

C. Pentru fiecare dintre problemele următoare determinați indicatorul economic cerut, scriind formula folosită şi precizând semnificația notațiilor utilizate:

1. Calculați valoarea dividendului pe o acțiune știind că o societate comercială a obținut, într-un an, un profit net de 100.000 u.m. și capitalul societății este divizat în 1.000 acțiuni.

2. În condițiile unui salariu nominal de 10.000 u.m și a creșterii prețurilor bunurilor și serviciilor de consum cu 20%, calculați ce salariu nominal va pretinde salariatul pentru a-și asigura un nivel constant al salariului real.

3. Calculați costurile salariale înregistrate de un producător care obține încasări de 300.000 u.m., o rată a profitului la cost de 20% și are o pondere a cheltuielilor materiale de 60% din costul total. **18 puncte**

SUBIECTUL al III-lea (20 de puncte)

Răspundeţi la fiecare dintre următoarele cerinţe:

1. Se dă următorul text: *Formarea prețurilor este un proces complex care se reflectă diferit în practică datorită factorilor specifici pieței: natura produsului, numărul producătorilor și consumatorilor și forța lor economică, interesele urmărite de participanții la schimb și strategia folosită de aceștia, obiectivele firmelor și informațiile de care dispun subiecții cererii și ofertei. Pentru producători profitul este obiectivul major al activității lor și de aceea caută să promoveze prețul care asigură maximizarea profitului.*

a) Formulați ideea principală a textului.

b) Enumerați patru noțiuni economice din textul dat.

c) Menționați câte o caracteristică pentru două dintre noțiunile enumerate la subpunctul b).

12 puncte

2. Știind că modificările intervenite pe o anumită piață afectează și piețele corelate acesteia, precizați ce efect va avea scăderea cantității de cherestea exploatată asupra cererii mobilă și a ofertei de mobilă. **8 puncte**

Simulare județeană – Examenul național de bacalaureat, ianuarie 2023

Proba E.d)
Economie

BAREM DE EVALUARE ŞI DE NOTARE

Varianta 1

Profilul umanist din filiera teoretică, profilul servicii din filiera tehnologică şi toate profilurile şi specializările din filiera vocaţională, cu excepţia profilului militar
• Se punctează orice modalitate de rezolvare corectă a cerinţelor.
• Nu se acordă punctaje intermediare, altele decât cele precizate explicit în barem. Nu se acordă fracţiuni de punct.
• Se acordă zece puncte din oficiu. Nota finală se calculează prin împărţirea la zece a punctajului total acordat pentru lucrare.

SUBIECTUL I **(30 de puncte)**

A. câte 3 puncte pentru fiecare dintre cele 6 răspunsuri corecte, astfel:
1-c, 2-a, 3-c, 4-d, 5-d, 6-a 6x3p=**18 puncte**
B. câte 2 puncte pentru fiecare dintre cele 6 răspunsuri corecte, astfel:
1-F, 2-F, 3-A, 4-F, 5-F, 6-A 6x2p=**12 puncte**

SUBIECTUL al II-lea **(40 de puncte)**

1. **(16 puncte)**
a) - câte 2 puncte pentru menționarea fiecăreia dintre cele două formule de calcul cerute
2x2p=**4 puncte**
- câte 2 puncte pentru completarea celor două rânduri, astfel: *UT bun X cu valorile 18, 32, 40, 46, 48, 48 și Umg bun Y cu valorile 16, 14, 7, 5, 4, 2*
2x2p=**4 puncte**

b) construirea graficului cerut (în același sistem de axe) **4 puncte**
c) - programul de achiziții este *3 bunuri X și 2 bunuri Y* **2 puncte**
- utilitatea totală aferentă programului de consum este *70* **2 puncte**

B. câte 3 puncte pentru precizarea fiecăruia dintre cei doi indicatori economici ceruți, astfel:
- ponderea cheltuielilor de funcționare în câștigul bancar este de *20%*;
- valoarea câștigului bancar este de *10 milioane u.m.*. 2x3p=**6 puncte**

C. - câte 3 puncte pentru scrierea formulelor în vederea determinării fiecăruia dintre cei trei indicatori economici ceruți la subpunctele 1., 2. și 3. 3x3p=**9 puncte**

Notă: Punctajul se acordă numai în situația în care se face precizarea semnificației notațiilor din formulă.
- câte 3 puncte pentru precizarea valorilor determinate în cazul fiecăruia dintre cei trei indicatori economici ceruți la subpunctele 1., 2. și 3., astfel:
1. valoarea dividendului pe acțiune este *100 u.m.*;
2. salarial nominal pretins este *12.000 u.m.*.;
3. costurile salariale sunt de *100.000 u.m.* 3x3p=**9 puncte**

Notă: În situația în care candidatul nu obține valorile din barem din cauza unor erori de calcul se acordă 1 punct din cele 3 puncte posibile.

SUBIECTUL al III-lea (20 de puncte)

1. **(12 puncte)**
a) formularea ideii principale a textului **2 puncte**
b) câte 1 punct pentru enumerarea oricăror patru noțiuni economice din textul dat. 4x1p=**4 puncte**
c) câte 3 puncte pentru menționarea oricărei caracteristici corecte pentru fiecare dintre cele două noțiuni 2x3p=**6 puncte**
2. **(8 puncte)**
- câte 4 puncte pentru precizarea efectelor cerute în condițiile date, astfel: *cererea de mobilă rămâne constantă, oferta de mobilă scade* 2x4p=**8 puncte**

Autor test:

Prof. Chelu Bianca - Colegiul Comercial "Carol I" Constanța

Simulare județeană – Examenul de bacalaureat național, ianuarie 2023
Proba E. d)
Economie

Varianta 2

Profilul umanist din filiera teoretică, profilul servicii din filiera tehnologică şi toate profilurile şi specializările din filiera vocaţională, cu excepţia profilului militar
• Toate subiectele sunt obligatorii. Se acordă zece puncte din oficiu.
• Timpul de lucru efectiv este de trei ore.

SUBIECTUL I (30 de puncte)

A. Scrieţi pe foaia de examen litera corespunzătoare răspunsului corect, pentru fiecare dintre enunțurile de mai jos. Este corectă o singură variantă de răspuns. **18 puncte**

1. Viteza de rotație a banilor arată:
   a. masa monetară necesară tranzacțiilor dintr-o economie
   b. numărul de tranzacții realizat în decursul unei perioade de timp cu întreaga masă monetară
   c. rapiditatea tranzacțiilor realizate cu masa monetară existentă în circulație
   d. numărul de tranzacții intermediate de o unitate monetară într-o anumită perioadă de timp

2. Piața de monopson presupune:
   a. un producător puternic care stabilește prețul pe piață
   b. un singur consumator și un singur ofertant
   c. un singur consumator și numeroși ofertanți
   d. numeroși ofertanți și numeroși consumatori

3. În calitate de titluri de valoare, acțiunile reprezintă:
   a. valori imobiliare
   b. titluri de credit
   c. titluri de proprietate
   d. sinonimul dividendelor

4. Dacă salariul nominal crește mai mult decât cresc prețurile bunurilor de consum, atunci:
   a. salariul real crește
   b. salariul real scade
   c. salariul real nu se modifică
   d. salariul real nu este influențat de prețul bunurilor de consum

5. Când oferta scade și cererea rămâne constantă:
   a. prețul de echilibru crește și cantitatea de echilibru scade
   b. prețul de echilibru crește și cantitatea de echilibru crește
   c. prețul de echilibru crește și cantitatea cerută rămâne constantă
   d. prețul de echilibru scade și cantitatea de echilibru scade

6. În categoria neofactorilor de producției nu se include:
   a. informația
   b. abilitatea întreprinzătorului
   c. capitalul tehnic
   d. întreprinderea

B. Pentru fiecare enunț scrieţi, pe foaia de examen, cifra corespunzătoare şi notaţi în dreptul ei litera A, dacă apreciaţi că enunţul este adevărat, sau F, dacă apreciaţi că enunţul este fals:

12 puncte

1. Când cantitatea consumată succesiv dintr-un bun creşte, utilitatea marginală resimţită de consumator scade.
2. Când cererea unui bun este inelastică în raport cu prețul, veniturile vânzătorilor cresc dacă se reduce prețul.
3. Atomicitatea perfectă se referă la situația în care producătorii și consumatorii sunt în număr mic și deciziile lor afectează piața.
4. Bunurile economice și bunurile libere provin din activitatea economică.
5. Profitul poate fi considerat recompensă pentru riscul asumat de către întreprinzător.
6. Pe termen scurt, curba costului fix de producţie este paralelă cu axa producției.

SUBIECTUL al II-lea **(40 de puncte)**

A. Transcrieți pe foaia de examen tabelul de mai jos:

Luna	Producția (buc.)	Cost fix (u.m.)	Cost variabil (u.m.)	Costul total (u.m.)	Cost unitar (u.m./buc.)
iunie	0	2.000			
iulie	100		4.000		
august	200			10.000	

a) Completați coloanele tabelului dat, precizând totodată formulele pe baza cărora aţi realizat calculele.

b) Trasaţi graficul costurilor globale.

c) Calculaţi costul marginal pentru intervalul iulie-august, precizând totodată formula pe baza căreia aţi realizat calculul. **16 puncte**

B. O întreprindere dispune de un capital fix în valoare de 15.000 u.m. cu rata amortizării de 10% și utilizează un capital circulant ce reprezintă 2/3 din valoarea capitalului de producție. Precizați:

- valoarea capitalului consumat într-un singur ciclu de producție
- durata amortizării **6 puncte**

C. Pentru fiecare dintre problemele următoare determinați indicatorul economic cerut, scriind formula folosită şi precizând semnificația notațiilor utilizate:

1. În decursul unei luni, productivitatea medie a muncii a fost de 1000 de produse pe lucrător. Determinați productivitatea marginală dacă s-ar înregistra o creștere a producției cu 20% concomitent cu sporirea numărul de lucrători cu 10%.

2. În intervalul T_0-T_1, volumul valoric al bunurilor marfare supuse tranzacțiilor crește de la 100 de miliarde u.m. la 120 de miliarde u.m., în timp ce viteza de rotație a monedei rămâne constantă și este 4. Determinați variația procentuală a masei monetare.

3. O întreprindere înregistrează o rată a profitului la cifra de afaceri de 35%. Dacă masa profitului este de 7000 u.m., determinați rata rentabilității.

18 puncte

SUBIECTUL al III-lea (20 de puncte)

Răspundeţi la fiecare dintre următoarele cerinţe:

1. Se dă următorul text: *Atenuarea tensiunii nevoi–resurse, deci a efectelor acțiunii legii rarității, precum şi creşterea puterii unei firme de a face față concurenței, impun întreprinzătorului să-și subordoneze activitatea principiului raționalității. Forma ei principală de manifestare practică o reprezintă eficiența economică, care pune înbalanță fie eforturile depuse și efectele utile obținute în activitatea economică, fie invers.*

a) Formulați ideea principală a textului.

b) Enumerați patru noțiuni economice din textul dat.

c) Menționați câte o caracteristică pentru două dintre noțiunile enumerate la subpunctul b).

12 puncte

2. Știind că modificările intervenite pe o anumită piață afectează și piețele corelate acesteia, precizați ce efect va avea creşterea prețurilor pe piaţa componentelor pentru calculatoare asupra cererii de calculatoare și asupra ofertei de calculatoare. **8 puncte**

Simulare județeană – Examenul de bacalaureat național, ianuarie 2023

Proba E.d)
Economie

BAREM DE EVALUARE ŞI DE NOTARE

Varianta 2

Profilul umanist din filiera teoretică, profilul servicii din filiera tehnologică şi toate profilurile şi specializările din filiera vocaţională, cu excepţia profilului militar
• Se punctează orice modalitate de rezolvare corectă a cerinţelor.
• Nu se acordă punctaje intermediare, altele decât cele precizate explicit în barem. Nu se acordăfracţiuni de punct.
• Se acordă zece puncte din oficiu. Nota finală se calculează prin împărţirea la zece a punctajului total acordat pentru lucrare.

SUBIECTUL I (30 de puncte)

A. câte 3 puncte pentru fiecare dintre cele 6 răspunsuri corecte, astfel:
1-d, 2-c, 3-c, 4-a, 5-a, 6-c 6x3p=**18 puncte**

B. câte 2 puncte pentru fiecare dintre cele 6 răspunsuri corecte, astfel:
1-A, 2-F, 3-F, 4-F, 5-A, 6-A 6x2p=**12 puncte**

SUBIECTUL al II-lea (40 de puncte)

1.(**16puncte**)

a) – câte 2 puncte pentru menționarea fiecăreia dintre cele două formule de calcul cerute
2x2p=**4 puncte**

- câte 1 punct pentru completarea fiecărei coloane, astfel: *cost fix: 2000 u.m., 2000 u.m.; cost variabil: 0, 8.000 u.m.; cost total: 2000 u.m., 6.000 u.m.; cost unitar: în luna iulie 60 u.m./buc., în luna august 50 u.m./buc.*

1x1p=**4 puncte**

b) construirea graficului cerut (în același sistem de axe) **4 puncte**
c) - valoarea costului marginal pentru intervalul iulie-august este *40 u.m./buc.* **2 puncte**
- formula costului marginal **2 puncte**

B. câte 3 puncte pentru precizarea fiecăruia dintre cei doi indicatori economici ceruți, astfel:
- valoarea capitalului consumat într-un singur ciclu de producțieeste de *31.500 u.m.*;
- durata amortizării este de *10 ani.* 2x3p=**6 puncte**

C. - câte 3 puncte pentru scrierea formulelor în vederea determinării fiecăruia dintre cei trei indicatori economici ceruți la subpunctele 1., 2. și 3. 3x3p=**9 puncte**

Notă: Punctajul se acordă numai în situația în care se face precizarea semnificației notațiilor din formulă.

- câte 3 puncte pentru precizarea valorilor determinate în cazul fiecăruia dintre cei trei indicatori economici ceruți la subpunctele 1., 2. și 3., astfel:

1. productivitatea marginală este*2.000buc./lucrător*;
2. variația procentuală a masei monetare este *20%*
3. rata rentabilității este *53,84%*. 3x3p=**9 puncte**

Notă: În situația în care candidatul nu obține valorile din barem din cauza unor erori de calcul se acordă 1 punct din cele 3 puncte posibile.

SUBIECTUL al III-lea (20 de puncte)

1. **(12 puncte)**

a) formularea ideii principale a textului **2 puncte**

b) câte 1 punct pentru enumerarea oricăror patru noțiuni economice din textul dat. 4x1p=**4 puncte**

c) câte 3 puncte pentru menționarea oricărei caracteristici corecte pentru fiecare dintre cele două noțiuni 2x3p=**6 puncte**

2. **(8 puncte)**

- câte 4 puncte pentru precizarea efectelor cerute în condițiile date, astfel: *cererea de calculatoare va rămâne constantă, oferta de calculatoare va scădea* 2x4p=**8 puncte**

Autor test:
prof. Chelu Bianca - Colegiul Comercial „Carol I” Constanța

Inspectoratul Școlar Județean Constanța

Examenul național de bacalaureat 2023
Proba E. d)
Filosofie- Simulare județeană

Varianta 1

- **Toate subiectele sunt obligatorii. Se acordă 10 puncte din oficiu.**
- **Timpul de lucru efectiv este de 3 ore.**

SUBIECTUL I (30 de puncte)

Scrieţi pe foaia de examen litera corespunzătoare răspunsului corect, pentru fiecare dintre situaţiile de mai jos. Este corectă o singură variantă de răspuns.

1. Filosoful Lucian Blaga consideră că:
a. existența întru mister și pentru revelare este specifică animalelor
b. nu există natură umană dată
c. existența întru mister și pentru securitate este esența omului
d. existența întru mister și pentru revelare este un mod eminamente uman

2. Eudaimonismul și hedonismul sunt teorii morale opuse:
a. empirismului
b. eticii deontologice
c. etatatismului
d. elitismului

3. În concepția filosofului J. P. Sartre, dacă suntem absolut liberi, atunci suntem:
a. predestinați
b. ființe cugetătoare
c. cetățeni liberi
d. absolut responsabili

4. Etica deontologică pune în valoare moralitatea unei acțiuni:
a. dacă este realizată din datorie
b. dacă are ca scop fericirea
c. dacă se dovedește productivă
d. dacă este realizată din instinct

5. În viziunea lui G. Pico della Mirandola, omul este:
a. înzestrat cu un destin creator
b. ființă cugetătoare
c. ființa care ocupă o poziție privilegiată în raport cu celelalte ființe
d. ființa socială

6. *Omul depășește instinctul prin inteligență, prin capacitatea acesteia de a se concretiza sub forma uneltelor și a uneltelor de făcut unelte*. Precizați filosoful căruia îi aparține această afirmație:

a. Aristotel
b. H.Bergson
c. I.Kant
d. L.Blaga

7. Identificați care dintre următoarele caracteristici reprezintă gandirea lui R. Descartes:

a. omul este ființă cugetătoare
b. omul este ființă religioasă
c. omul este o sumă de contradicții
d. esența omului este sociabilitatea

8. O problemă specifică eticii aplicate are caracter:

a. teoretic
b. controversat
c. cert
d. universal

9. Etica utilitaristă a fost promovată de filosoful:

a. Aristotel
b. Immanuel Kant
c. J.S.Mill
d. M.Tooley

10. La Aristotel, moralitatea se referă la acțiunile bune:

a. conforme cu virtutea
b. făcute din înclinație
c. realizate din datorie
d. utile și plăcute

SUBIECTUL al II-lea (30 de puncte)

A. În coloana din stânga sunt enumerate concepte referitoare la *probleme de etică aplicată, eutanasia*, iar în coloana din dreapta sunt numerotate enunţuri adevărate referitoare la aceasta. Scrieţi pe foaia de examen asocierile corecte dintre fiecare literă din coloana din stânga şi cifra corespunzătoare din coloana din dreapta.

a. Eutanasia activă	1. Persoana nu își poate exprima dorința, fie ca este în stare de inconștiență, fie este un nou născut.
b. Eutanasia involuntară	2. Persoana este lăsată să moară prin întreruperea tratamentului care o menține în viață.
c. Eutanasia voluntatară	3. Este provocată moartea prin administrarea unei injecții letale
	4. Acțiunea este realizată la cererea persoanei.
d. Eutanasia nonvoluntară	5. Pacientul nu își dorește să moară,dar se administrează doze de calmante care conduc la moartea pacientului.

16 puncte

B. Argumentați, în aproximativ zece rânduri, în favoarea sau împotriva tezei potrivit căreia ,,plăcerea este bunul cel mai de preț pentru om”. **8 puncte**

C. Construiți un exemplu prin care să evidențiați rolul/importanța criteriului utilității în progresul societății. **6 puncte**

SUBIECTUL al III-lea (30 de puncte)

A. Citiți, cu atenție, textul de mai jos:

Dar ce sunt, prin urmare? Un lucru ce cugetă. Ce este acesta? Unul ce se îndoiește, înțelege, afirmă, neagă, voiește, nu voiește, totodată imaginează și simte (...) am o idee distinctă și clară a mea însumi ca ființă cugetătoare doar, neîntinsă, iar pe de altă parte, o idee distinctă a corpului ca lucru întins doar, necugetător.

(R.Descartes- *Meditații despre filosofia primă*)

Răspundeți următoarelor cerințe:

1. Menționați, pe baza textului dat, două caracteristici ale omului. **4puncte**

2. Evidențiaţi, în aproximativ o jumătate de pagină, o corelație existentă între termenii natură umană și ființă cugetătoare, utilizand termenii menționați în sens filosofic. **10 puncte**

3. Formulați un punct de vedere personal referitor la actualitatea perspectivei filosofice prezentată în textul dat. **6 puncte**

B. Pornind de la faptul că omul este creator de cultură:

1. Menționați două caracteristici ale omului, creator de cultură. **6 puncte**
2. Ilustrați, printr-un exemplu concret, modul în care cultura poate influența viața unei persoane. **4 puncte**

Simularea examenului de bacalaureat

Ianuarie 2023 Proba E.d)

Filosofie

Varianta 1

BAREM DE EVALUARE ŞI DE NOTARE

- **Se punctează oricare alte formulări/ modalităţi de rezolvare corectă a cerinţelor.**
- **Nu se acordă punctaje intermediare, altele decât cele precizate explicit prin barem. Nu se acordă fracţiuni depunct.**
- **Se acordă 10 puncte din oficiu. Nota finală se calculează prin împărţirea punctajului total acordat pentru lucrare la 10.**

SUBIECTUL I **(30 de puncte)**

câte 3 puncte pentru fiecare răspuns corect, astfel:

1-d; 2-b; 3-d; 4-a; 5-c; 6-b; 7-a; 8-b; 9-c; 10-a.

SUBIECTULalII-lea **(30 de puncte)**

A.

câte 4 puncte pentru fiecare asociere corectă, astfel:

a-3

b-5

c-4

d-1

4x4p=**16 puncte**

B.

- argumentarea în favoarea sau împotriva ideii potrivit căreia plăcerea este bunul cel mai de preț pentru om **6 puncte**
- încadrarea în limita de spaţiu precizată **2puncte**

C. construirea unui exemplu care evidențiază rolul sau importanța criteriului utilității în progresul societății **6puncte**

SUBIECTUL al III-lea **(30 de puncte)**

A.

1. câte 2 puncte pentru menţionarea, pe baza textului dat, a fiecăreia dintre cele două caracteristici ale omului

2x2p= **4 puncte**

2. - câte 1 punct pentru utilizarea fiecăruia dintre cei doi termeni daţi în sens filosofic

2x1p= **2 puncte**

- evidenţierea unei corelaţii existente între termenii daţi **4 puncte**
- coerenţa textului redactat **2 puncte**
- încadrarea în limita de spaţiu precizată **2 puncte**

3. formularea unui punct de vedere personal referitor la actualitatea perspectivei filosofice prezentată în textul dat **6 puncte**

B.

1. cate trei puncte pentru menționarea fiecărei caracteristici ale omului, creator de cultură

2x3p=6puncte

2. ilustrarea, printr-un exemplu concret, a modului în care cultura poate influența viața unei persoane **4 puncte**

Autor test:
prof. Voiculeț Ramona Mihaela - Liceul Teoretic „Ovidius” Constanța

Inspectoratul Școlar al Județului Constanța

Simulare județeană – Examenul național de bacalaureat, ianuarie 2023

Proba E. d)

Logică, argumentare și comunicare

Varianta 1

Profilul umanist din filiera teoretică, profilul servicii din filiera tehnologică şi toate profilurile şi specializările din filiera vocaţională, cu excepţia profilului militar.

- **Toate subiectele sunt obligatorii. Se acordă 10 puncte din oficiu.**
- **Timpul de lucru efectiv este de 3 ore.**

SUBIECTUL I (30 de puncte)

A. Scrieţi pe foaia de examen litera corespunzătoare răspunsului corect, pentru fiecare dintre enunțurile de mai jos. Este corectă o singură variantă de răspuns.

1. Dacă termenului *manual interesant* i se elimină însușirea *interesant*:
a. extensiunea crește, dar intensiunea scade
b. intensiunea și extensiunea cresc
c. intensiunea și extensiunea scad
d. extensiunea scade, iar intensiunea crește

2. Nu există printre elementele care alcătuiesc structura unei demonstrații:
a. fundamentul demonstrației
b. criteriul demonstrației
c. procesul de demonstrare
d. teza de demonstrat

3. Predicatul logic al propoziției ”Unii elevi sportivi sunt interesați de olimpiadele școlare” este:
a. elevi sportivi
b. sunt
c. interesați de olimpiadele școlare
d. sunt interesați de olimpiadele școlare

4. Între termenii *medic* și *român* se stabilește un raport de:
a. încrucișare
b. identitate
c. ordonare
d. contrarietate

5. O regulă de corectitudine a clasificării susține:
a. între clasele obținute să existe raport de concordanță
b. clasificarea să fie abundentă
c. fundamentul să fie alcătuit din propoziții adevărate
d. criteriul clasificării să fie unic

6. Propozițiile categorice aflate în raport de subcontrarietate:
a. au aceeași calitate și cantitate diferită
b. au aceeași calitate și cantitate
c. au aceeași cantitate și calitate diferită
d. nu se deosebesc nici prin calitate, nici prin cantitate

7. Raționamentul ” Se poate susține că toți elevii pasionați de matematică sunt fascinați de informatică, știind că mulți elevi pasionați de matematică sunt fascinați de informatică*”* este:
- **a.** deducție incompletă
- **b.** deducție completă
- **c.** inducție incompletă
- **d.** inducție completă

8. Raționamentul ”*Dacă unele zile de vară sunt caniculare, se poate susține că unele zile caniculare sunt zile de vară”* este un exemplu de:
- **a.** deducție mediată
- **b.** inducție completă
- **c.** inducție incompletă
- **d.** deducție imediată

9. În cazul operației logice de conversiune prin accident, în concluzie:
- **a.** se schimbă calitatea
- **b.** se schimbă calitatea și cantitatea
- **c.** nu se schimbă nimic
- **d.** se schimbă cantitatea

10. Inducția este un tip de raționament în care se realizează:
- **a.** o particularizare
- **b.** o individualizare
- **c.** o generalizare
- **d.** o generalizare urmată de o particularizare

20 de puncte

B. Fie termenii A, B, C, D și E, astfel încât termenul A este în raport de contradicție cu termenul B; termenul C este subordonat termenului B; termenul D este în raport de încrucișare cu termenul B, dar este în opoziție cu termenii A și C; termenul E este intersectat cu termenii A, B, C și D.

1. Reprezentaţi, prin metoda diagramelor Euler, pe o diagramă comună, raporturile logice dintre cei cinci termeni. **2 puncte**
2. Stabiliţi, pe baza raporturilor existente între termenii A, B, C, D, E care dintre următoarele propoziţii sunt adevărate şi care sunt false (notaţi propoziţiile adevărate cu litera **A**, iar propoziţiile false cu litera **F**):
   a. Niciun A nu este E
   b. Toți E sunt C
   c. Unii B sunt C
   d. Toți C sunt B
   e. Niciun C nu este E
   f. Niciun D nu este C
   g. Unii C sunt A
   h. Niciun D nu este A

8 puncte

SUBIECTUL al II-lea (30 de puncte)

Se dau următoarele propoziții:

1. *Unii studenți la medicină sunt oameni pasionați de corpul uman.*
2. *Toți inginerii sunt persoane cu studii superioare .*
3. *Nicio operă literară celebră nu este criticată de cititori.*
4. *Unele concerte în aer liber nu sunt evenimente apreciate de elevi .*

A. Construiţi, atât în limbaj formal cât şi în limbaj natural, subcontrara propoziției 1, contradictoria propoziției 2, contrara propoziției 3 și supraalterna propoziției 4. **8 puncte**

B. Aplicaţi explicit operaţiile de conversiune şi obversiune, pentru a deriva conversa şi obversa corecte ale fiecăreia dintre propoziţiile 1 şi 2, atât în limbaj formal, cât şi în limbaj natural. **8 puncte**

C. Construiţi, atât în limbaj formal cât şi în limbaj natural, obversa conversei subcontrarei propoziției 4, respectiv, obversa subalternei propoziției 3. **6 puncte**

D. Doi elevi, X şi Y, opinează astfel:

X: *Dacă toți cascadorii sunt oameni curajoși, atunci niciun cascador nu este un om fricos.*

Y:*Toate lucrările filosofice sunt inaccesibile publicului larg, știut fiind că unele lucrări inaccesibile publicului larg sunt filosofice.*

Pornind de la această situație:

a) scrieți, în limbaj formal, opiniile celor doi elevi; **4 puncte**
b) precizați corectitudinea/incorectitudinea logică a raționamentelor formalizate; **2 puncte**
c) explicați corectitudinea/incorectitudinea logică a raționamentului elevului Y. **2 puncte**

SUBIECTUL al III-lea (30 de puncte)

A. Fie următoarele două moduri silogistice: *aee-1, oao -3.*

1. Scrieţi schema de inferenţă corespunzătoare fiecăruia dintre cele două moduri silogistice date şi construiţi, în limbaj natural, un silogism care să corespundă uneia dintre cele două scheme de inferenţă. **8 puncte**
2. Verificaţi explicit, prin metoda diagramelor Venn, validitatea fiecăruia dintre cele două moduri silogistice date, precizând totodată decizia la care aţi ajuns. **6 puncte**

B. Construiţi, atât în limbaj formal cât şi în limbaj natural, un silogism valid, prin care să justificaţi propoziţia *"Niciun campion olimpic nu este influențat de criticile persoanelor neautorizate".* **6 puncte**

C. Fie următorul silogism: "*Unele persoane publice nu sunt echilibrate, întrucât toate persoanele echilibrate susțin discursuri coerente, iar unele persoane publice nu susțin discursuri coerente".*

Pornind de la silogismul dat, stabiliţi care dintre următoarele propoziţii sunt adevărate şi care sunt false (notaţi propoziţiile adevărate cu litera **A**, iar propoziţiile false cu litera **F**):

1. Premisa majora a silogismului este o propoziție universală afirmativă.
2. Termenul major al silogismului este reprezentat de termenul „*persoane publice*".
3. Termenul minor al silogismului este distribuit în concluzie, dar este nedistribuit în premisă.
4. Termenul mediu al silogismului este distribuit numai în premisa minoră.

4 puncte

D. Fie următoarea definiţie:

Pizza este un produs alimentar preferat de copii.

1. Menţionaţi o regulă de corectitudine pe care o încalcă definiţia dată. **2 puncte**
2. Precizați o altă regulă de corectitudine a definirii, diferită de regula identificată la punctul a, şi construiţi o definiţie care să o încalce, având ca definit termenul „*pizza"*. **4 puncte**

Simulare județeană – Examenul național de bacalaureat, ianuarie 2023

Proba E. d)

Logică, argumentare și comunicare

BAREM DE EVALUARE ŞI DE NOTARE

Varianta 1

Profilul umanist din filiera teoretică, profilul servicii din filiera tehnologică şi toate profilurile şi specializările din filiera vocaţională, cu excepţia profilului militar

- **Se punctează orice formulare/modalitate de rezolvare corectă a cerinţelor.**
- **Nu se acordă punctaje intermediare, altele decât cele precizate explicit în barem. Nu se acordă fracţiuni de punct.**
- **Se acordă zece puncte din oficiu. Nota finală se calculează prin împărţirea punctajului total acordat pentru lucrare la zece.**

SUBIECTUL I (30 de puncte)

A. câte 2 puncte pentru fiecare răspuns corect, astfel:
1-a, 2-b, 3-c, 4-a, 5-d, 6-c, 7-c, 8-d, 9-d, 10-c 10x2p= **20 puncte**

B.
1. reprezentarea corectă, prin metoda diagramelor Euler, pe o diagramă comună, a raporturilor logice dintre cei patru termeni **2 puncte**
2. câte 1 punct pentru fiecare răspuns corect, astfel:

a-F, b-F, c-A, d-A, e-F, f-A, g-F, h-A 8x1p= **8 puncte**

SUBIECTUL al II -lea (30 de puncte)

A. - câte 1 punct pentru construirea, în limbaj formal, a subcontrarei propoziției 1 (SoP), a contradictoriei propoziției 2 (SoP), a contrarei propoziției 3 (SaP) și a supraalternei propoziției 4 (SeP) 4x1p= **4 puncte**

- câte 1 punct pentru construirea, în limbaj natural, a subcontrarei propoziției 1, a contradictoriei propoziției 2, a contrarei propoziției 3 și a supraalternei propoziției 4 4x1p= **4 puncte**

B. - câte 1 punct pentru aplicarea explicită a operațiilor de conversiune şi obversiune, pentru a deriva conversa şi obversa corecte ale fiecăreia dintre propozițiile 1 și 2, în limbaj formal 2x2x1p= **4 puncte**

- câte 1 punct pentru derivarea, în limbaj natural, a conversei fiecăreia dintre propozițiile 1 și 2 2x1p= **2 puncte**
- câte 1 punct pentru derivarea, în limbaj natural, a obversei fiecăreia dintre propoziţiile 1 şi 2 2x1p= **2 puncte**

C. - câte 1 punct pentru construirea, în limbaj formal, a obversei conversei subcontrarei propoziției 4 (Po~S), respectiv, a conversei supraalternei propoziției 1 (PiS) 2x1p= **2 puncte**

- câte 2 puncte pentru construirea, în limbaj natural, a obversei conversei contradictoriei propoziției 4, respectiv, a obversei subalternei propoziției 3 2x2p= **4 puncte**

D. a. câte 2 puncte pentru scrierea, în limbaj formal, a fiecăreia dintre opiniile celor doi elevi (X: SaP→Se~P, respectiv Y: SiP→PaS) 2x2p= **4 puncte**

b. câte 1 punct pentru precizarea corectitudinii/ incorectitudinii logice a fiecăruia dintre cele două raţionamente formalizate (de exemplu, X: SaP→Se~P, obversiune validă, Y: SiP→PaS, conversiune nevalidă) 2x1p= **2 puncte**

c. explicarea corectitudinii/ incorectitudinii logice a raționamentului elevului Y (de exemplu, Y: SiP→PaS conversiune nevalidă, se încalcă legea distribuirii termenilor, termenul P apare distribuit în concluzie dar nu este distribuit în premisă) **2 puncte**

SUBIECTUL al III-lea (30 de puncte)

A.

1. - câte 2 puncte pentru scrierea schemei de inferenţă corespunzătoare fiecăruia dintre cele două moduri silogistice date, astfel:

MaP MoP
SeM MaS
SeP SoP 2x2p= **4 puncte**

- construirea, în limbaj natural, a unui silogism care să corespundă oricăreia dintre cele două scheme de inferenţă **4 puncte**

2. - câte 2 puncte pentru reprezentarea grafică, prin intermediul diagramelor Venn, a fiecăruia dintre cele două moduri silogistice date 2x2p= **4 puncte**

- câte 1 punct pentru precizarea deciziei privind validitatea fiecărui mod silogistic reprezentat grafic: aee-1 - mod silogistic nevalid, oao-3 - mod silogistic valid 2x1p= **2 puncte**

Notă: Punctajul se acordă numai în situația în care decizia privind validitatea fiecărui mod silogistic rezultă din reprezentarea grafică a acestuia.

B.

- construirea, în limbaj formal, a silogismului valid care să justifice propoziţia dată **3 puncte**
- construirea, în limbaj natural, a silogismului valid care să justifice propoziţia dată **3 puncte**

C.

câte 1 punct pentru fiecare răspuns corect, astfel:
1-A, 2-F, 3-F, 4-A 4x1p= **4 puncte**

D.

1. menţionarea oricărei reguli de corectitudine pe care o încalcă definiţia dată **2 puncte**
2. - precizarea oricărei alte reguli de corectitudine a definirii, diferită de regula de la punctul a. **2 puncte**

- construirea definiţiei cerute, având ca definit termenul *„pizza”* **2 puncte**

Autor test:
prof. Hristache Mariana - Colegiul Național „Mihai Eminescu” Constanța

Simulare județeană – Examenul național de bacalaureat, ianuarie 2023
Proba E. d)
Logică, argumentare și comunicare

Varianta 2

Profilul umanist din filiera teoretică, profilul servicii din filiera tehnologică şi toate profilurile şi specializările din filiera vocaţională, cu excepţia profilului militar.

- **Toate subiectele sunt obligatorii. Se acordă 10 puncte din oficiu.**
- **Timpul de lucru efectiv este de 3 ore.**

SUBIECTUL I (30 de puncte)

A. Scrieţi pe foaia de examen litera corespunzătoare răspunsului corect, pentru fiecare dintre situațiile de mai jos. Este corectă o singură variantă de răspuns.

1. Între termenii *pisică* și *felină neagră* se stabilește un raport de:
   a. identitate
   b. ordonare
   c. încrucișare
   d. contrarietate

2. Din punct de vedere extensional, termenul *buchet de trandafiri* este:
   a. vid, singular, colectiv, vag
   b. relativ, concret, negativ, compus
   c. absolut, abstract, pozitiv, simplu
   d. nevid, general, colectiv, precis

3. Dacă termenului *școală de prestigiu* i se elimină însușirea *de prestigiu*:
   a. extensiunea crește, dar intensiunea scade
   b. intensiunea crește, dar extensiunea scade
   c. intensiunea crește, iar extensiunea crește și ea
   d. extensiunea crește, iar intensiunea crește și ea

4. Regula completitudinii arată că o clasificare corectă:
   a. este consistentă
   b. are două criterii
   c. nu folosește termeni negativi
   d. nu lasă rest

5. Subiectul logic al propoziției *Unele opinii personale sunt stereotipuri* este:
   a. *unele*
   b. *unele opinii*
   c. *opinii personale*
   d. *unele opinii personale*

6. Dacă propoziția particulară negativă este adevărată, atunci:
   a. subalterna contradictoriei sale este probabilă
   b. contradictoria subcontrarei este falsă
   c. supraalterna subcontrarei sale este adevărată
   d. contrara supraalternei sale este adevărată

7.Raționamentul ”*Se poate spune că toate democrațiile respectă drepturile omului, având în vedere că unele democrații respectă drepturile omului”* este:

a. deducție imediată
b. inducție incompletă
c. deducție mediată
d. inducție completă

8. Demonstrația este procesul prin care:

a. o propoziție dată este conchisă doar din propoziții adevărate
b. o propoziție adevărată este conchisă doar din propoziții probabile
c. o propoziție falsă poate fi demonstrată ca fiind adevărată
d. o propoziție probabilă poate servi drept demonstrație pentru alta

9. Raționamentul ”*Unele demonstrații nu sunt corecte, deci unele demonstrații sunt incorecte”* este un exemplu de:

a. inducție completă
b. inducție incompletă
c. deducție mediată
d. deducție imediată

10. Clasă de obiecte cercetate într-o inducție completă este:

a. vagă
b. infinită
c. finită
d. neclară

B. Fie termenii A, B, C, D și E, astfel încât termenul A este supraordonat termenului B; termenul C este specie a termenului B, dar este în raport de contrarietate cu D; termenul D este o specie a termenului B; termenul E este intersectat cu termenii A și B, dar se află în raport de opoziție cu termenii C și D.

1. Reprezentaţi prin metoda diagramelor Euler, pe o diagramă comună, raporturile logice dintre cei patru termeni.
2. Stabiliţi, pe baza raporturilor existente între termenii A, B, C, D și E care dintre următoarele propoziţii sunt adevărate şi care sunt false (notaţi propoziţiile adevărate cu litera **A**, iar propoziţiile false cu litera **F**):
    a. Unii E nu sunt C
    b. Toți D sunt C
    c. Niciun A nu este E
    d. Niciun C nu este E
    e. Niciun D nu este C
    f. Unii D sunt B
    g. Unii A sunt E
    h. Unii C sunt A

SUBIECTUL al II-lea **(30 de puncte)**

Se dau următoarele propoziții:

1. *Toți cangurii sunt mamifere marsupiale.*
2. *Unele proiecte de lege nu sunt inițiative politice agreate de toți cetățenii.*
3. *Nicio pasăre călătoare nu este lipsită de simțul orientării.*
4. *Unele rețete tradiționale sunt tehnici culinare folosite în marile restaurante.*

A. Construiți, atât în limbaj formal cât şi în limbaj natural, subalterna propoziției 1, subcontrara propoziției 2, contradictoria propoziției 3 și supraalterna propoziției 4. **8 puncte**

B. Aplicați explicit operațiile de conversiune şi obversiune, pentru a deriva conversa şi obversa corecte ale fiecăreia dintre propozițiile 1 şi 3, atât în limbaj formal, cât şi în limbaj natural. **8 puncte**

C. Construiți, atât în limbaj formal cât şi în limbaj natural, obversa conversei contrarei contradictoriei propoziției 4, respectiv, obversa subalternei contradictoriei propoziției 2. **6 puncte**

D. Doi elevi, X şi Y, opinează astfel:

X: *Dacă toți peștii exotici sunt animale viu colorate, atunci toate animalele viu colorate sunt pești exotici.*

Y*: Unele păsări sunt lebede, întrucât toate lebedele sunt păsări.*

Pornind de la această situație:

a. scrieți, în limbaj formal, opiniile celor doi elevi; **4 puncte**

b. precizați corectitudinea/incorectitudinea logică a raționamentelor formalizate; **2 puncte**

c. explicați corectitudinea/incorectitudinea logică a raționamentului elevului X. **2 puncte**

SUBIECTUL al III-lea **(30 de puncte)**

A. Fie următoarele două moduri silogistice: *aaa-3, eee-4.*

a) Scrieți schema de inferență corespunzătoare fiecăruia dintre cele două moduri silogistice date şi construiți, în limbaj natural, un silogism care să corespundă uneia dintre cele două scheme de inferență. **8 puncte**

b) Verificați explicit, prin metoda diagramelor Venn, validitatea fiecăruia dintre cele două moduri silogistice date, precizând totodată decizia la care ați ajuns. **6 puncte**

B. Construiți, atât în limbaj formal cât şi în limbaj natural, un silogism valid prin care să justificați propoziția *"Toate tratatele de filosofie sunt lecturi dificile".*

6 puncte

C. Fie următorul silogism: "*Unii profesori de logică sunt apreciați de către elevii lor, având în vedere că toți profesorii de logică sunt profesori care predau discipline interesante, iar toți profesorii care predau discipline interesante sunt apreciați de către elevii lor."*

Pornind de la silogismul dat, stabiliți care dintre următoarele propoziții sunt adevărate şi care sunt false (notați propozițiile adevărate cu litera **A**, iar propozițiile false cu litera **F**):

1. Termenul minor al silogismului este nedistribuit în concluzie, dar este distribuit în premisă.
2. Termenul mediu al silogismului este distribuit numai în premisa majoră.
3. Termenul major al silogismului este reprezentat de termenul „*apreciați de către elevii lor*".
4. Concluzia silogismului este o propoziție universală afirmativă. **4 puncte**

D. Fie următoarea definiție:

Muzica e limbajul universal al umanității.

a. Precizați o regulă de corectitudine pe care o încalcă definiția dată. **2 puncte**

b. Menționați o regulă de corectitudine a definirii, diferită de regula de la punctul a. şi construiți pentru aceasta o definiție care să o încalce, având ca definit termenul „muzica*"*

4 puncte

Simulare județeană – Examenul național de bacalaureat, ianuarie 2023
Proba E. d)
Logică, argumentare și comunicare

BAREM DE EVALUARE ŞI DE NOTARE

Varianta 2

- **Se punctează oricare alte formulări/ modalități de rezolvare corectă a cerințelor.**
- **Nu se acordă punctaje intermediare, altele decât cele precizate explicit prin barem. Nu se acordă fracțiuni de punct.**
- **Se acordă 10 puncte din oficiu. Nota finală se calculează prin împărțirea punctajului total acordat pentru lucrare la 10.**

SUBIECTUL I (30 de puncte)

A. câte 2 puncte pentru fiecare răspuns corect, astfel:
1-c, 2-d, 3-a, 4-d, 5-c, 6-a, 7-b, 8-a, 9-d, 10-c 10x2p= **20 puncte**

B.
1. reprezentarea corectă, prin metoda diagramelor Euler, pe o diagramă comună, a raporturilor logice dintre cei cinci termeni **2 puncte**
2. câte 1 punct pentru fiecare răspuns corect, astfel:
a-A, b-F, c-F, d-A, e-A, f-A, g-A, h-A 8x1p= **8 puncte**

SUBIECTUL al II-lea (30 de puncte)

A. - câte 1 punct pentru construirea, în limbaj formal, a subalternei propoziției 1 (SiP), a subcontrarei propoziției 2 (SiP), a contradictoriei propoziției 3 (SiP) și a supraalternei propoziției 4 (SaP) 4x1p= **4 puncte**
- câte 1 punct pentru construirea, în limbaj natural, a subalternei propoziției 1, a subcontrarei propoziției 2, a contradictoriei propoziției 3 și a supraalternei propoziției 4 4x1p= **4 puncte**

B. - câte 1 punct pentru aplicarea explicită a operațiilor de conversiune şi obversiune, pentru a deriva conversa şi obversa corecte ale fiecăreia dintre propozițiile 1 și 3, în limbaj formal 2x2x1p= **4 puncte**
- câte 1 punct pentru derivarea, în limbaj natural, a conversei fiecăreia dintre propozițiile 1 și 3 2x1p= **2 puncte**
- câte 1 punct pentru derivarea, în limbaj natural, a obversei fiecăreia dintre propozițiile 1 şi 3 2x1p= **2 puncte**

C. - câte 1 punct pentru construirea, în limbaj formal, a obversei conversei contrarei contradictoriei propoziției 4 (Po~S), respectiv, a obversei subalternei contradictoriei propoziției 2 (So~P) 2x1p= **2 puncte**
- câte 2 puncte pentru construirea, în limbaj natural, a obversei conversei contrarei contradictoriei propoziției 4, respectiv, a obversei subalternei contradictoriei propoziției 2 2x2p= **4 puncte**

D. a. câte 2 puncte pentru scrierea, în limbaj formal, a fiecăreia dintre opiniile celor doi elevi (X: SaP→PaS, respectiv Y: SaP→PiS) 2x2p= **4 puncte**
b. câte 1 punct pentru precizarea corectitudinii/ incorectitudinii logice a fiecăruia dintre cele două raționamente formalizate (de exemplu: X raționează incorect, argumentul său fiind o conversiune nevalidă; Y: raționează corect, argumentul său fiind o conversiune validă) 2x1p= **2 puncte**

c. explicarea corectitudinii/ incorectitudinii logice a raționamentului elevului X (*de exemplu*, raționamentul elevului X: SaP→PaS este o conversiune nevalidă, fiind încălcată *legea distribuirii termenilor*; termenul P apare distribuit în concluzie, fără a fi distribuit în premisă)
2 puncte

SUBIECTUL al III-lea (30 de puncte)

A.

1. - câte 2 puncte pentru scrierea schemei de inferență corespunzătoare fiecăruia dintre cele două moduri silogistice date, astfel:

MaP PeM
MaS MeS
SaP SeP 2x2p= **4 puncte**

- construirea, în limbaj natural, a unui silogism care să corespundă oricăreia dintre cele două scheme de inferenţă **4 puncte**

2. - câte 2 puncte pentru reprezentarea grafică, prin intermediul diagramelor Venn, a fiecăruia
dintre cele două moduri silogistice date 2x2p= **4 puncte**

- câte 1 punct pentru precizarea deciziei privind validitatea fiecărui mod silogistic reprezentat grafic: aaa-3 - mod silogistic nevalid, eee-4 - mod silogistic nevalid 2x1p= **2 puncte**

Notă: Punctajul se acordă numai în situația în care decizia privind validitatea fiecărui mod silogistic rezultă din reprezentarea grafică a acestuia.

B.

- construirea, în limbaj formal, a silogismului valid care să justifice propoziția dată **3 puncte**
- construirea, în limbaj natural, a silogismului valid care să justifice propoziția dată **3 puncte**

C.

câte 1 punct pentru fiecare răspuns corect, astfel:
1-A, 2-A, 3-A, 4-F 4x1p= **4 puncte**

D.

a. precizarea oricărei reguli de corectitudine pe care o încalcă definiția dată **2 puncte**
b. - menționarea oricărei alte reguli de corectitudine a definirii, diferită de regula de la punctul a. **2 puncte**
- construirea definiției cerute, având ca definit termenul „*muzica”* **2 puncte**

Autor test:
prof. Mihăilă Vasile - Liceul Teoretic„George Călinescu” Constanța

Simulare județeană – Examenul național de bacalaureat, ianuarie 2023
Proba E. d)
Logică, argumentare și comunicare

Varianta 3

Profilul umanist din filiera teoretică, profilul servicii din filiera tehnologică şi toate profilurile şi specializările din filiera vocaţională, cu excepţia profilului militar.

- **Toate subiectele sunt obligatorii. Se acordă 10 puncte din oficiu.**
- **Timpul de lucru efectiv este de 3 ore.**

SUBIECTUL I (30 de puncte)

A. Scrieți pe foaia de examen litera corespunzătoare răspunsului corect, pentru fiecare dintre situațiile de mai jos. Este corectă o singură variantă de răspuns.

1. Între termenii *floare* și *ghiocel* se stabilește un raport de:
   a. identitate
   b. încrucișare
   c. ordonare
   d. contrarietate

2. Din punct de vedere intensional, termenul *virtute* este:
   a. vid, singular, colectiv, vag
   b. nevid, general, distributiv, precis
   c. absolut, abstract, pozitiv, simplu
   d. relativ, concret, negativ, compus

3. Dacă termenului *carte* i se adaugă însușirea *de filosofie*:
   a. extensiunea crește, dar intensiunea scade
   b. intensiunea crește, dar extensiunea scade
   c. intensiunea crește, iar extensiunea crește și ea
   d. extensiunea crește, iar intensiunea crește și ea

4. O regulă specifică operației de clasificare este:
   a. regula afirmării
   b. regula consistenței
   c. regula omogenității
   d. regula clarității și preciziei

5. Din adevărul propoziției *Unele zile de iarnă nu sunt geroase* rezultă:
   a. falsitatea propoziției *Unele zile de iarnă sunt geroase*
   b. probabilitatea propoziției *Toate zilele de iarnă sunt geroase*
   c. adevărul propoziției *Nicio zi de iarnă nu este geroasă*
   d. probabilitatea propoziției *Nicio zi de iarnă nu este geroasă*

6. Contrara propoziției *Toate pisicile sunt feline* este propoziția:
   a. *Unele pisici nu sunt feline*
   b. *O parte dintre feline sunt pisici*
   c. *Unele pisici sunt feline*
   d. *Nicio pisică nu este felină*

7.Raționamentul ”*Toate păsările zboară, dacă unele păsări zboară”* este:

a. deducție completă
b. deducție incompletă
c. inducție incompletă
d. inducție completă

8. O regulă de corectitudine referitoare la teza de demonstrat stipulează că aceasta:

a. poate fi schimbată pe parcursul demonstrației
b. trebuie să fie o propoziție cel puțin probabilă
c. poate fi o propoziție falsă
d. trebuie să fie neclar și precis formulată

9. Raționamentul ”*Dacă unele idei sunt greu de înțeles, putem spune că unele idei nu sunt ușor de înțeles”* este un exemplu de:

a. inducție completă
b. inducție incompletă
c. conversiune corectă
d. obversiune corectă

10. În cazul unei inducții complete, concluzia este:

a. este întotdeauna o propoziție afirmativă
b. este adevărată, dacă premisele sunt adevărate
c. cu un grad de generalitate mai mic decât premisele
d. este întotdeauna o propoziție probabilă

B. Fie termenii A, B, C, D și E, astfel încât termenul A este în raport de contrarietate cu termenul B; termenul C este intersectat simultan cu termenii A și B; termenul D este încrucișat cu C, dar în opoziție cu A, B și E; termenul E este intersectat cu termenii A, B și C, dar se află în raport de opoziție cu termenul D.

1. Reprezentaţi prin metoda diagramelor Euler, pe o diagramă comună, raporturile logice dintre cei patru termeni.
2. Stabiliţi, pe baza raporturilor existente între termenii A, B, C, D și E care dintre următoarele propoziţii sunt adevărate şi care sunt false (notaţi propoziţiile adevărate cu litera **A**, iar propoziţiile false cu litera **F**):
    a. Unii D sunt B
    b. Unii E nu sunt C
    c. Niciun A nu este E
    d. Toți D sunt C
    e. Niciun C nu este E
    f. Niciun D nu este C
    g. Unii A sunt E
    h. Unii C sunt A

SUBIECTUL al II-lea (30 de puncte)

Se dau următoarele propoziții:

1. *Toți profesorii sunt absolvenți de studii superioare.*
2. *Unele aparate electrocasnice sunt produse tehnice remarcabile.*
3. *Nicio acțiune de voluntariat nu este un comportament egoist.*
4. *Unele alimente scumpe nu sunt produse recomandate de nutriționiști.*

A. Construiți, atât în limbaj formal cât şi în limbaj natural, contrara propoziției 1, subcontrara propoziției 2, subalterna propoziției 3 și supraalterna propoziției 4. **8 puncte**

B. Aplicați explicit operațiile de conversiune şi obversiune, pentru a deriva conversa şi obversa corecte ale fiecăreia dintre propozițiile 1 şi 2, atât în limbaj formal, cât şi în limbaj natural. **8 puncte**

C. Construiți, atât în limbaj formal cât şi în limbaj natural, conversa obversei contrarei propoziției 1, respectiv, obversa supraalternei propoziției 4. **6 puncte**

D. Doi elevi, X şi Y, opinează astfel:

X: *Dacă toți fotbaliștii profesioniști sunt sportivi, atunci toți sportivii sunt fotbaliști profesioniști.*

Y*: Unele teorii științifice nu sunt concepții generale asupra lumii, dacă nicio concepție generală asupra lumii nu este teorie științifică.*

Pornind de la această situație:

a. scrieți, în limbaj formal, opiniile celor doi elevi; **4 puncte**

b. precizați corectitudinea/incorectitudinea logică a raționamentelor formalizate; **2 puncte**

c. explicați corectitudinea/incorectitudinea logică a raționamentului elevului X. **2 puncte**

SUBIECTUL al III-lea (30 de puncte)

A. Fie următoarele două moduri silogistice: *eao-2, ioi-4.*

a) Scrieți schema de inferență corespunzătoare fiecăruia dintre cele două moduri silogistice date şi construiți, în limbaj natural, un silogism care să corespundă uneia dintre cele două scheme de inferență. **8 puncte**

b) Verificați explicit, prin metoda diagramelor Venn, validitatea fiecăruia dintre cele două moduri silogistice date, precizând totodată decizia la care ați ajuns. **6 puncte**

B. Construiți, atât în limbaj formal cât şi în limbaj natural, un silogism valid prin care să justificați propoziția *"Nicio inferență corectă nu produce concluzii false din premise adevărate".* **6 puncte**

C. Fie următorul silogism: "*Unele animale de companie sunt foarte îndrăgite de către stăpânii lor, fiind știut că toate pisicile sunt foarte îndrăgite de către stăpânii lor, iar unele animale de companie sunt pisici."*

Pornind de la silogismul dat, stabiliți care dintre următoarele propoziții sunt adevărate şi care sunt false (notați propozițiile adevărate cu litera **A**, iar propozițiile false cu litera **F**):

1. Termenul minor al silogismului este distribuit în concluzie, dar este nedistribuit în premisă.
2. Termenul mediu al silogismului este distribuit numai în premisa majoră.
3. Termenul major al silogismului este reprezentat de termenul „*pisici*".
4. Concluzia silogismului este o propoziție particulară afirmativă. **4 puncte**

D. Fie următoarea definiție:

Educația este un al doilea soare pentru cei care o posedă.

a. Precizați o regulă de corectitudine pe care o încalcă definiția dată. **2 puncte**

b. Menționați o regulă de corectitudine a definirii, diferită de regula de la punctul a. şi construiți pentru aceasta o definiție care să o încalce, având ca definit termenul „educația*"* **4 puncte**

Simulare județeană – Examenul național de bacalaureat, ianuarie 2023
Proba E. d)
Logică, argumentare și comunicare

BAREM DE EVALUARE ŞI DE NOTARE

Varianta 3

- **Se punctează oricare alte formulări/ modalități de rezolvare corectă a cerințelor.**
- **Nu se acordă punctaje intermediare, altele decât cele precizate explicit prin barem. Nu se acordă fracțiuni de punct.**
- **Se acordă 10 puncte din oficiu. Nota finală se calculează prin împărțirea punctajului total acordat pentru lucrare la 10.**

SUBIECTUL I (30 de puncte)

A. câte 2 puncte pentru fiecare răspuns corect, astfel:
1-c, 2-c, 3-b, 4-c, 5-d, 6-d, 7-c, 8-b, 9-d, 10-b 10x2p= **20 puncte**

B.
1. reprezentarea corectă, prin metoda diagramelor Euler, pe o diagramă comună, a raporturilor logice dintre cei cinci termeni **2 puncte**
2. câte 1 punct pentru fiecare răspuns corect, astfel:
a-F, b-A, c-F, d-F, e-F, f-F, g-A, h-A 8x1p= **8 puncte**

SUBIECTUL al II -lea (30 de puncte)

A. - câte 1 punct pentru construirea, în limbaj formal, a contrarei propoziției 1 (SeP), a subcontrarei propoziției 2 (SoP), a subalternei propoziției 3 (SoP) și a supraalternei propoziției 4 (SeP) 4x1p= **4 puncte**
- câte 1 punct pentru construirea, în limbaj natural, a contrarei propoziției 1, a subcontrarei propoziției 2, a subalternei propoziției 3 și a supraalternei propoziției 4 4x1p= **4 puncte**

B. - câte 1 punct pentru aplicarea explicită a operațiilor de conversiune şi obversiune, pentru a deriva conversa şi obversa corecte ale fiecăreia dintre propozițiile 1 și 2, în limbaj formal 2x2x1p= **4 puncte**
- câte 1 punct pentru derivarea, în limbaj natural, a conversei fiecăreia dintre propozițiile 1 și 2 2x1p= **2 puncte**
- câte 1 punct pentru derivarea, în limbaj natural, a obversei fiecăreia dintre propozițiile 1 şi 2 2x1p= **2 puncte**

C. - câte 1 punct pentru construirea, în limbaj formal, a conversei obversei contrarei propoziției 1 (~PiS), respectiv, a obversei supraalternei propoziției 4 (Sa~P) 2x1p= **2 puncte**
- câte 2 puncte pentru construirea, în limbaj natural, a conversei obversei contradictoriei propoziției 4, respectiv, a obversei subalternei propoziției 1 2x2p= **4 puncte**

D. a. câte 2 puncte pentru scrierea, în limbaj formal, a fiecăreia dintre opiniile celor doi elevi (X: SaP→PaS, respectiv Y: SeP→PoS) 2x2p= **4 puncte**
b. câte 1 punct pentru precizarea corectitudinii/ incorectitudinii logice a fiecăruia dintre cele două raționamente formalizate (de exemplu: X raționează incorect, argumentul său fiind o conversiune nevalidă; Y: raționează corect, argumentul său fiind o conversiune validă) 2x1p= **2 puncte**

c. explicarea corectitudinii/ incorectitudinii logice a raționamentului elevului X (*ex:* raționamentul elevului X: SaP→PaS este o conversiune nevalidă, fiind încălcată *legea distribuirii termenilor*; termenul P apare distribuit în concluzie, fără a fi distribuit în premisă) **2 puncte**

SUBIECTUL al III-lea (30 de puncte)

A.

1. - câte 2 puncte pentru scrierea schemei de inferență corespunzătoare fiecăruia dintre cele două moduri silogistice date, astfel:

PeM PiM
SaM MoS
SoP SiP 2x2p= **4 puncte**

- construirea, în limbaj natural, a unui silogism care să corespundă oricăreia dintre cele două scheme de inferenţă **4 puncte**

2. - câte 2 puncte pentru reprezentarea grafică, prin intermediul diagramelor Venn, a fiecăruia dintre cele două moduri silogistice date 2x2p= **4 puncte**

- câte 1 punct pentru precizarea deciziei privind validitatea fiecărui mod silogistic reprezentat grafic: eao-2 - mod silogistic valid, ioi-4 - mod silogistic nevalid 2x1p= **2 puncte**

Notă: Punctajul se acordă numai în situația în care decizia privind validitatea fiecărui mod silogistic rezultă din reprezentarea grafică a acestuia.

B.

- construirea, în limbaj formal, a silogismului valid care să justifice propoziția dată **3 puncte**
- construirea, în limbaj natural, a silogismului valid care să justifice propoziția dată **3 puncte**

C.

câte 1 punct pentru fiecare răspuns corect, astfel:

1-F, 2-A, 3-F, 4-A 4x1p= **4 puncte**

D.

a. precizarea oricărei reguli de corectitudine pe care o încalcă definiția dată **2 puncte**

b. - menționarea oricărei alte reguli de corectitudine a definirii, diferită de regula de la punctul a. **2 puncte**

- construirea definiției cerute, având ca definit termenul *„educația”* **2 puncte**

Autor test:
prof. Mihăilă Manuela - Colegiul Național Pedagogic „Constantin Brătescu” Constanța

Simulare Județeană – Examenul de bacalaureat național, ianuarie 2023
Proba E. d)
Psihologie

Varianta 1

Profilul umanist din filiera teoretică, profilul servicii din filiera tehnologică și toate profilurile și specializările din filiera vocațională, cu excepția profilului militar

- **Toate subiectele sunt obligatorii. Se acordă zece puncte din oficiu.**
- **Timpul de lucru efectiv este de trei ore.**

SUBIECTUL I (30 de puncte)

Scrieți pe foaia de examen litera corespunzătoare răspunsului corect, pentru fiecare dintre situațiile de mai jos. Este corectă o singură variantă de răspuns.

1. Senzațiile care apar atunci când alergăm, și care ne informează despre direcția și efortul depus sunt:
a. exteroceptive
b. organice
c. chinestezice
d. olfactive

2. Deși curtea era plină de elevi, l-am identificat imediat pe colegul meu Cosmin, care e cel mai bun prieten al meu. Legea percepției prezentă în acest caz este:
a. structuralității
b. constantei perceptive
c. semnificației
d. integralității

3. De câte ori poartă o conversație în limba engleză, Alina își reprezintă vocea doamnei profesoare, pentru a avea o pronunție cat mai corectă. Ea are o reprezentare:
a. vizuală
b. generală
c. chinestezică
d. auditivă

4. Nu este element al comunicării nonverbale:
a. mimica
b. vestimentația
c. intonația
d. pantomimica

5. Gândirea este un proces, un ansamblu de operații permanente desfășurate pe două axe: pe verticala cunoașterii și pe axa timpului. Potrivit caracterului procesual gândirea:
a. prin procesare ascendentă este dirijată de legi, reguli, norme, principii
b. este o cunoaștere bazată numai pe informațiile perceptuale și reprezentări

c. pe axa timpului se desfășoară între trecut și viitor
d. este o organizare și manipulare a reprezentărilor interne sau a informațiilor și cunoștințelor stocate în memorie

6. După ce a stat trei zile în casă și s-a pregătit pentru un examen dificil, Maria simțea nevoia să se plimbe și să se relaxeze. Ea și-a exprimat o trebuință:
a. materială
b. spirituală
c. secundară
d. fiziologică

7. Deși nu l-a supărat nimeni astăzi, Cornel a fost prost dispus toată ziua, așa că a refuzat invitația prietenilor de a ieși la plimbare. Starea afectivă resimțită de acestă se referă la:
a. o emoție
b. un afect
c. o dispoziție afectivă
d. un sentiment

8. Cufundată în lectura unui roman pe care tocmai îl savura, Alina nu a auzit nici sunetul telefonului și nici glasul mamei care tocmai intrase în cameră. Însușirea atenției de care a dat dovadă este:
a. distributivitatea
b. mobilitatea
c. concentrarea
d. volumul

9. Deși are mari probleme cu dantura, Emil amâna mereu să meargă la stomatolog, dând dovadă de acea calitate a voinței numită:
a. perseverență
b. puterea voinței
c. tergiversarea
d. curajul

10. În cadrul sistemului de personalitate rolul reglator este îndeplinit de:
a. temperament
b. inteligență
c. caracter
d. creativitate

SUBIECTUL al II-lea (30 de puncte)

A. În coloana din stânga sunt enumerate forme ale imaginației, iar în coloana din dreapta sunt numerotate enunțuri adevărate referitoare la acestea. Scrieți pe foaia de examen asocierile corecte dintre fiecare literă din coloana din stânga și cifra corespunzătoare din coloana din dreapta.

a. Reveria
b. Imaginația reproductivă
c. Imaginația creatoare
d. Visul de perspectivă

1. Este forma imaginației prin care, de-a lungul timpului, au fost realizate invenții de prim rang, care au schimbat în mod fundamental viața oamenilor.
2. Constă în proiectarea mentală a drumului propriu de dezvoltare în acord cu posibilitățile personale, condițiile si cerințele sociale.
3. Constă într-o înlănțuire de imagini, emoții si reflecții care apar în starea de somn paradoxal, concretizând situații la care subiectul participă ca personaj principal sau ca simplu spectator.
4. Se mai numește reconstitutivă si constă în construirea mentală a imaginii unor realități existente în prezent sau în trecut, dar care nu pot fi percepute direct.
5. Se realizează în starea de veghe, pe fondul relaxării, are aspectul unui experiment mintal si dacă este de scurtă durată poate fi o cale de stimulare a creativității.

12 puncte

B.
Citiți, cu atenție, textul de mai jos:

Ca procese cognitive superioare, gândirea și memoria se aseamănă prin caracterul lor mijlocit – nu operează direct asupra stimulilor obiectivi.

Pornind de la textul dat, răspundeți următoarelor cerințe:
1. Menționați două procese psihice la care face referire, în mod explicit, textul. **4 puncte**
2. Precizați trei caracteristici ale unuia dintre procesele menționate la punctul 1. **6 puncte**
3. Construiți un exemplu prin care să ilustrați caracterul activ al memoriei. **4 puncte**
4. Argumentați, în aproximativ cinci rânduri, faptul că monologul, ca formă a limbajului oral este mai dificil de susținut decât dialogul. **4 puncte**

SUBIECTUL al III-lea (30 de puncte)

Citiți, cu atenție, următorul text:

Născută într-o familie de intelectuali, educată în buna tradiție a școlii românești, formată ca medic de titanii școlii românești de medicină care i-au fost dascăli, marcată de contactul cu strălucirea intelectuală a României interbelice, personalitatea Anei Aslan era un amestec de inteligență lucidă, temeritate, perseverență, feminitate și romantism. Ca orice om care se dăruiește unui țel atât de mistuitor, Ana Aslan a avut o disciplină de viață și o rigoare incredibilă. Respecta normele sociale și, chiar dacă lua masa singură, nu mânca niciodată fără să fie îmbrăcată elegant, parfumată și fără să poarte bijuteriile preferate. Spunea despre sine, într-un interviu, ca i-au plăcut oamenii și poveștile lor de viață, chiar dacă nu a fost mereu înțeleasă de cei din jur. A ales să nu se căsătorească niciodată și să nu aibă copii. A ales, mai presus de orice, medicina.(…) „Îmi place să cred că școala de gerontologie, pe care am întemeiat-o și pe care o voi lăsa după mine, va fi înțeleasă pe deplin, că temelia oricărei activități serioase este cinstea și moralitatea. Știința fără morală nu valorează mare lucru..."Căuta adevărul cu obstinație. Citez: "Urăsc minciuna, pe care o consider cea mai gravă insultă adusă demnității intelectuale a omului. Minciuna este infinit mai gravă decât eroarea; ea reprezintă eroarea premeditată și acceptată ca atare.

Muncea mult, până la 12 ore pe zi, dar știa și să fie mondenă: juca bridge, asculta muzică și mergea la spectacole de balet. Feminină, de o eleganță sobră, de mare rafinament, exigentă cu colaboratorii, dar mai ales cu ea însăși, personalitatea Anei Aslan era un uluitor aliaj de austeritate, voință, riguroasă, disciplină, sensibilitate, dragoste de viață și înțeleaptă, înțelegere pentru cei din jurul său. O viață de luptă, de decepții și triumf, îngropase undeva adânc o

dureroasă vulnerabilitate și dorință de afecțiune.

(Theodora Bărbulescu-Poli – Ana Aslan- In memoriam Volum apărut sub egida Institutului Național de Gerontologie si Geriatrie)

Pornind de la textul dat, răspundeți următoarelor cerințe:

A. Menționați, conform teoriei lui C. G. Jung, tipul temperamental al Anei Aslan. Precizați, din text, două idei/afirmații prin care să justificați răspunsul dat. **6 puncte**

B. Considerați că Ana Aslan era un om disciplinat si riguros? Precizați, prin apel la text, un motiv prin care să susțineți răspunsul dat. **4 puncte**

C. Textul precizează, cu privire la concepția Anei Aslan, faptul că știința fără morală nu valorează mare lucru. Menționați, pe baza textului dat, două motive care susțin această afirmație. **6 puncte**

D. Prezentați, în aproximativ o jumătate de pagină, caracterul Anei Aslan conform teoriei lui G.W. Allport, evidențiind o trăsătură cardinală și două trăsături principale ale caracterului acesteia. **10 puncte**

E. Formulați un argument prin care să respingeți afirmația potrivit căreia trăsăturile de personalitate se dobândesc în totalitate în decursul vieții sub influența factorilor de mediu și educație. **4 puncte**

Autor test:

prof. Consilier școlar Nasie Claudia – Liceul Teoretic „George Călinescu”

Simulare Județeană –
Examenul de bacalaureat
național, ianuarie 2023
Proba E. d)
Psihologie

BAREM DE EVALUARE ŞI DE NOTARE

Varianta 1

Profilul umanist din filiera teoretică, profilul servicii din filiera tehnologică și toate profilurileși specializările din filiera vocațională, cu excepția profilului militar

- **Se punctează orice formulare/modalitate de rezolvare corectă a cerinţelor.**
- **Nu se acordă punctaje intermediare, altele decât cele precizate explicit în barem. Nu se acordă fracţiuni de punct.**
- **Se acordă zece puncte din oficiu. Nota finală se calculează prin împărţirea punctajului total acordat pentru lucrare la zece.**

SUBIECTUL I (30 de puncte)

câte 3 puncte pentru fiecare răspuns corect, astfel:
1-c, 2-c, 3-a, 4-c, 5-d, 6-d, 7-d, 8-c, 9-c,10-a 10x3p=**30 puncte**

SUBIECTUL al II-lea (30 de puncte)
A. câte 3 puncte pentru fiecare asociere corectă, astfel:
a-5
b-4
c-1
d-2
4x3p=**12 puncte**

B.
1. câte 2 puncte pentru menţionarea oricăror două procese/fenomene psihice la care face referire textul 2x2p=**4 puncte**
2. câte 2 puncte pentru precizarea oricăror trei caracteristici ale unuia dintre procesele/fenomenele menționate la punctul 1 3x2p=**6 puncte**
3. construirea unui exemplu care să ilustreze caracterul activ al memoriei **4 puncte**
4. - argumentarea utilitatii uitarii **3 puncte**
- încadrarea în limita de spaţiu precizată **1 punct**

SUBIECTUL al III-lea (30 de puncte)
A. - menţionarea tipului temperamental al Anei Aslan conform teoriei lui C. Jung (extravert) **2 puncte**
- câte 2 puncte pentru precizarea, din text, a oricăror două idei/afirmații prin care se justifică răspunsul dat 2x2p=**4 puncte**

B. - menționarea unui răspuns în concordanță cu informațiile din text (de exemplu: Ana Aslan respecta normele sociale) era o persoană puternica) **1 punct**
- precizarea, prin apel la text, a unui motiv prin care se susține răspunsul dat **3 puncte**

C. câte 3 puncte pentru menționarea, pe baza textului dat, a oricăror două motive care susţin faptul că stiinta fara morala nu valoreaza mare lucru 2x3p=**6 puncte**
D. - evidențierea unei trăsături cardinale a caracterului Anei Aslan **2 puncte**
- câte 2 puncte pentru evidențierea oricăror două trăsături principale 2x2p=**4 puncte**
- coerența prezentării **2 puncte**
- încadrarea în limita de spaţiu precizată **2 puncte**
E. formularea unui argument prin care se susține afirmaţia dată **4 puncte**

Autor test:

prof. Consilier școlar Nasie Claudia – Liceul Teoretic „George Călinescu”

Examenul național de bacalaureat 2023
Proba E. d) Psihologie – Simulare județeană ianuarie 2023

Varianta 2

Profilul umanist din filiera teoretică, profilul servicii din filiera tehnologică şi toate profilurile şi specializările din filiera vocaţională, cu excepţia profilului militar

- **Toate subiectele sunt obligatorii. Se acordă zece puncte din oficiu.**
- **Timpul de lucru efectiv este de trei ore.**

SUBIECTUL I (30 de puncte)

Scrieți pe foaia de examen litera corespunzătoare răspunsului corect, pentru fiecare dintre situațiilede mai jos. Este corectă o singură variantă de răspuns.

1. La vederea unui șarpe unele persoane încearcă o stare afectivă de spaimă, acompaniată de tendința de a fugi cât mai repede și cât mai departe. Această situație generează o trăire afective denumită:
a. afect
b. emoție curentă
c. ton afectiv
d. dispoziție afectivă

2. Legea constanței perceptive nu cuprinde:
a. constanța de formă
b. constanța de culoare
c. constanța de lumină
d. constanța de mărime

3. Operațiile gândirii sunt:
a. instrumente psihice înnăscute
b. activități perceptive intenționate
c. instrumente psihice dobândite
d. fenomene psihice primare

4. Formele uitării sunt:
a. intenționată și neintenționată
b. voluntară și involuntară
c. totală, parțială, de moment
d. activă și pasivă

5. Prezența atenției este:
a. factor stimulator al succesului
b. factor inhibitor al eșecului
c. dependentă de motivație
d. detașată de stimulii externi

6. Discriminarea reprezintă depășirea pragului
a. minimum vizibile
b.minimum separabile
c.minimum cognoscibile
d.diferențial

7. Reprezentările au dublă natură:
a. intuitiv-figurativă și abstractă
b. concretă și schematică
c. subiectivă și obiectivă
d. intuitiv-figurativă și operațional-intelectivă

8. În timp, trăsăturile caracteriale:
a. rămân neschimbate, fiind înnăscute
b. se schimbă puțin sub influența maturizării
c. suferă modificări semnificative sub influența factorilor de mediu
d. se schimbă foarte puțin sub influența dezvoltării intelectuale

9. Procesele afective complexe cuprind:
a. sentimentele și pasiunile
b. tonul afectiv, trăirile afective organice și afectele
c. emoțiile, dispozițiile afective și sentimentele
d. emoțiile curente, emoțiile superioare și dispozițiile afective

10. Realizarea efortului voluntar pe perioada necesară atingerii scopului se numește:
a. curaj
b. perseverență
c. sugestibilitate
d. independență

SUBIECTUL al II-lea (30 de puncte)

A. În coloana din stânga sunt enumerate forme ale imaginației, iar în coloana din dreapta suntnumerotate enunțuri ce descriu aceste forme.Scrieți pe foaia de examen asocierile corecte dintre fiecare literă din coloana din stânga şi cifra corespunzătoare din coloana din dreapta**. 12 puncte**

a. visul din timpul somnului	1. este o formă activă, conștientă și voluntară care constă în construirea mintală a unor realități existente în prezent sau în trecut, dar care nu pot fi percepute direct.
b. reveria	2. este o formă involuntară a imaginației, cu caracter scenic, dar și simbolic, în care se pot produce fenomene de reordonare și sistematizare a informațiilor.
c. imaginația reproductivă	3. este o formă a imaginației ale cărei produse se caracterizează prin noutate, originalitate, ingeniozitate.
d. imaginația creatoare	4. este o formă activă a imaginației ce contribuie la formarea idealului de viață, a acțiunilor de autorealizare și autoeducare.
	5. este o formă a imaginației ce se produce în stare de veghe și poate avea efecte pozitive (ex.stimularea creativitătii) atunci când are durată scurtă, sau efecte negative asupra (ex. amânarea punerii în practică a acțiunilor) atunci când durata este lungă.

B. Citiți, cu atenție, textul de mai jos:

„Memoria omului presupune organizarea și structurarea materialului de memorat, apelul la judecată, sistematizare, clasificare, la procedee logice, raționale, conștiente." (M. Zlate)

Pornind de la textul dat, răspundeți următoarelor cerințe:

1. Menționați două procese psihice la care face referire, în mod explicit, textul. **4 puncte**
2. Precizați trei caracteristici ale unuia dintre procesele menționate la punctul 1. **6 puncte**
3. Construiți un exemplu prin care să ilustrați una dintre formele memoriei. **4 puncte**
4. Argumentați, în aproximativ cinci rânduri, ideea potrivit căreia memoria este „piatra unghiulară" a vieții psihice. **4 puncte**

SUBIECTUL al III-lea (30 de puncte)

Citiți, cu atenție, următorul text:

„— Conseil! am strigat cu o voce nerăbdătoare.

Conseil, servitorul meu, era un tânăr cinstit care mă întovărășea în toate călătoriile; un flamand cumsecade, pe care-l iubeam şi care la rândul său mă iubea, un om de un sânge rece puțin obișnuit, ordonat din principiu, harnic din deprindere, nemirându-se niciodată de nimic, foarte îndemânatic, priceput la orice, şi care, în ciuda numelui său, nu dădea niciodată sfaturi - nici măcar atunci când nu-i erau cerute.

Având mereu de-a face cu savanții care trăiau cu noi în Jardin des Plantes, Conseil începuse să știe câte ceva. Devenise un specialist în clasificările biologice, putând să străbată cu o ușurință de acrobat toate încrengăturile, grupele, clasele, subclasele, ordinele, familiile, genurile, subgenurile, speciile şi varietățile. Dar știința lui se oprea aici. Clasificarea era viața lui şi altceva nu-l mai interesa. Foarte priceput în teoria clasificării, dar foarte puțin priceput în practică, el n-ar fi putut deosebi, cred, un cașalot de o balenă! Şi totuși, ce băiat cumsecade şi vrednic!

Timp de zece ani, Conseil mă urmase pretutindeni unde mă chemase știința. Şi niciodată n-am auzit de la el vreo vorbă despre lungimea sau despre oboseala vreunei călătorii. Niciodată nu se codea când își închidea valiza ca să plece într-o țară oarecare, China sau Congo, oricât de îndepărtată ar fi fost acea țară. Mă urma oriunde, fără să stea pe gânduri. Se bucura de o sănătate de fier, de mușchi solizi, şi era de un calm desăvârșit.

Avea treizeci de ani şi vârsta lui fată de a mea era ca cincisprezece față de douăzeci. Cer iertare dacă spun în felul acesta că aveam patruzeci de ani.

Totuși, Conseil avea un cusur: fiind de un formalism îndrăcit, nu mi se adresa niciodată decât la persoana a treia, fapt care uneori mă cam scotea din sărite.

— Conseil! am strigat din nou, începând plin de nerăbdare să mă pregătesc de călătorie.

Firește, nu puneam la îndoială devotamentul acestui tânăr. De obicei nu-l întrebam dacă vrea sau nu să mă urmeze în călătoriile mele; de data aceasta însă era vorba de o expediție care putea să se prelungească la nesfârșit, de o călătorie plină de primejdii, în urmărirea unui animal în stare să scufunde o fregată ca pe o coajă de nucă. Toate acestea puteau să dea de gândit chiar omului cel mai calm din lume. Oare ce avea
să spună Conseil?

— Conseil! am strigat pentru a treia oară.

— Domnul m-a chemat? întrebă el intrând.

— Da, băiete! Fă-mi bagajele şi pregătește-te de plecare. Peste două ore pornim.

— Cum dorește domnul, răspunse liniștitConseil."

(20000 de leghe sub mări, Jules Verne)

Pornind de la textul dat, răspundeți următoarelor cerințe:

A. Menționați, conform teoriei lui C. G. Jung, tipul temperamental al lui Conseil. Precizați, din text, două idei/afirmații prin care să justificați răspunsul dat. **6 puncte**

B. Considerați că tânărul Conseil era un om loial? Precizați, prin apel la text, un motiv prin care să susțineți răspunsul dat. **4 puncte**

C. Textul precizează, cu privire la Conseil, faptul că acesta era formalist. Menționați, pe baza textului dat, două motive care susţin această afirmație. **6 puncte**

D. Prezentați, în aproximativ o jumătate de pagină, caracterul lui Conseil, conform teoriei lui G.W. Allport, evidențiind o trăsătură cardinală și două trăsături principale ale caracterului acestuia.

10 puncte

E. Formulaţi un argument prin care să respingeți afirmația potrivit căreia caracterul unei persoane poate fi ușor modificat. **4 puncte**

Examenul național de bacalaureat 2023

Proba E. d) Psihologie – Simulare județeană ianuarie 2023

BAREM DE EVALUARE ŞI DE NOTARE

Varianta 2

Profilul umanist din filiera teoretică, profilul servicii din filiera tehnologică şi toate profilurile şi specializările din filiera vocaţională, cu excepţia profilului militar

• Se punctează orice formulare/modalitate de rezolvare corectă a cerinţelor.
• Nu se acordă punctaje intermediare, altele decât cele precizate explicit în barem. Nu se acordă fracţiuni de punct.
• Se acordă zece puncte din oficiu. Nota finală se calculează prin împărţirea punctajului total acordat pentru lucrare la zece.

SUBIECTUL I (30 de puncte)

câte 3 puncte pentru fiecare răspuns corect, astfel:
1a, 2c, 3c, 4c, 5a, 6b, 7d, 8c, 9a, 10b 10x3p=**30 puncte**

SUBIECTUL al II-lea (30 de puncte)

A. câte 3 puncte pentru fiecare asociere corectă, astfel:
a-2, b-5, c-1,d-3 4x3p=**12 puncte**

B.
1.câte 2 puncte pentru menționarea oricăror două procese psihice la care face referire textul (memoria, gândirea) 2x2p=**4 puncte**
2.câte 2 puncte pentru precizarea oricăror trei caracteristici ale unuia dintre procesele menționatela punctul 1 3x2p=**6 puncte**
3. construirea unui exemplu care să ilustreze una dintre formele memoriei **4 puncte**
4.- argumentarea ideii potrivit căreia memoria este „piatra unghiulară" a vieții psihice **3 puncte**
- încadrarea în limita de spațiu precizată **1 punct**

SUBIECTUL al III-lea (30 de puncte)

A. Menționarea tipului temperamental al lui Conseil, conform teoriei lui C.G. Jung (introvertit) **2 puncte**
- câte 2 puncte pentru precizarea, din text, a oricăror două idei/afirmații prin care se justifică răspunsul dat 2x2p=**4 puncte**
B. Menționarea unui răspuns în concordanță cu informațiile din text (de exemplu Conseil era un om loial) **1 punct**
- precizarea, prin apel la text, a unui motiv prin care se susține răspunsul dat **3 puncte**
C. câte 3 puncte pentru menționarea, pe baza textului dat, a oricăror două motive care susțin afirmația că Conseil era un om formalist 2x3p=**6 puncte**
D. Evidențierea unei trăsături cardinale a caracterului lui Conseil **2 puncte**
- câte 2 puncte pentru evidențierea oricăror două trăsături principale de caracter 2x2p=**4 puncte**
- coerența prezentării **2 puncte**
- încadrarea în limita de spațiu precizată **2 puncte**
E. Formularea unui argument prin care se respingeți afirmația dată **4 puncte**

Autor test:

prof. Totolan Ecaterina-Gabriela - Colegiul Național Pedagogic „Constantin Brătescu" Constanța

Simulare județeană – Examenul de bacalaureat național, ianuarie 2023

Proba E. d)

Sociologie

Varianta 1

Profilul umanist din filiera teoretică

- **Toate subiectele sunt obligatorii. Se acordă 10 puncte din oficiu.**
- **Timpul de lucru efectiv este de 3 ore.**

SUBIECTUL I (30 de puncte)

Scrieţi pe foaia de examen litera corespunzătoare răspunsului corect, pentru fiecare dintre situaţiile de mai jos. Este corectă o singură variantă de răspuns.

1. Ostilitatea manifestată față de oamenii din alte țări se numește:
- **a.** Prejudecată
- **b.** Naționalism
- **c.** Teama față de străini
- **d.** Xenofobie

2. Societățile contemporane sunt:
- **a.** Societăți multinaționale
- **b.** Societăți arhaice
- **c.** Societăți multiculturale
- **d.** Societăți administrative

3. O influență importantă asupra vieții sociale o are:
- **a.** Spațiul economic
- **b.** Mediul natural
- **c.** Poluarea
- **d.** Nomadismul

4. Politeismul reprezintă:
- **a.** Credința în mai mulți zei
- **b.** Secularizarea religioasă
- **c.** O atitudine pozitivă
- **d.** Educația formalizată

5. O caracteristică specifică societății interculturale este:
- **a.** Separația puterilor în stat
- **b.** Promovarea intereselor grupurilor majoritare
- **c.** Recunoașterea egalității de șanse pentru toți
- **d.** Sistemele social-politice diferite

6. Constrângerea este:
- **a.** O formă de comportament colectiv modern
- **b.** Un act de curaj
- **c.** O obligație
- **d.** Un mod de restabilire a ordinii sociale

7. Poate fi considerată valoare socială:
- **a.** Rezultatele școlare ale elevilor unui liceu
- **b.** PIB-ul unei țări
- **c.** Onestitatea
- **d.** Numărul de cărți citite de o persoană

8. Sancțiunea negativă poate să conducă la:
- **a.** Reducerea numărului de oportunități personale
- **b.** Comportamente deviante
- **c.** Creșterea tirajului de ziare
- **d.** Indeterminism

9. Sistemul de învățământ are ca țintă:
- **a.** Instruirea și educația
- **b.** Durata analfabetismului funcțional
- **c.** Manifestarea socializării anticipative
- **d.** Furnizarea de *materie primă* pentru mass-media

10. Regimul politic totalitarist are drept caracteristică:
- **a.** Accentuarea stratificării sociale
- **b.** Activitate deosebită a societății civile
- **c.** Presiuni politice asupra societății civile
- **d.** Pluralismul politic

SUBIECTUL al II-lea **(30 de puncte)**

A. În coloana din stânga sunt enumerate *concepte sociologice*, iar în coloana din dreapta sunt numerotate enunţuri adevărate referitoare la aceștea. Scrieţi pe foaia de examen asocierile corecte dintre fiecare literă din coloana din stânga şi cifra corespunzătoare din coloana din dreapta.

a. Control social	1. Modalitate de acțiune a unor oameni care are ca efect subminarea încrederii societății în instituțiile statului, de exemplu.
b. Imitație	2. Formă de organizare social-politică bazată pe subordonarea societății și nerespectarea drepturilor cetățenilor.
c. Corupție	3. Mod formal de acțiune care urmărește respectarea regulilor și standardelor convenționale la nivelul unei societăți.
d. Stat totalitar	4. Reproducerea sau copierea, lipsa originalității unui produs cultural sau social.
	5. Asocieri necesare componentei morale a comportamentului uman.

12 puncte

B. Citiți, cu atenție, textul de mai jos:

„Democrația este în primul rând un regim politic…care presupune libertatea indivizilor, respectarea drepturilor omului, egalitatea cetățenilor pe care liberalismul a limitat-o la egalitatea drepturilor…” (Robert. A. Dahl-*Poliarhiile. Putere și opoziție*)

Pornind de la textul dat, răspundeți următoarelor cerințe:

1. Formulați ideea principală a textului. **2 puncte**

2. Explicaţi, în aproximativ o jumătate de pagină, modul specific în care interacţionează două concepte sociologice la care face referire textul. **10 puncte**

3. Construiţi un argument care să confirme sau să infirme ipoteza potrivit căreia *comportamentul deviant al unei persoane produce efecte negative asupra persoanelor din jurul ei.* **3 puncte**

4. Prezentaţi un punct de vedere personal privitor la rolul O.N. G-urilor în societatea actuală.
. **3 puncte**

SUBIECTUL al III-lea (30 de puncte)

Răspundeţi fiecăreia dintre următoarele cerinţe:

1. Precizaţi înțelesul noţiunii de *cultură.* **4 puncte**

2. Menționați două caracteristici ale *mobilității sociale.* **6 puncte**

3. Evidenţiaţi o corelaţie existentă între termenii de *anchetă socială* şi *interviu* redactând un text coerent, de o jumătate de pagină, în care să îi utilizaţi în sensul specific sociologiei.
10 puncte

4. Ilustraţi, printr-un exemplu concret, modul în care *coeziunea socială poate aduce eliminarea comportamentelor intolerante într-o societate.*
4 puncte

5. Argumentaţi, în aproximativ zece rânduri, afirmaţia potrivit căreia: *relațiile sociale bazate pe respect reciproc asigură armonia între membrii unei comunități*. **6 puncte**

Prof. dr. Cristina Herghiligiu
Liceul Teoretic *Anghel Saligny* Cernavodă

Simulare județeană a examenului de bacalaureat național, ianuarie 2023

Sociologie

BAREM DE EVALUARE ŞI NOTARE

Varianta 1

Profilul umanist din filiera teoretică.

- **Se punctează orice formulare/modalitate de rezolvare corectă a cerinţelor.**
- **Nu se acordă punctaje intermediare, altele decât cele precizate explicit în barem. Nu se acordă fracţiuni de punct.**
- **Se acordă zece puncte din oficiu. Nota finală se calculează prin împărţirea punctajului total acordat pentru lucrare la zece.**

SUBIECTUL I (30 de puncte)

câte 3 puncte pentru fiecare răspuns corect, astfel:

1-d, 2-c, 3-b, 4-a, 5-c, 6-d, 7-c, 8-b, 9-a, 10-c 10x3p= **30 puncte**

SUBIECTUL al II-lea (30 de puncte)

A. câte 3 puncte pentru fiecare asociere corectă, astfel:

a- 3
b- 4
c- 1
d- 2

4x3p=**12 puncte**

B.

1. Formularea ideii principale a textului **2 puncte**
2. - câte 1 punct pentru menționarea fiecăruia dintre cele două concepte sociologice la care face referire textul 2x1p = **2 puncte**

- explicarea modului specific în care interacţionează conceptele menționate **4 puncte**
- coerenţa textului redactat **2 puncte**
- încadrarea în limita de spaţiu precizată **2 puncte**

3. Construirea unui argument care să confirme sau să infirme ipoteza dată. **3 puncte**
4. Prezentarea unui punct de vedere personal referitor la rolul O.N.G.-urilor în societatea actuală. **3 puncte**

SUBIECTUL al III-lea (30 de puncte)

1. Precizarea înţelesului noţiunii de *cultură.* **4 puncte**
2. Câte 3 puncte pentru menţionarea oricăror două caracteristici ale *mobilității sociale.* **6 puncte**
3. Câte 1 punct pentru utilizarea fiecăruia dintre termenii daţi în sensul specific sociologiei **2 puncte**

-evidenţierea unei corelaţii existente între termenii daţi **4 puncte**
- coerenţa textului redactat **2 puncte**
- încadrarea în limita de spaţiu precizată **2 puncte**

4. Ilustrarea, printr-un exemplu concret, a modului în care *coeziunea socială poate aduce eliminarea comportamentelor intolerante într-o societate.* **4 puncte**
5. Argumentarea afirmaţiei potrivit căreia: *relațiile sociale bazate pe respect reciproc asigură armonia între membrii unei comunități*. **4 puncte**

- încadrarea în limita de spaţiu precizată **2 puncte**

Simulare județeană – Examenul de bacalaureat național, ianuarie 2023

Proba E. d)

Sociologie

Varianta 2

Profilul umanist din filiera teoretică

- **Toate subiectele sunt obligatorii. Se acordă 10 puncte din oficiu.**
- **Timpul de lucru efectiv este de 3 ore.**

SUBIECTUL I (30 de puncte)

Scrieţi pe foaia de examen litera corespunzătoare răspunsului corect, pentru fiecare dintre situaţiile de mai jos. Este corectă o singură variantă de răspuns.

1. O funcție a culturii poate fi:
   a. Crearea unor categorii sociale
   b. Organizarea culturalizării categoriilor sociale
   c. De adaptare și socializare a comunității umane
   d. De culturalizare a națiunilor actuale

2. Delincvența juvenilă poate fi anticipate de acte precum:
   a. Sistemul public de învățământ
   b. Educația non-formală
   c. Absenteismul școlar
   d. Nehotărârea privind alegerea viitoarei profesii

3. Stereotipul este:
   a. Produs social al educației formale
   b. Idee născută din cutume
   c. Clișeu generalizat aplicat tuturor membrilor unui grup
   d. Rezultat al artei contemporane

4. Comportamentele dobândite de un copil prin grupul de joacă sunt rezultate din:
   a. „Cei șapte ani de acasă”
   b. Socializarea secundară
   c. Rațiune interiorizată
   d. Construcții teoretice

5. Închisoarea este:
   a. O „școală a vieții”
   b. O instituție totală
   c. O instituție de pedeapsă
   d. O compensație juridică

6. Eșantionarea este:
   a. O tehnică metodologică
   b. O metodă științifică
   c. Un studiu profesional
   d. O tehnică aplicată populației adulte

7. O infracțiune gravă este:
   a. Asasinarea unei persoane
   b. Nedeclararea unui venit
   c. Furtul unei haine de blană
   d. Falimentul unei firme

8. Cea mai importantă problemă actuală a națiunilor este:
   a. Cucerirea spațiului cosmic
   b. Lipsa de transparență a politicii instituțiilor U.E.
   c. Terorismul
   d. Sănătatea precară a cetățenilor

9. Societatea patriarhală este cea în care:
   a. Rolul familiei este unul formal
   b. Rolul copiilor este lipsit de importanță
   c. Rolul femeii este major
   d. Rolul bărbatului este esențial

10. Cutumele sunt:
   a. Reguli ale societății de consum
   b. Norme scrise ale societății contemporane
   c. Moduri firești de stabilire a relațiilor interumane
   d. Norme nescrise de conduit socială

SUBIECTUL al II-lea (30 de puncte)

A. În coloana din stânga sunt enumerate *concepte sociologice*, iar în coloana din dreapta sunt numerotate enunţuri adevărate referitoare la aceştea. Scrieţi pe foaia de examen asocierile corecte dintre fiecare literă din coloana din stânga şi cifra corespunzătoare din coloana din dreapta.

a. Mobilitate socială	1. Dezechilibru al relațiilor interumane manifestat în funcție de originea socială, diferențe de gen, nivelul de instrucție etc.
b. Inegalitatea șanselor	2. Organism care are drept obiectiv fundamental cucerirea puterii guvernamentale.
c. Organizație alienată	3. Tip de atitudine negativă față de o persoană etc. fără o cunoaștere suficientă a acesteia.
d. Partid politic	4. Fenomen sociologic care se referă la deplasare indivizilor în spațiul social.
	5. O organizație care se bazează pe supunere.

12 puncte

B. Citiți, cu atenție, textul de mai jos:

Măsurile menite să reducă distanța dintre pro și antisocial, concordant și discordant, normal și deviant, se dovedesc eficiente în cadrul procesului de resocializare.

Pornind de la textul dat, răspundeți următoarelor cerințe:

1. Formulați ideea principală a textului. **2 puncte**
2. Explicaţi, în aproximativ o jumătate de pagină, modul specific în care interacţionează două concepte sociologice la care face referire textul. **10 puncte**
3. Construiţi un argument care să confirme sau să infirme ipoteza potrivit căreia *cultura societății determină modul în care societatea își educă cetățenii privitor la respectarea legilor.* **3 puncte**
4. Prezentaţi un punct de vedere personal referitor la ideea potrivit căreia, *șomajul are un impact negativ asupra calității vieții.* **3 puncte**

SUBIECTUL al III-lea (30 de puncte)

Răspundeţi fiecăreia dintre următoarele cerinţe:

1. Precizaţi înțelesul noţiunii de *contracultură* **4 puncte**

2. Menționați două caracteristici ale *chestionarului* **6 puncte**

3. Evidenţiaţi o corelaţie existentă între termenii de *xenofobie* și *dictatură*, redactând un text coerent, de o jumătate de pagină, în care să îi utilizaţi în sensul specific sociologiei. **10 puncte**

4. Ilustraţi, printr-un exemplu concret, modul în care *inegalitatea de gen modifică relațiile interumane.* **4 puncte**

5. Argumentaţi, în aproximativ zece rânduri, afirmaţia potrivit căreia *sistemul educational cultivă toleranța și egalitatea de șanse.* **6 puncte**

Prof. dr. Cristina Herghiligiu

Liceul Teoretic *Anghel Saligny* Cernavodă

Simulare județeană a examenului de bacalaureat național, ianuarie 2023

Sociologie

BAREM DE EVALUARE ŞI NOTARE

Varianta 2

Profilul umanist din filiera teoretică.

- **Se punctează orice formulare/modalitate de rezolvare corectă a cerinţelor.**
- **Nu se acordă punctaje intermediare, altele decât cele precizate explicit în barem. Nu se acordă fracţiuni de punct.**
- **Se acordă zece puncte din oficiu. Nota finală se calculează prin împărţirea punctajului total acordat pentru lucrare la zece.**

SUBIECTUL I (30 de puncte)

câte 3 puncte pentru fiecare răspuns corect, astfel:

1-c, 2-c, 3-c, 4-b, 5-b, 6-a, 7-a, 8-c, 9-d, 10-d 10x3p= **30 puncte**

SUBIECTUL al II-lea (30 de puncte)

A. câte 3 puncte pentru fiecare asociere corectă, astfel:

a- 4
b- 1
c- 5
d- 2 4x3p=**12 puncte**

B.

1**.** Formularea ideii principale a textului **2 puncte**

2**.-** câte 1 punct pentru menționarea fiecăruia dintre cele două concepte sociologice la care face referire textul 2x1p = **2 puncte**

- explicarea modului specific în care interacţionează conceptele menționate **4 puncte**
- coerenţa textului redactat **2 puncte**
- încadrarea în limita de spaţiu precizată **2 puncte**

3. Construirea unui argument care să confirme sau să infirme ipoteza dată. **3 puncte**

4. Prezentarea unui punct de vedere personal referitor la ideea potrivit căreia *șomajul are un impact negativ asupra calității vieții.* **3 puncte**

SUBIECTUL al III-lea (30 de puncte)

1. Precizarea înţelesului noţiunii de *contracultură.* **4 puncte**

2.- câte 3 puncte pentru menţionarea oricăror două caracteristici ale *chestionarului* 2x3p=**6 puncte**

3.- câte 1 punct pentru utilizarea fiecăruia dintre termenii daţi în sensul specific sociologiei 2 x1p= **2 puncte**

- evidenţierea unei corelaţii existente între termenii daţi **4 puncte**
- coerenţa textului redactat **2 puncte**
- încadrarea în limita de spaţiu precizată **2 puncte**

4. Ilustrarea, printr-un exemplu concret, a modului în care *inegalitatea de gen modifică relațiile interumane.* **4 puncte**

5. Argumentarea afirmaţiei potrivit căreia *sistemul educational cultivă toleranța și egalitatea de șanse.* **4 puncte**

-încadrarea în limita de spaţiu precizată **2 puncte**

Simulare Judeţeană a Examenului de bacalaureat, Ianuarie 2023

Proba E. d)

Sociologie **Varianta 3**

Filiera teoretică - profilul umanist

- **Toate subiectele sunt obligatorii. Se acordă 10 puncte din oficiu.**
- **Timpul de lucru efectiv este de 3 ore.**

SUBIECTUL I **(30 de puncte)**

Scrieţi pe foaia de examen litera corespunzătoare răspunsului corect, pentru fiecare dintre situaţiile de mai jos. Este corectă o singură variantă de răspuns.

1. Reprezintă toate modurile de gândire, de comportament şi de producţie transmise de la o generaţie la alta prin comunicare sau prin orice alt mijloc ne-genetic:

a. Civilizaţia;

b. Cultura;

c. Ştiinţa;

d. Ereditatea.

2. Încălcarea normelor morale presupune sancţiuni ce pot merge până la:

a. Promovarea individului în funcţii politice importante;

b. Penalităţi financiare moderate sau mici;

c. Izolarea totală a individului în comunitate;

d. Ignorarea comportamentului din considerente umanitare.

3. Procesul prin care se formează personalitatea umană poartă numele de:

a. Socializare;

b. Resocializare;

c. Aselenizare;

d. Hibridizare.

4. După regimul politic, România este:

a. Un stat totalitar;

b. Un stat autoritar;

c. O dictatură militară;

d. Un stat democratic.

5. Familia are cel mai important rol în:

a. Socializarea secundară;

b. Resocializare;

c. Socializarea primară;

d. Socializarea continuă.

6. Majoritatea statusurilor din societatea contemporană sunt:

a. Atribuite;

b. Proscrise;

c. Dobândite;

d. Prescrise.

7. Apare atunci când există cerinţe contrare între două roluri care provin din două statusuri diferite pe care le deţine aceeaşi persoană:

a. Jocul de rol;

b. Conflictul de rol;

c. Rol-status;

d. Indicator de status.

8. Nu reprezintă o instituţie totală:

a. Familia;

b. Mănăstirea;

c. Armata;

d. Partidul politic.

9. Tinerii adunaţi la un concert formează:

a. Un grup, nu o mulţine;

b. O mulţime, nu un grup;

c. Un clan cu potenţial infracţional;

d. O categorie socială privilegiată.

10. Nu reprezintă un criteriu pentru stratificarea socială a indivizilor unui grup:

a. Vârsta;

b. Studiile absolvite;

c. Puterea;

d. Prestigiul.

SUBIECTUL al II-lea **(30 de puncte)**

A. În coloana din stânga sunt enumerate *metode de cercetare sociologică*, iar în coloana din dreapta sunt numerotate enunţuri adevărate referitoare la acestea. Scrieţi pe foaia de examen asocierile corecte dintre fiecare literă din coloana din stânga şi cifra corespunzătoare din coloana din dreapta.

a. Ancheta sociologică	1. Este cea mai veche metodă de cercetare ştiinţifică şi îşi propune să analizeze comportamentele oamenilor în situaţii diferite.
b. Analiza documentelor sociale	2. Presupune stimularea, determinarea unei reacţii şi măsurarea ei într-un mediu controlat.
c. Experimentul	3. Încearcă estimarea opiniilor care au caracter public.
d. Observaţia	4. Ne permite să studiem în ştiinţele sociale atât prezentul, cât şi procesele şi fenomenele trecute.
	5. Presupune chestionarea şi intervievarea. **12 puncte**

B. Citiţi, cu atenţie, textul de mai jos:

Dobândirea unui anumit status şi performarea unor roluri noi ar putea conduce la schimbări la nivelul personalităţii unui individ.

Pornind de la textul dat, răspundeţi următoarelor cerinţe:

1. Formulaţi ideea principală a textului. **2 puncte**
2. Explicaţi, în aproximativ o jumătate de pagină, modul specific în care interacţionează două concepte sociologice la care face referire textul. **10 puncte**
3. Construiţi un argument care să confirme sau să infirme ipoteza potrivit căreia *Dacă o persoană are un temperament introvertit, este puţin probabil să performeze la un nivel*

aşteptat rolul de director sau de lider al unei organizaţii. **3 puncte**

4. Prezentaţi un punct de vedere personal referitor la ideea potrivit căreia *pierderile materiale importante pot conduce la tensiuni capabile să crească instabilitatea familiei.*

3 puncte

SUBIECTUL al III-lea (30 de puncte)

Răspundeţi fiecăreia dintre următoarele cerinţe:

1. Precizaţi înţelesul noţiunii de *grup de egali.* **4 puncte**

2. Menţionaţi două caracteristici ale *socializării anticipatorii.* **6 puncte**

3. Evidenţiaţi o corelaţie existentă între termenii de *indicator de status* şi *rol performat*, redactând un text coerent, de o jumătate de pagină, în care să îi utilizaţi în sensul specific sociologiei. **10 puncte**

4. Ilustraţi, printr-un exemplu concret, modul în care *nivelul de şcolarizare al unei persoane are un rol hotărâtor pentru stabilirea poziţiei sale sociale.* **4 puncte**

5. Argumentaţi, în aproximativ zece rânduri, afirmaţia potrivit căreia *inegalităţile sociale bazate pe criterii de gen sunt prezente şi în societatea românească de azi.* **6 puncte**

Prof. Socio-umane: Spoitu Alexandru Tiberiu,

Liceul Teoretic "Mihail Kogălniceanu"

Simulare judeţeană – Examenul de bacalaureat naţional

Ianuarie 2023

BAREM DE EVALUARE ŞI DE NOTARE

Varianta 3

Filiera teoretică - profilul umanist

- **Se punctează orice formulare/modalitate de rezolvare corectă a cerinţelor.**
- **Nu se acordă punctaje intermediare, altele decât cele precizate explicit în barem. Nu se acordă fracţiuni de punct.**
- **Se acordă zece puncte din oficiu. Nota finală se calculează prin împărţirea punctajului total acordat pentru lucrare la zece.**

SUBIECTUL I (30 de puncte) câte 3 puncte pentru fiecare răspuns corect, astfel:
1-b, 2-c, 3-a, 4-d, 5-c, 6-c, 7-b, 8-d, 9-b, 10-a 10x3p= **30 puncte**

SUBIECTUL al II-lea (30 de puncte)

A. Câte 3 puncte pentru fiecare asociere corectă, astfel:
a-5
b-4
c-2
d-1

4x3p=**12 puncte**

B.
1. Formularea ideii principale a textului. **2 puncte**
2. - câte 1 punct pentru menţionarea fiecăruia dintre cele două concepte sociologice la care face referire textul; 2x1p = **2 puncte**
   - explicarea modului specific în care interacţionează conceptele menţionate; **4 puncte**
   - coerenţa textului redactat; **2 puncte**
   - încadrarea în limita de spaţiu precizată **2 puncte**
3. Construirea unui argument care să confirme sau să infirme ipoteza dată. **3 puncte**
4. Prezentarea unui punct de vedere personal referitor la ideea potrivit căreia *pierderile materiale importante pot conduce la tensiuni capabile să crească instabilitatea familiei.* **3 puncte**

SUBIECTUL al III-lea (30 de puncte)

1. Precizarea înţelesului noţiunii de *grup de egali.* **4 puncte**
2. Câte 3 puncte pentru menţionarea oricăror două caracteristici ale *socializării anticipatorii.* 2x3p= **6 puncte**
3. - câte 1 punct pentru utilizarea fiecăruia dintre termenii daţi în sensul specific sociologiei 2x1p= **2 puncte**

- evidenţierea unei corelaţii existente între termenii daţi; **4 puncte**
- coerenţa textului redactat; **2 puncte**
- încadrarea în limita de spaţiu precizată. **2 puncte**

4.Ilustrarea, printr-un exemplu concret, a modului în care *nivelul de şcolarizare al unei persoane are*

un rol hotărâtor pentru stabilirea poziţiei sale sociale. **4 puncte**

5. Argumentarea afirmaţiei potrivit căreia *inegalităţile sociale bazate pe criterii de gen sunt prezente şi în societatea românească de azi.* **6 puncte**

Prof. Socio-umane: Spoitu Alexandru Tiberiu,

Liceul Teoretic "Mihail Kogălniceanu"